L'eau dans le système solaire

Pierre Thomas, ENS Lyon

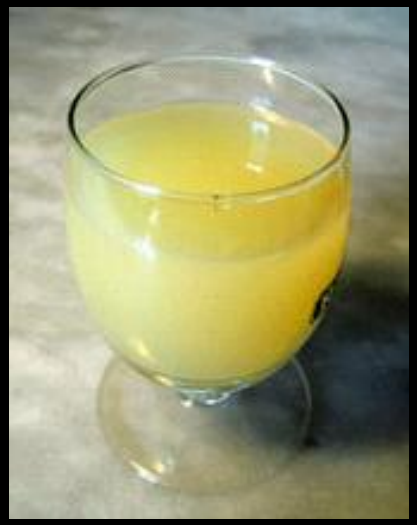

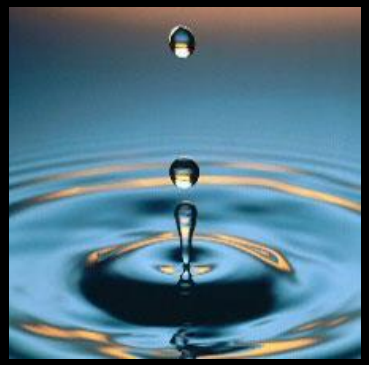

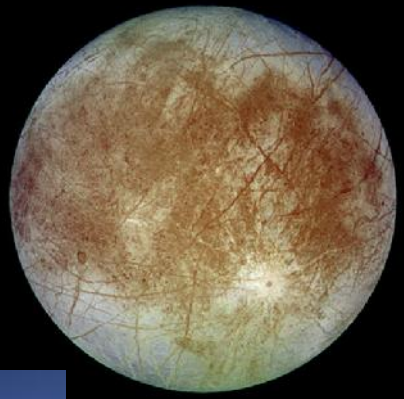

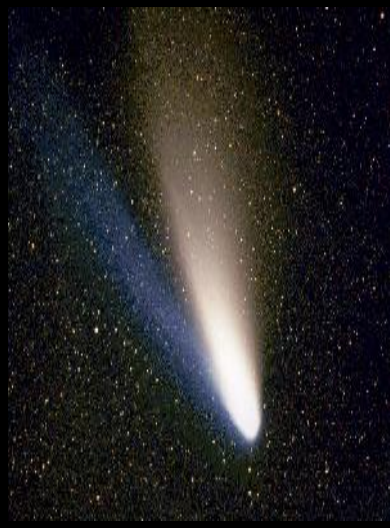

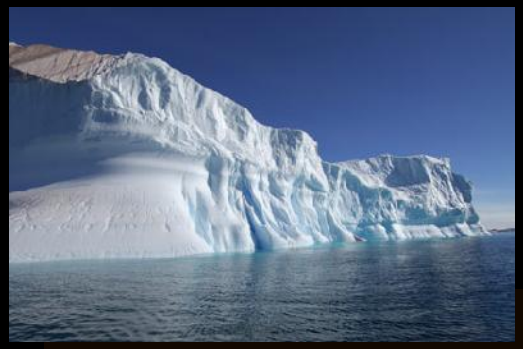

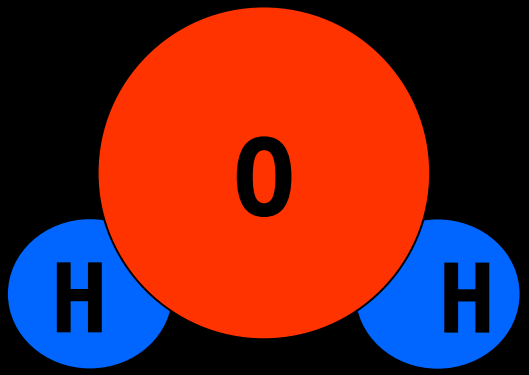

(H_2O)

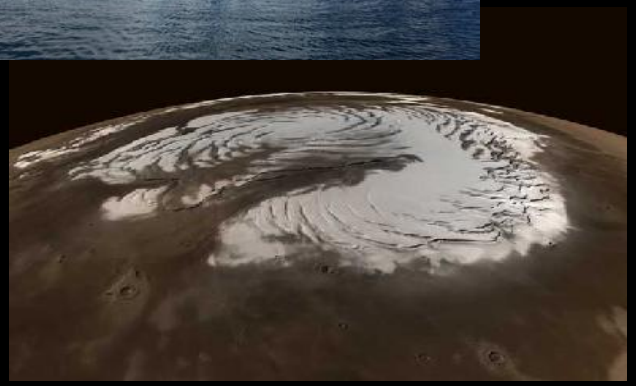

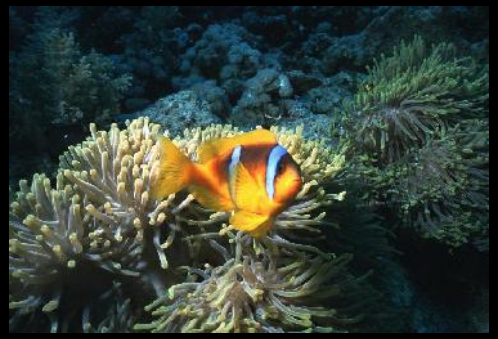

Saumur, 13 octobre 2007

Avant de parler Système Solaire, voici une galaxie, rassemblement de 200 000 000 000 d'étoiles. De quoi est fait une galaxie ?

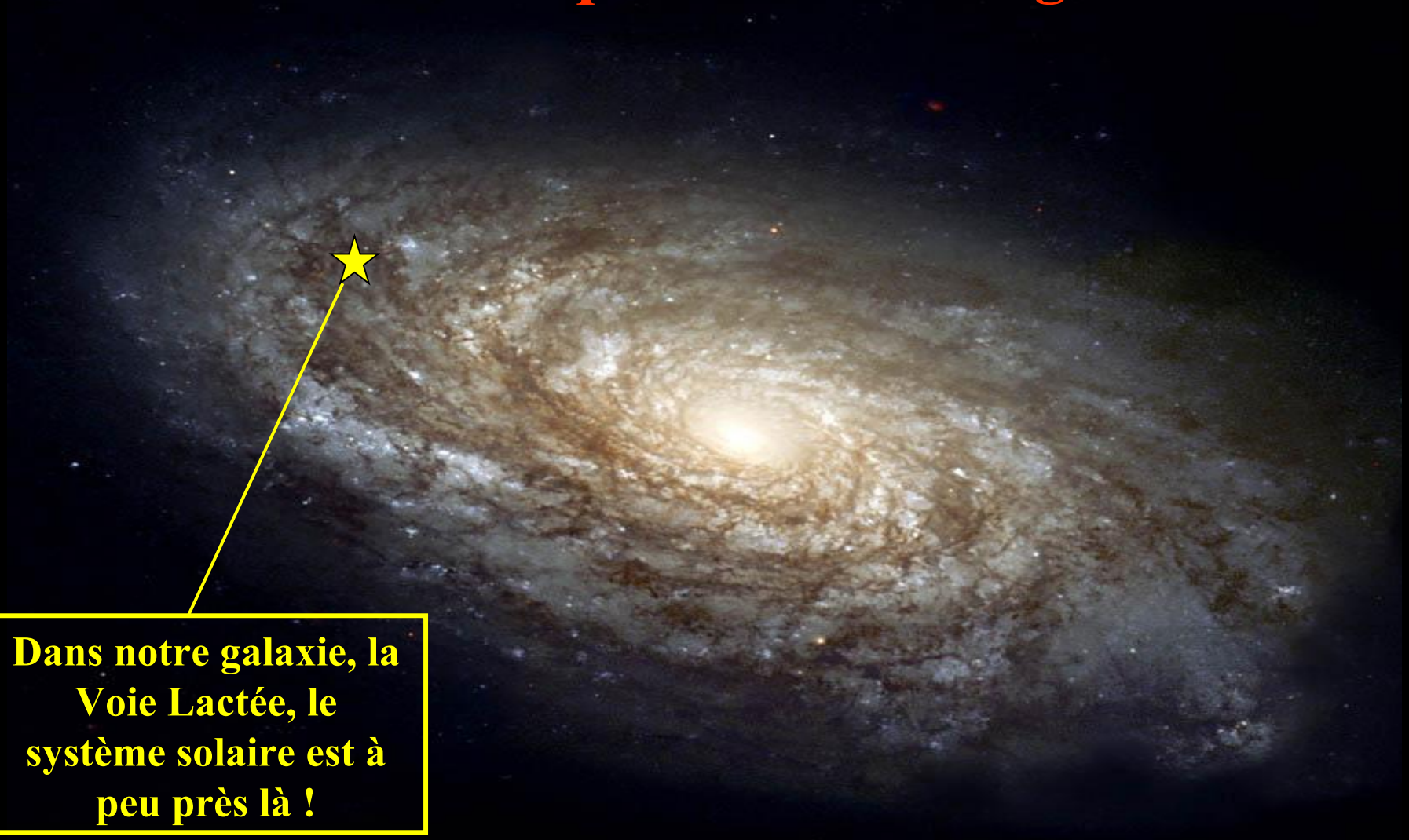

Dans notre galaxie, la Voie Lactée, le système solaire est à peu près là !

Dans une galaxie, quelle est la proportion des différents atomes ? Sur 1 000 000 000 d'atomes, il y a (environ) :

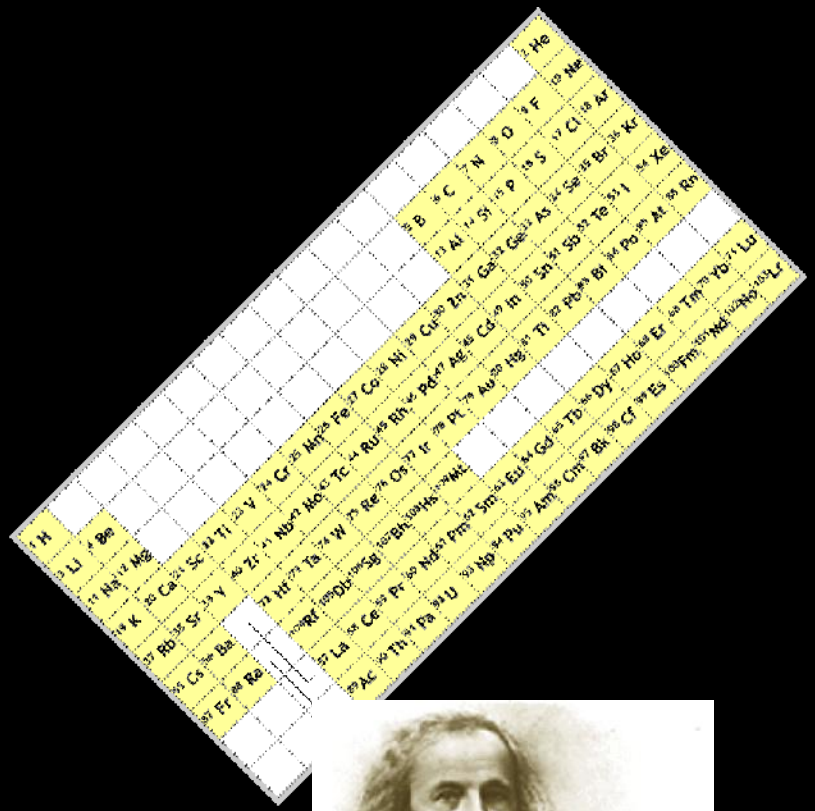

Hydrogène : 910 580 000
Hélium : 88 000 000
Oxygène : 800 000
Carbone : 300 000
Azote : 100 000
Néon : 100 000
Silicium : 30 000
Magnésium : 30 000
Fer : 30 000
Soufre : 12 000
Argon : 4 000
Aluminium : 3 000
Calcium : 3 000
Nickel : 2 000
Tous les autres : 6 000

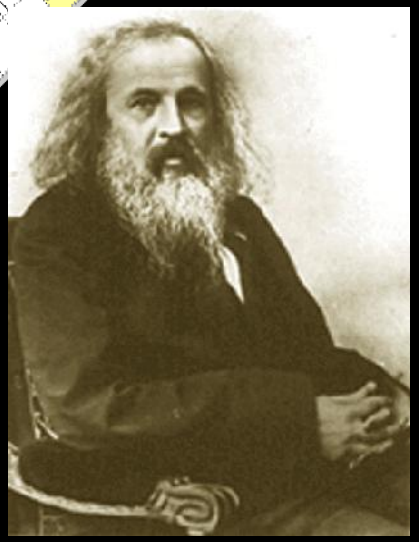

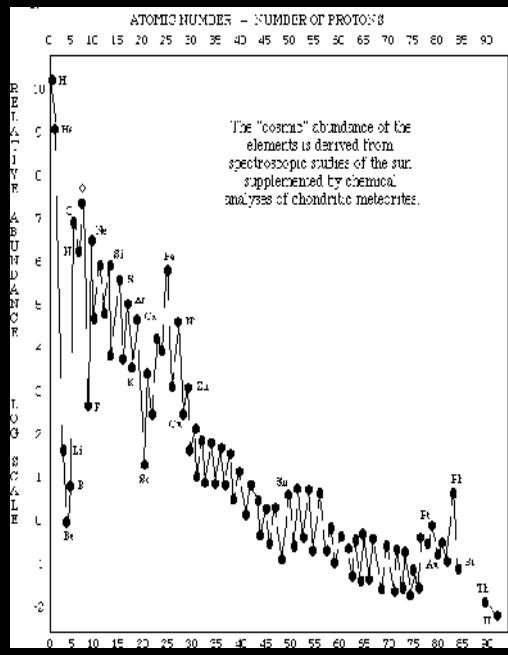

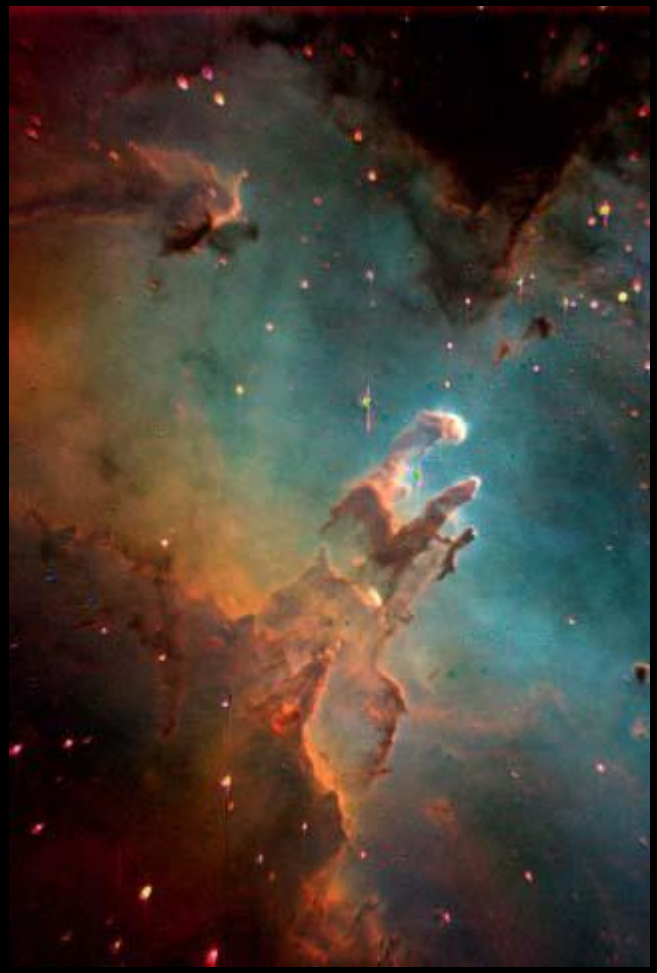

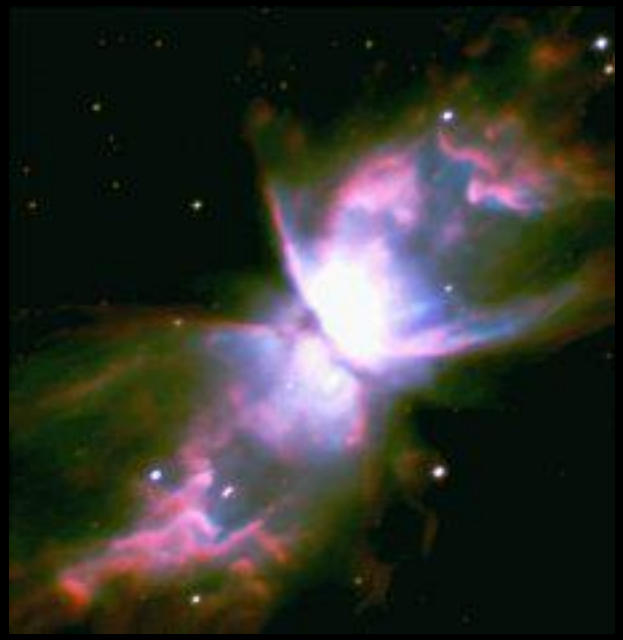

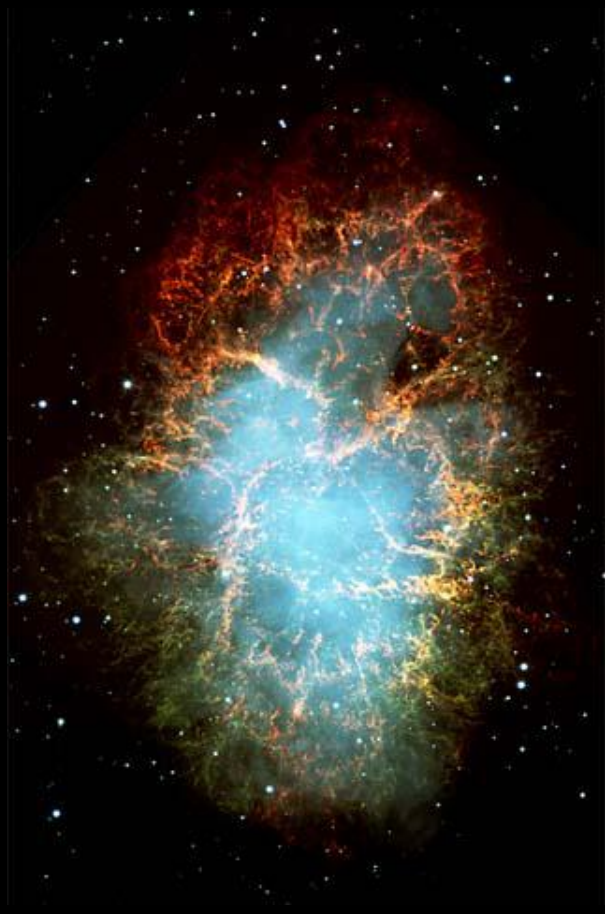

On retrouve ces atomes dans les nébuleuses, nuages de gaz et de poussières internes à notre galaxie, nuages à l'origine des systèmes stellaires

Dans ces nébuleuses, ces atomes vont réagir entre eux pour former des composés moléculaires

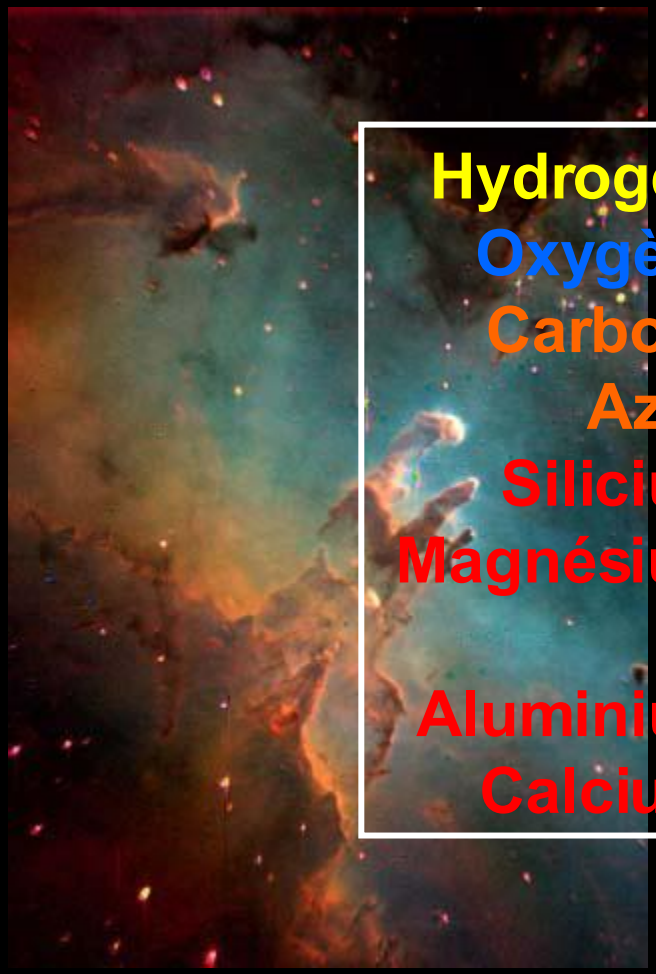

Hydrogène
Oxygène
Carbone
Azote
Silicium
Magnésium
Fer
Aluminium
Calcium

H2 (hydrogène moléculaire) (molécule n° 1)

H2O = eau (Molécule n° 2)

CH4, NH3 et CHON = matière organique (molécules n° 3)

Silicates variés = cailloux (molécules n° 4)

Fer métallique (« molécule » n° 5)

Ces composés sont-ils solides ou gazeux ?

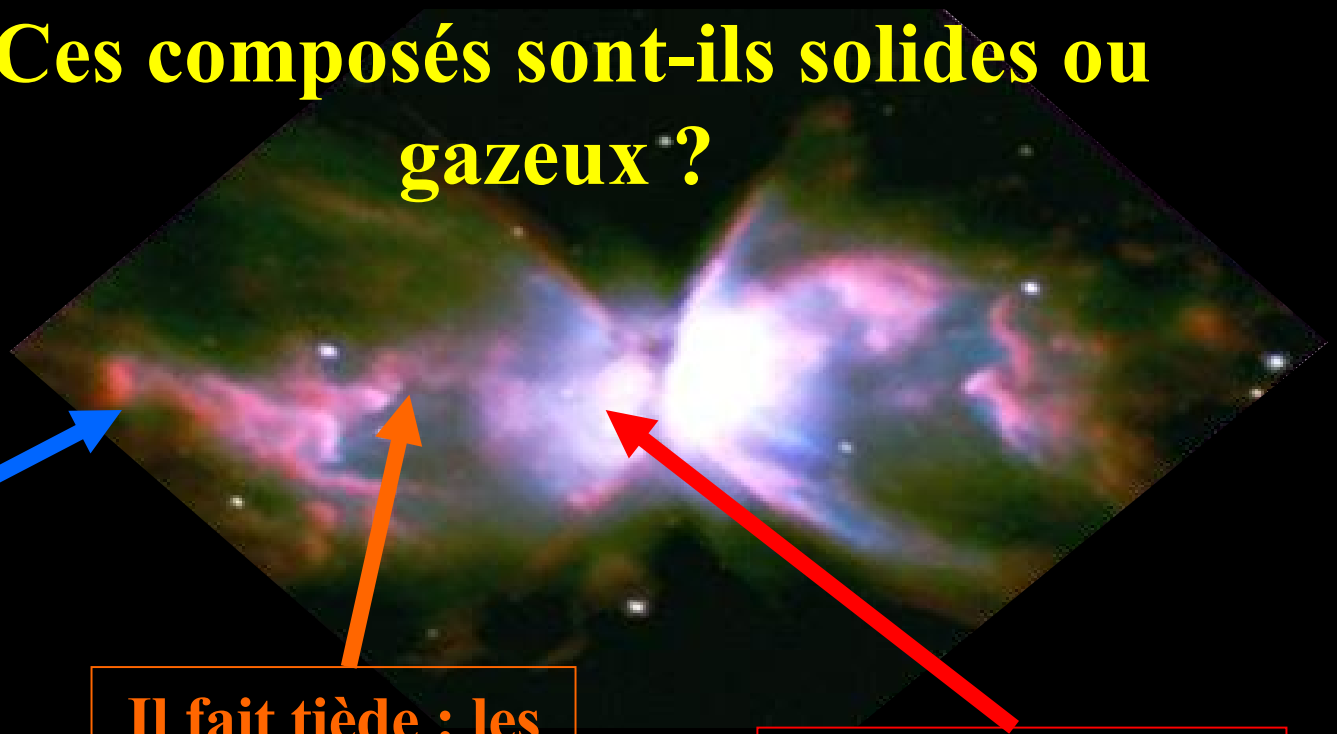

H2 (hydrogène moléculaire) (molécule n° 1)

H2O = eau (Molécule n° 2)

CH4, NH3
et CHON = matière organique
(molécules n° 3)

Silicates variés = cailloux
(molécules n° 4)

Fer métallique
(« molécule » n° 5)

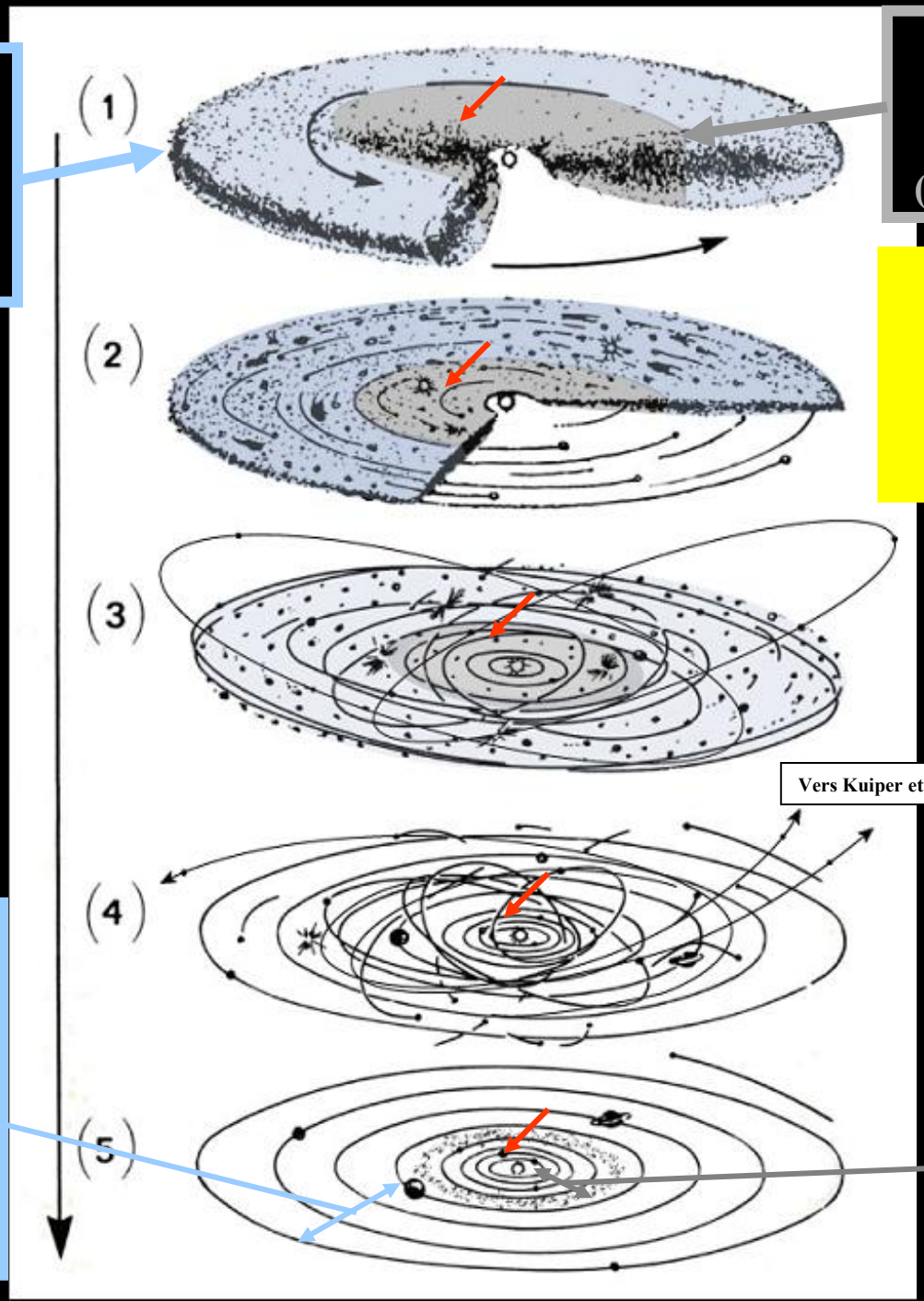

Il fait froid : H20, CHON, NH3, Silicates et Fer sont sous forme de poussières solides (de glace pour H2O), H2 est encore gazeux

Il fait tiède : les poussières de Silicates et Fer s'hydratent légèrement ; H2, H2O, CHON et NH3 sont encore gazeux

Il fait chaud : Silicates et Fer sont sous forme de poussières solides, H2, H2O, CHON et NH3 sont encore gazeux

Poussières ferro-silicato-glacées

Poussières ferro-silicatées (hydratées à la frontière)

(2) Les poussières s'agglomèrent en « blocs » kilométriques

Planètes et satellites « de glaces » et planètes géantes

Planètes et satellites « rocheux »

Récapitulons

Si il fait chaud et que la gravité est suffisante, le peu d'eau initial monte en surface, reste à l'état liquide (l'océan)

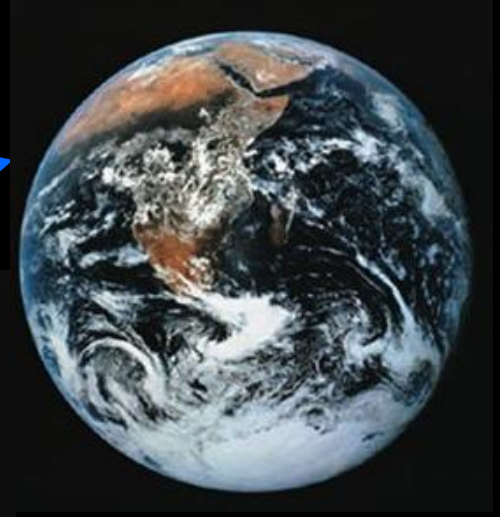

Si il fait chaud mais que la gravité est insuffisante, le peu d'eau part

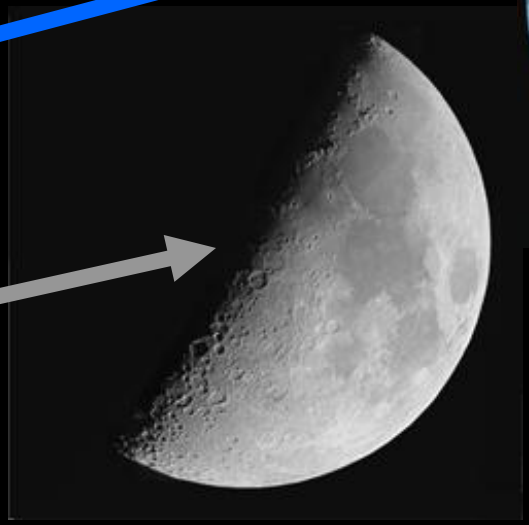

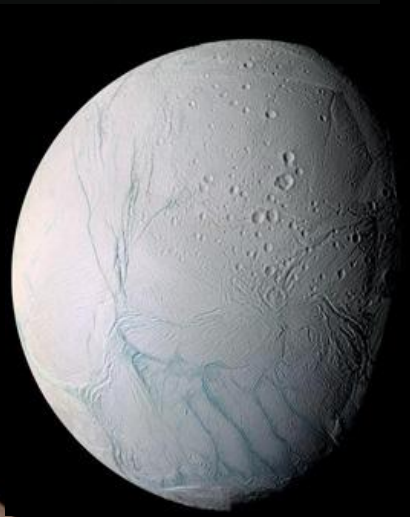

Si il fait froid (dans le Système Solaire externe), les 60% d'eau initiaux restent, en glace (→ corps de glace)

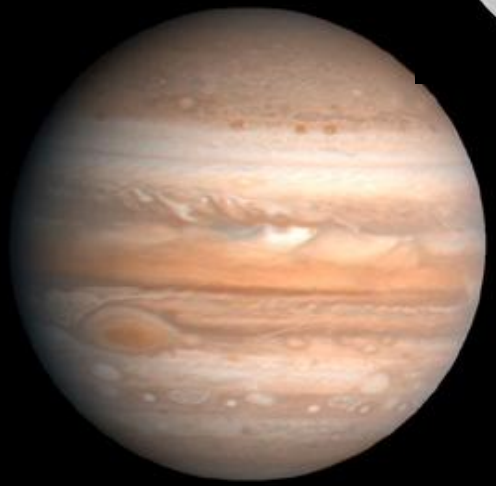

Si la gravité est très importante et qu'il fait froid, le corps de glace va attirer l'Hydrogène et l'Hélium qui restent (→ Planète géante)

L'eau sur Terre : 3 sites principaux :

10^{21} kg
= 1 000 000 000 000 000 000 000 kg
= 1/1000 de la Terre

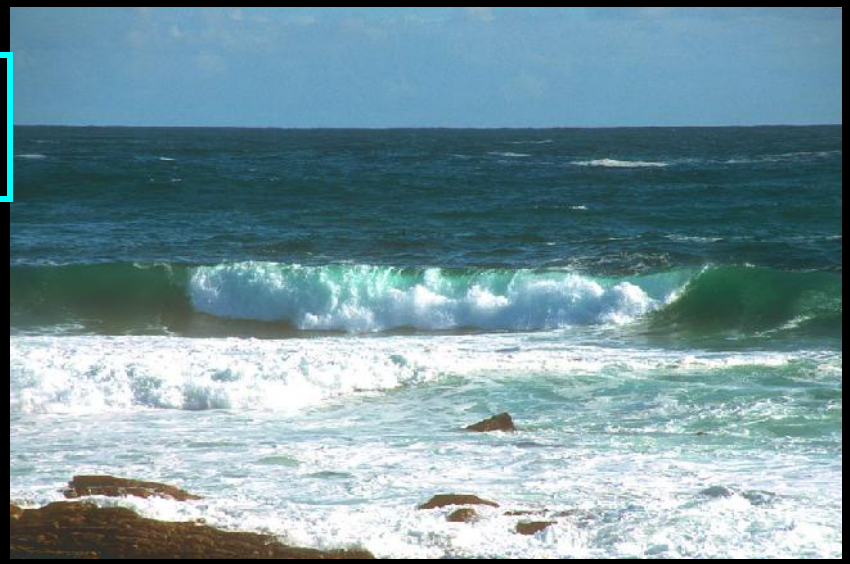

Je n'en dirais pas plus !

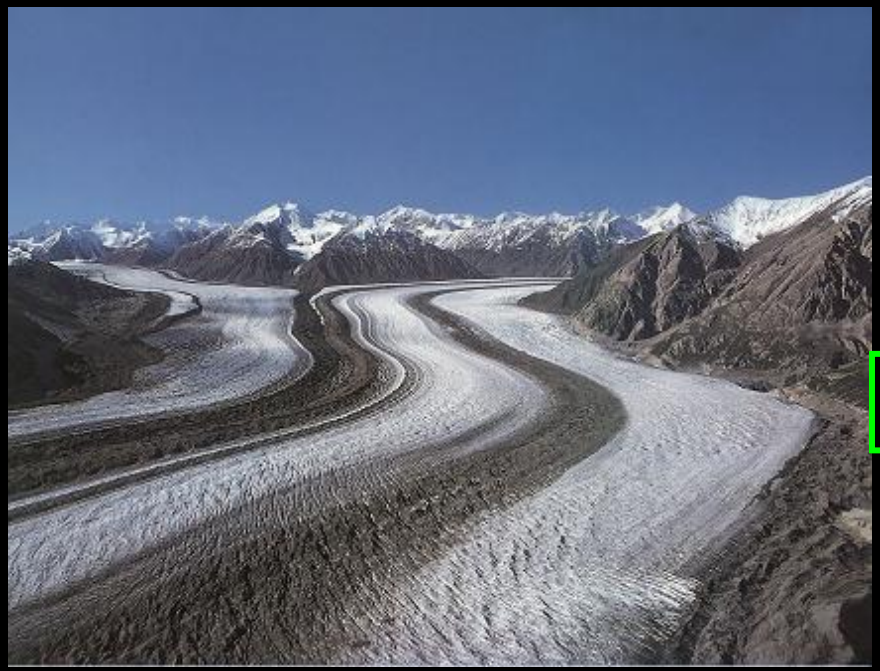

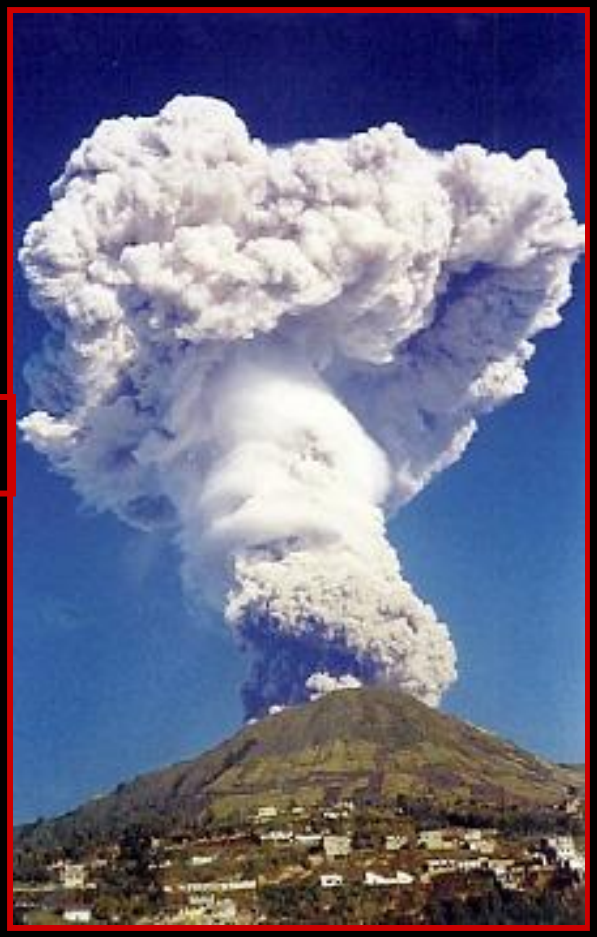

10^{21} kg

10^{19} kg

Rappel : Terre
= 6.10^{24} kg

L’eau sur la Lune : Y en a pas !

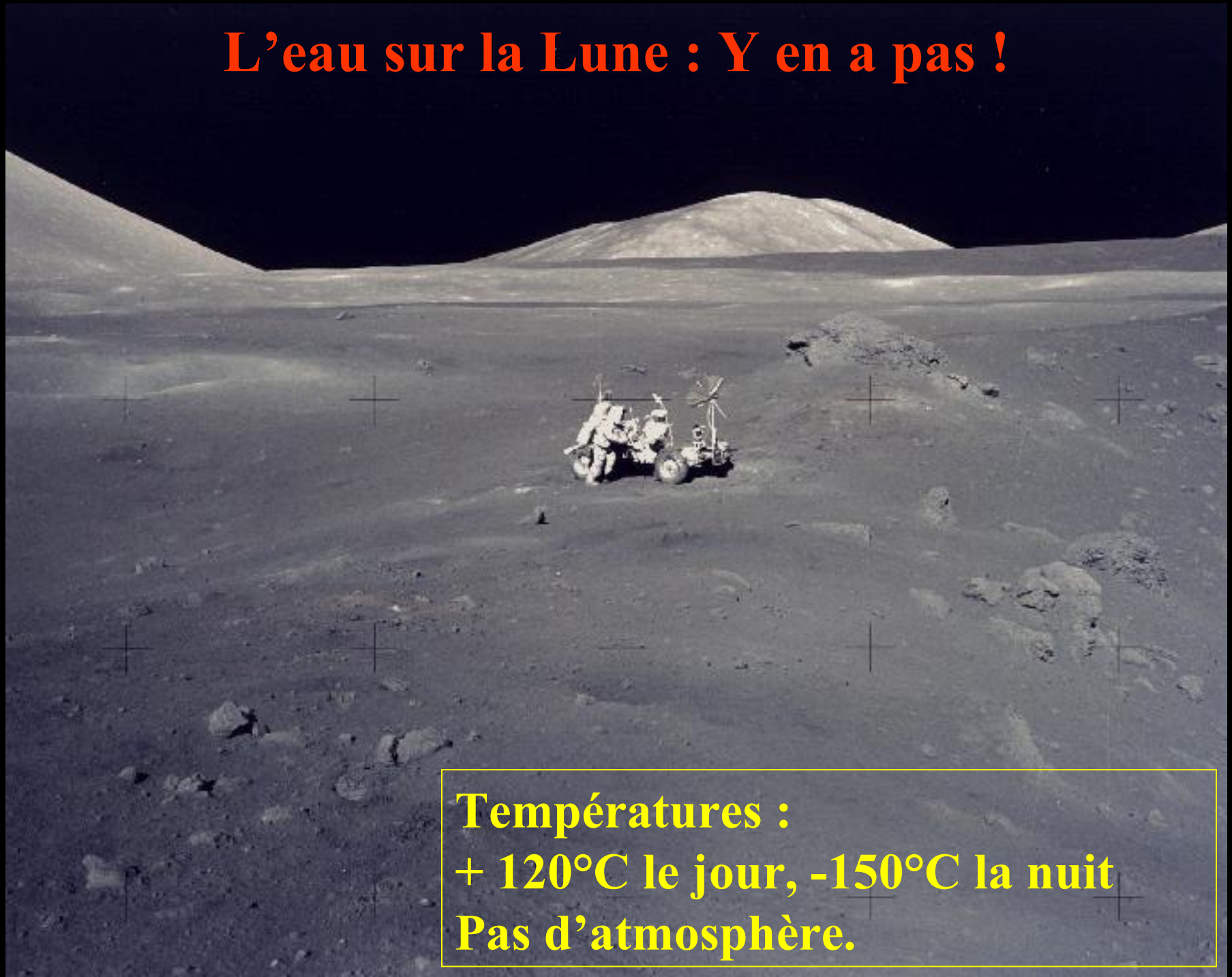

Températures :
+ 120°C le jour, -150°C la nuit
Pas d’atmosphère.

Encore que … Hergé en met dans une grotte.

D'abord avec des stalactites (eau ancienne) et aussi avec de la glace (eau actuelle)

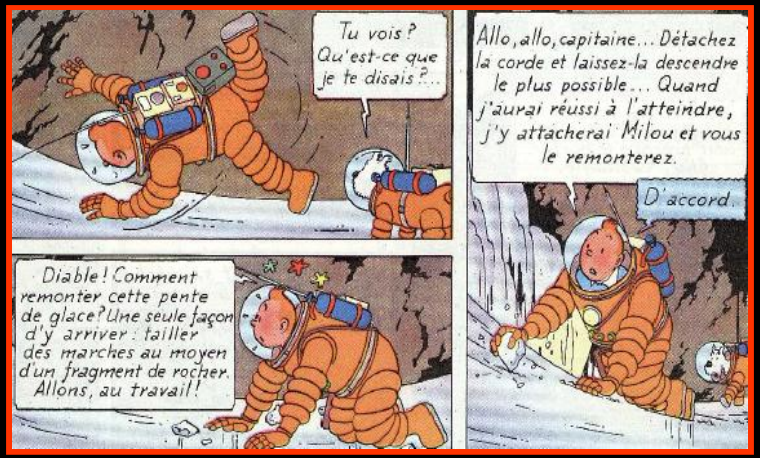

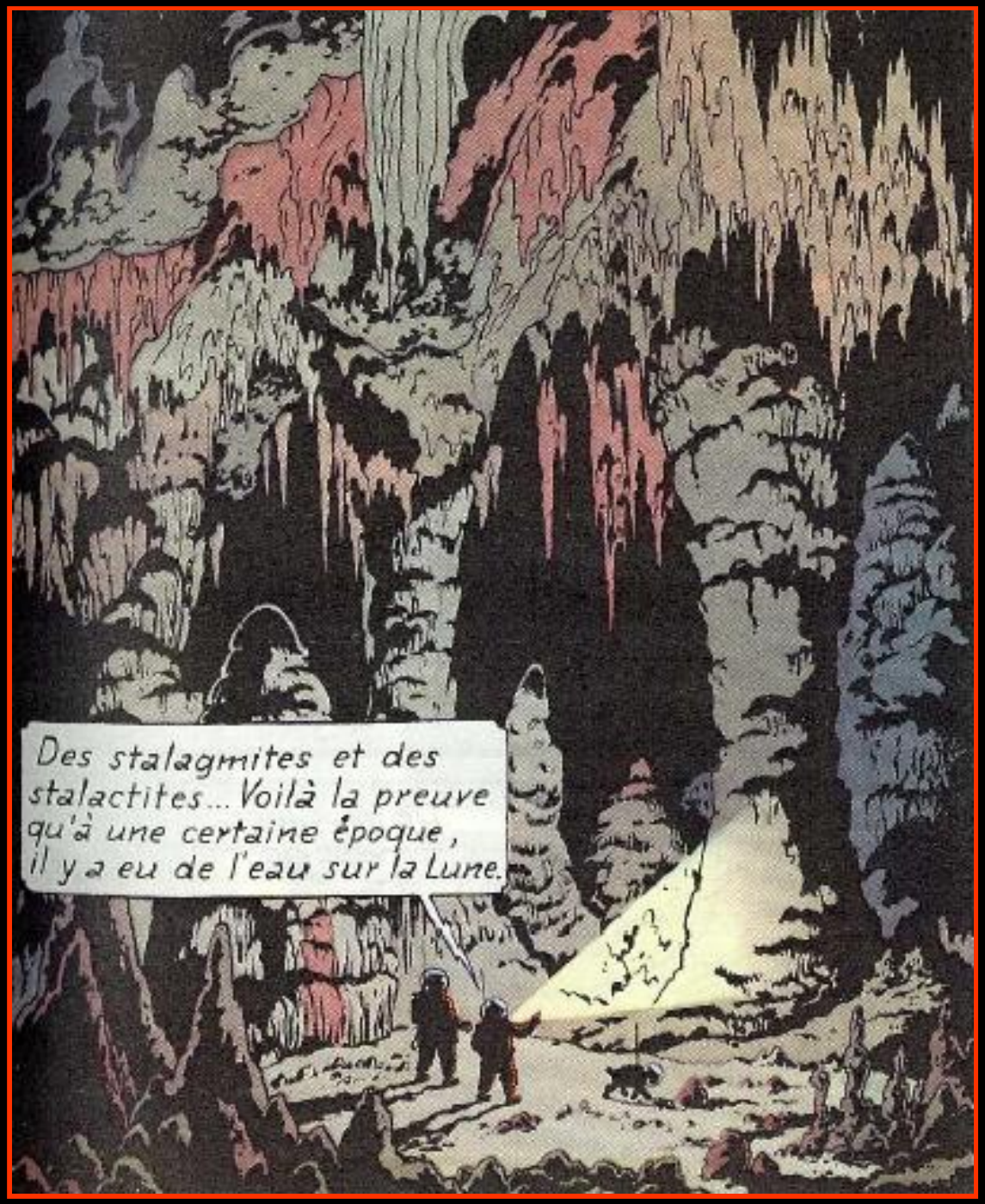

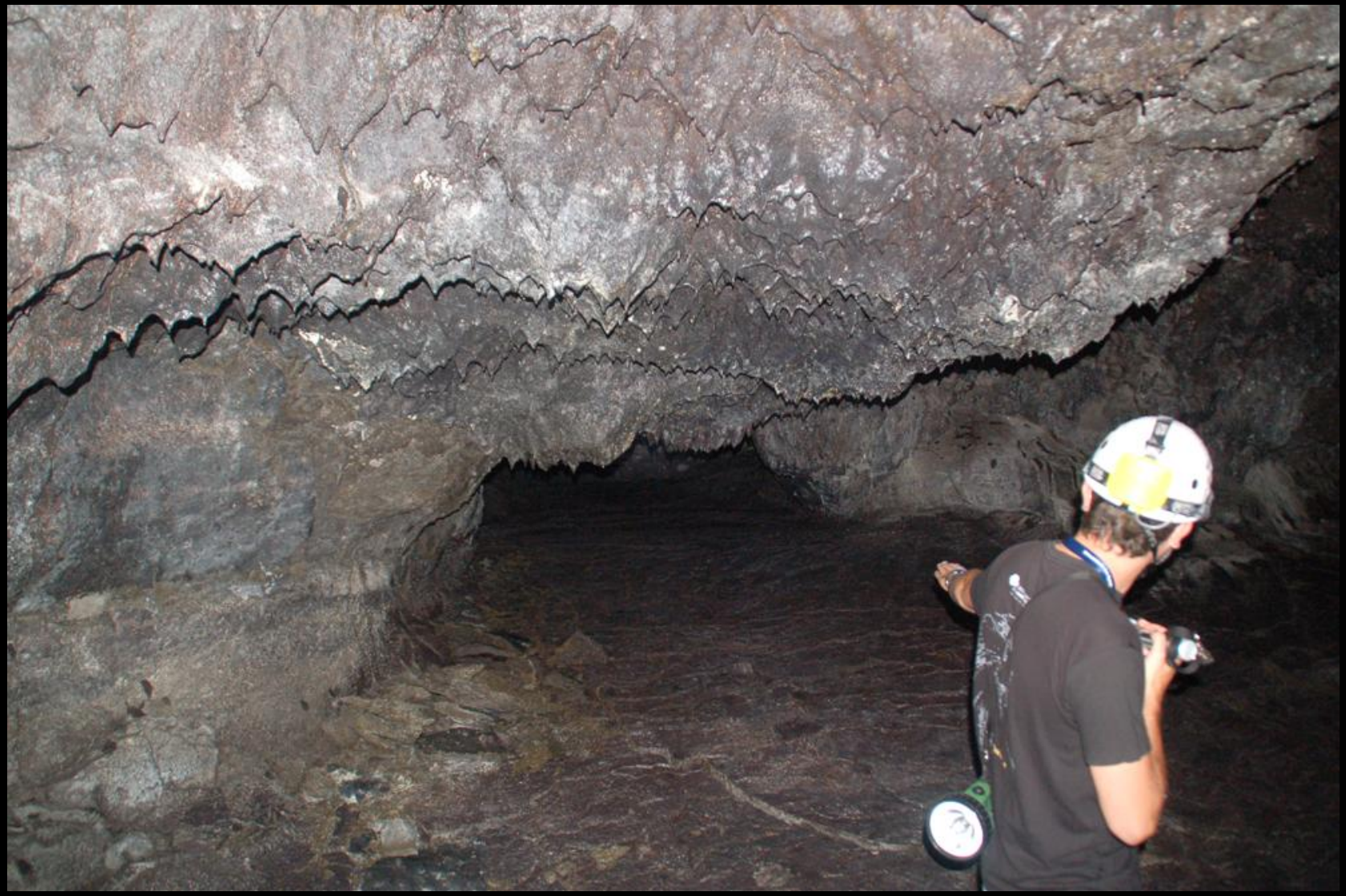

Mais stalactites ne veut pas forcément dire eau (+ calcaire). La preuve, cette grotte dans une coulée basaltique, avec stalactites de lave (refroidie).

Détail de stalactites basaltiques

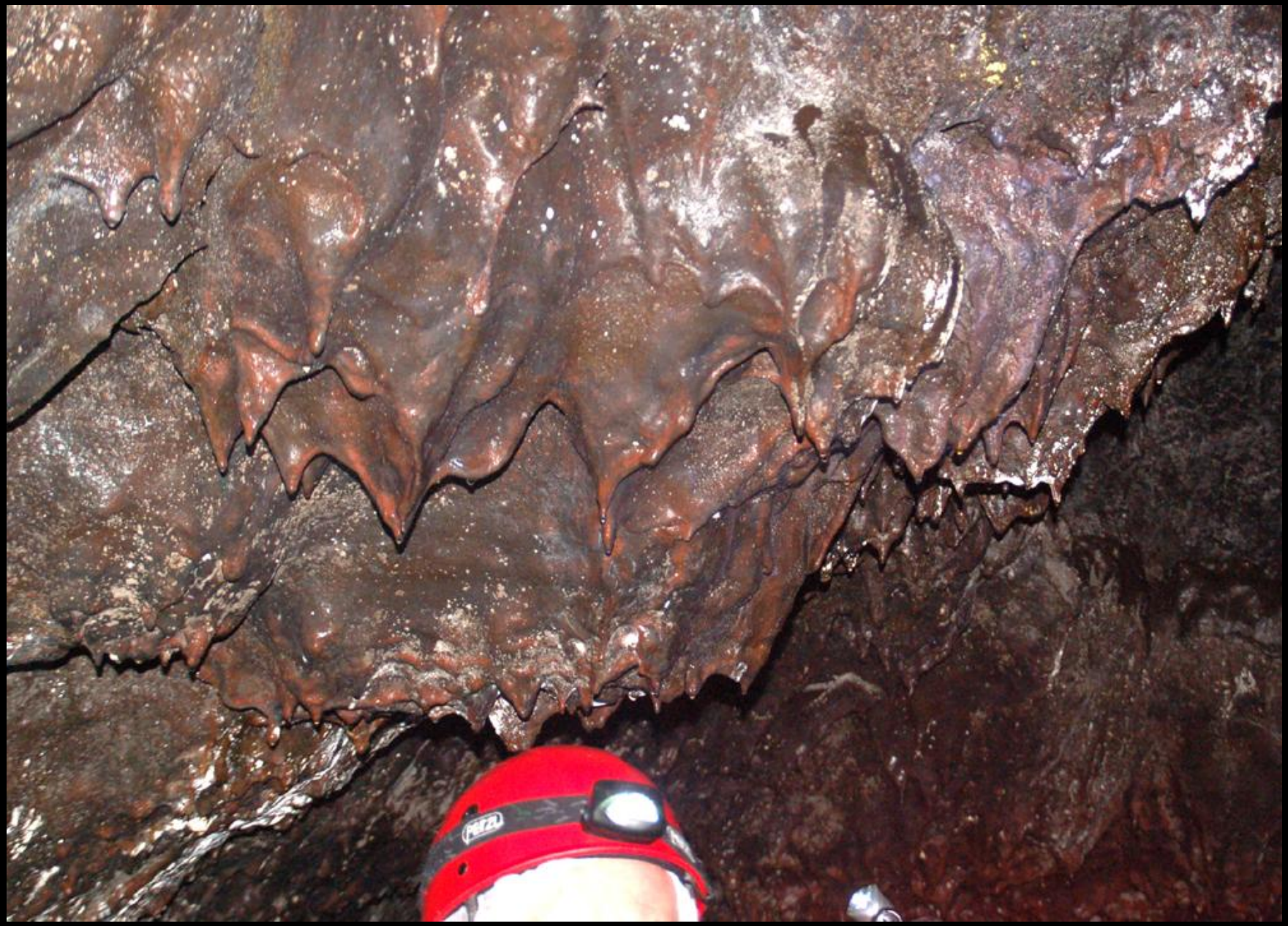

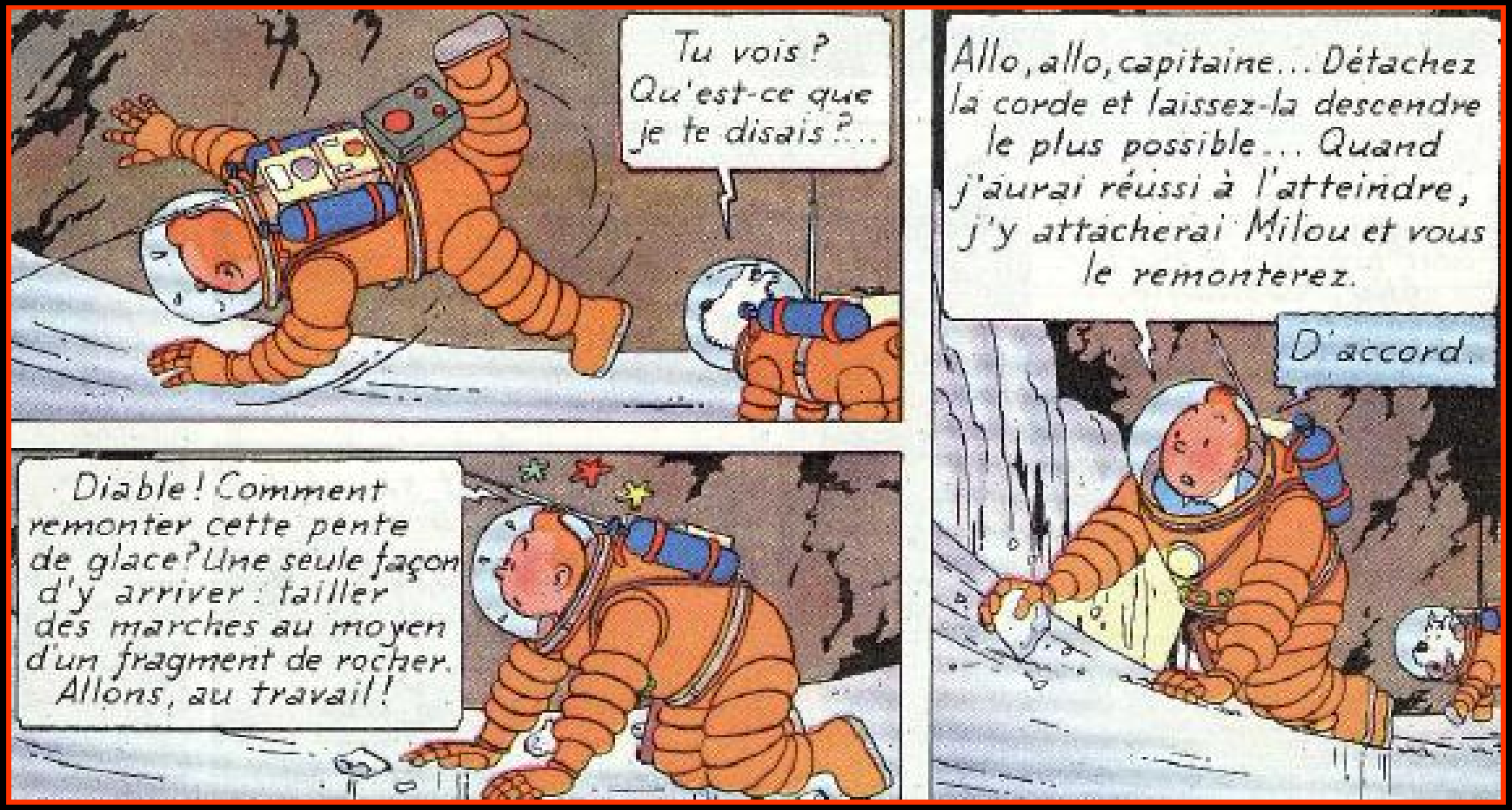

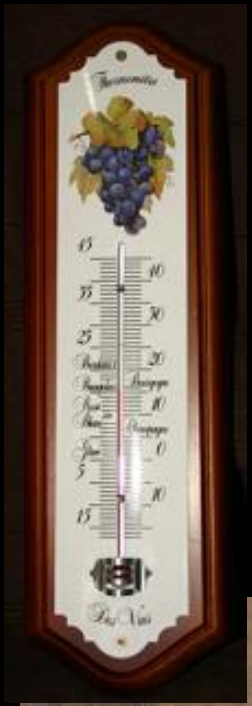

Hergé met de la glace dans une grotte, car dans une grotte, il n'y a jamais le soleil et Hergé pensait qu'il y faisait –150° en permanence, comme pendant la nuit.

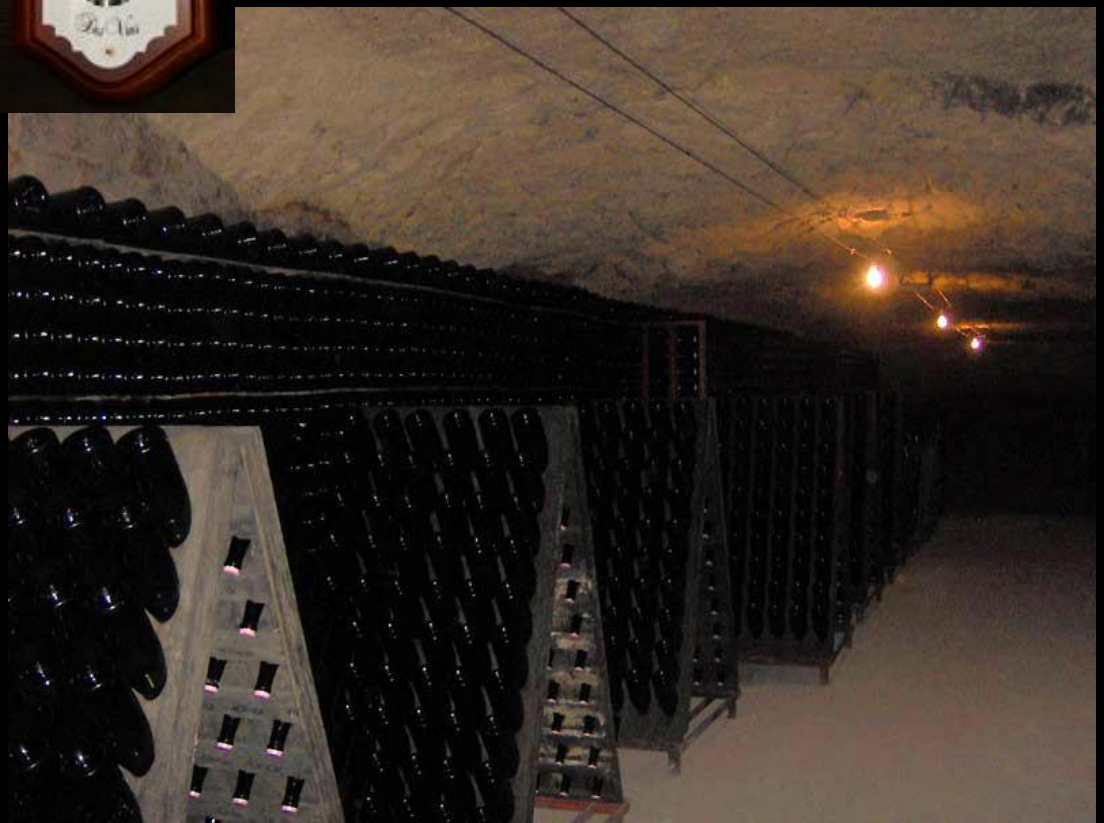

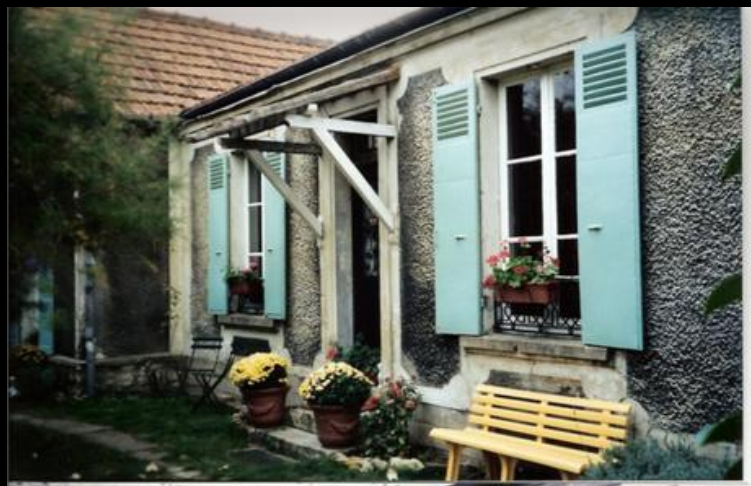

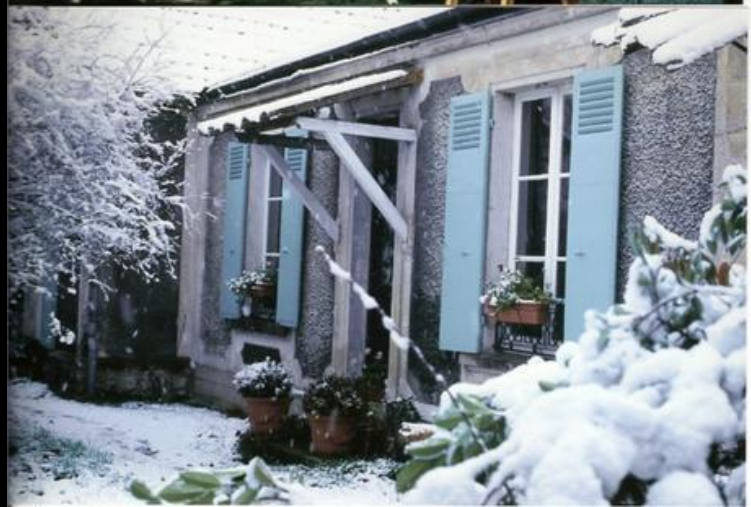

Or, la température dans une cave-grotte profonde, c'est la moyenne été / hiver , jour / nuit, soit à peu près 12 à 15 °C dans nos régions

Dans une grotte lunaire, la température est donc la moyenne annuelle, à savoir (120-150)/2 = -15 °C

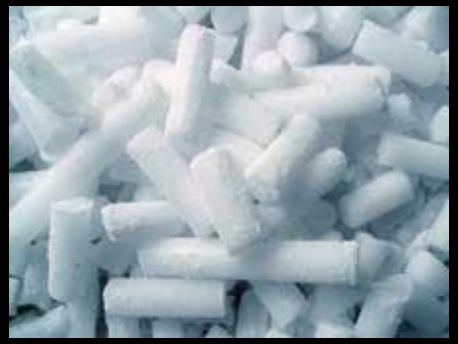

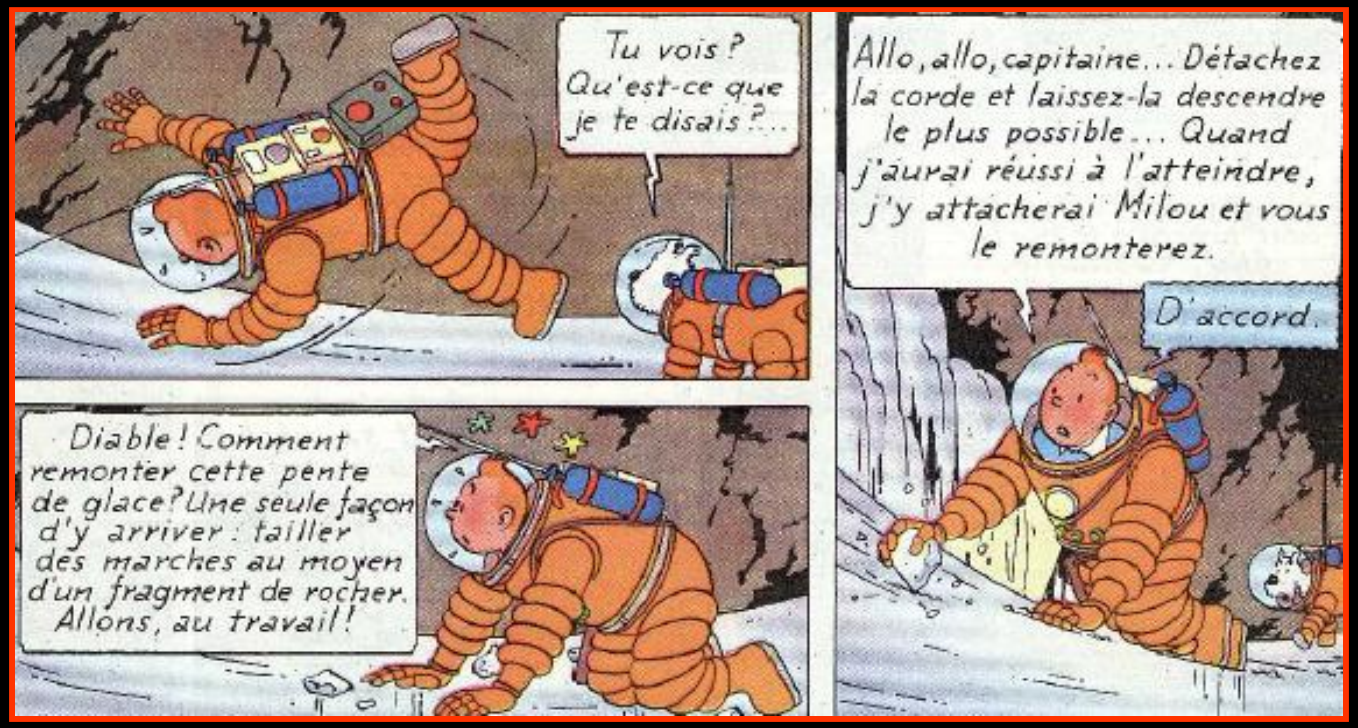

Et à –15°C dans le vide, de la glace d'eau s'évapore (se sublime) très vite (quelques m / siècle), comme la glace carbonique à 20°C

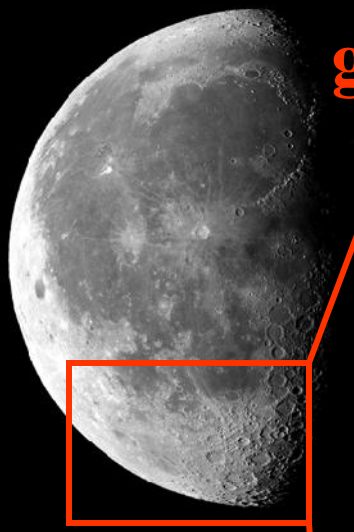

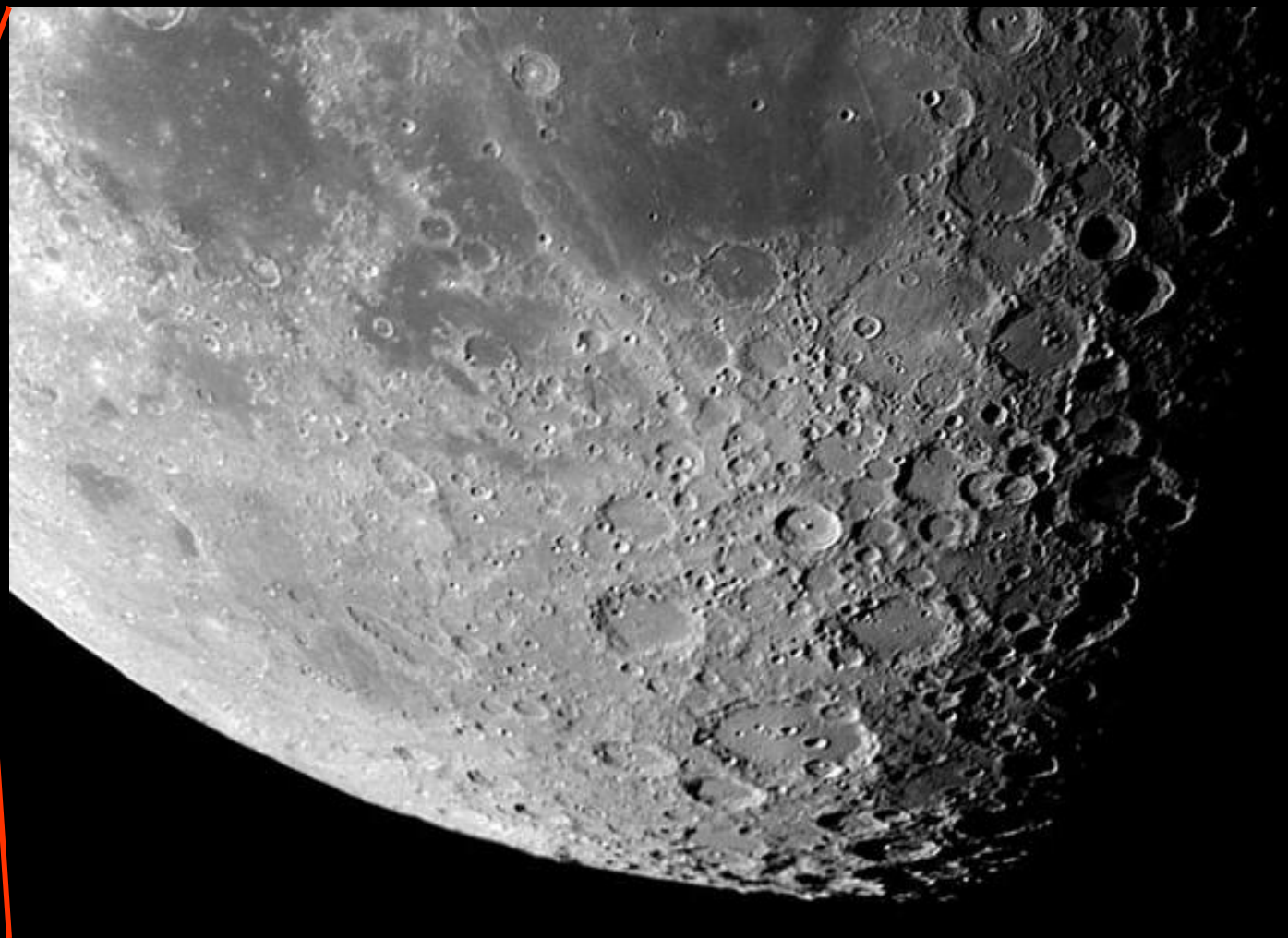

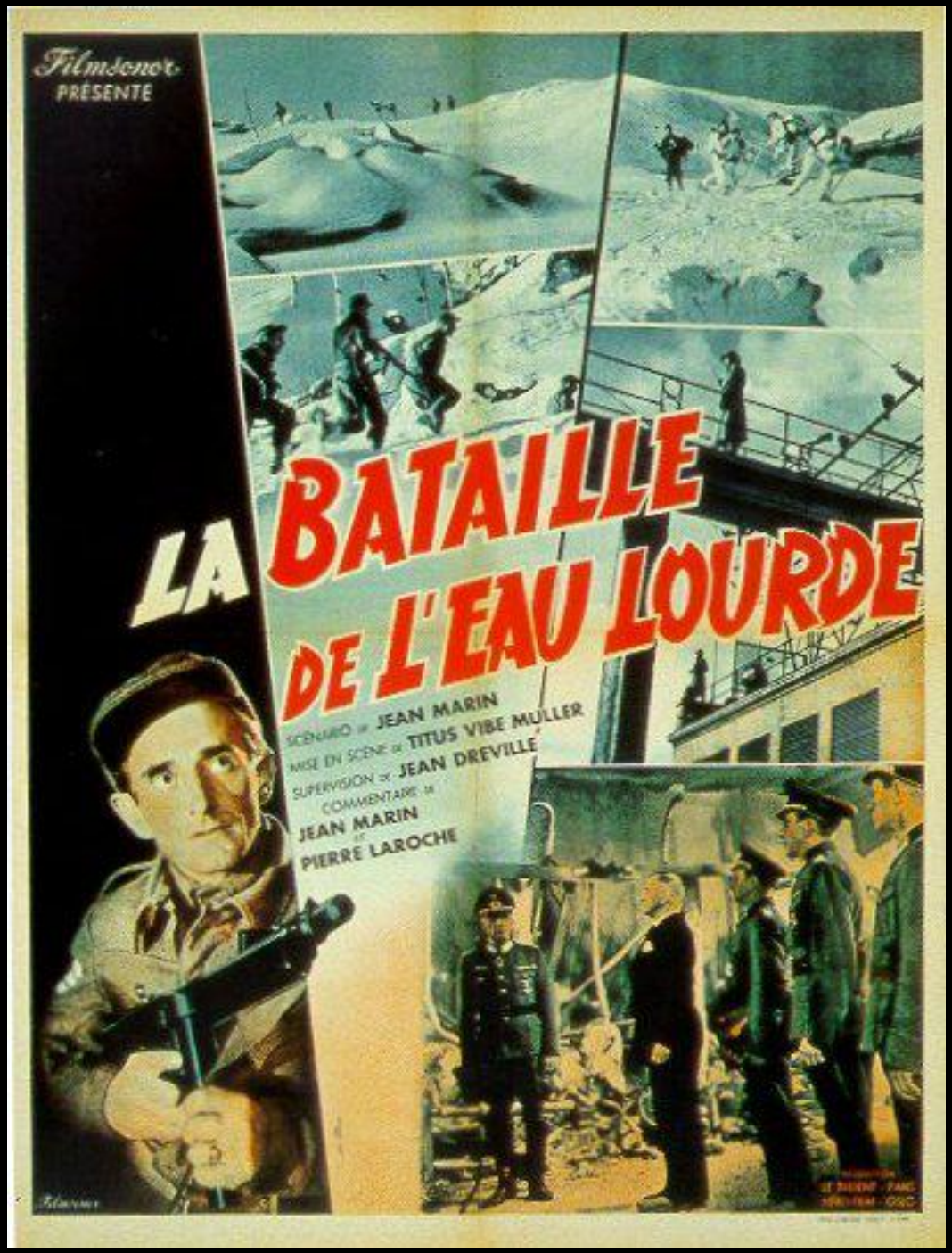

Aux pôles de la Lune, les cratères sont plongés dans la nuit et le froid (-200°C) perpétuels. De la glace pourrait y subsister. Y en a t'il ? Comment savoir, comment voir dans ces « trous noirs » ?

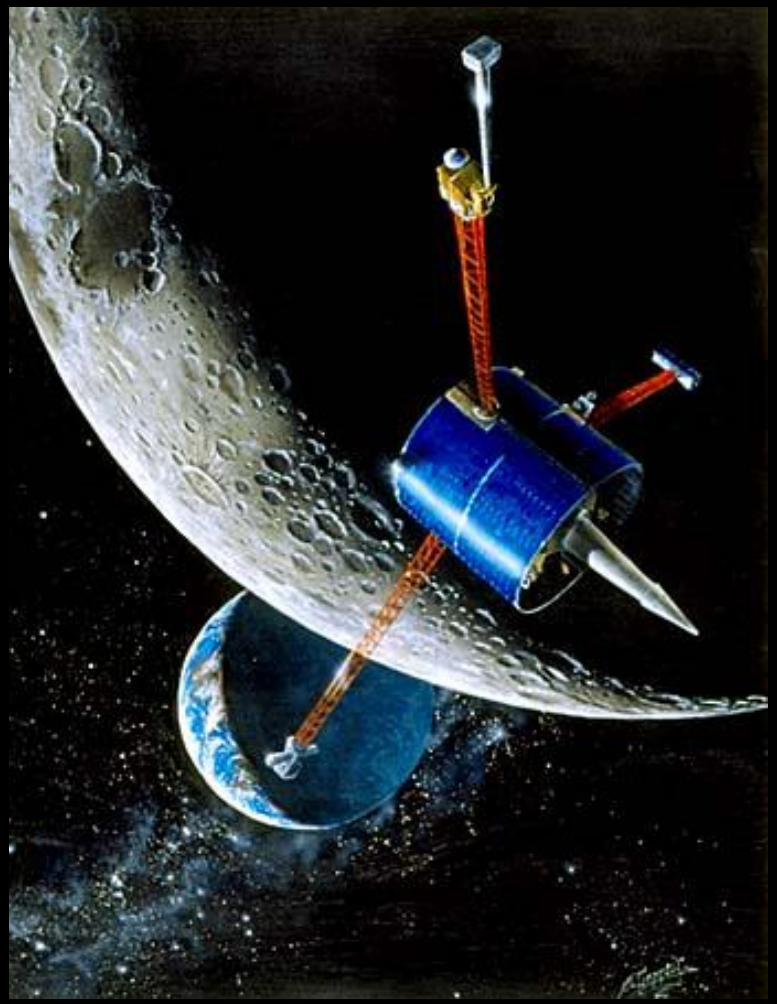

La Lune reçoit des rayons cosmiques. Ces rayons arrivent au sol et provoquent des réactions nucléaires. Ces réactions nucléaires fabriquent des neutrons. Si il y a du Deutérium dans le sol, ces neutrons sont ralentis. Il n'y a plus qu'à mesurer la vitesse des neutrons émis par les cratères polaires pour savoir si il y a de la « glace lourde »

La sonde Lunar Prospector en orbite polaire autour de la Lune. Elle avait un détecteur de neutrons, neutrons ralentis par des substances telles qu'H2O

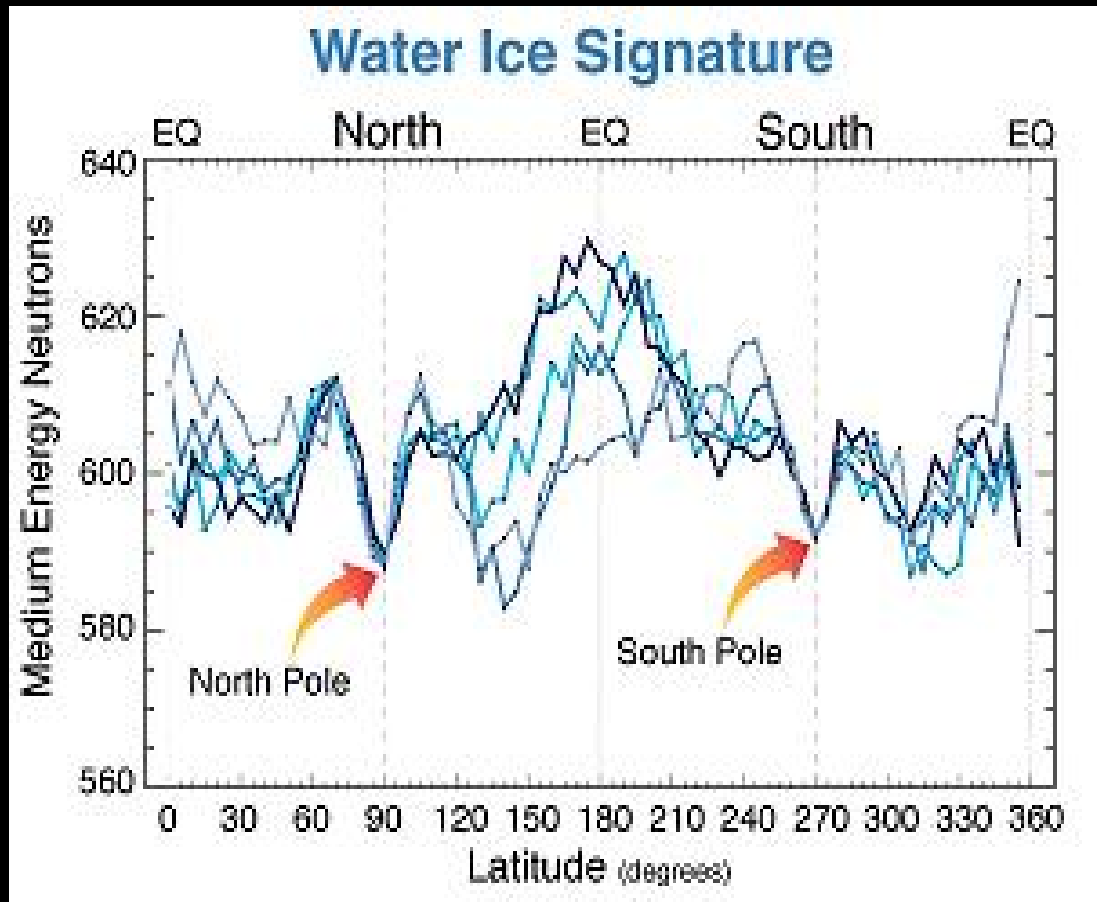

Au niveau des pôles, les neutrons sont effectivement ralentis

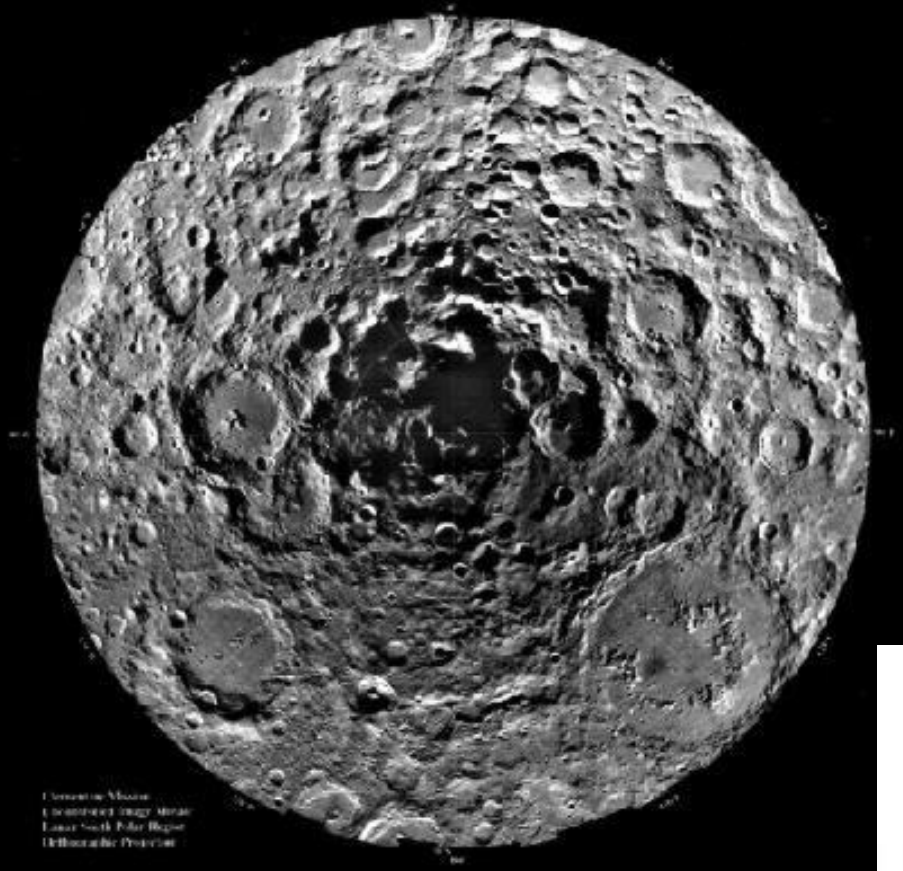

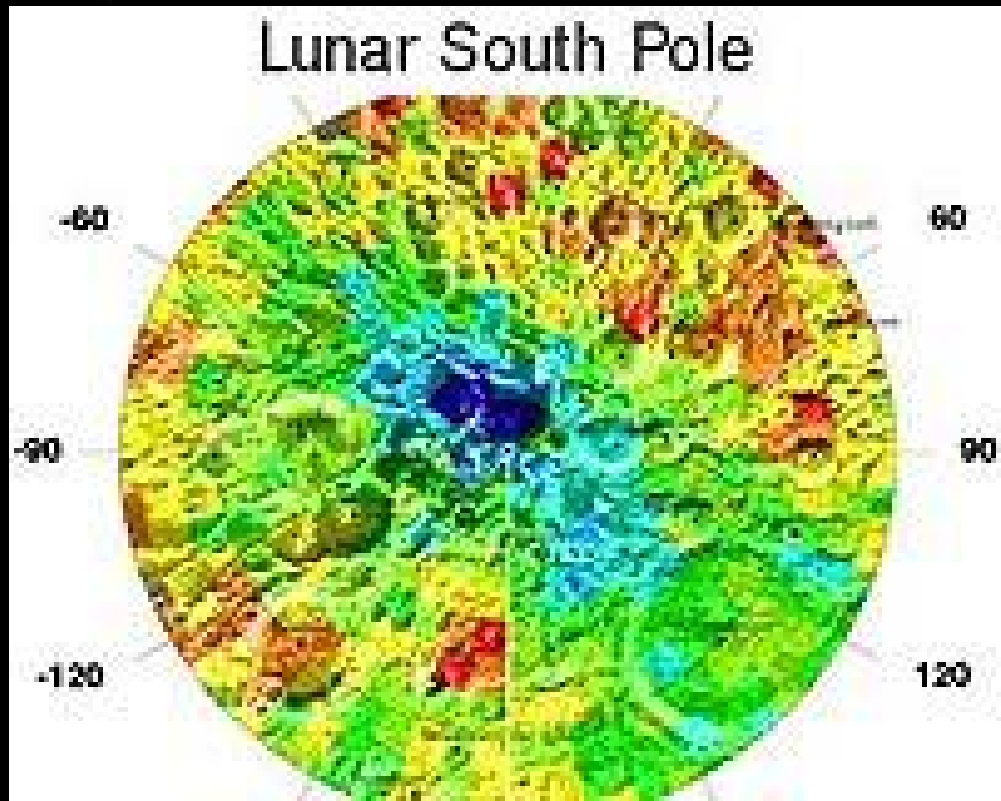

Mosaïque de photos prises tout au long d'une journée montrant le Pôle Sud de la Lune. Certains cratères restent perpétuellement à l'ombre

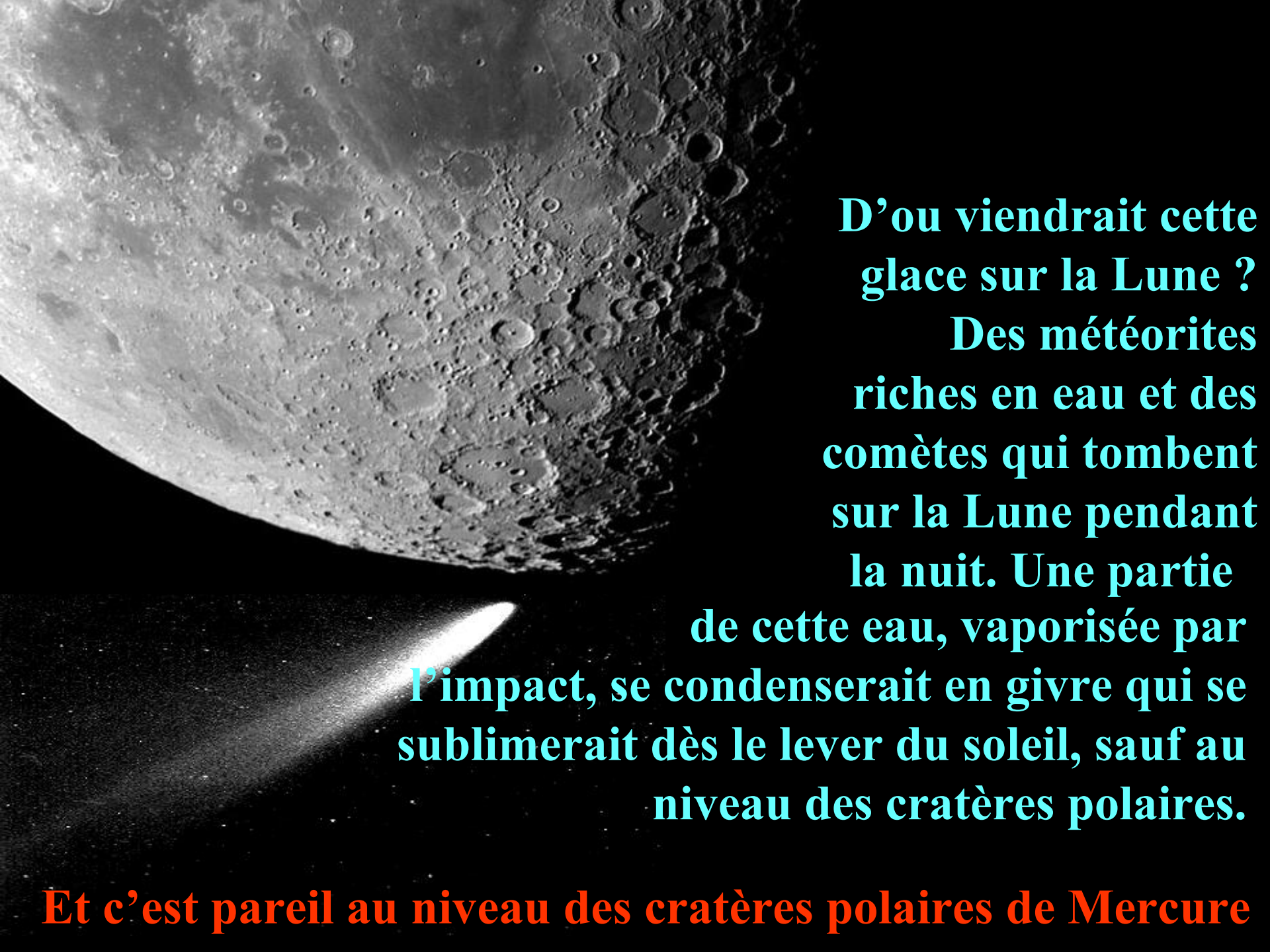

Et c'est à l'emplacement de ces cratères que les neutrons sont ralentis. Ces cratères contiendraient de la glace d'H2O !

D’ou viendrait cette glace sur la Lune ? Des météorites riches en eau et des comètes qui tombent sur la Lune pendant la nuit. Une partie de cette eau, vaporisée par l’impact, se condenserait en givre qui se sublimerait dès le lever du soleil, sauf au niveau des cratères polaires.

Et c’est pareil au niveau des cratères polaires de Mercure

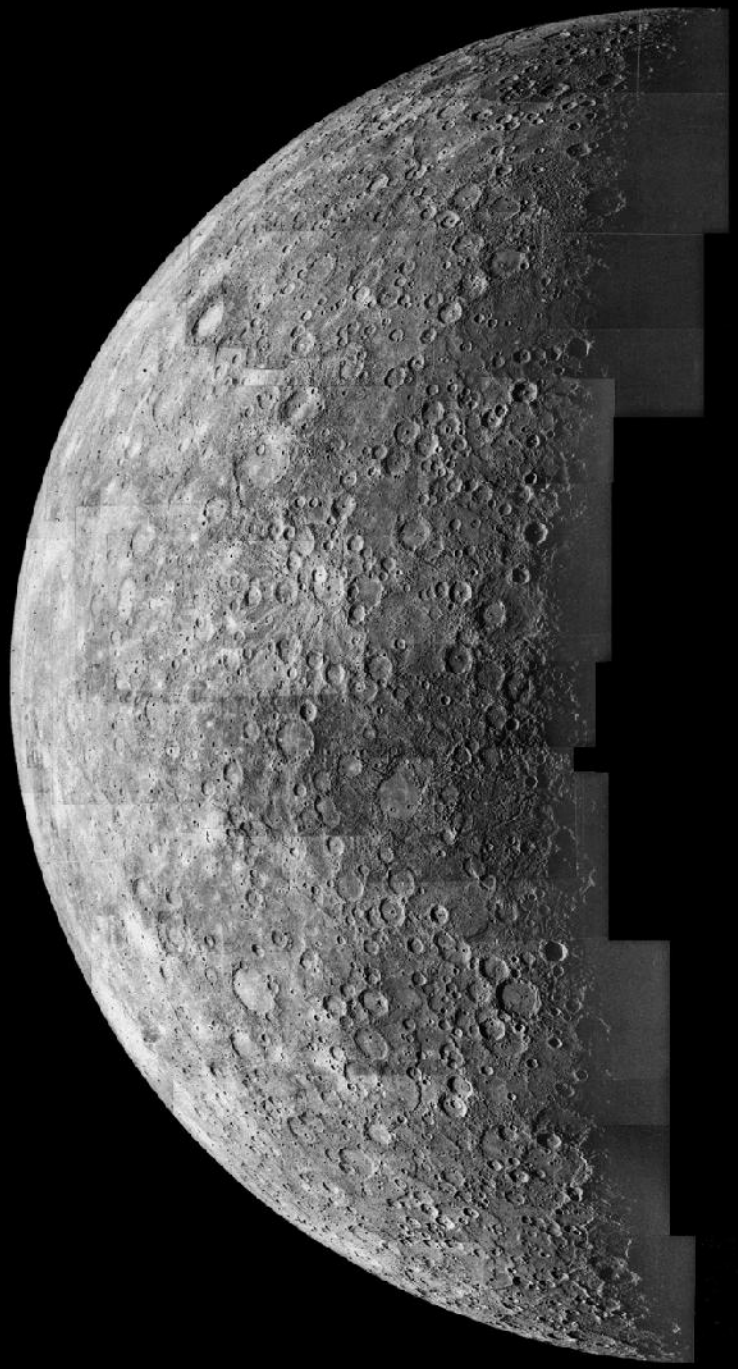

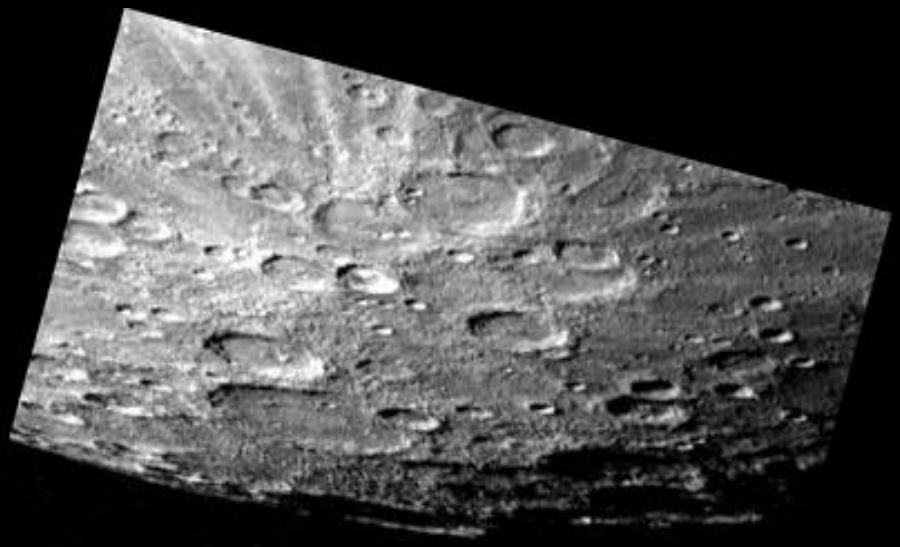

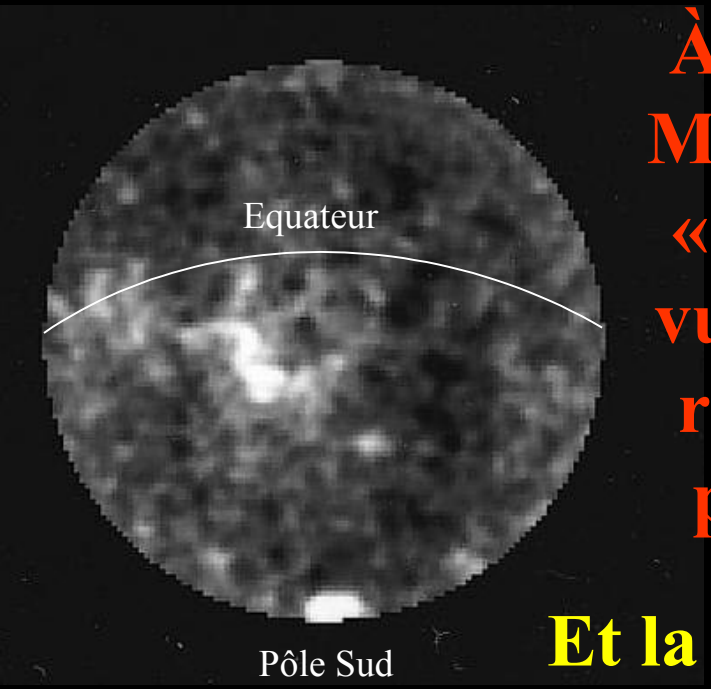

Mercure : + 450°C le jour, -150°C la nuit. Et il y a aussi des cratères polaires dans une nuit perpétuelle. Mais une seule sonde à visité Mercure (en 1975), sans détecteur de neutrons.

À cause de l'inclinaison de l'orbite de Mercure sur l'écliptique, ses pôles sont « visibles » depuis la Terre. Voici une vue radar de Mercure, avec des taches réfléchissantes au Pôle Sud. La tache principale correspond à un cratère.

Et la glace réfléchit bien les rayons radar !

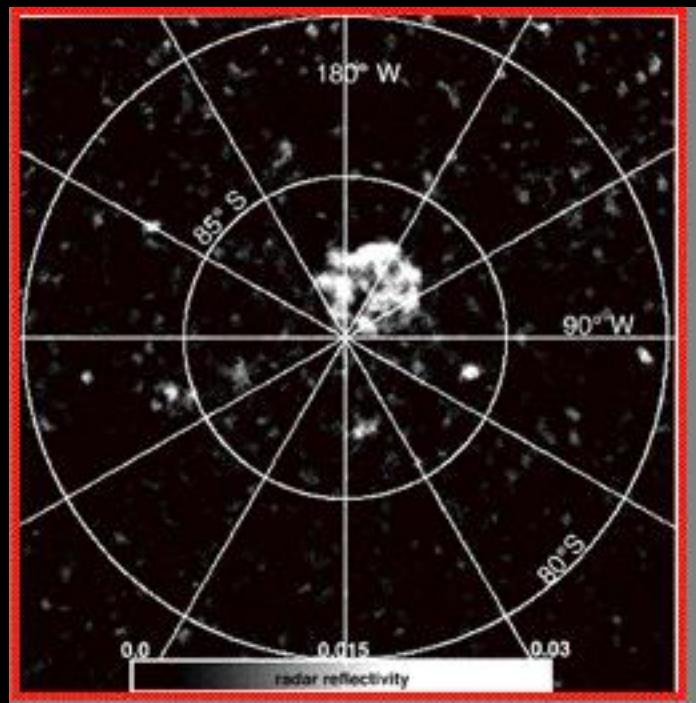

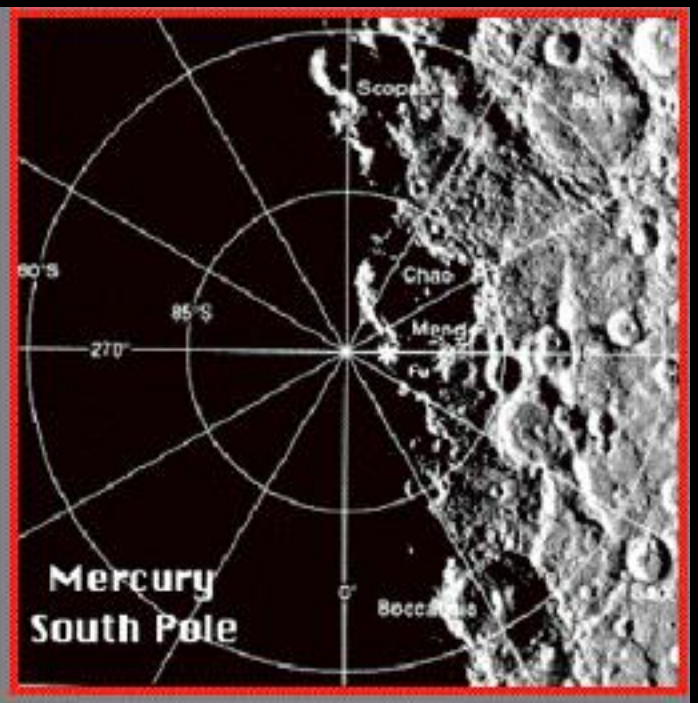

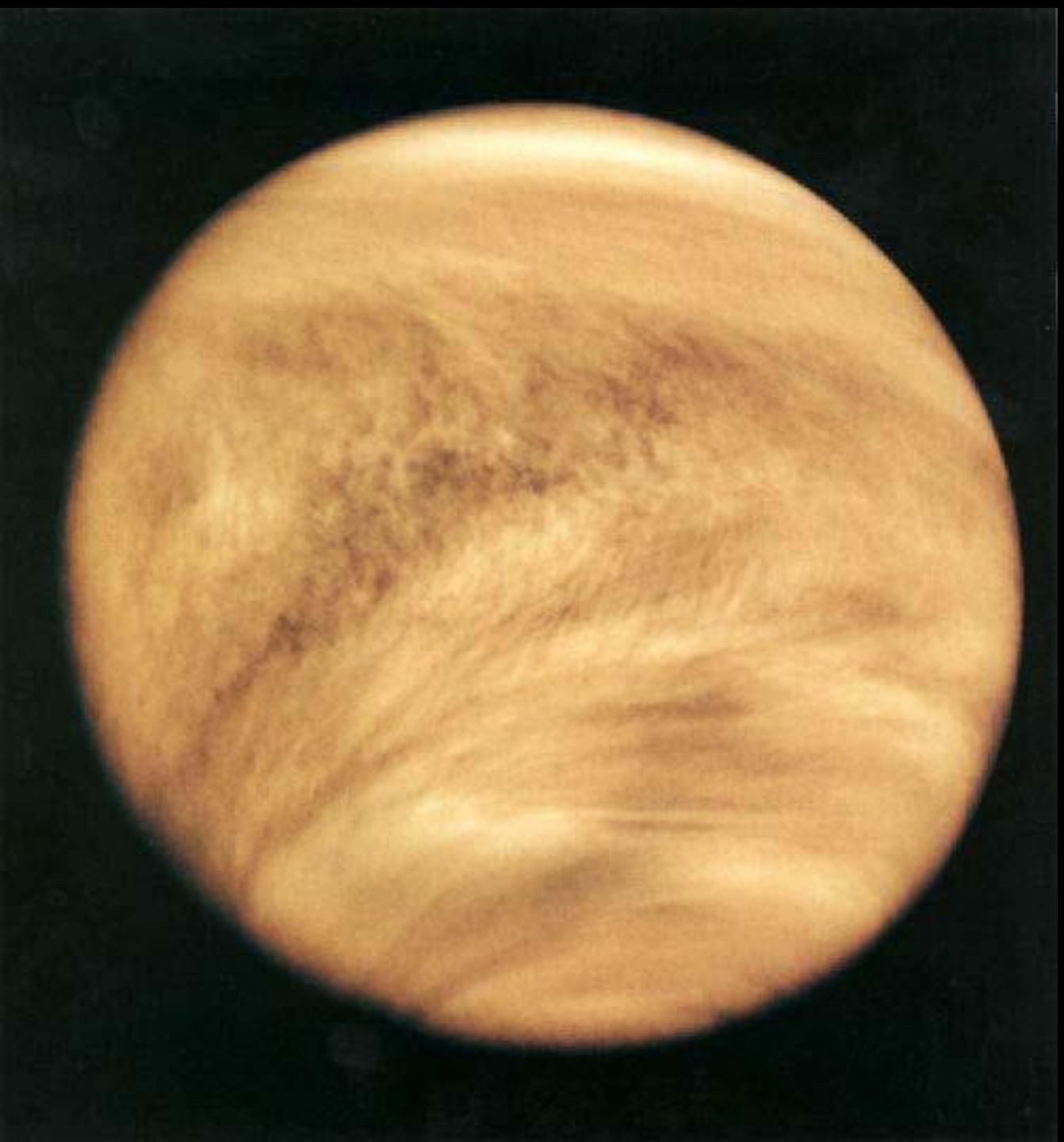

Après la Lune (et Mercure), Vénus, entièrement recouverte de nuage

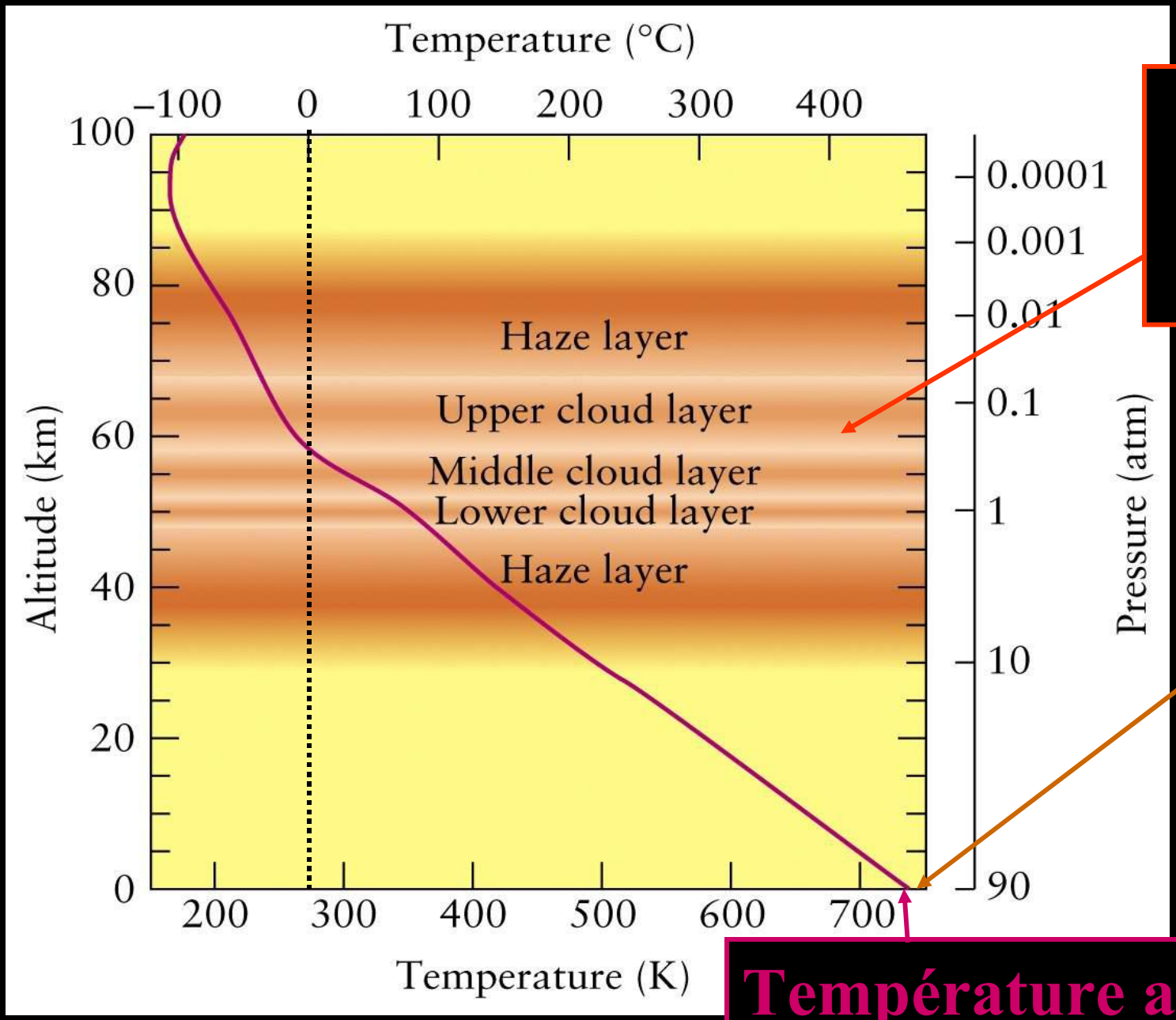

Nuages d'acide sulfurique

Pression de 90 atm.

Température au sol de 450°C (725 K)

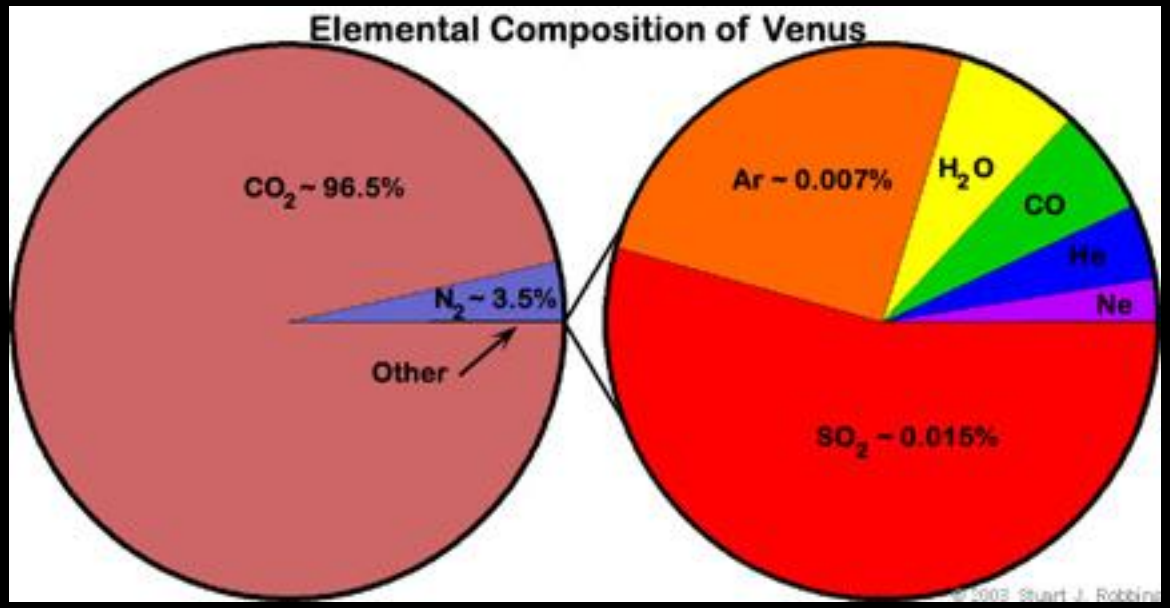

CO_2 : 96.5%

N_2 : 3.5%

SO_2 : 0.015%

Ar : 0.007%

H_2O: 0.002%

CO : 0.0017%

He : 0.0012%

Ne : 0.0007%

La composition de l'atmosphère vénérienne : 0,002% de vapeur d'eau (2.10^{-5}).

Si toute cette eau atmosphérique recouvrait la surface de Vénus, cela ferait une couche d'eau liquide d'environ 1 cm d'épaisseur (eau précipitable).

Où est partie cette eau vénérienne ? Sans doute photolysée par les abondants UV solaires, avec échappement de l'H2

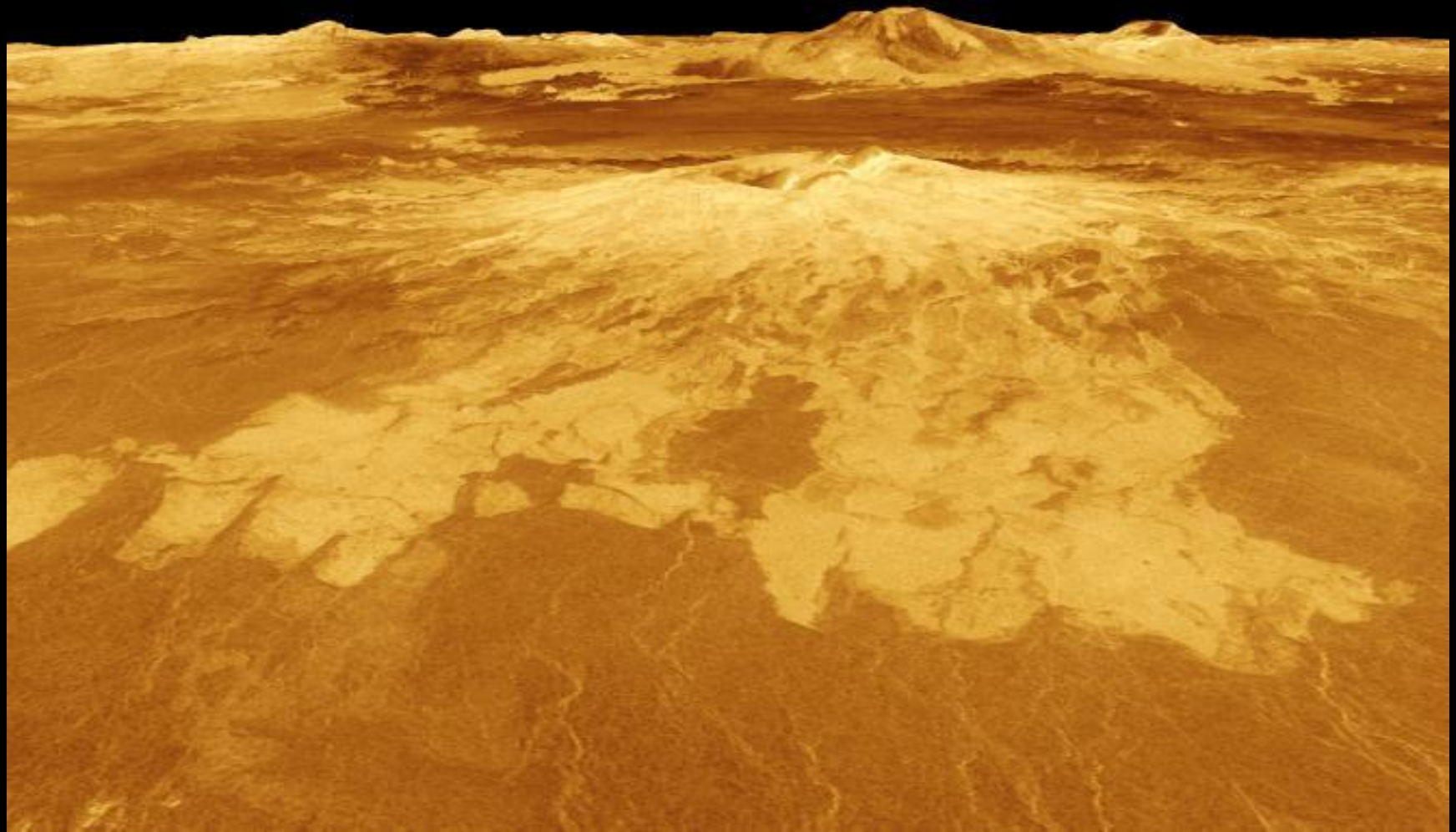

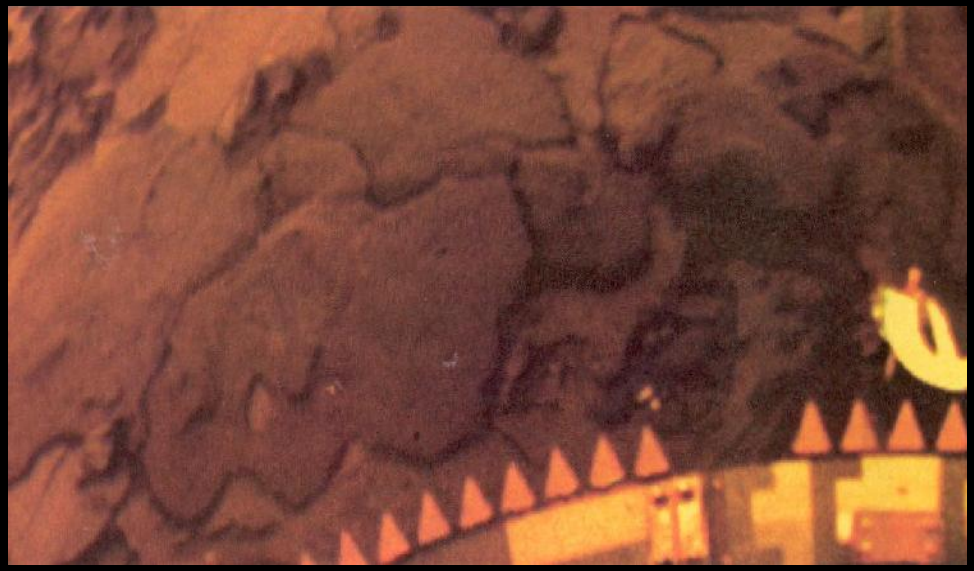

Mais où est l'O2 ?

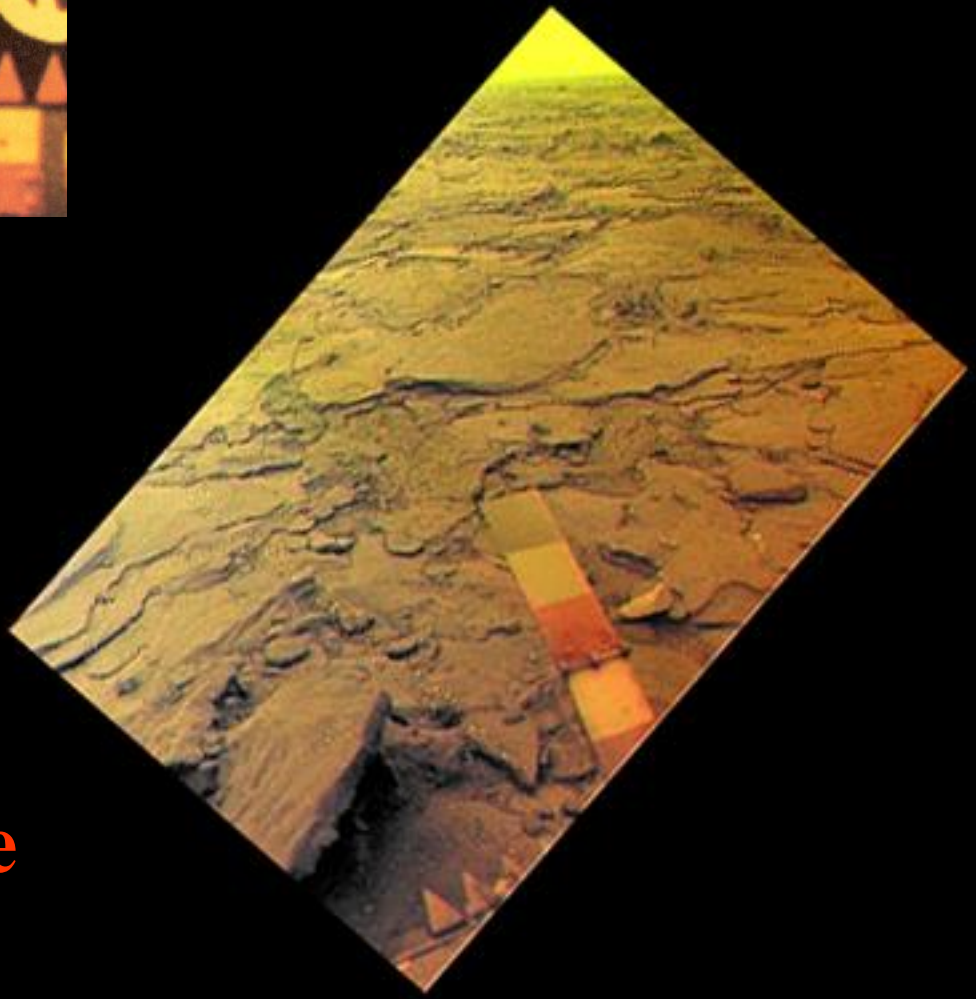

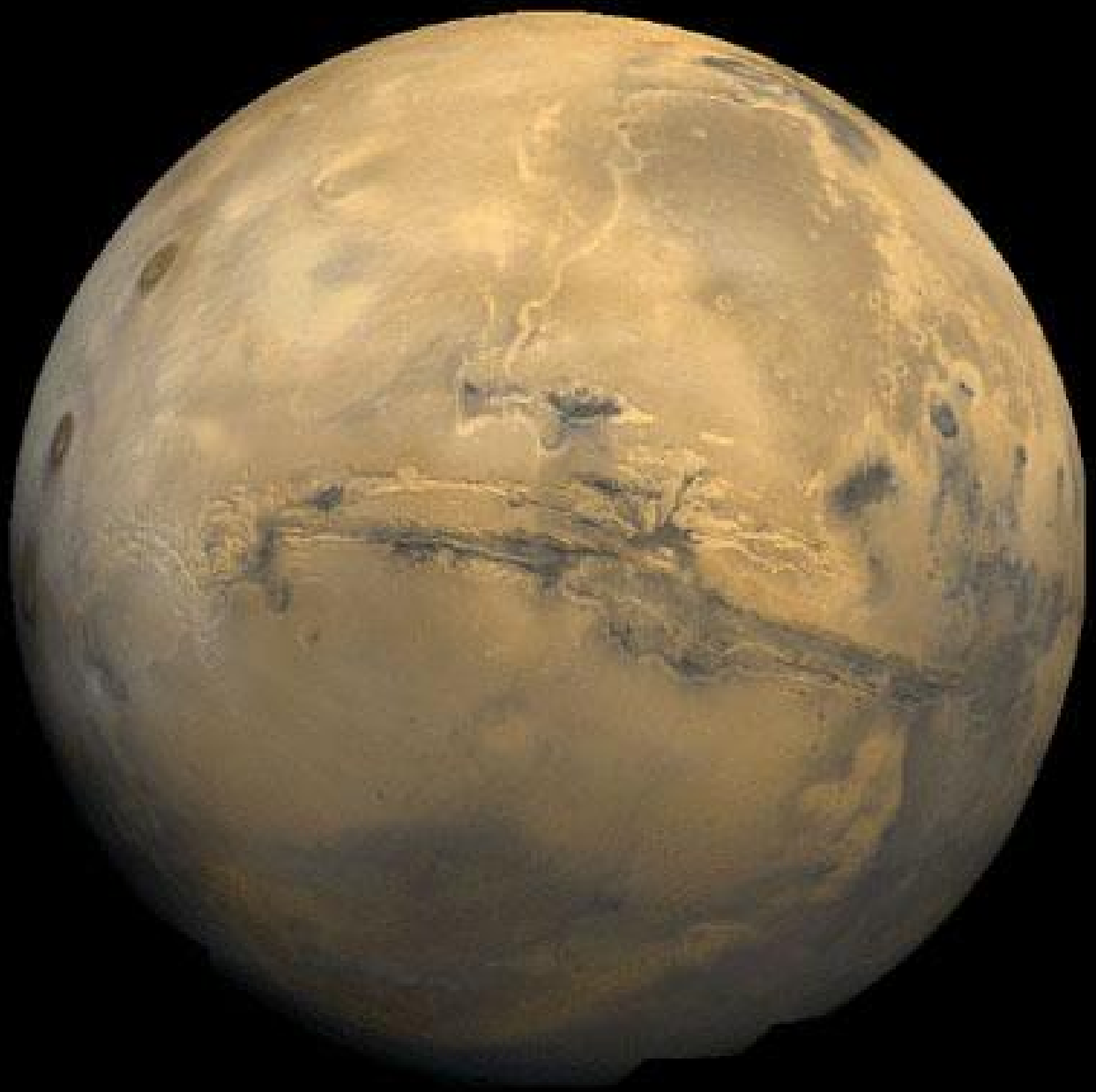

Les sols de Vénus, photographiés par des sondes soviétiques, sont rouges, sans doute riches en Fe2O3. L'O2 libéré par la photolyse de l'eau y serait piégé

Mars.

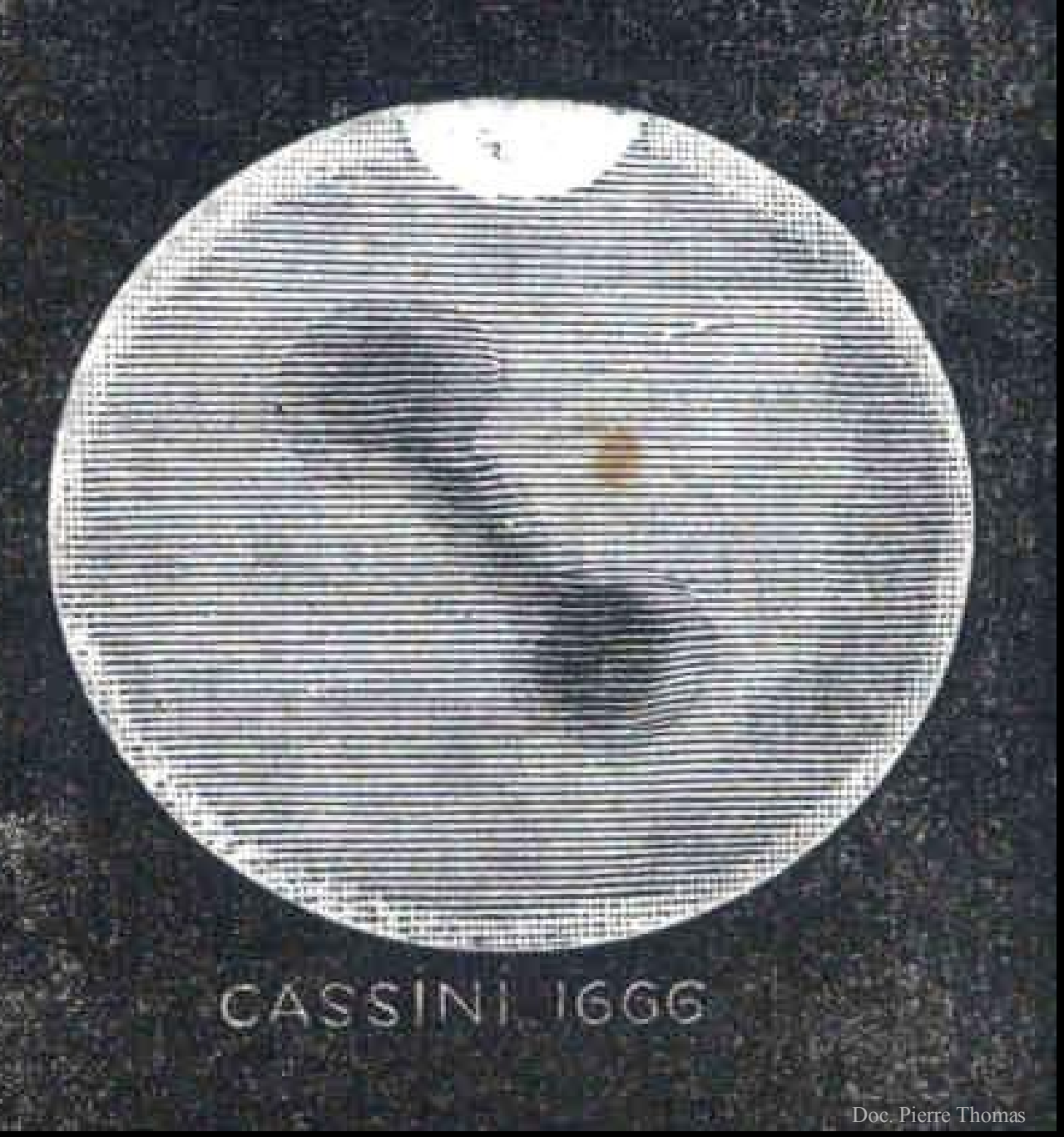

Doc. Pierre Thomas

1666 : Cassini découvre des calottes polaires sur Mars.

Rappel : la température moyenne est de – 50°C, la pression de 0,6% de celle de la Terre (ce qui règnerait sur Terre à 50 km d'altitude)

Pour lui, c'est « évidemment » de la neige ou de la glace d'eau.

La détermination spectrale de la glace d'H20 a lieu pour la 1ère fois en 1964

Ou trouve t’on de l’eau sur Mars ? Partout !

Sur la calotte polaire nord, donc

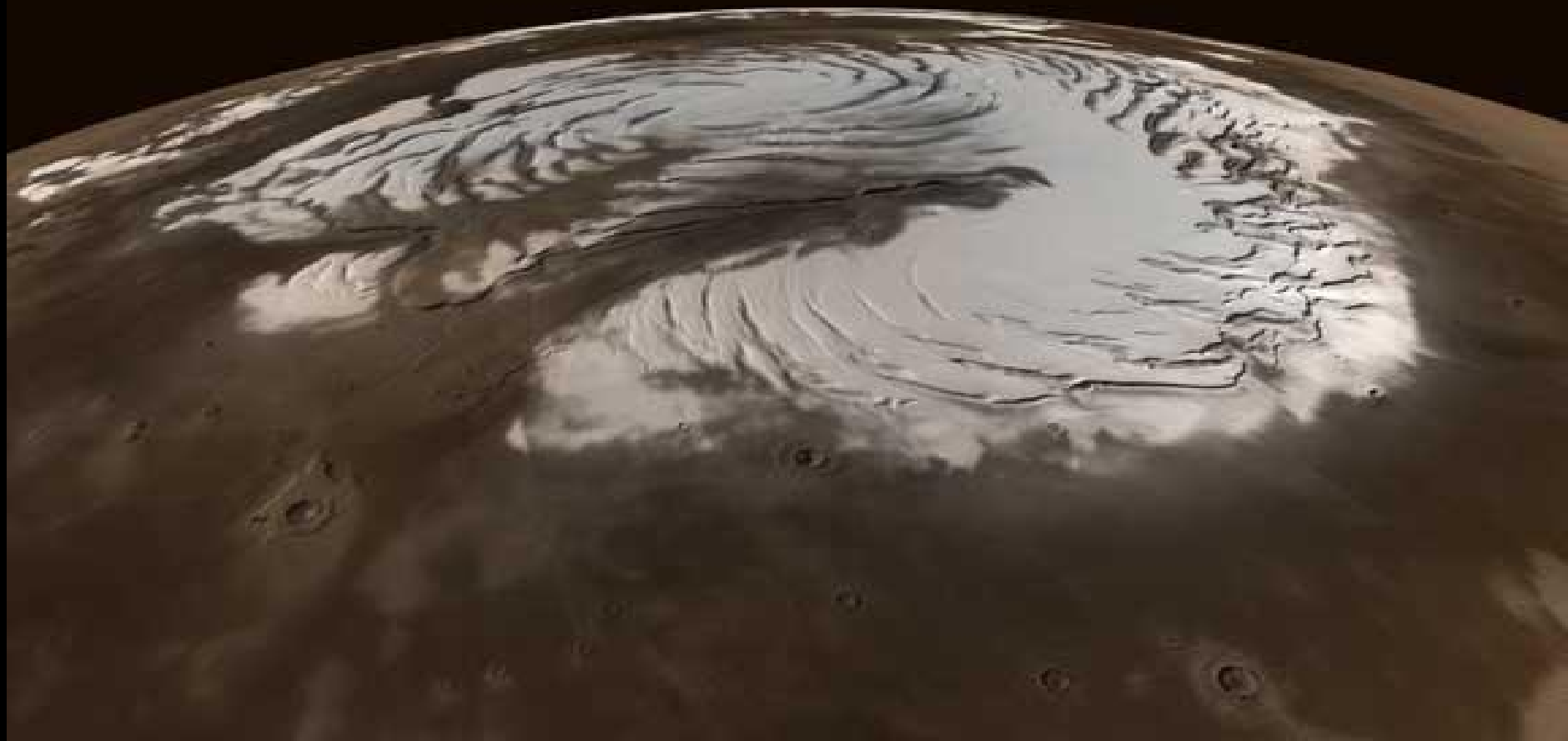

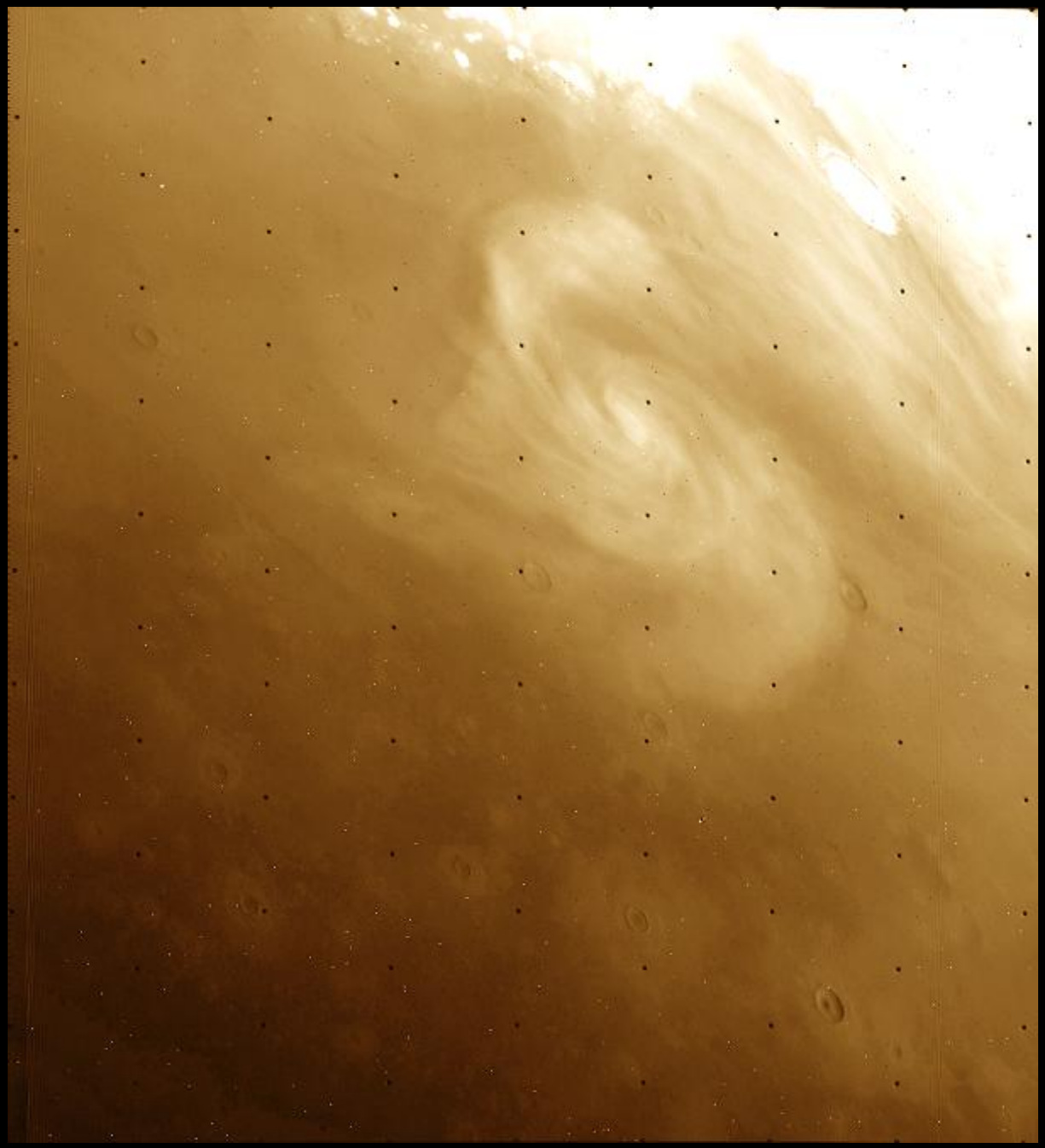

(cette calotte à la taille de celle du Groenland).

Dans l'atmosphère

La vapeur d'eau représente 0,021% de l'atmosphère, soit une couche de 12 µ d'eau précipitable

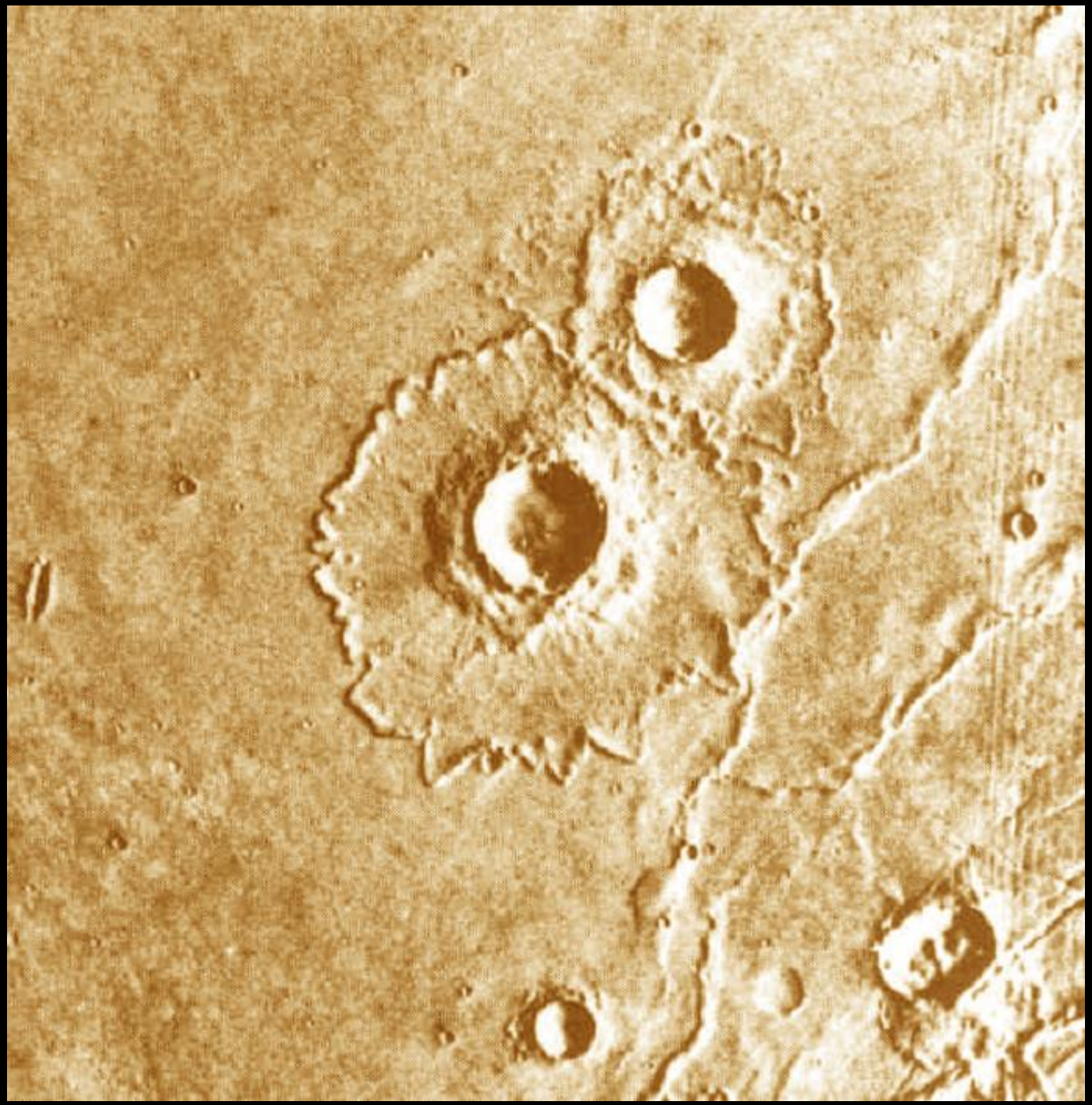

Il y en a dans le sous-sol profond. Les cratères y font « sploch »

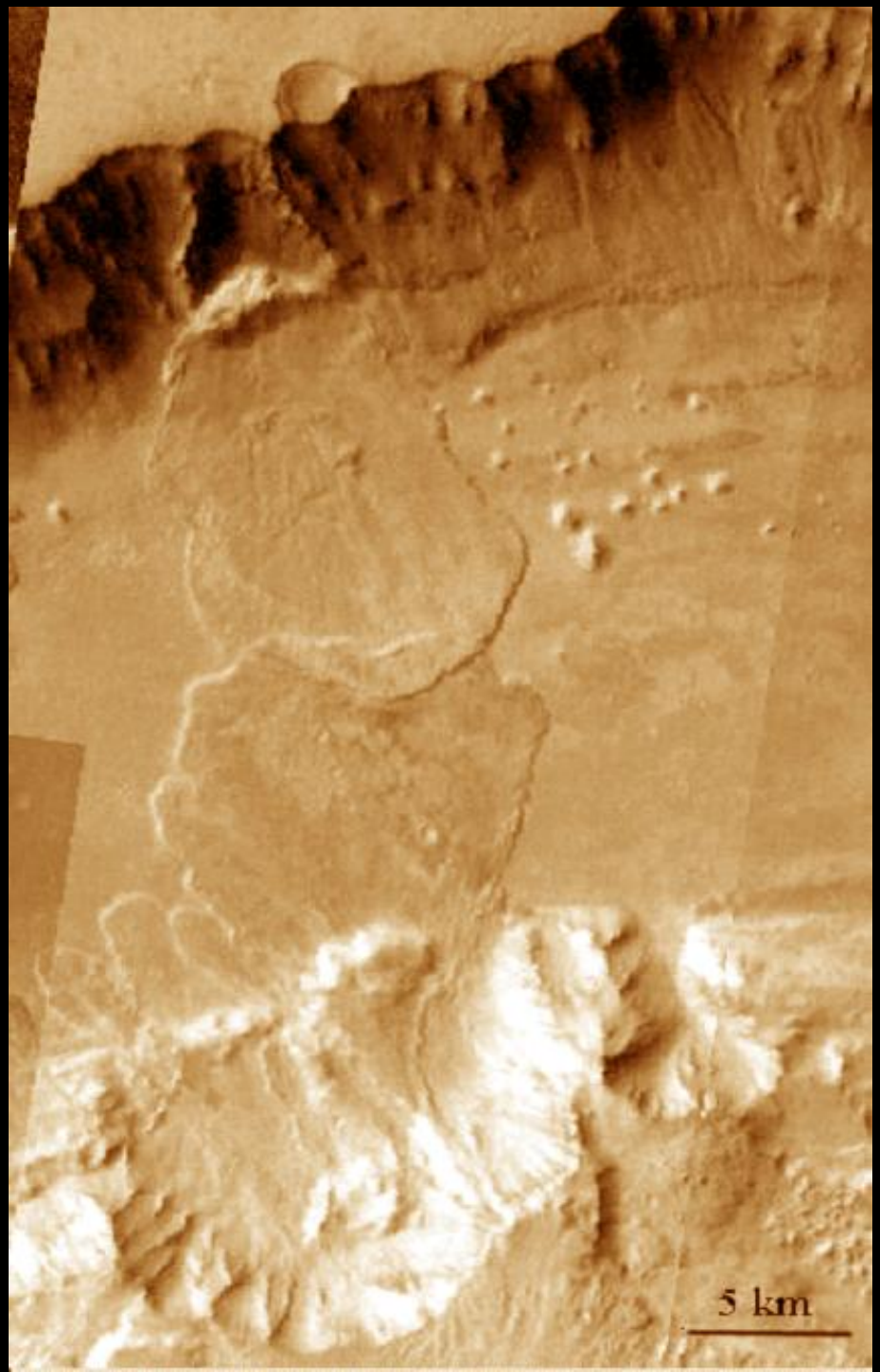

Elle a permis des glissements de terrains qui ressemblent à des coulées de boue

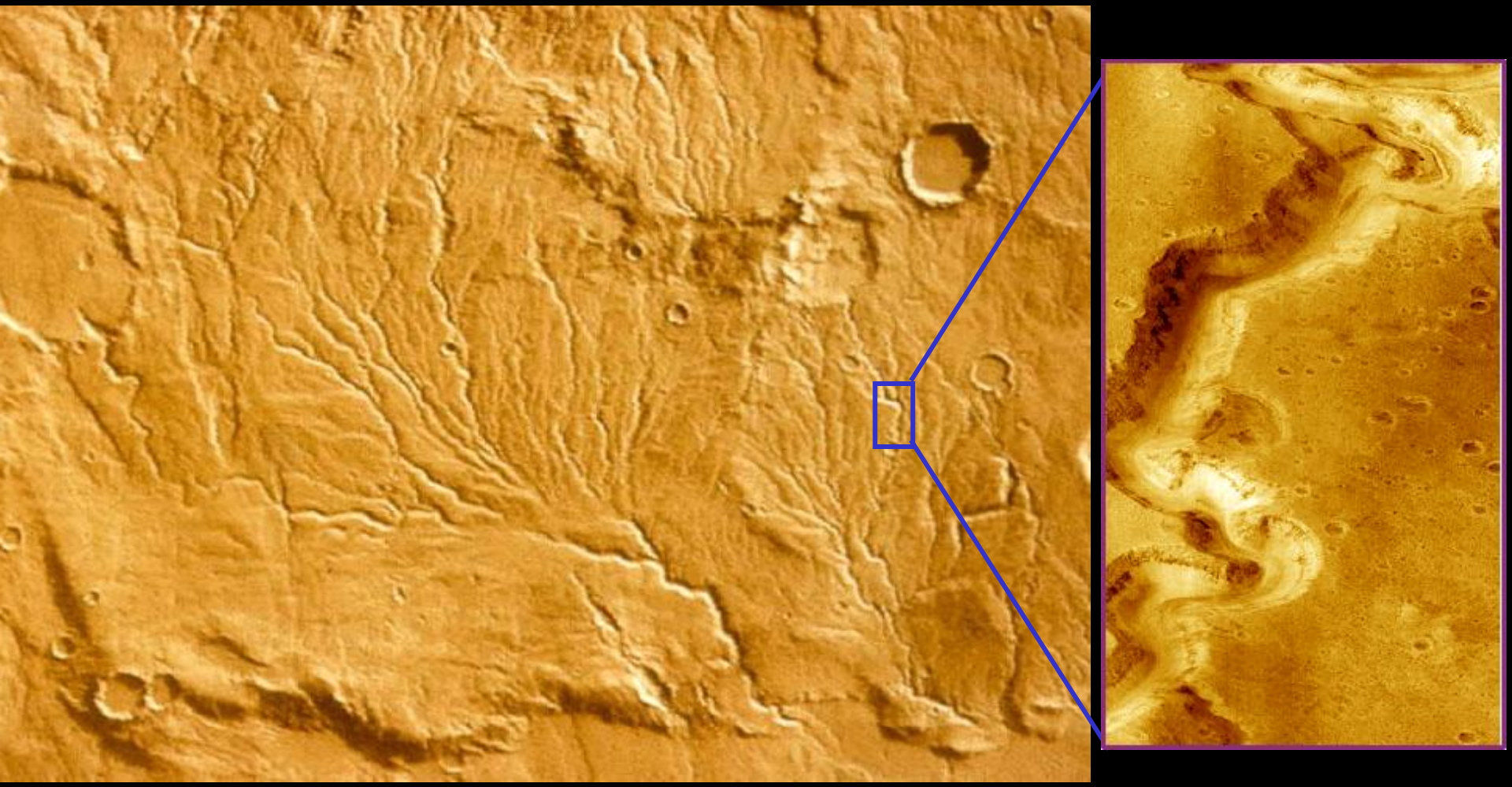

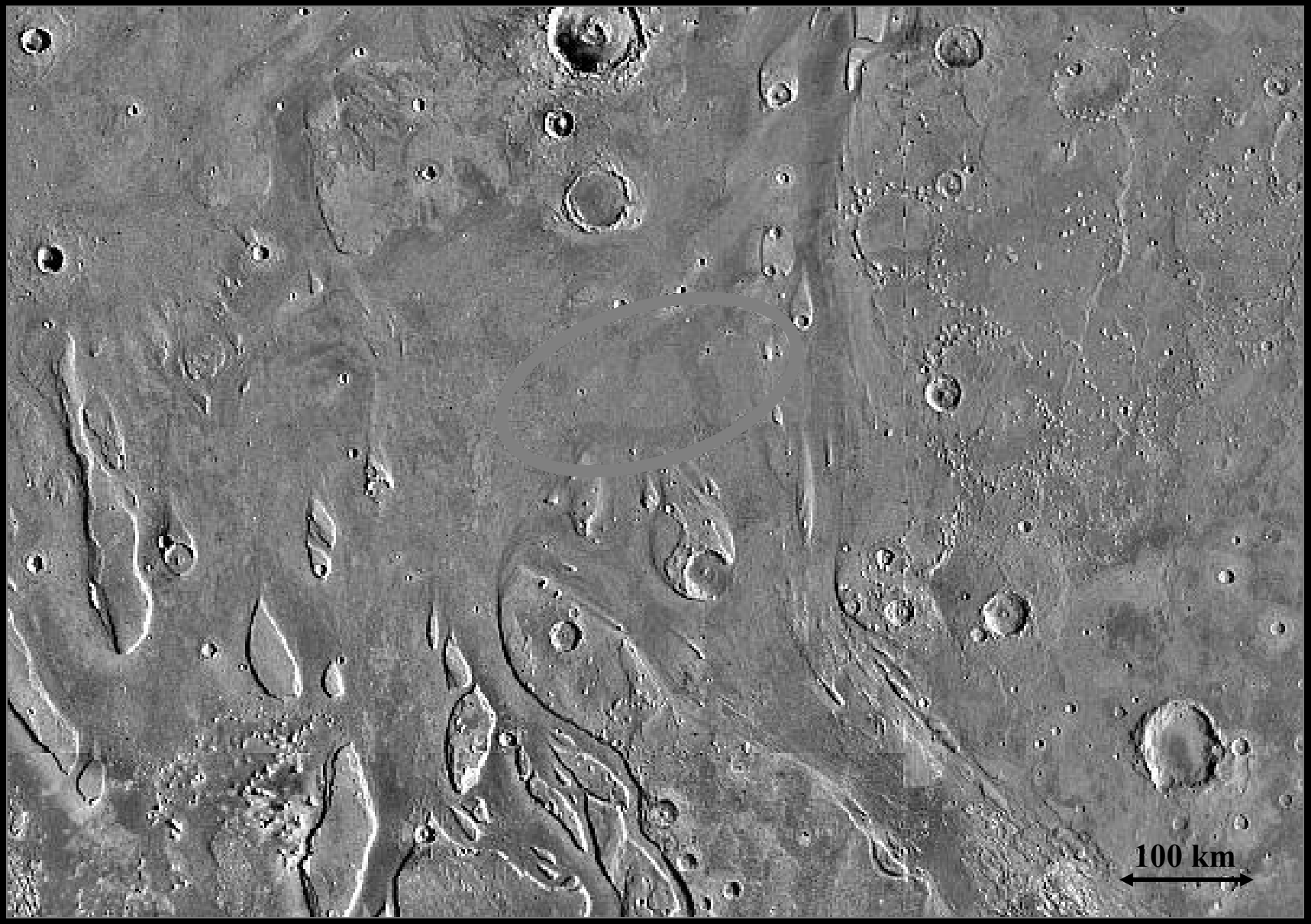

Elle a coulé à la surface dans un passé lointain (-3,8 milliards d'années, avec affluents, méandres…)

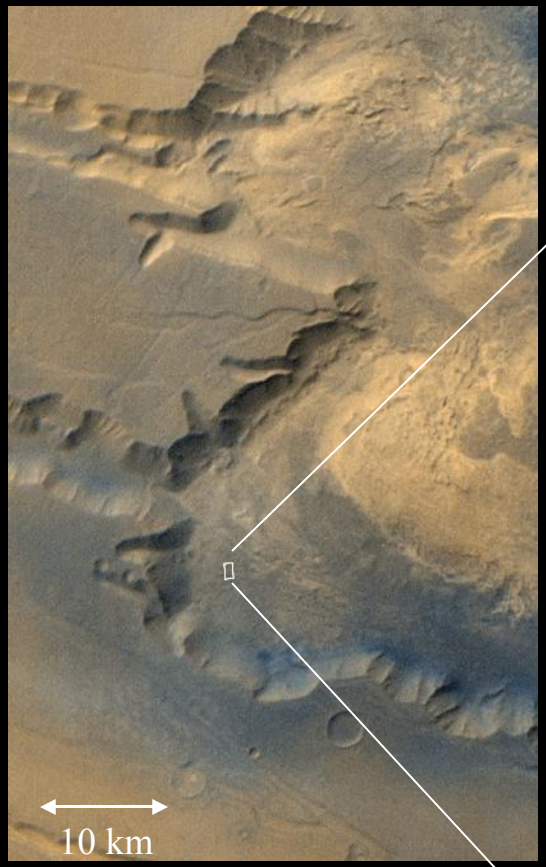

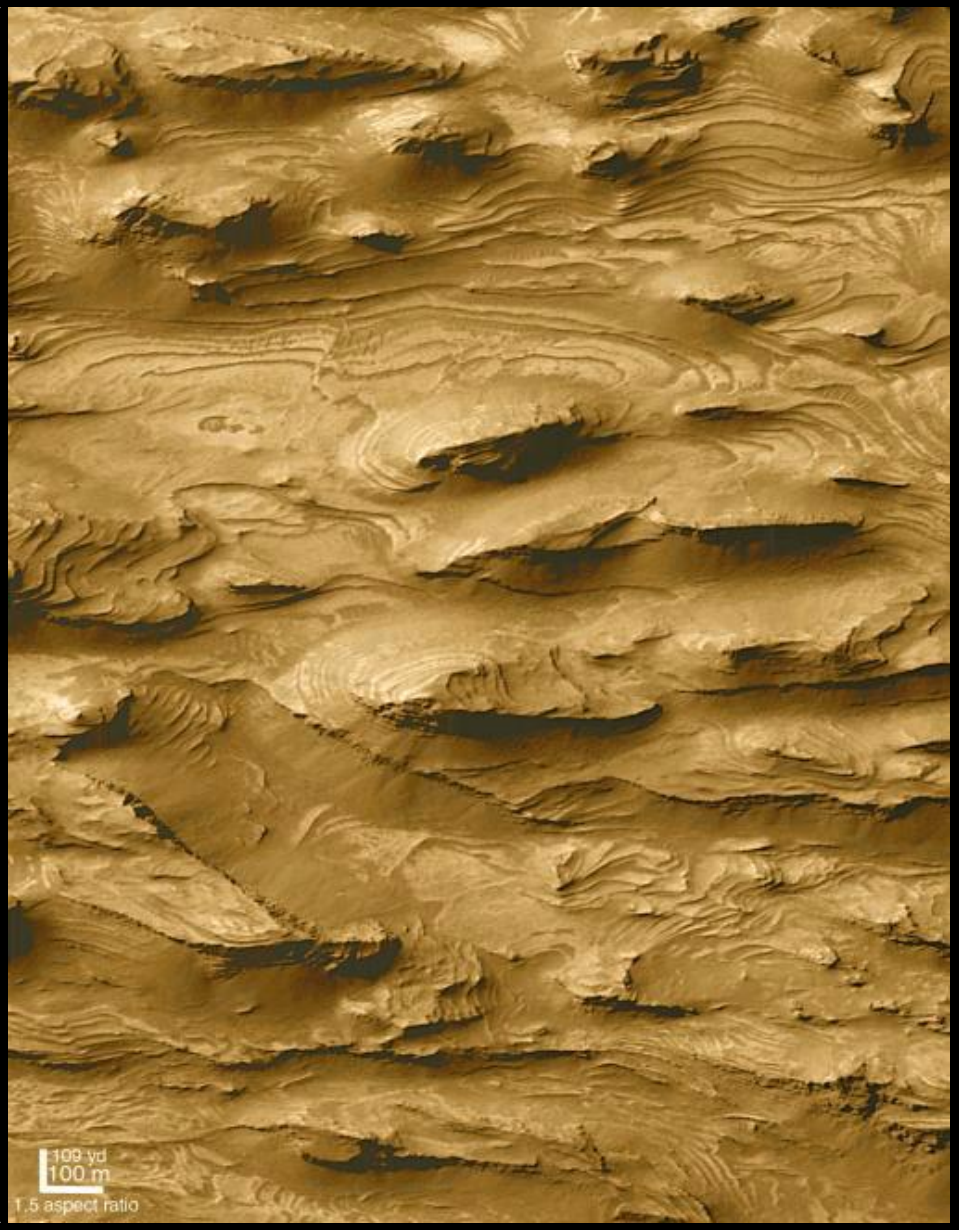

Dans un passé moins lointain (3,5 Ga), des débâcles ont fait des réseaux de vallées très larges, avec estuaires, îles …

Elle a déposé des couches et des strates sédimentaires

Sur Mars, la pression actuelle de de 6 hPa.

A cette pression, l'eau ne peut pas être liquid

Elle est en glace et/ou en vapeur. Et c

en moyenne –50°, elle est sur

très faible proportio

Que se pass

de l'eau « tiède », issue d

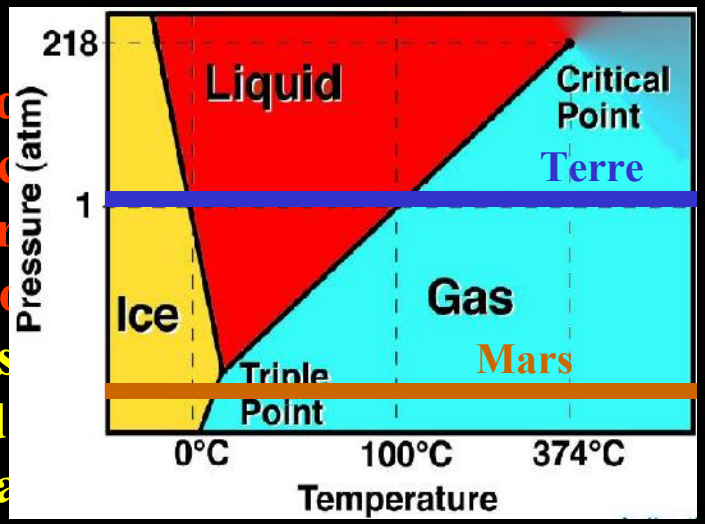

L'eau boue et gèle à la

Les traces d'H2O liquide

doivent dater d'une époque où P et T étaient plus élevées.

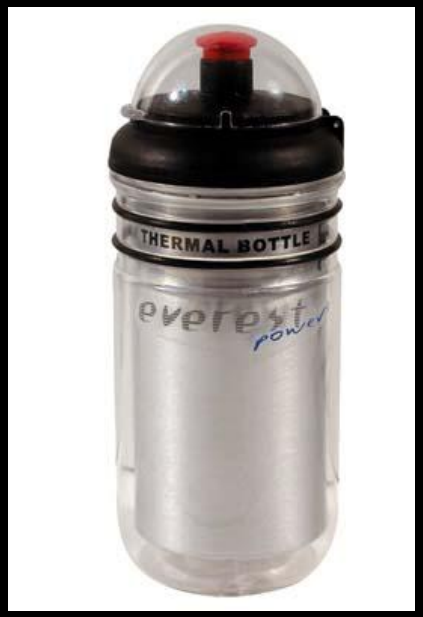

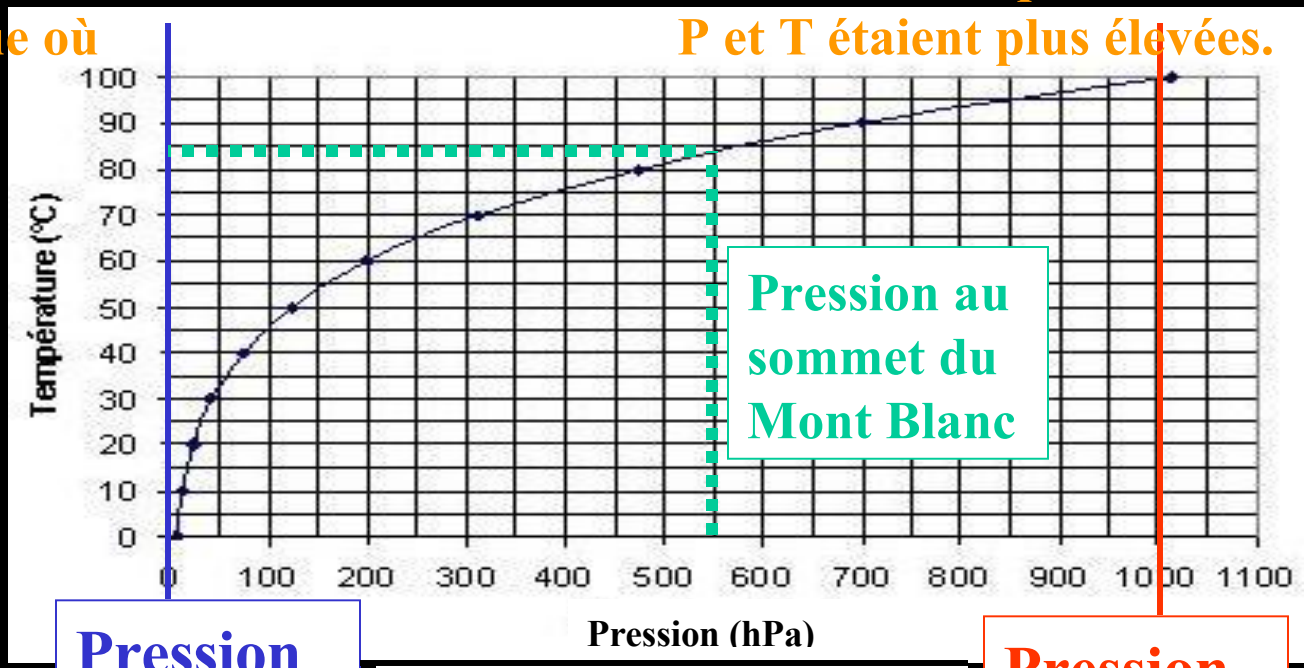

Pression sur Mars

Pression sur Terre

Température d'ébullition de l'eau en fonction de la pression

Voici 2 des grandes questions que l'on se pose en ce début de 21ème siècle :

(2) Depuis quand n'y a t'il plus d'eau liquide en surface ?

(3) Cette eau liquide, n'était-elle que transitoire, ou était-ce de l'eau pérenne, avec pluie, rivières tranquilles, mer … ?

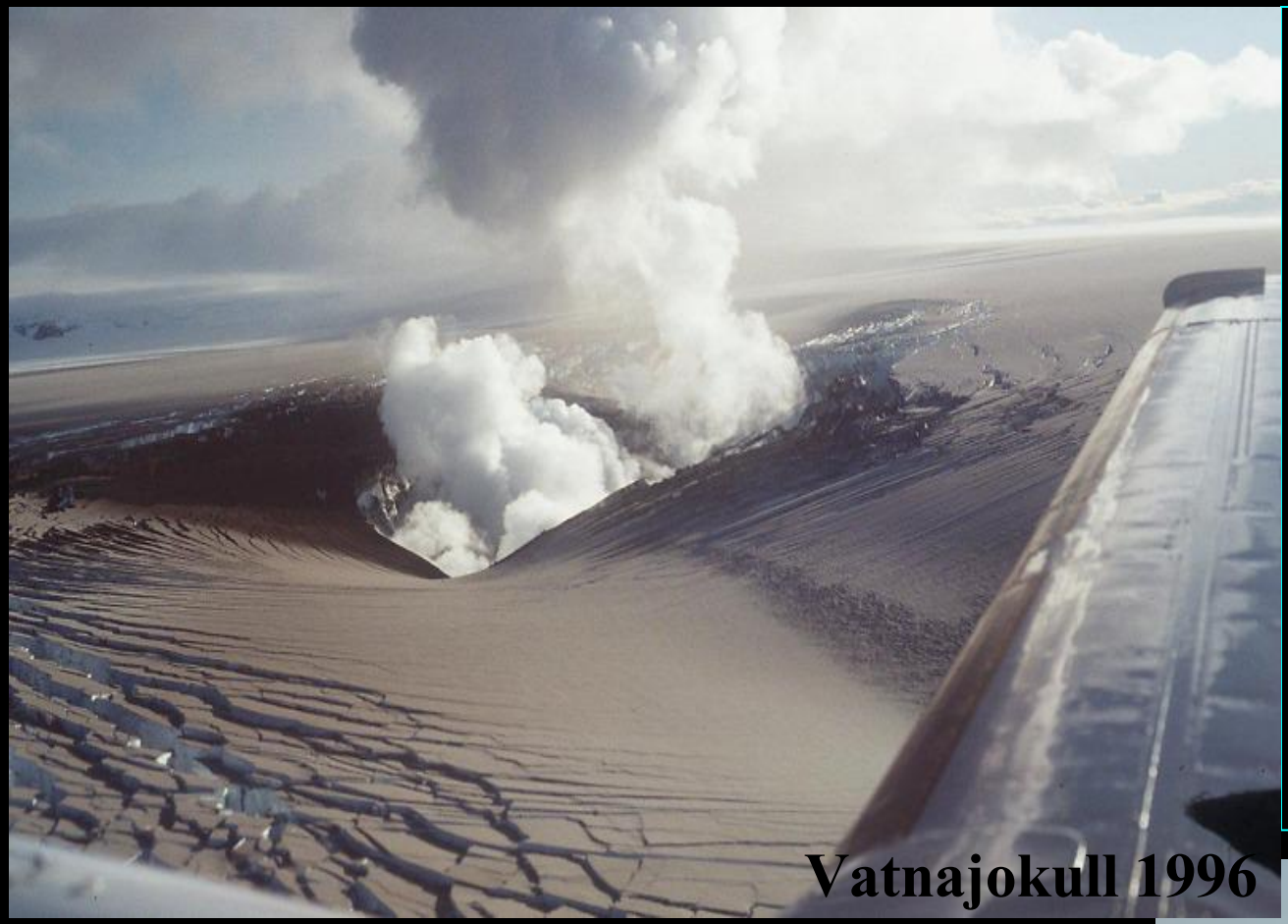

C'est pour commencer à répondre à ces questions que 7 sondes (dont 1 européenne) ont été envoyées depuis 10 ans

Exemple d'eau liquide transitoire : une éruption volcanique dans un sol gelé ou sous un glacier.

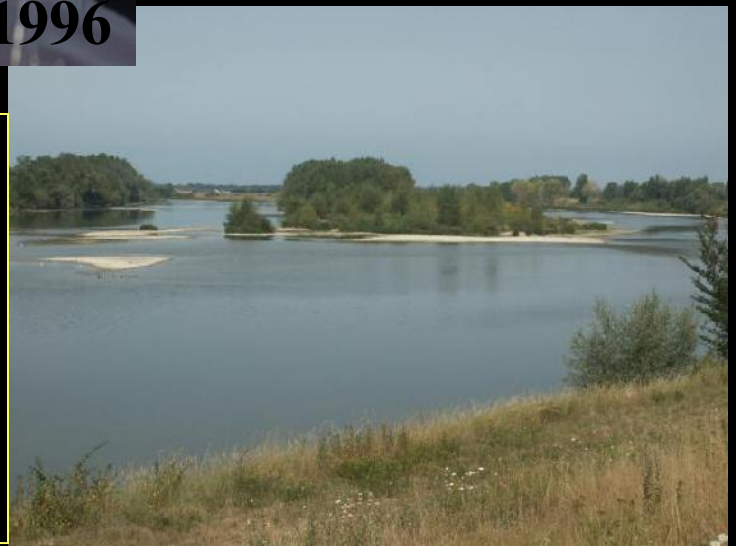

Exemple d'eau liquide pérenne, tranquille … : la Loire alimentée par des sources, les pluies …

Les résultats des sondes en orbite : on voit bien mieux qu'avant (les sondes Viking, 1976) des paysages prouvant qu'il y a de l'eau, liquide ou solide.

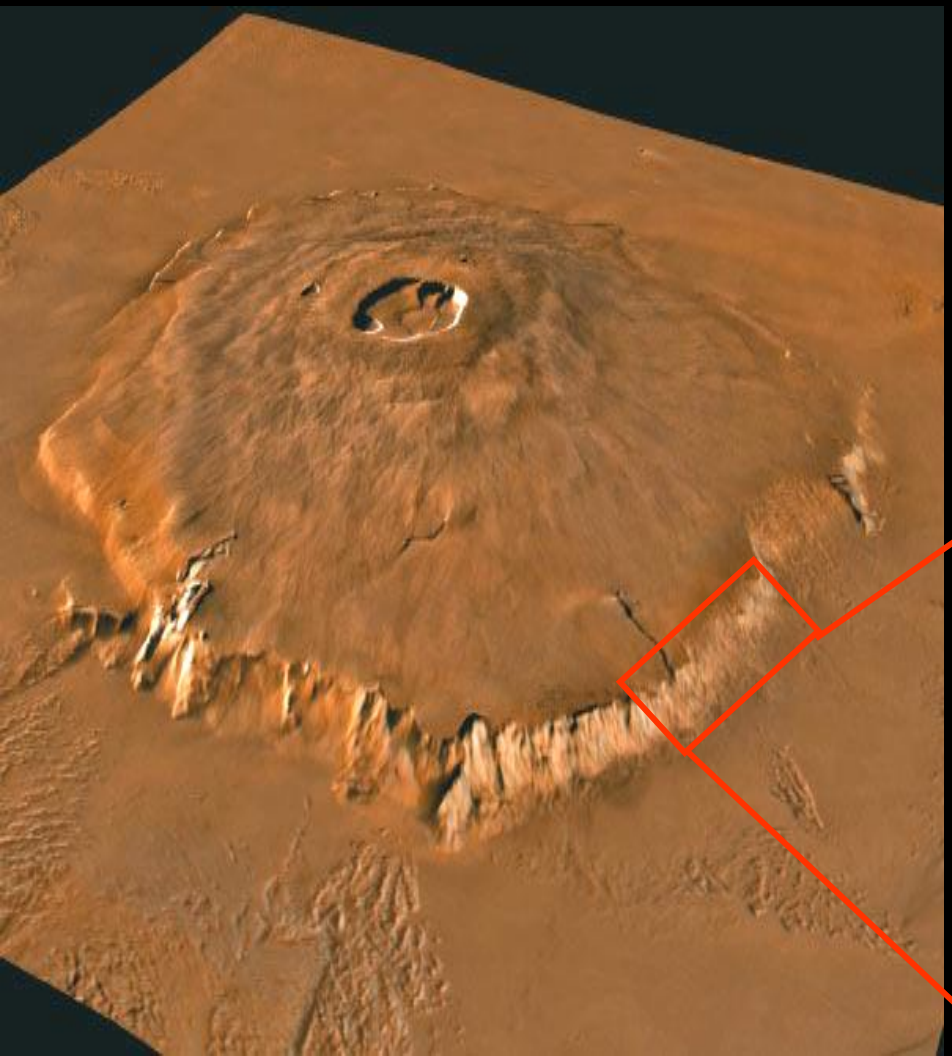

Premier exemple : sur les flancs d'Olympus Mons, le plus grand volcan martien (d = 600 km, h = 26 km), situé à l'équateur

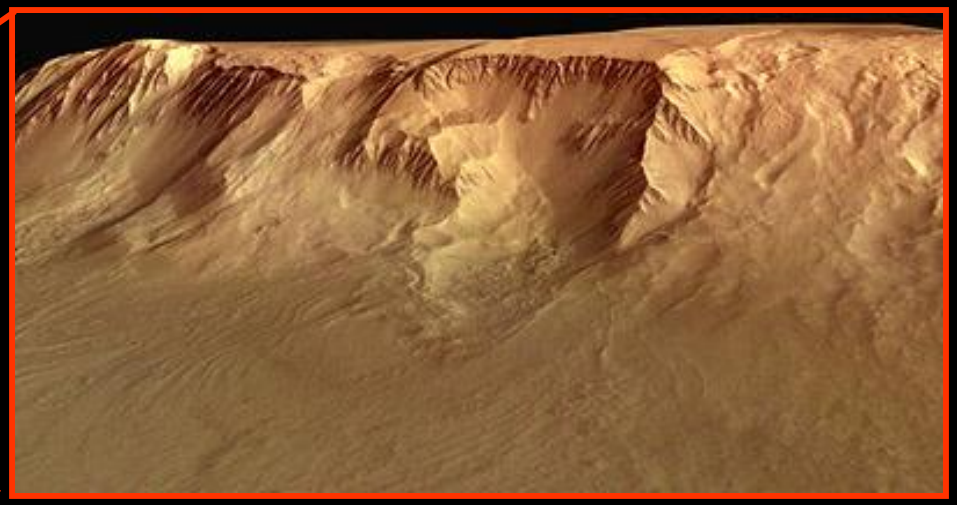

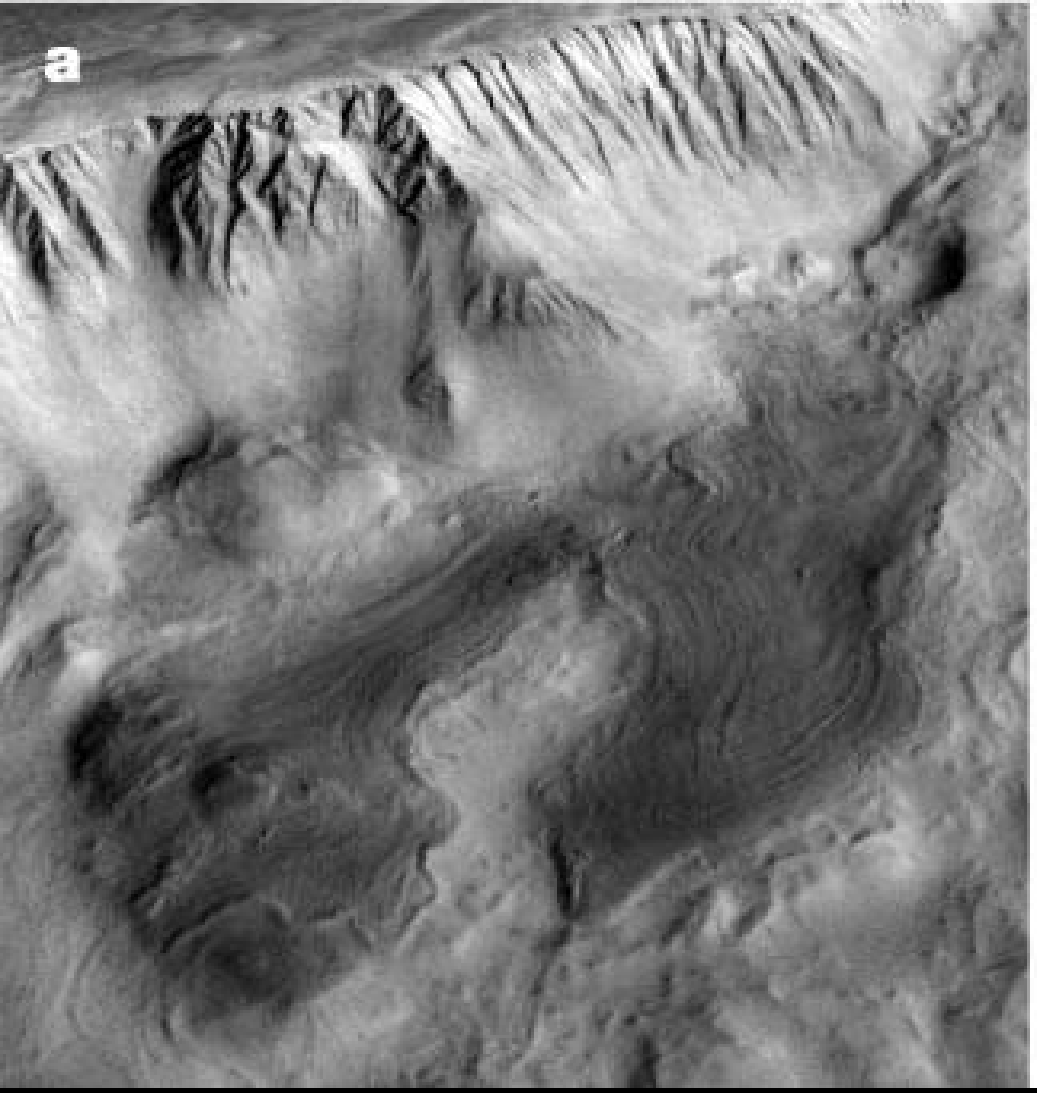

Flancs d'Olympus Mons

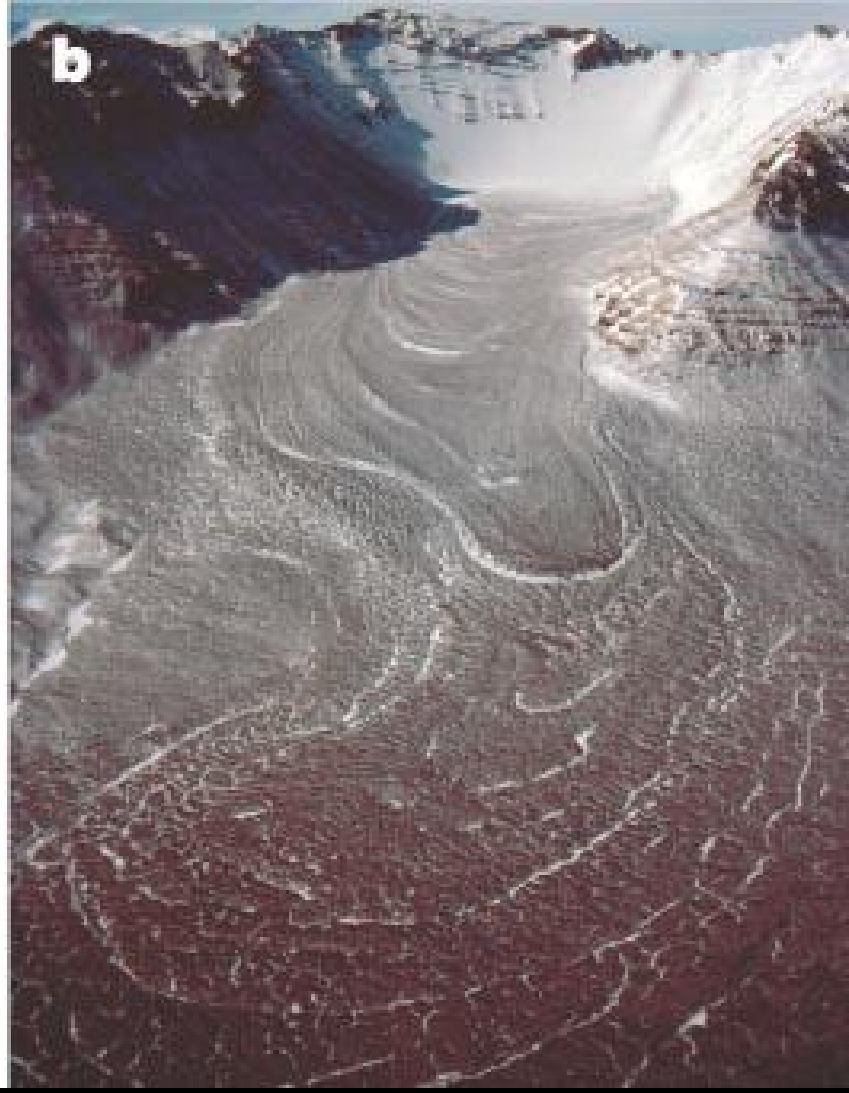

Flancs d'une montagne antarctique

Il y a eu des glaciers sur les flancs d'Olympus Mons, il y a moins de 10 Ma.

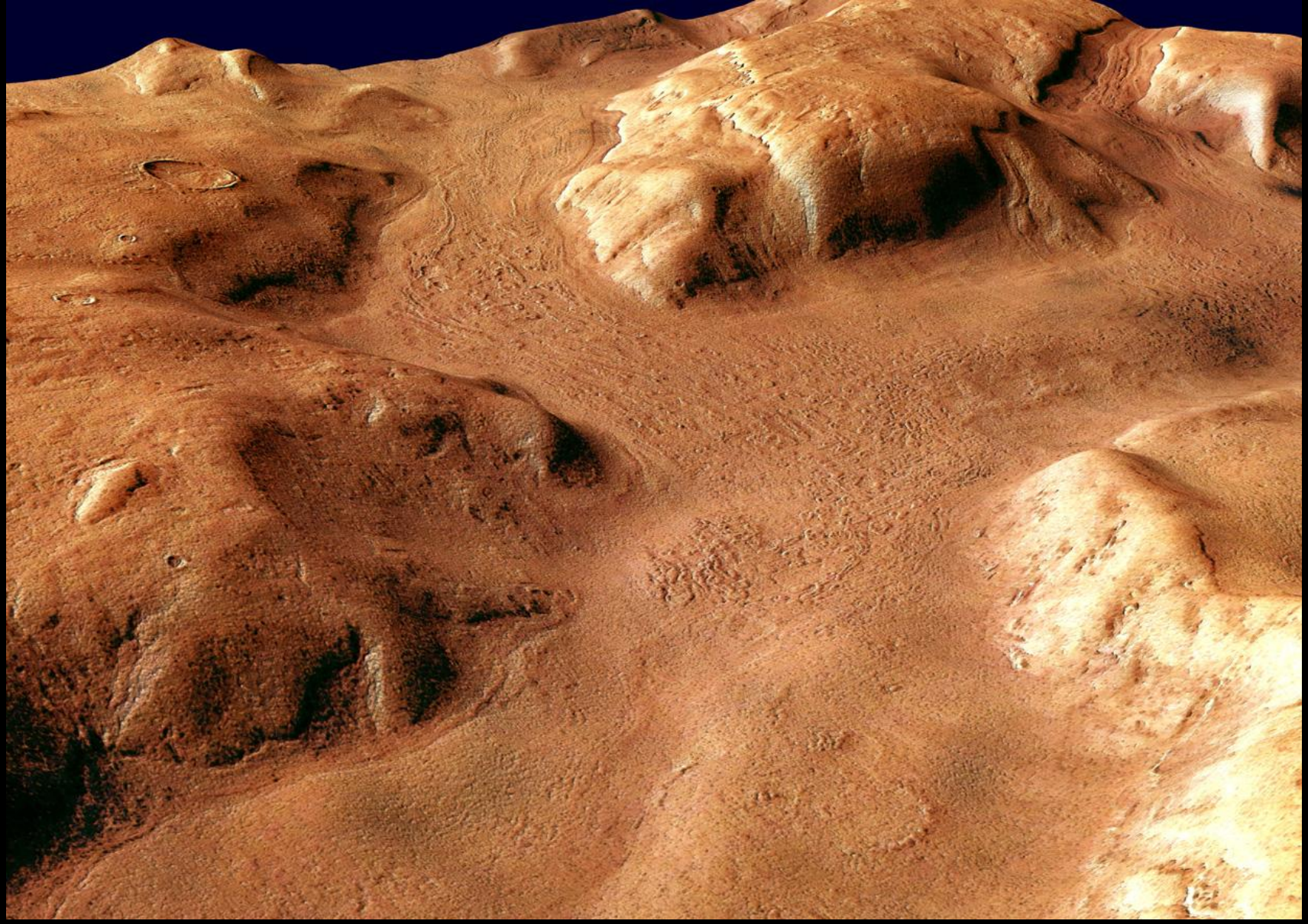

Autre glacier de la région de Reuil Vallis, autres montagnes équatoriales.

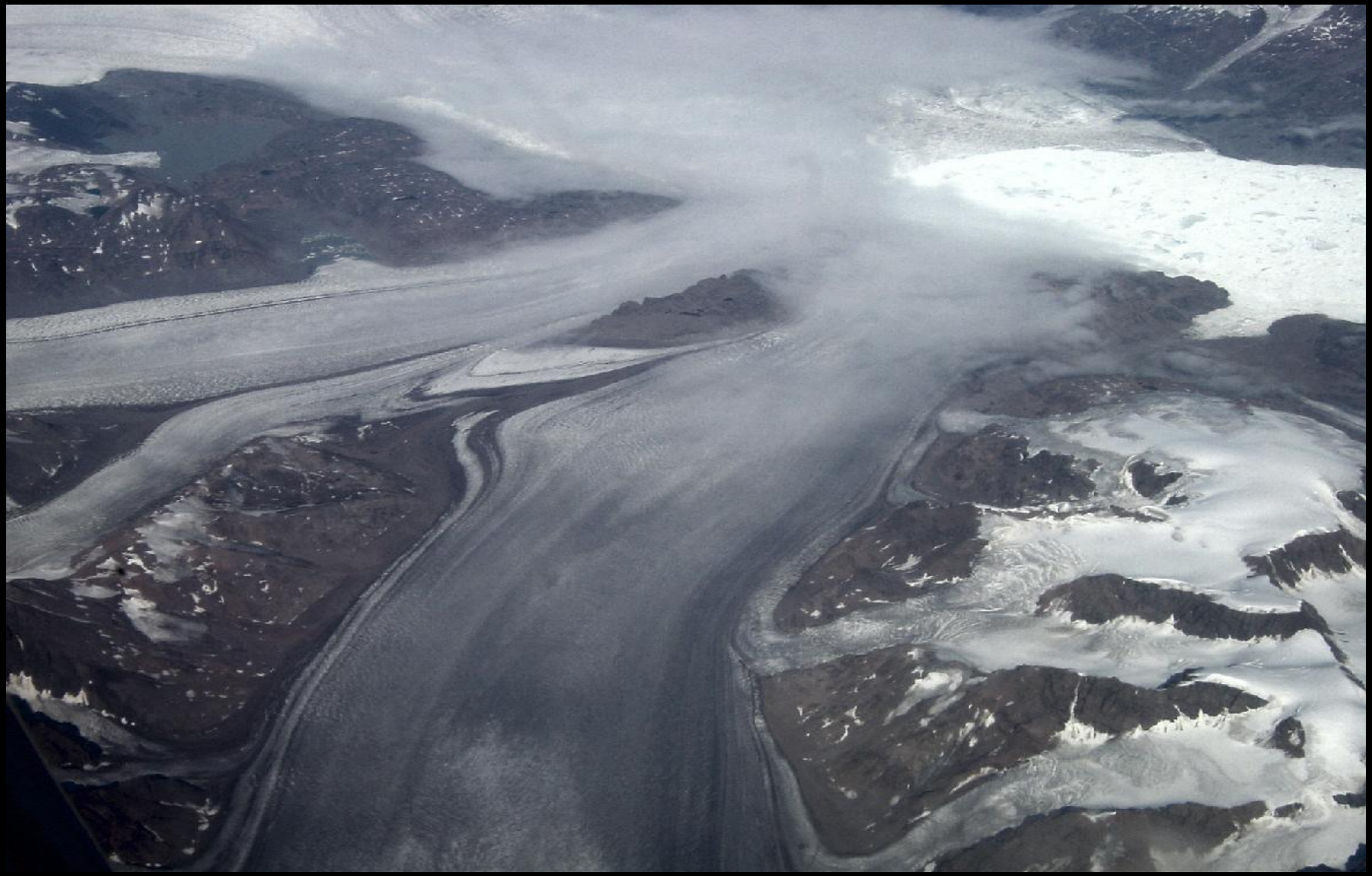

Une possible analogie terrestre. Mais pourquoi des glaciers récents sur les montagnes équatoriales ?
Une histoire de bascule chaotique de l'axe de rotation.

Pourquoi d'anciens glaciers dans les zones équatoriales ?

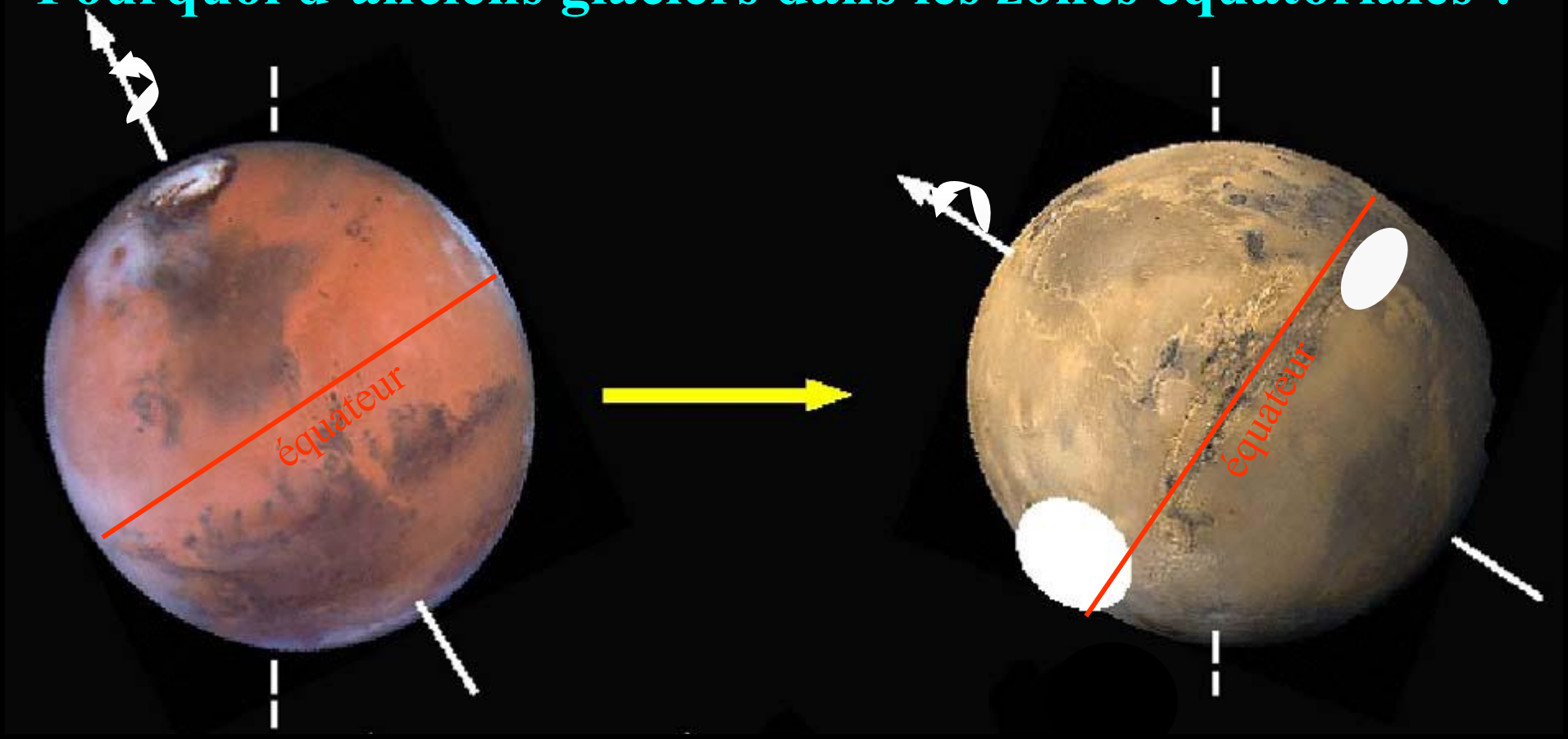

La variation d'inclinaison de l'axe des pôles peut expliquer la variation de taille et de position des calottes glaciaires. Les derniers glaciers équatoriaux auraient moins de 10 millions

Allons dans la région de Cerberus Fossae (CF) et d'Athabasca Valles (AV)

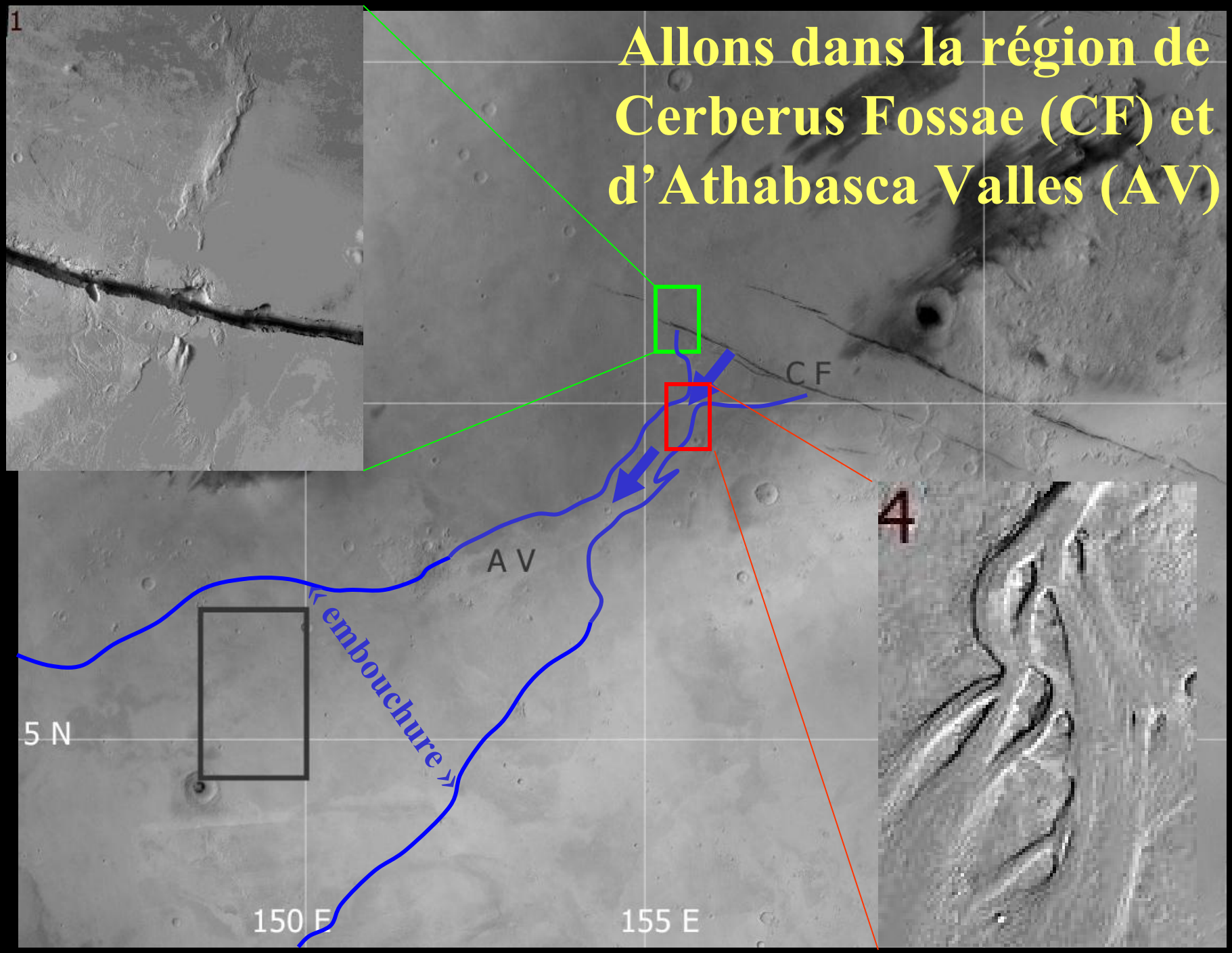

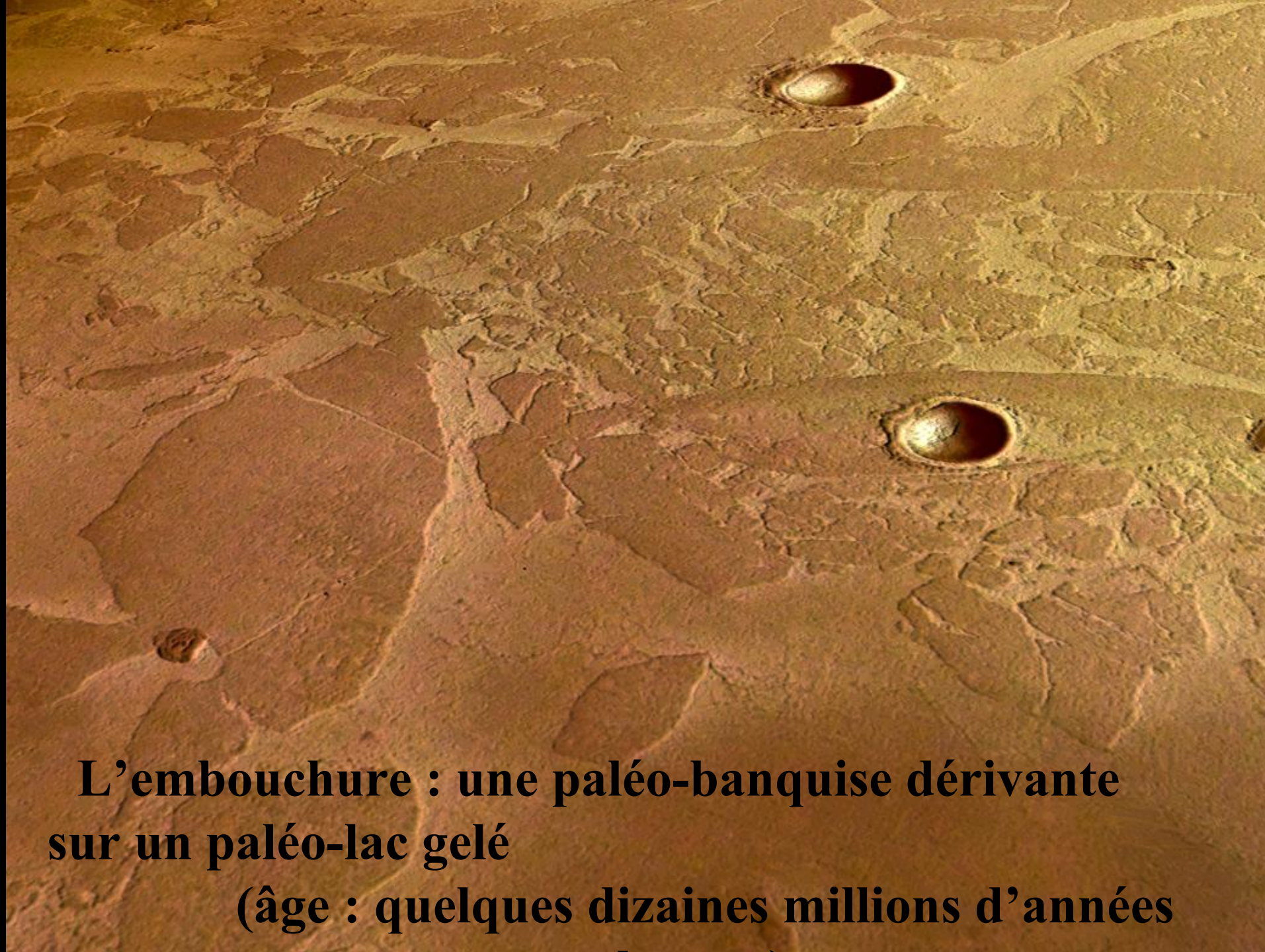

L'embouchure : une paléo-banquise dérivante sur un paléo-lac gelé

(âge : quelques dizaines millions d'années

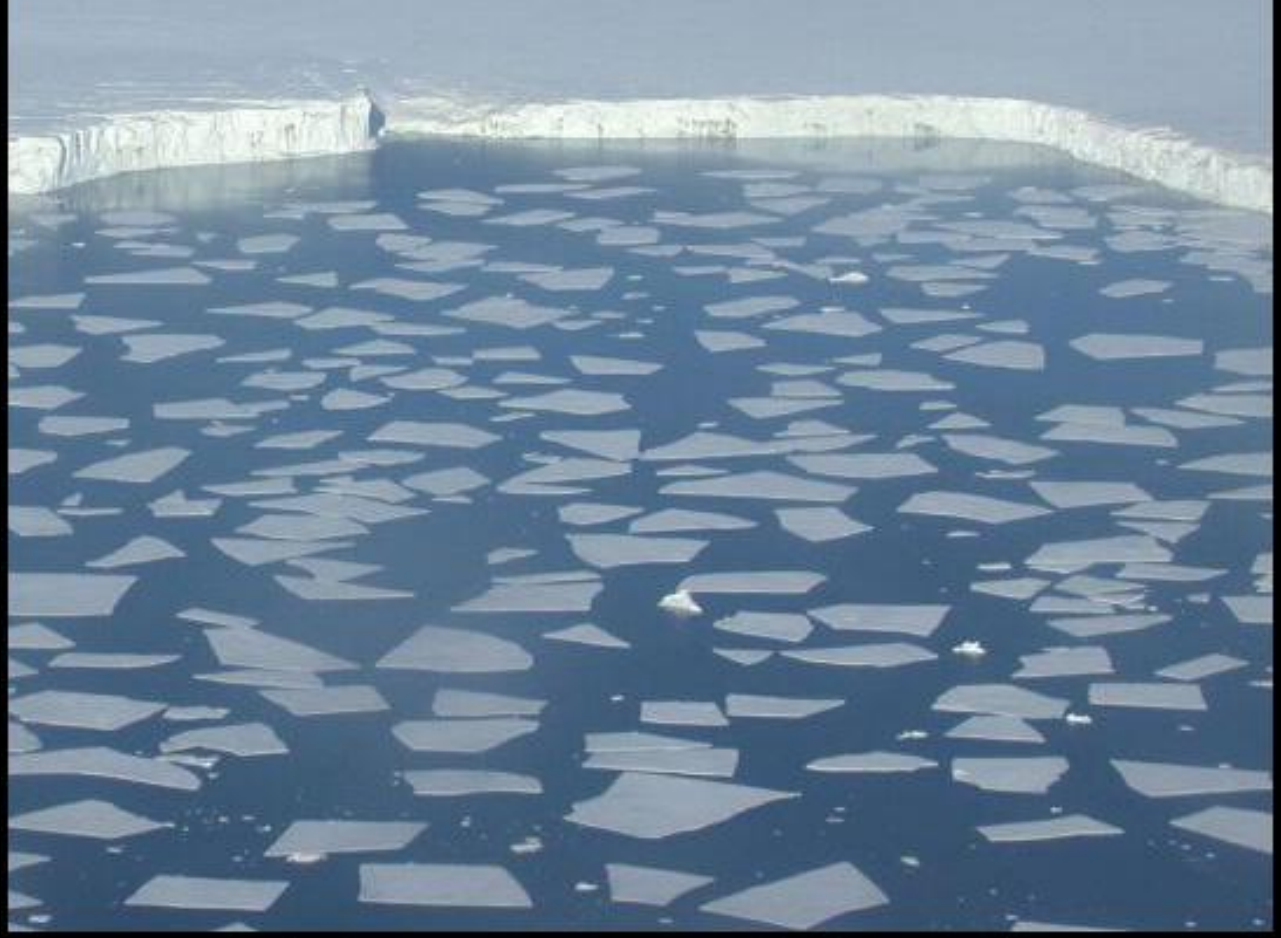

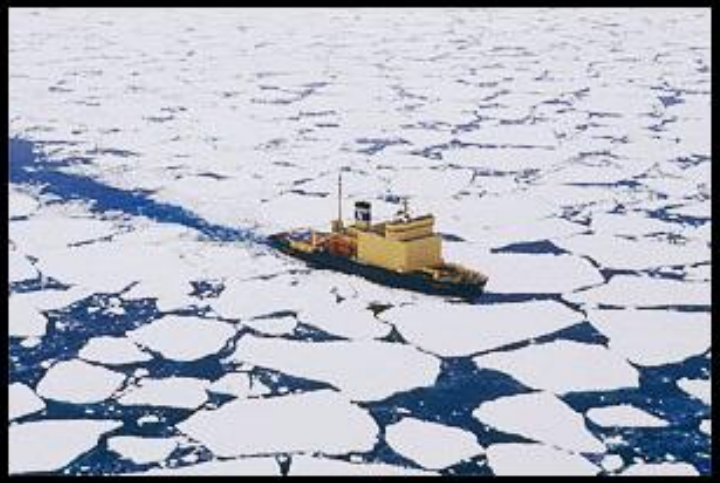

Deux possibles équivalents terrestres

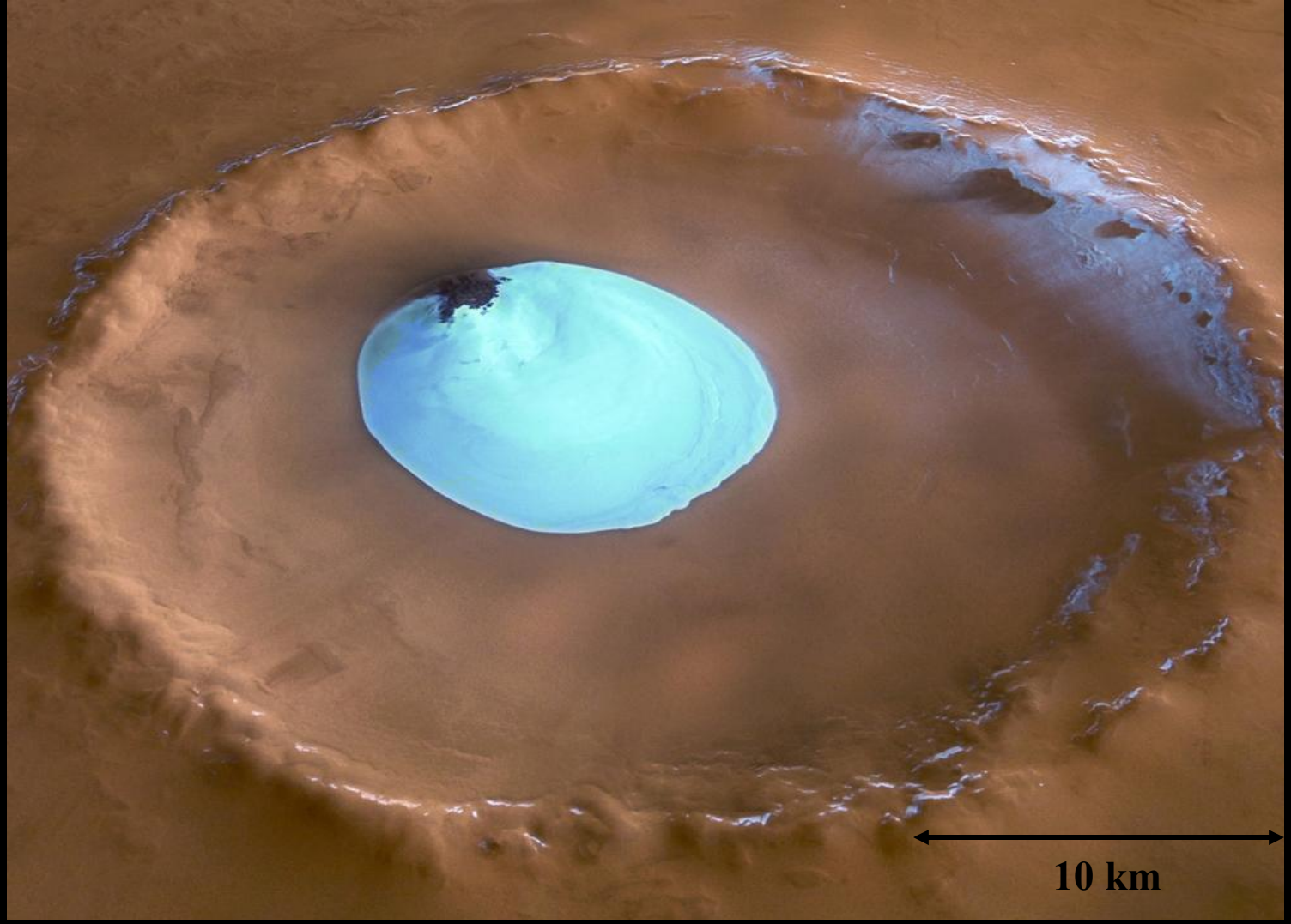

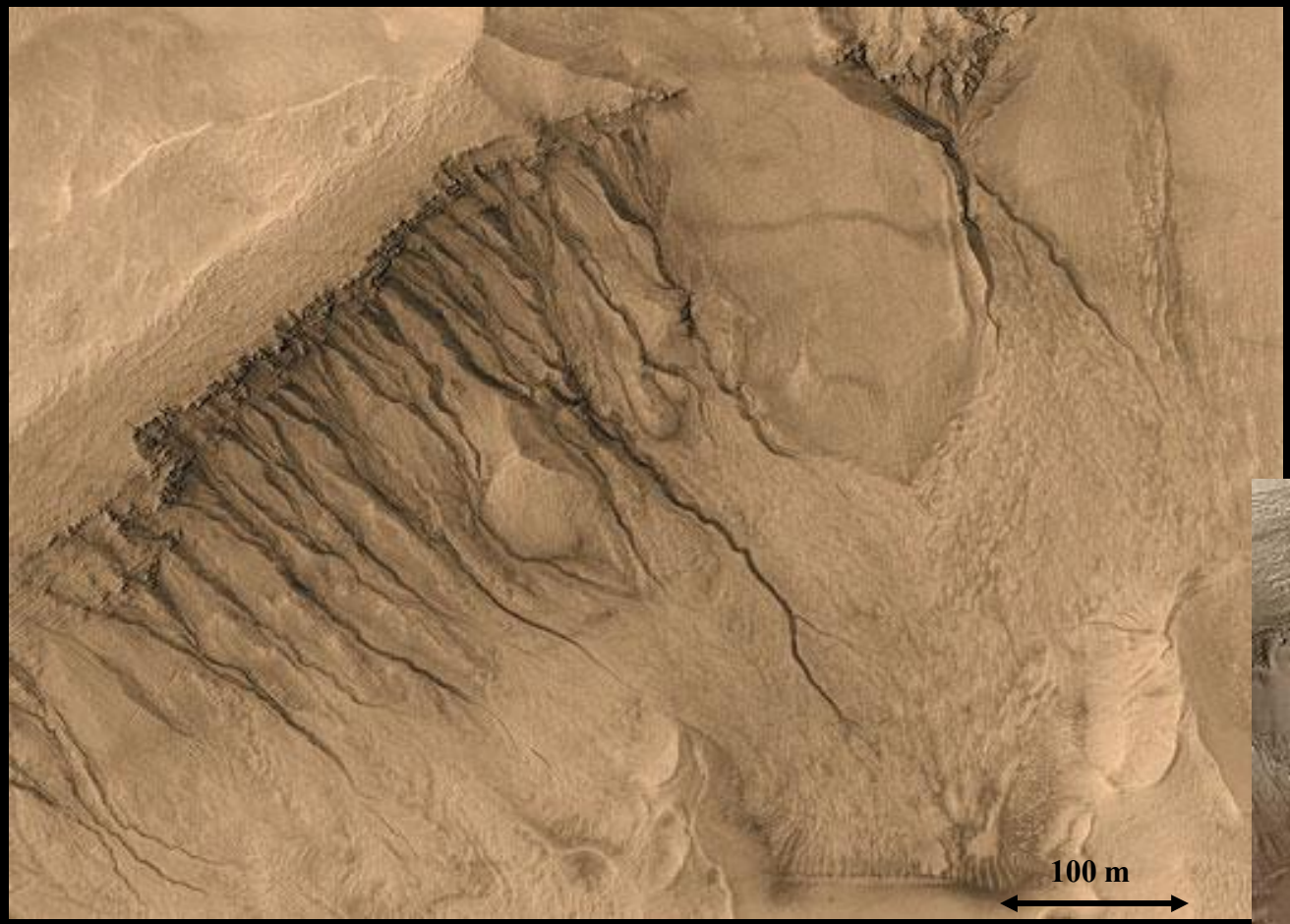

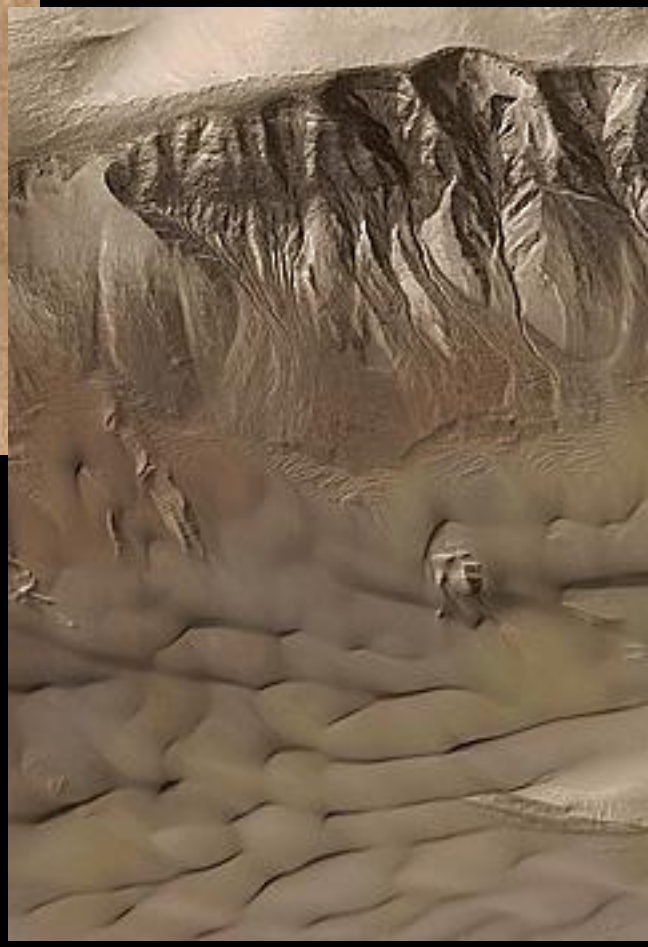

Et voici, au fond d'un cratère dont les flancs nord sont recouverts de givre ou de neige, un lac gelé, pas du tout « paléo »

Et voici ce qu'on appelle des « gullies » (ravine, voire rigole), petites ravines de quelques centaines de mètres qui dévalent des pentes « exposées au soleil » d'anciens cratères ou de vallées.
Les gullies ont été découvertes en 1997

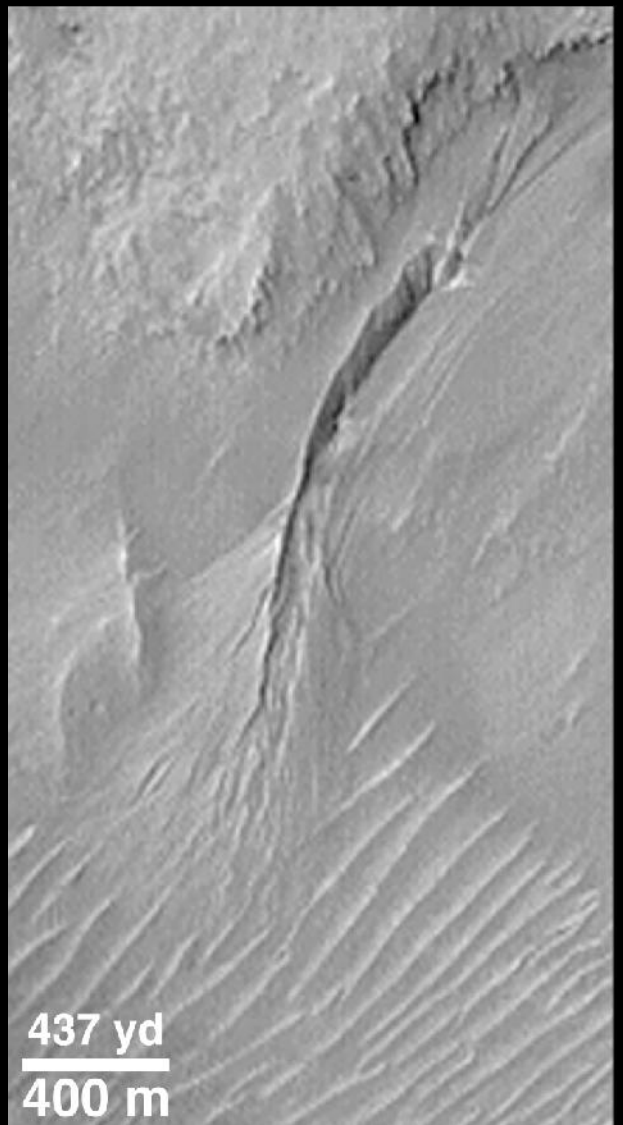

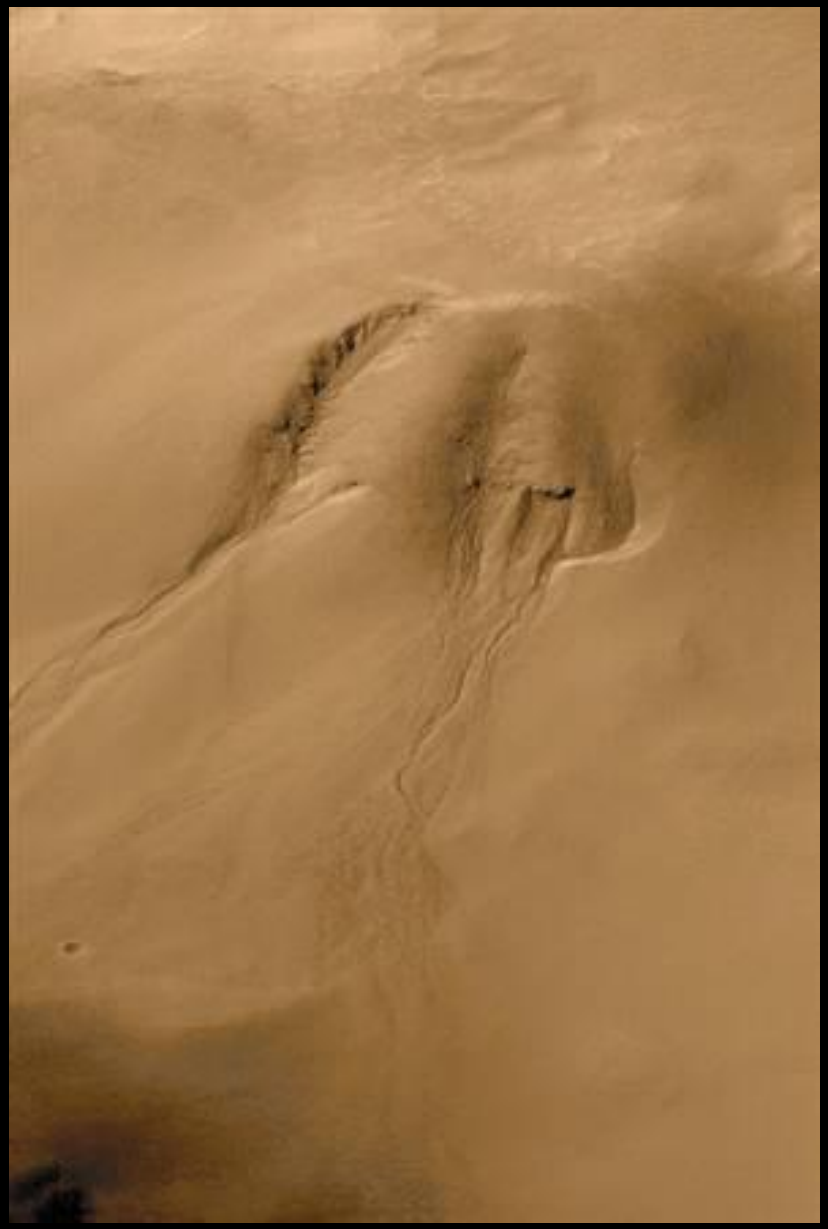

Ces gullies sont très jeunes ; aucun cratères ne les recoupe. A gauche, une ravine recoupe même un champ de dunes

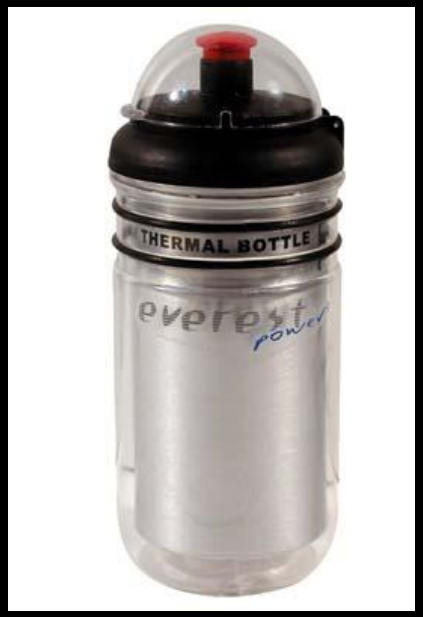

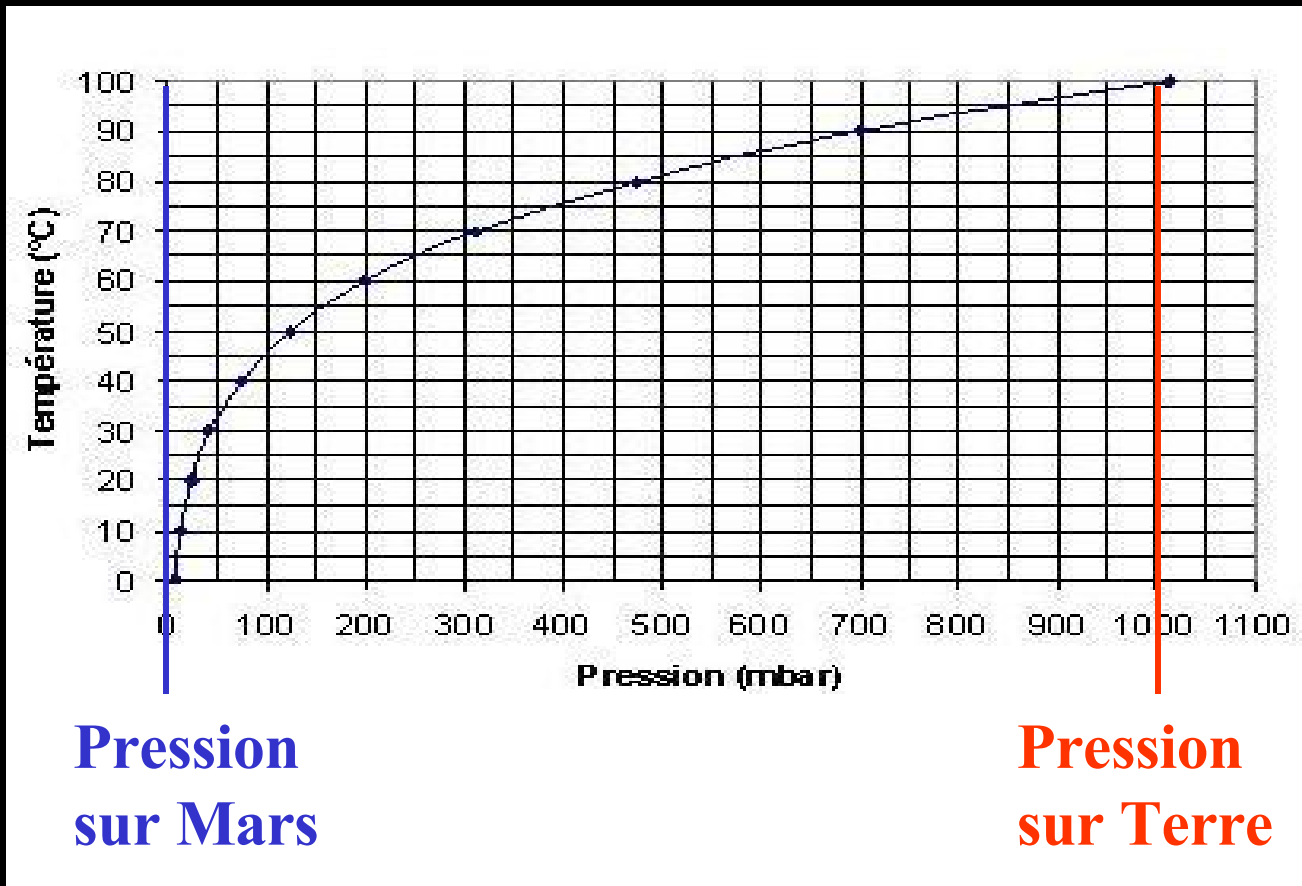

Sur Mars, la pression de de 6 mbar (hPa). A cette pression, l'eau ne peut pas être liquide. Elle est en glace et/ou en vapeur. Et comme il fait en moyenne –50°, elle est surtout en glace, avec une très faible proportion de vapeur. Que se passe t'il si on renverse sur mars de l'eau « tiède » issue d'une thermos présurisée ? L'eau boue et gèle à la fois !

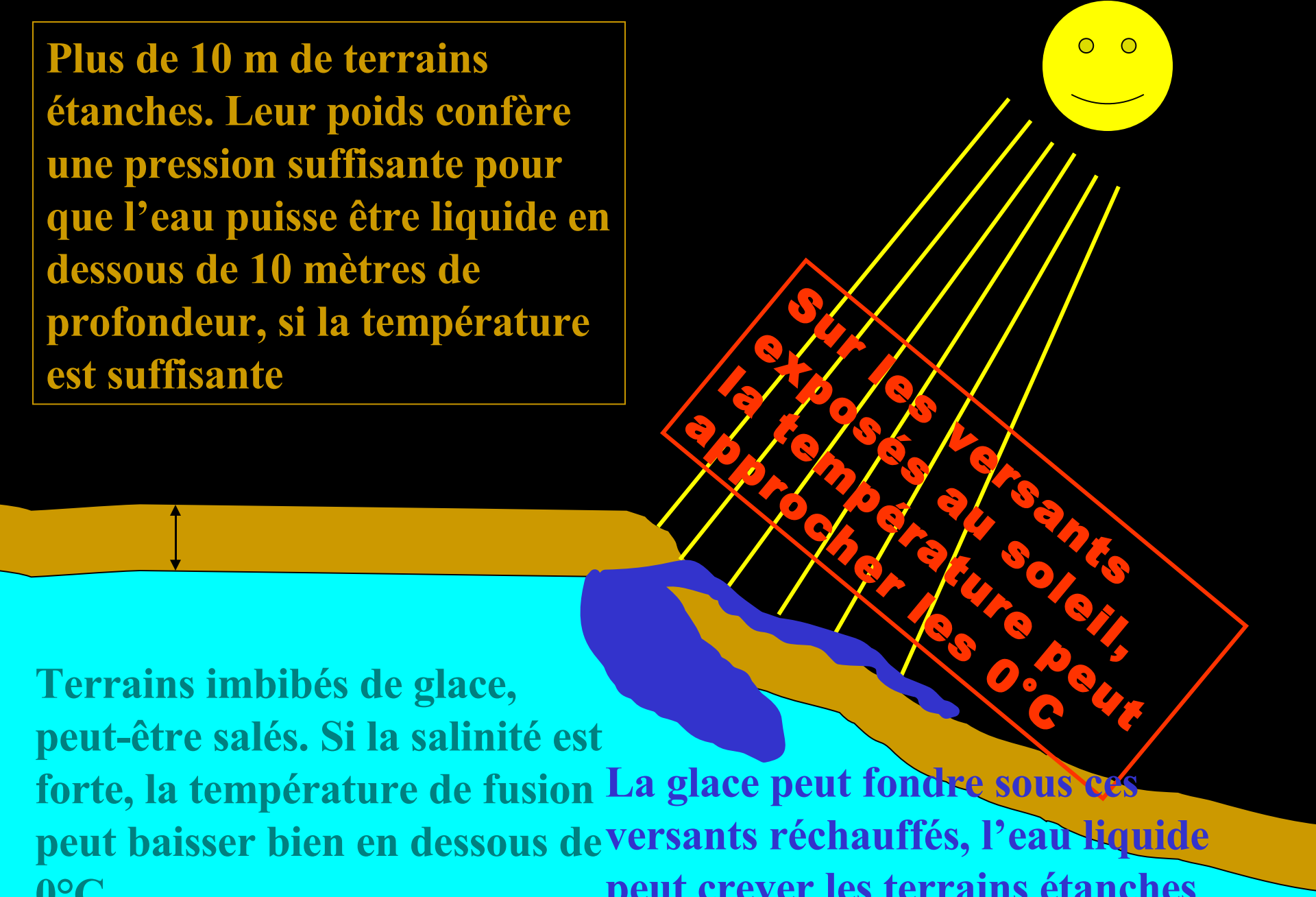

Plus de 10 m de terrains étanches. Leur poids confère une pression suffisante pour que l'eau puisse être liquide en dessous de 10 mètres de profondeur, si la température est suffisante

Terrains imbibés de glace, peut-être salés. Si la salinité est forte, la température de fusion peut baisser bien en dessous de 0°C

La glace peut fondre sous ces versants réchauffés, l'eau liquide peut crever les terrains étanches et s'écouler, brièvement.

Voici un cratère avec gullies, photographié en septembre 2005. Qu'a t'il de spécial ?

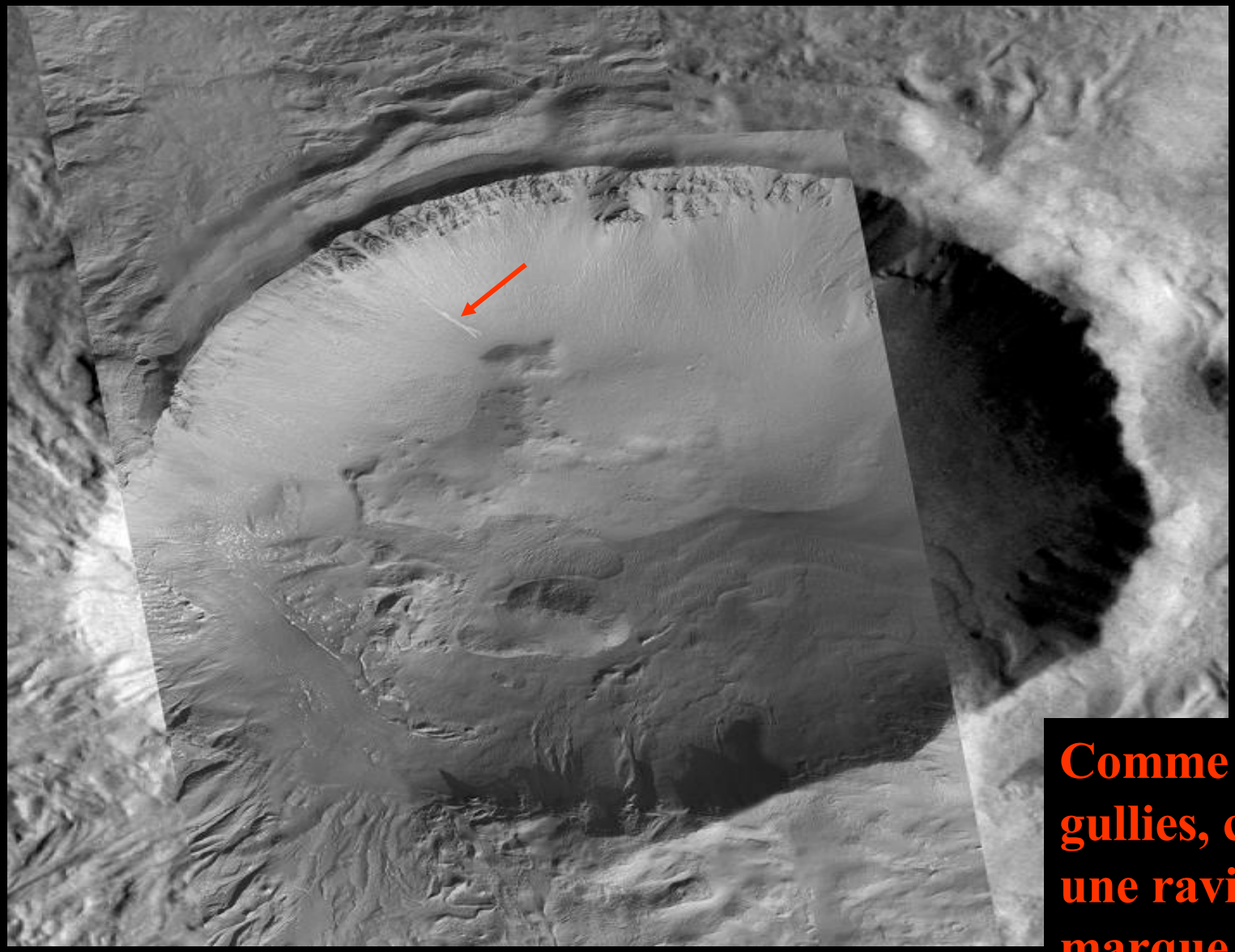

Comme 1 % des gullies, ce n'est pas une ravine, mais une marque « claire »

Il a aussi de spécial qu'il existait en 2005, mais qu'il n'existait pas en …

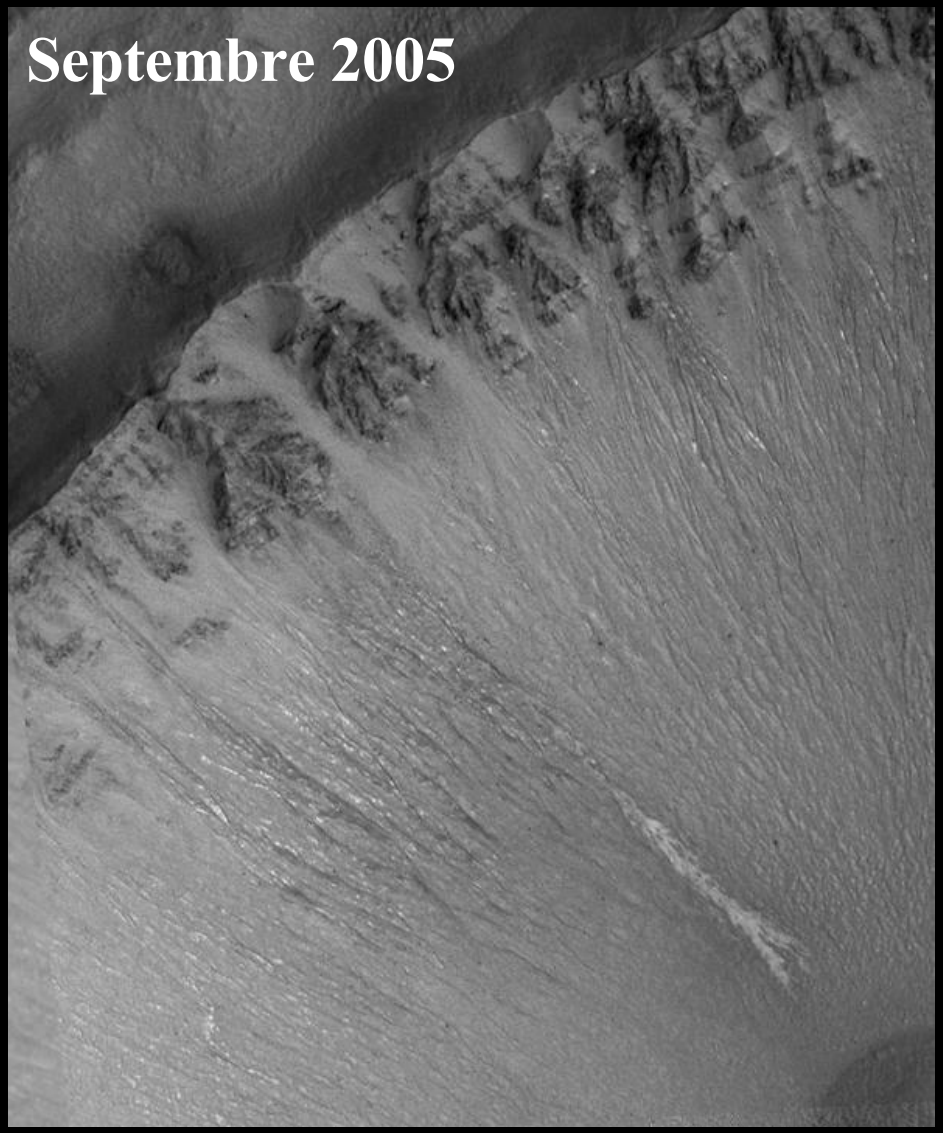

Il a aussi de spécial qu'il existait en 2005, mais qu'il n'existait pas en …

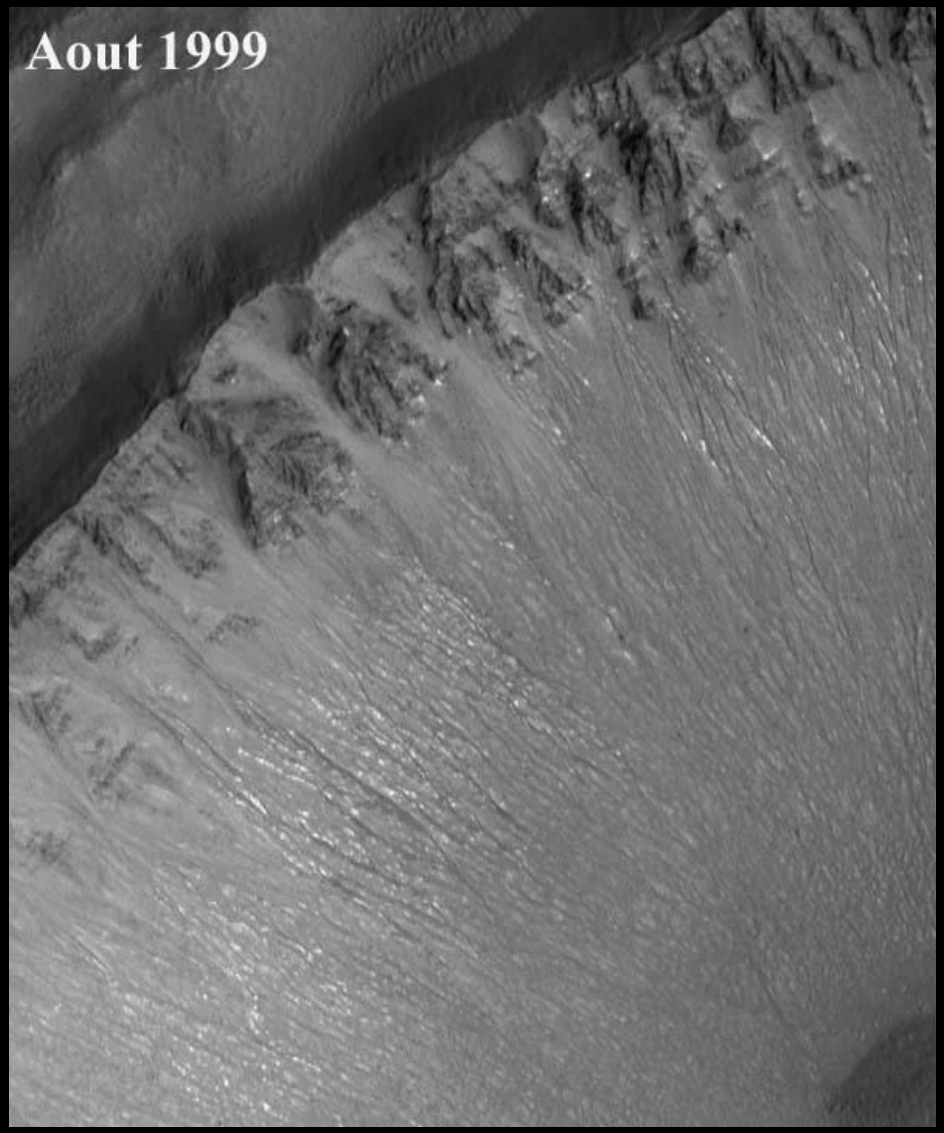

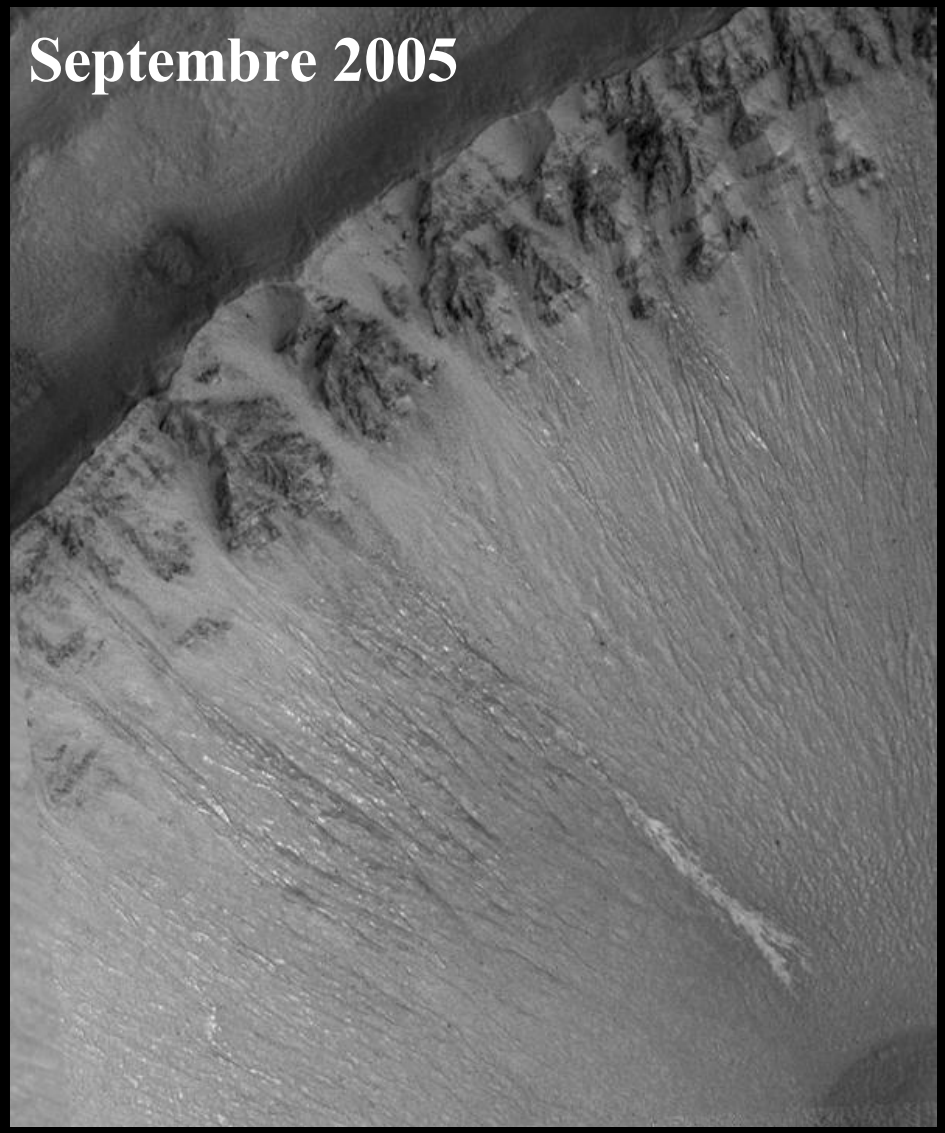

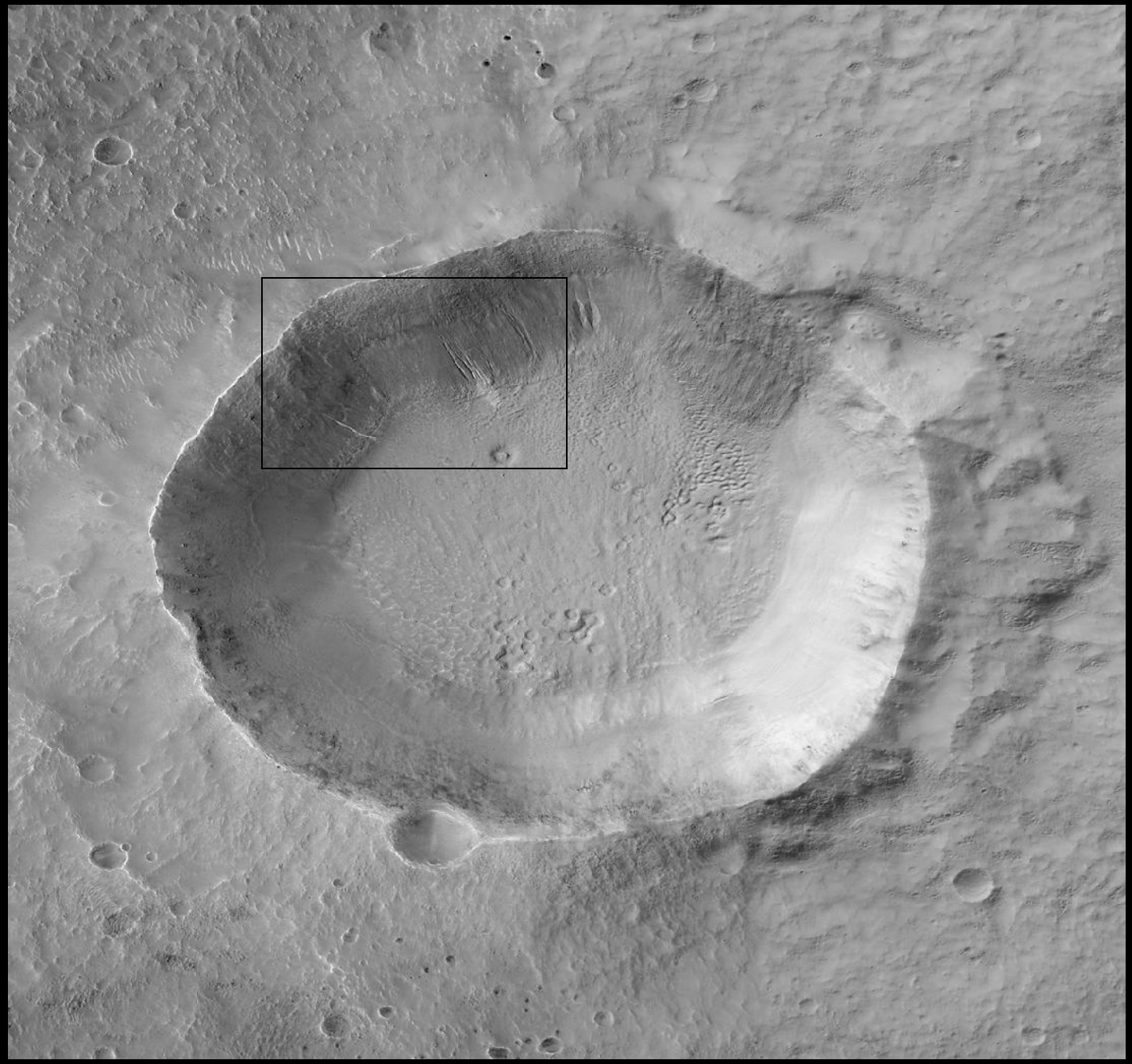

Un deuxième cratère avec …

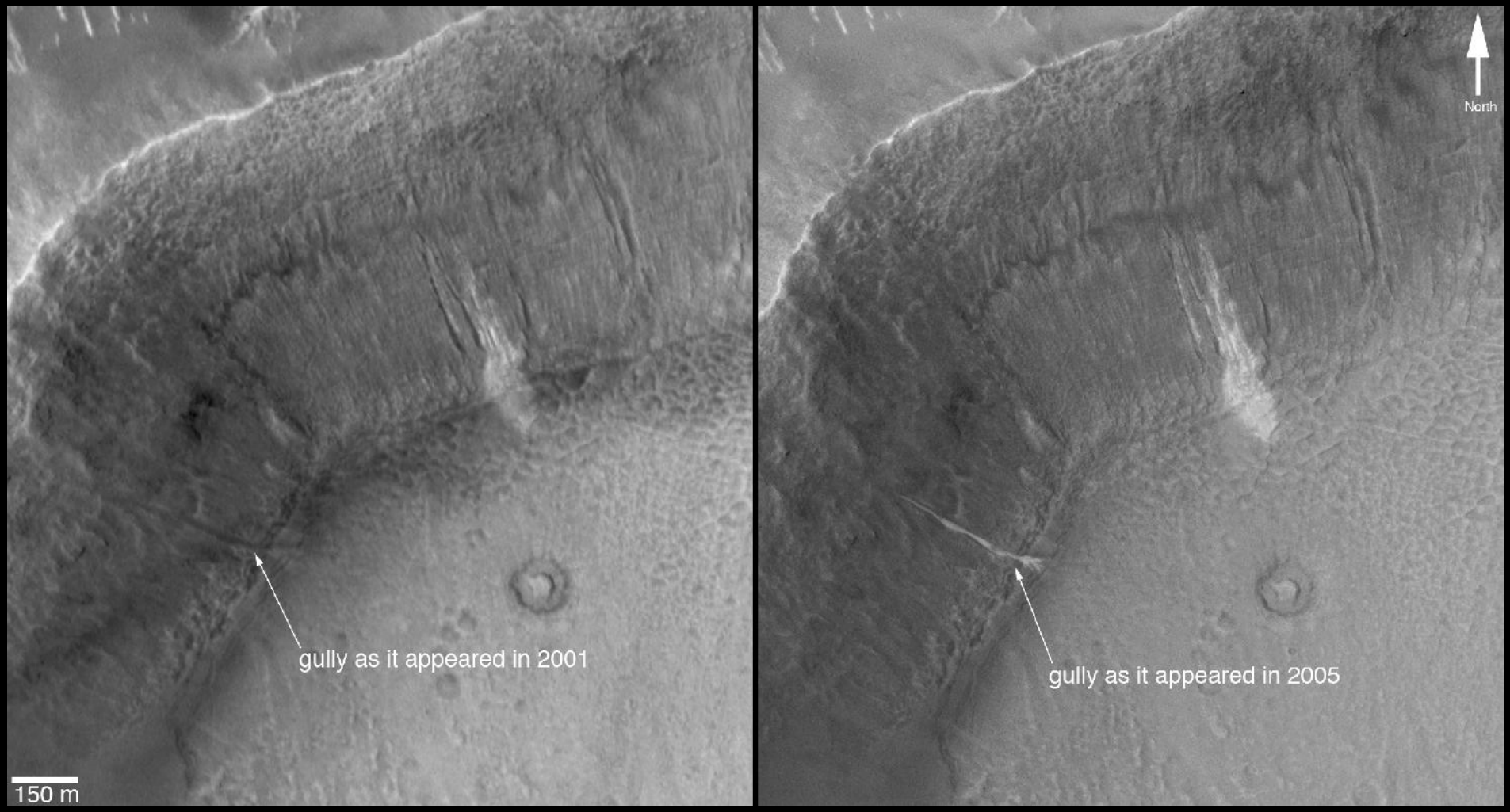

La aussi un gully s'est fait remplir d'un dépôt blanchâtre entre 2001 et 2005.

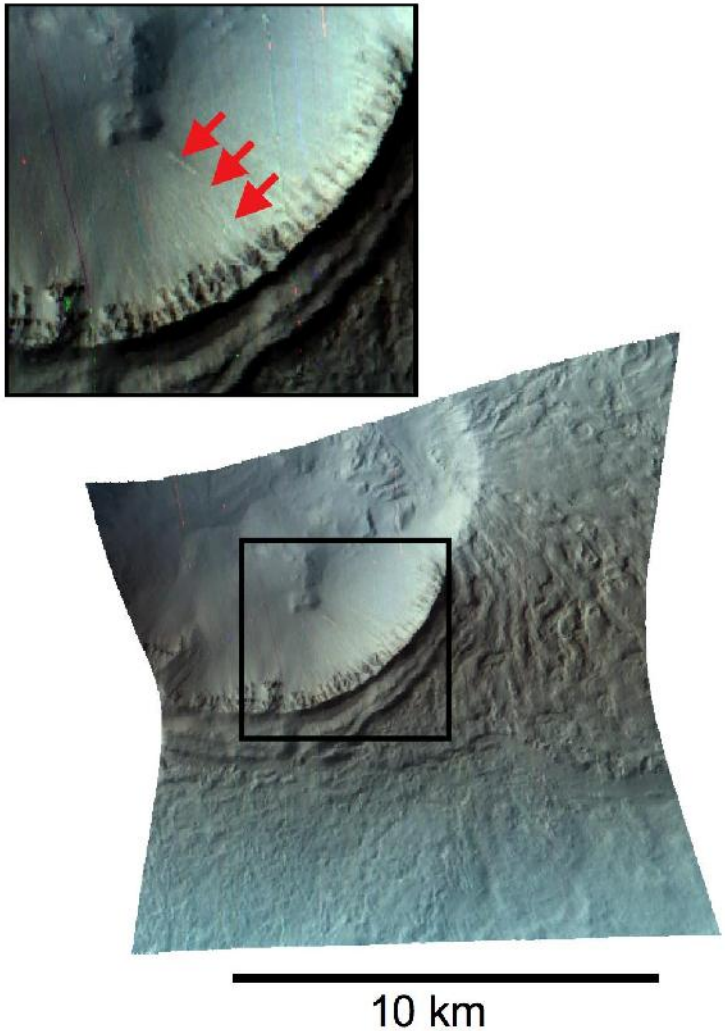

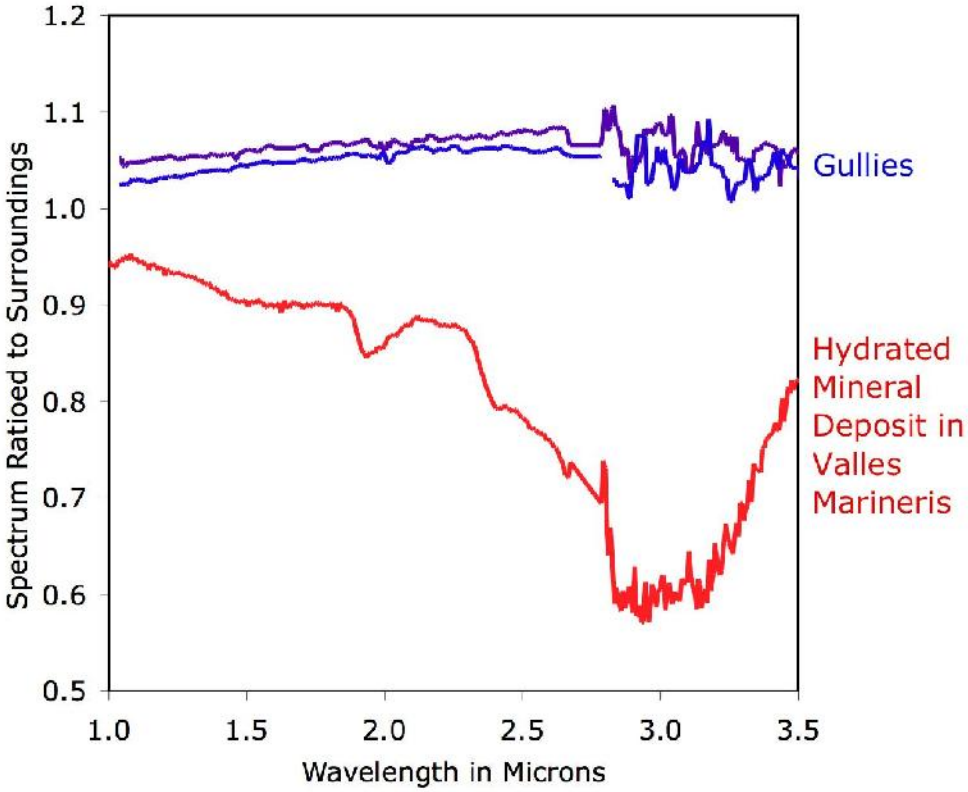

Il semblerait bien que de l'eau liquide (en déséquilibre) ait coulé sur Mars au

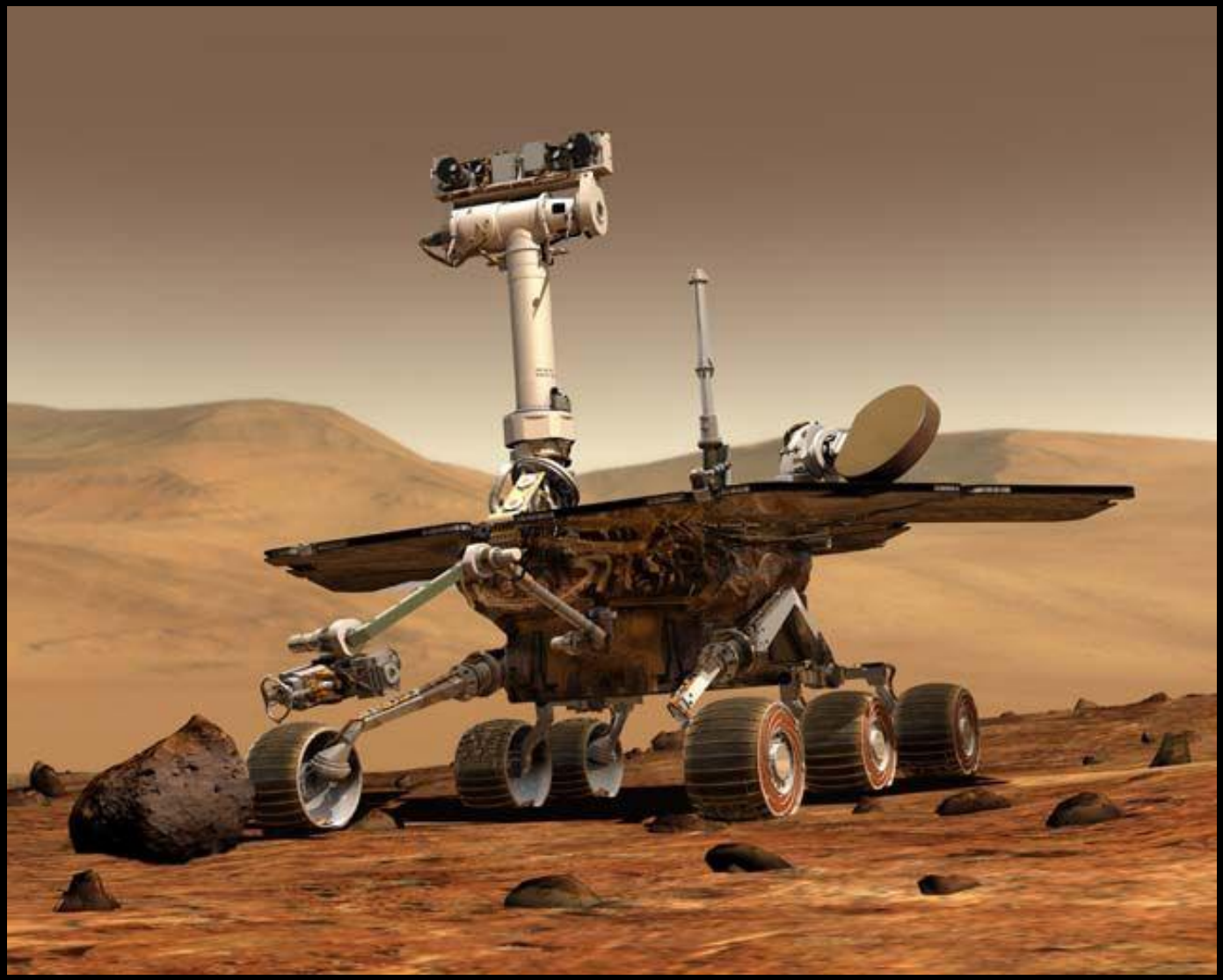

Nouvelles du 24 septembre 2007 : ces gullies clairs et actuels ne contiendraient ni glace, ni sels divers. Alors ?? Réponses plus tard !

Les résultats des 2 robots Nasa (ceux concernant l'eau)

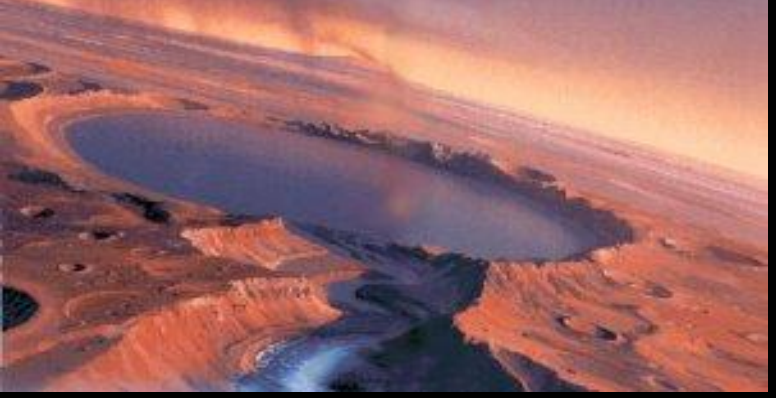

Voilà ou s'est posé le 1er robot, Spirit, au fond du cratère Gusev, probable ancien lac.

Va-t-on y trouver des sédiments « aquatiques » ?

100 km

En janvier 2004, Spirit s'est posé à 3 km de collines

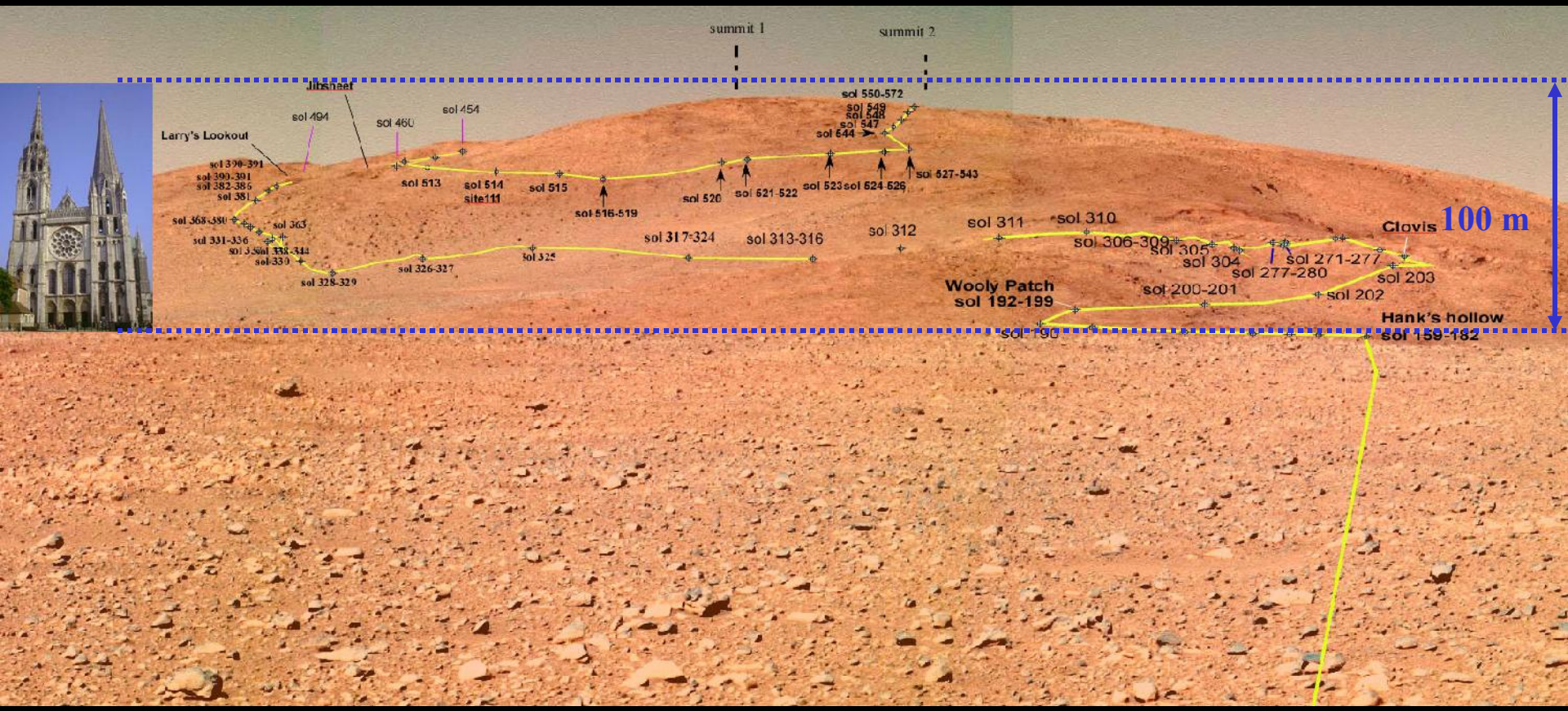

En août 2005, Spirit est arrivé au sommet des collines, après avoir roulé 5,5 km.

Il est maintenant de l'autre coté des collines, après avoir parcouru au total 7,3 km

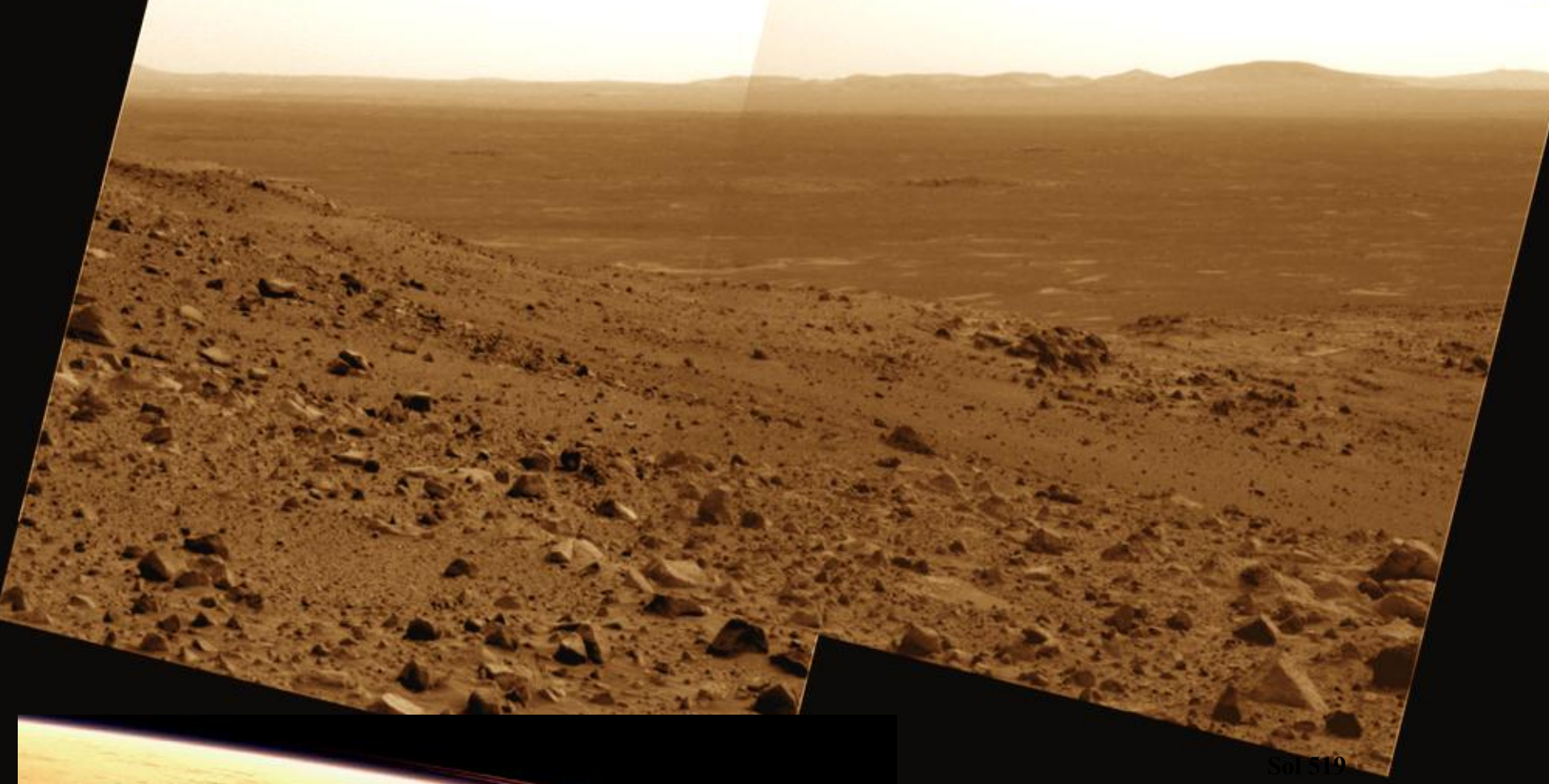

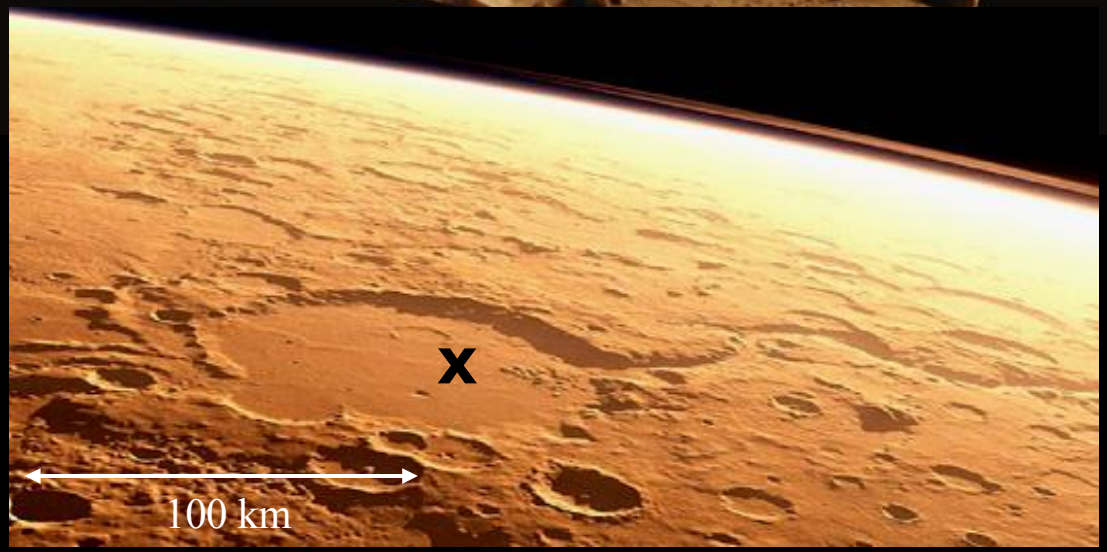

Avant de parler d'eau, un paysage : quand il fait clair, on découvre les bords du cratère Gusev, à 50 km de là.

En gros, quand il analyse, il trouve du basalte. Quelle déception ! Parfois, il y a des preuves que ce basalte a été altéré par de l'eau, maigre consolation.

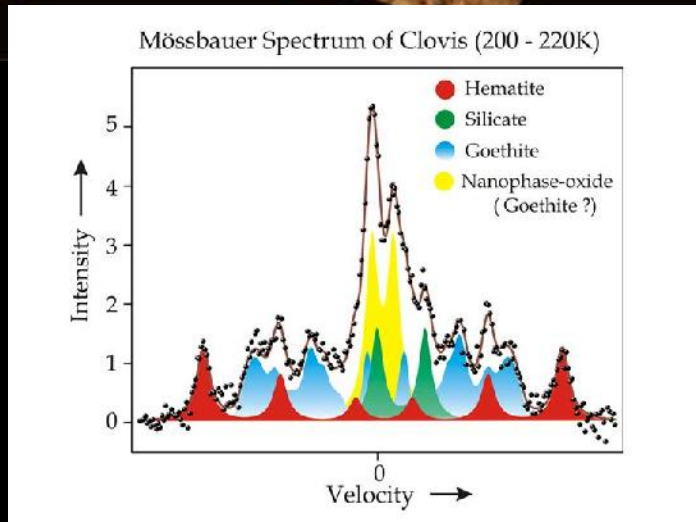

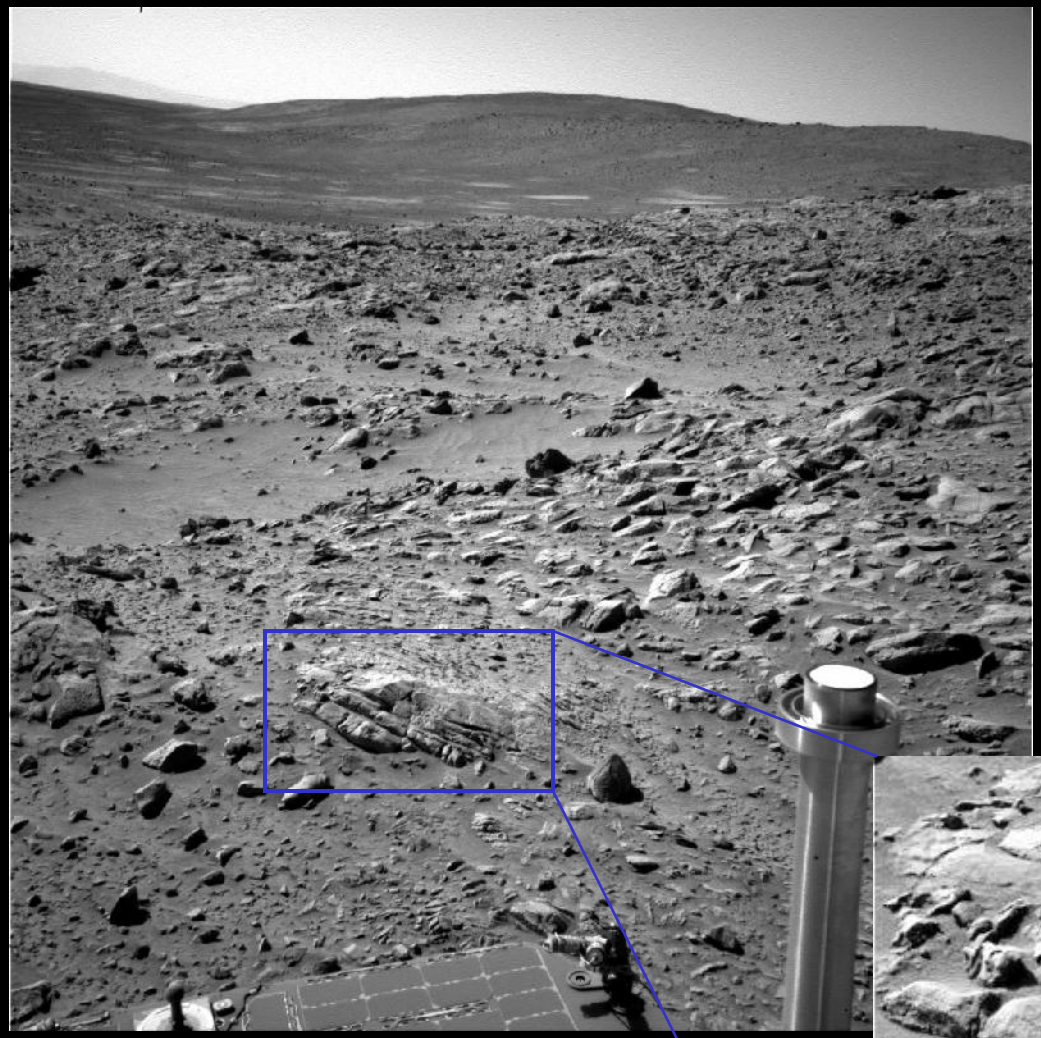

Il trouve aussi des roches stratifiées. Sédiments, cendres volcaniques ?

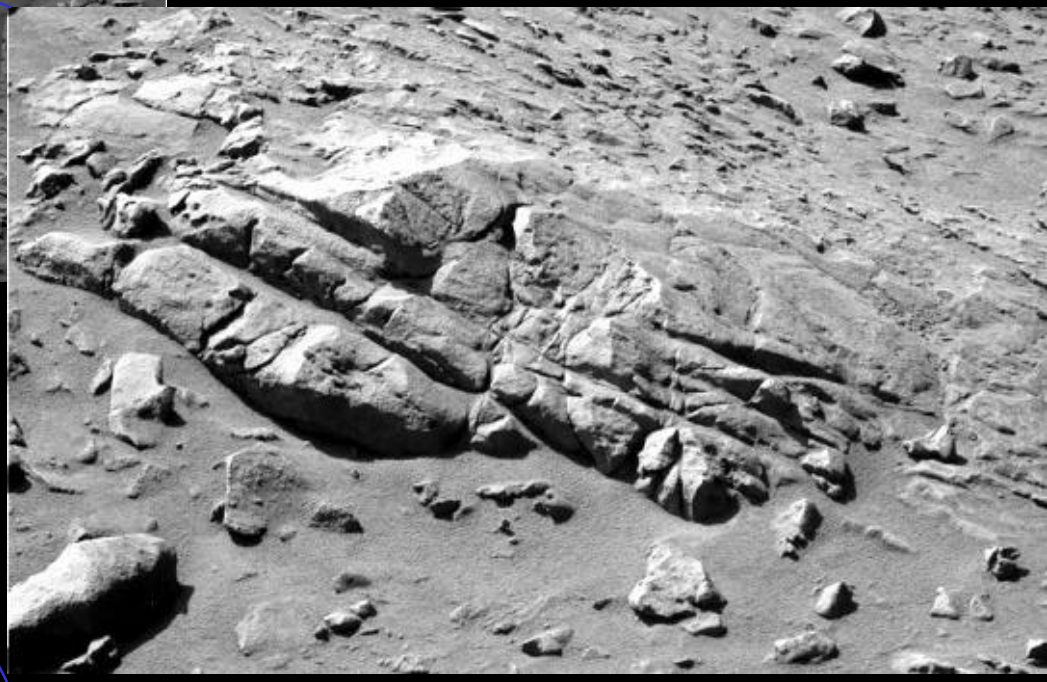

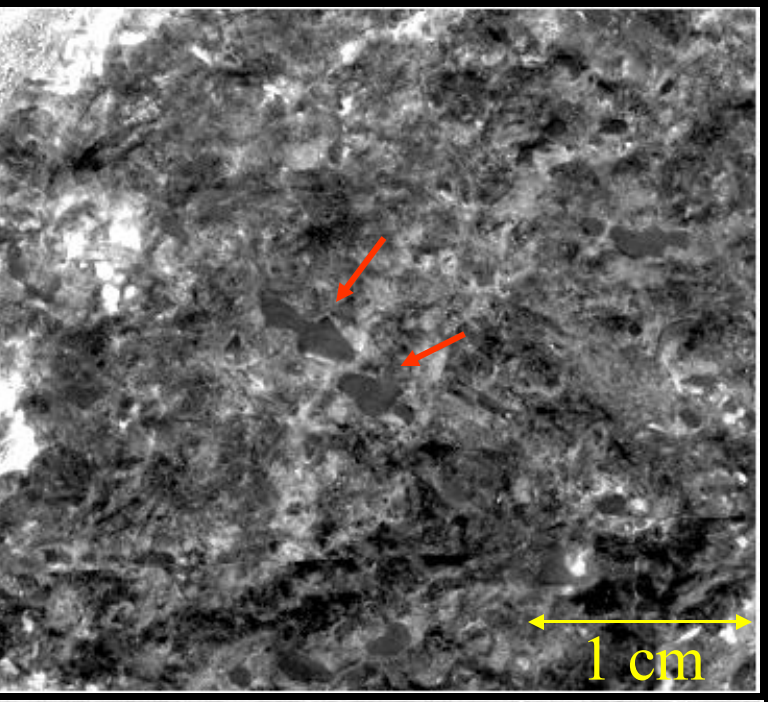

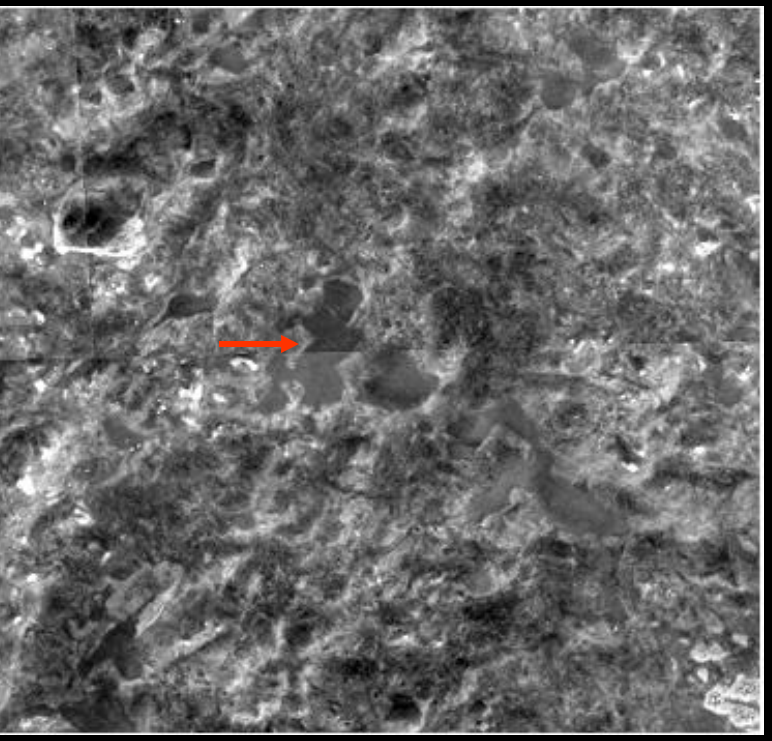

Il les regarde au « microscope » et découvre des formes géométriques (cristaux ?)

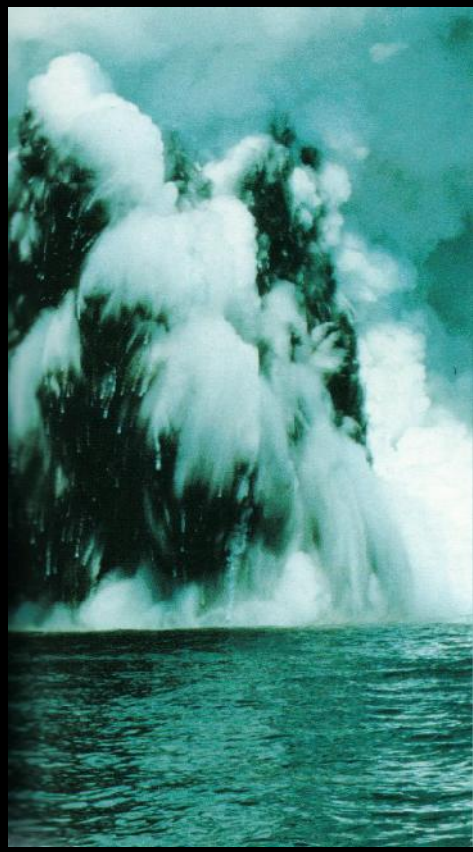

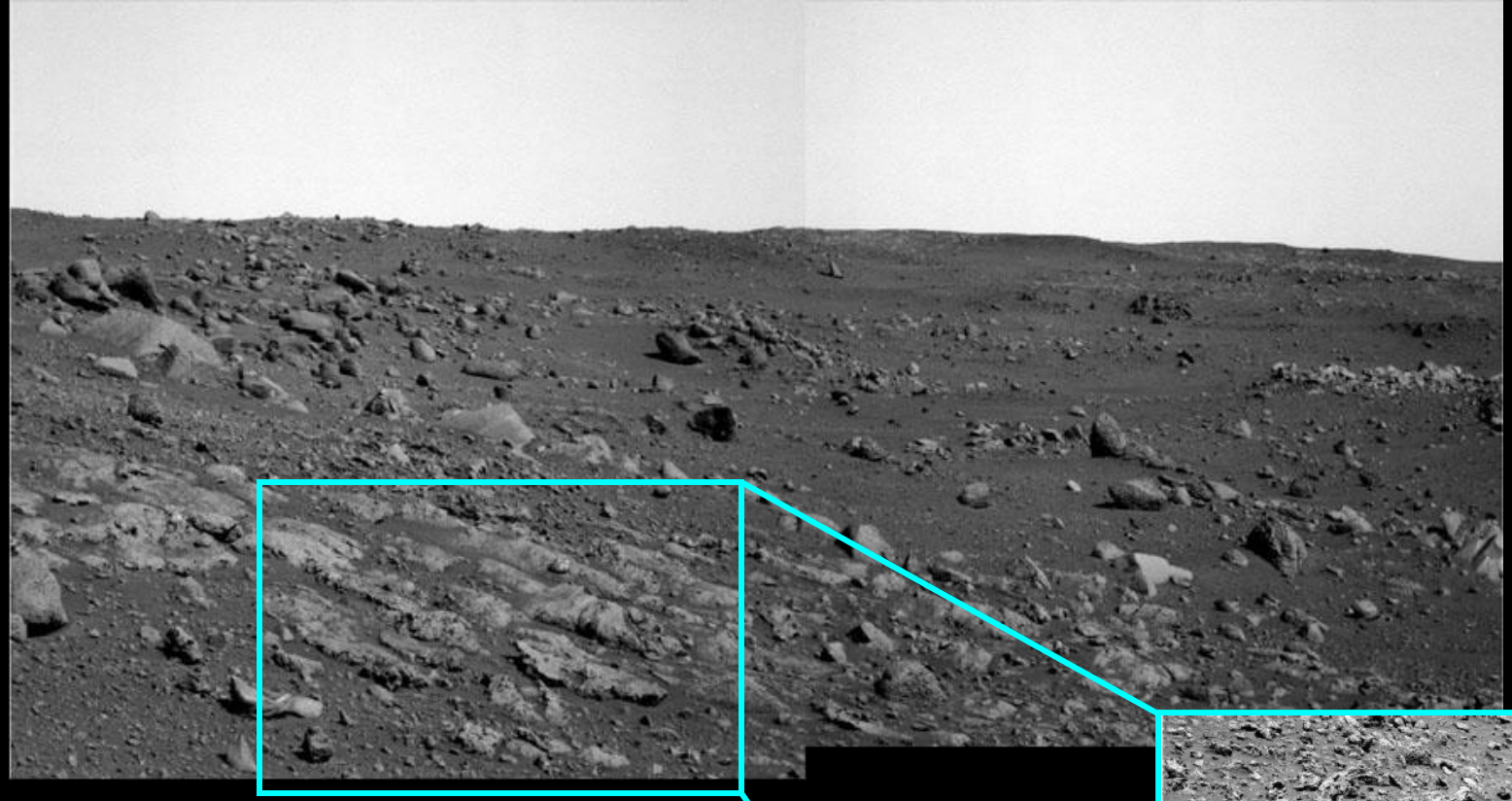

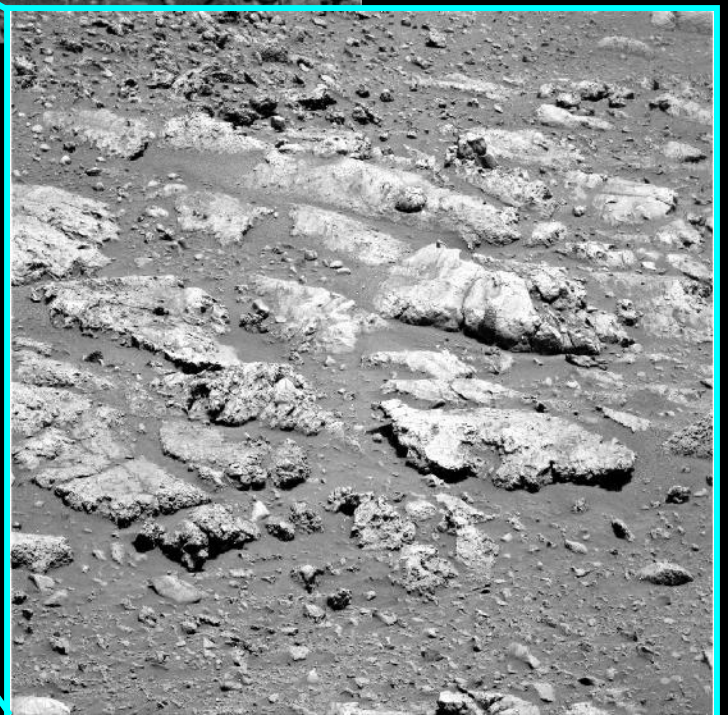

Sur Terre, tous ces affleurements stratifiés, «granulaire», avec cristaux automorphes, à chimie de basalte altéré … feraient penser à des dépôts phréatomagmatiques (éruption volcanique en eau peu profonde ou dans une nappe phréatique)

Près du sommet, de nouveaux affleurements

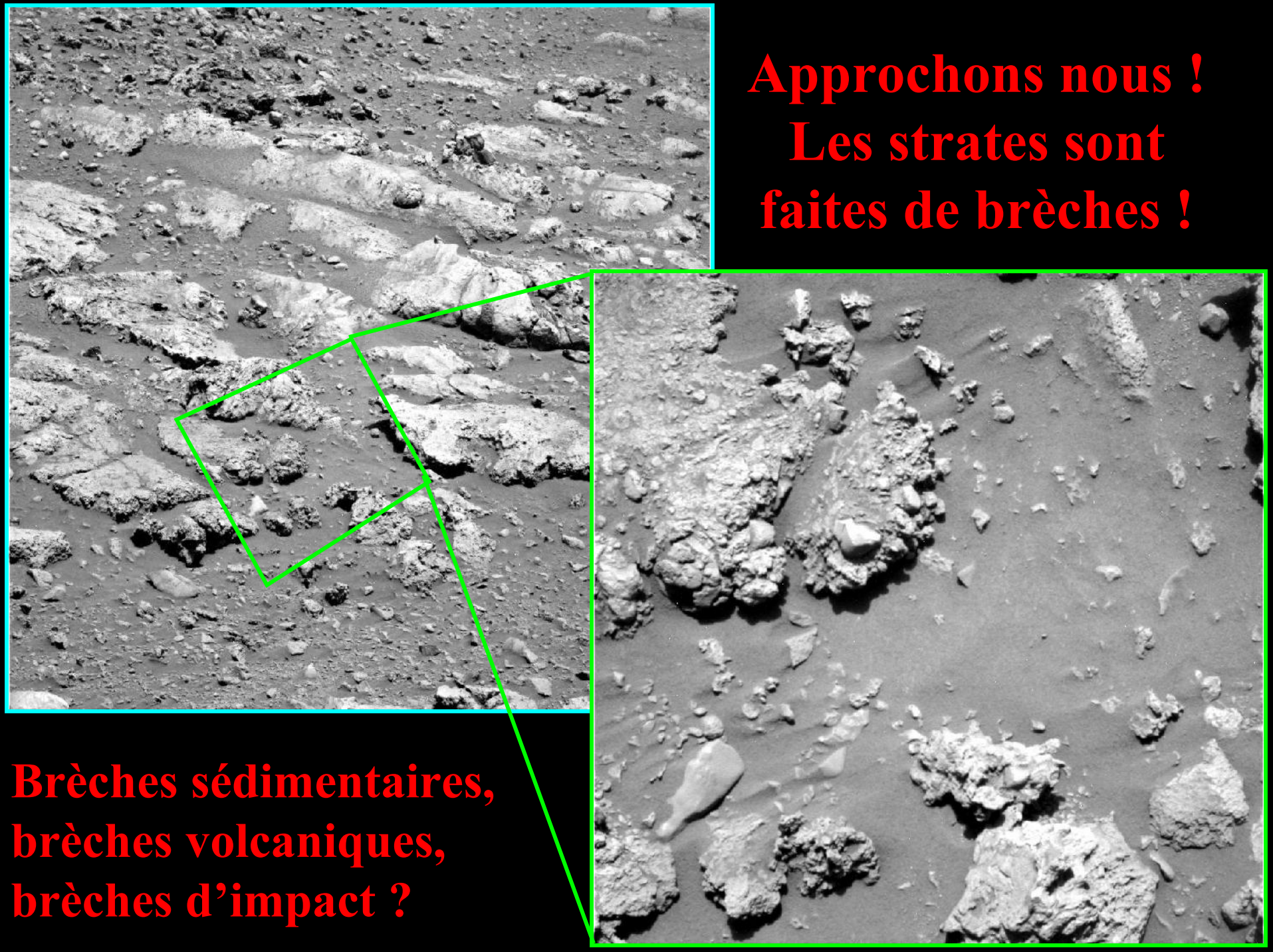

Détaillons cet afffleurement vaguement stratifié

Approchons nous ! Les strates sont faites de brèches !

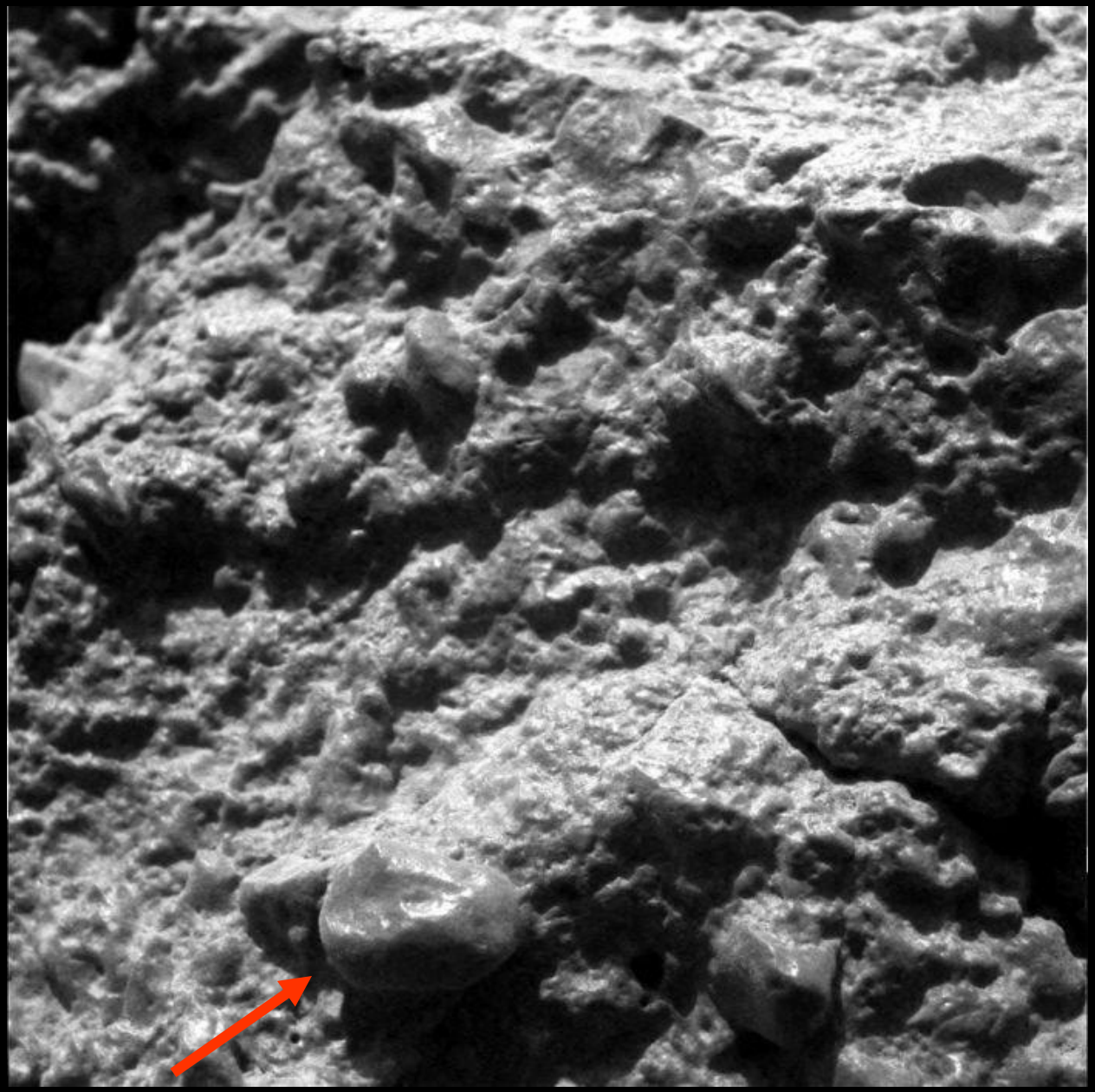

Brèches sédimentaires, brèches volcaniques, brèches d'impact ?

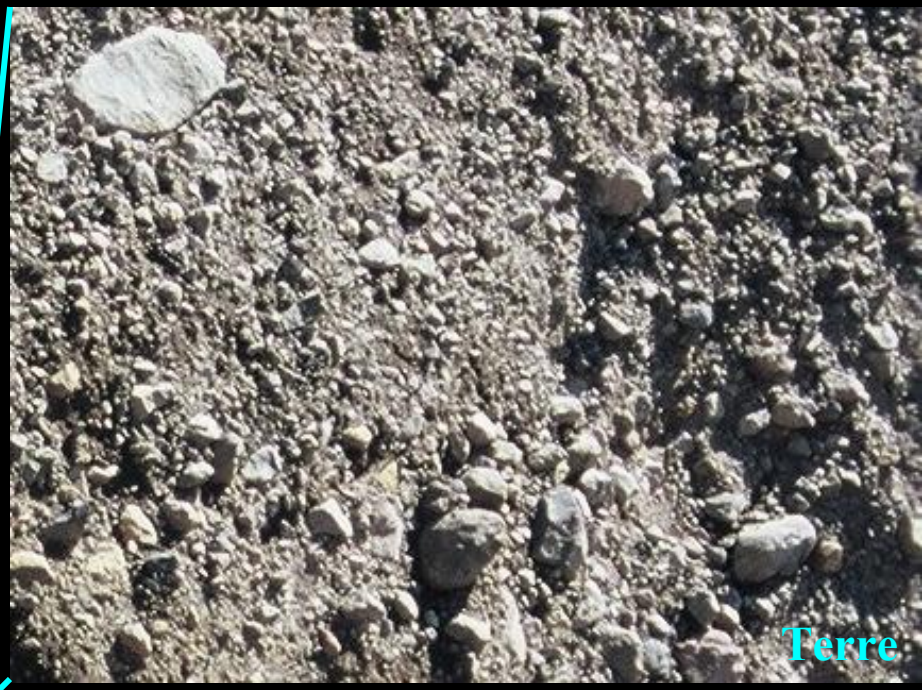

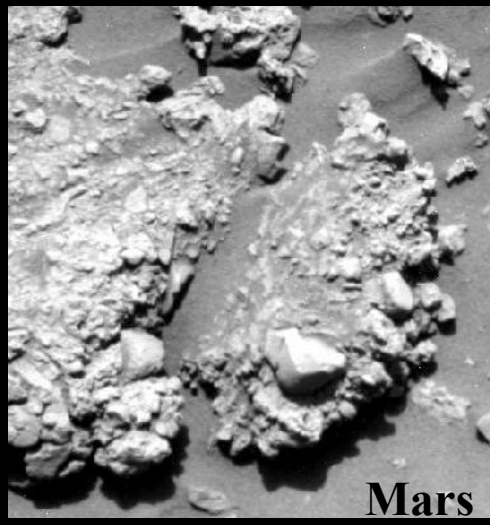

Certains « galets » de la brèche sont arrondis. Ils ont été « roulés » par de l'eau ou dans du matériel « boueux »

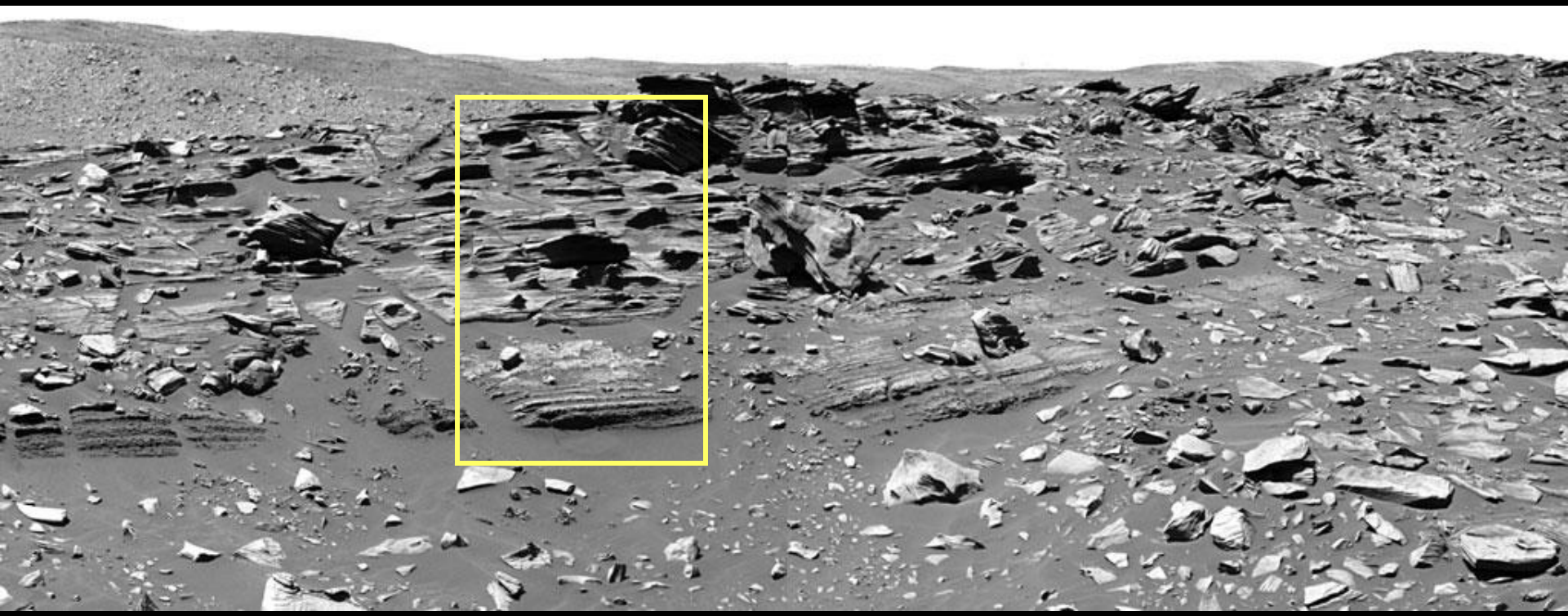

Ici, un exemple de brèches volcaniques terrestres, genre coulées boueuses, ce qui semble le plus représentatif du contexte géologique des Columbia Hills

En redescendant de l'autre coté des collines, le robot arrive dans un site remarquablement stratifié. Zoomons sur le rectangle jaune.

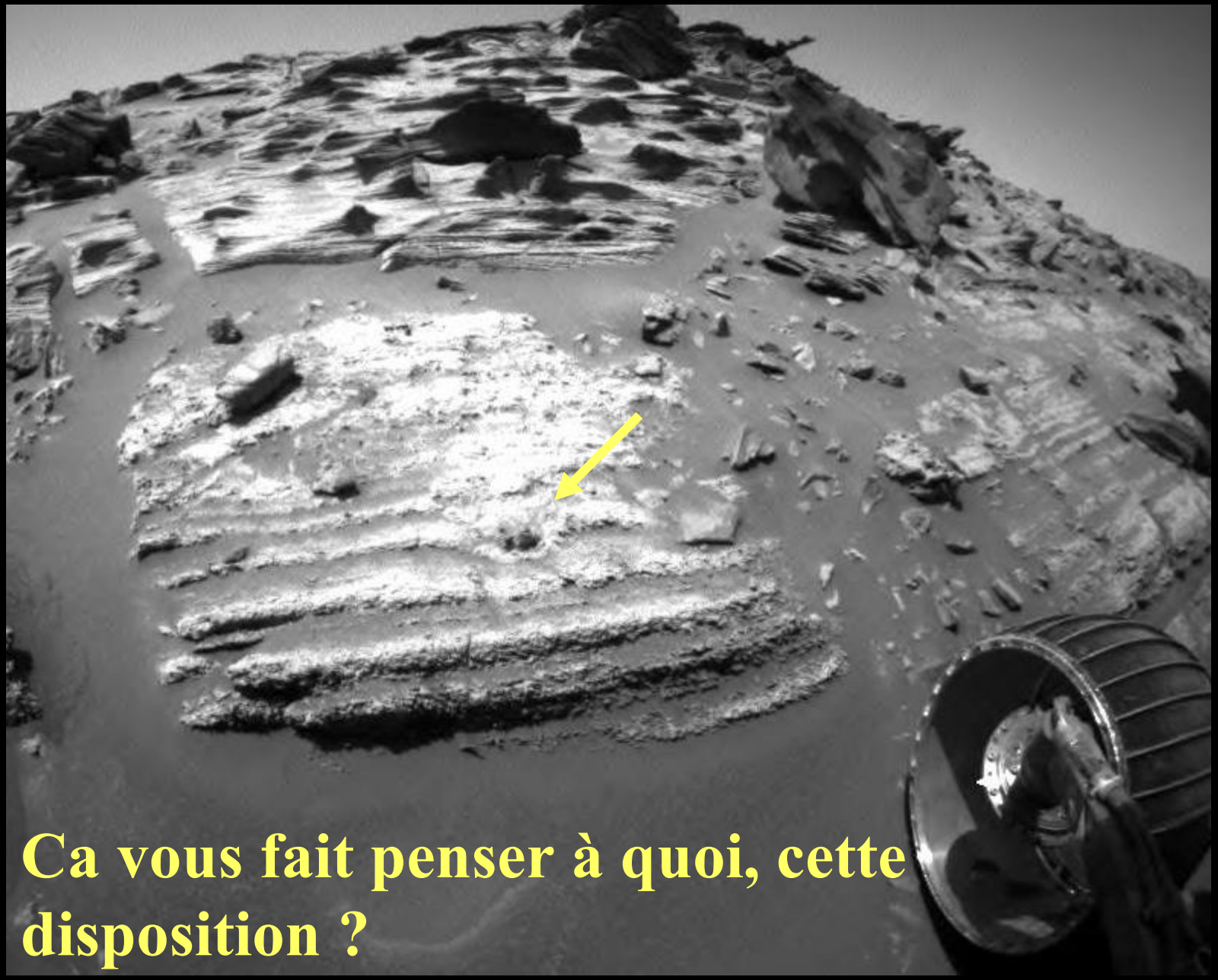

Ca vous fait penser à quoi, cette disposition ?

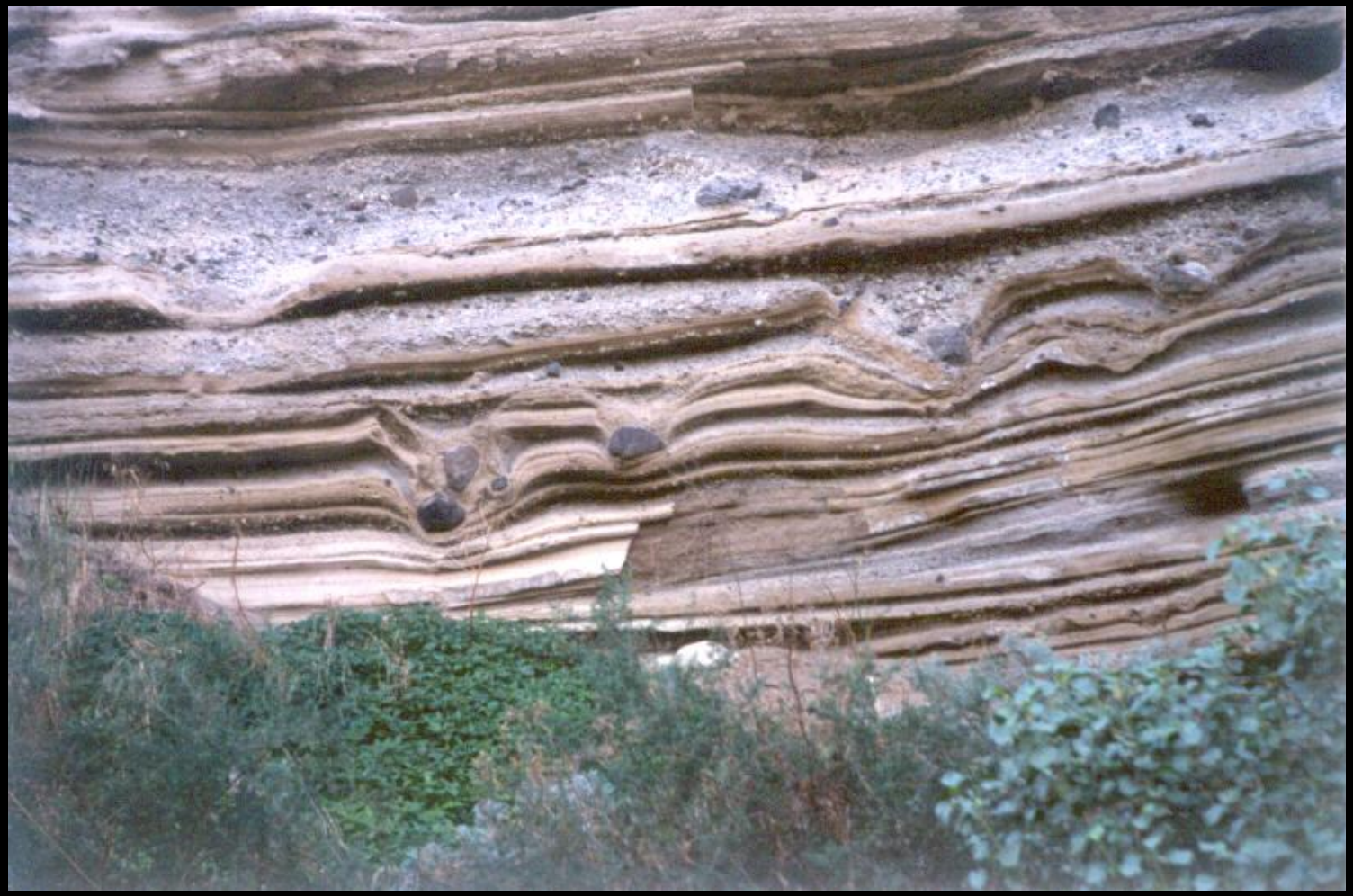

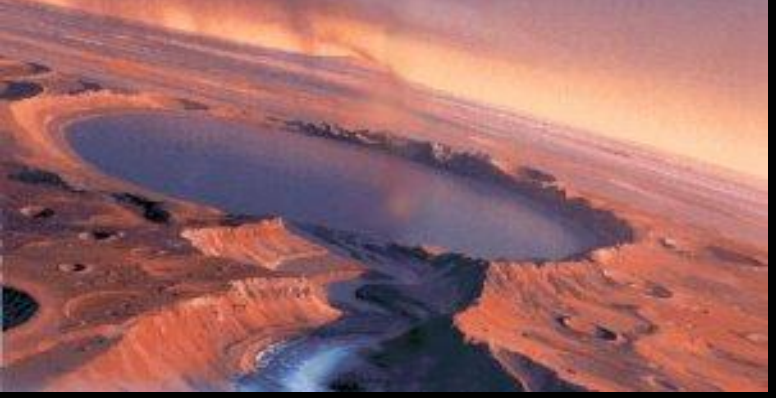

A des figures de chocs dues à la chute d'objets pesants, éjectés par des éruptions explosives

Et qui dit volcanisme explosif dit gaz, donc très probablement vapeur d'H2O

En bref, on était allé chercher des sédiments lacustres, on ne les a pas trouvés. Mais on a des indications d'interactions eau / volcanisme

100 km

Opportunity

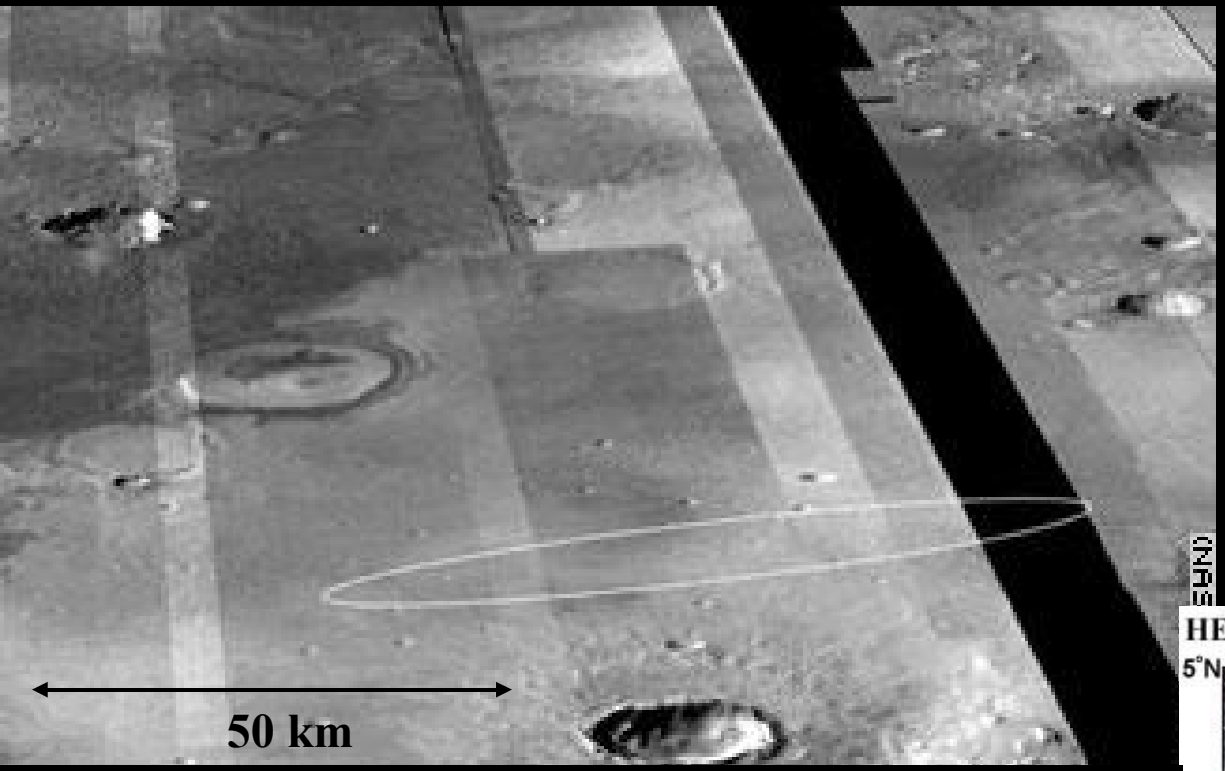

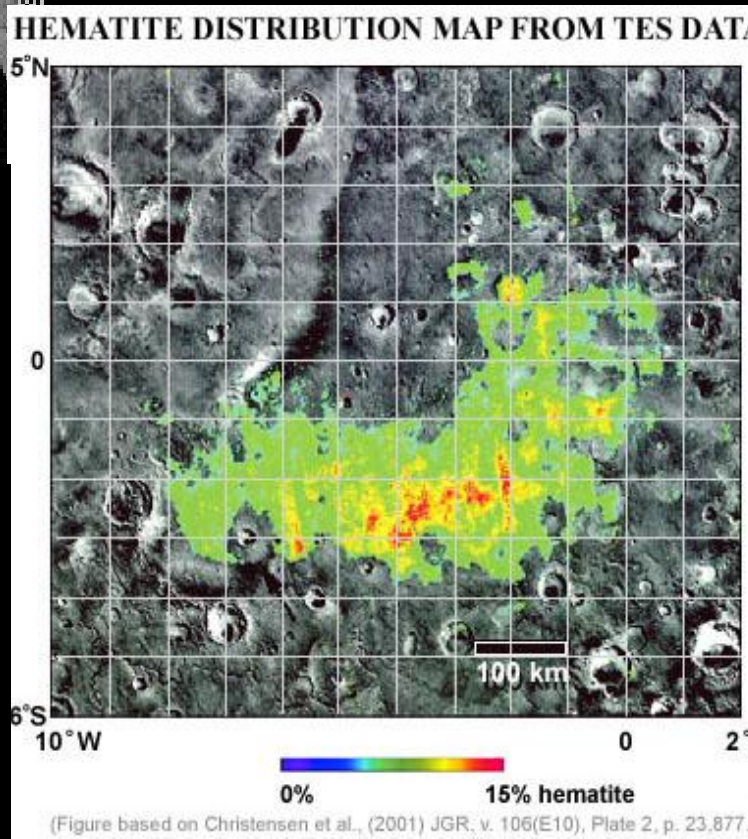

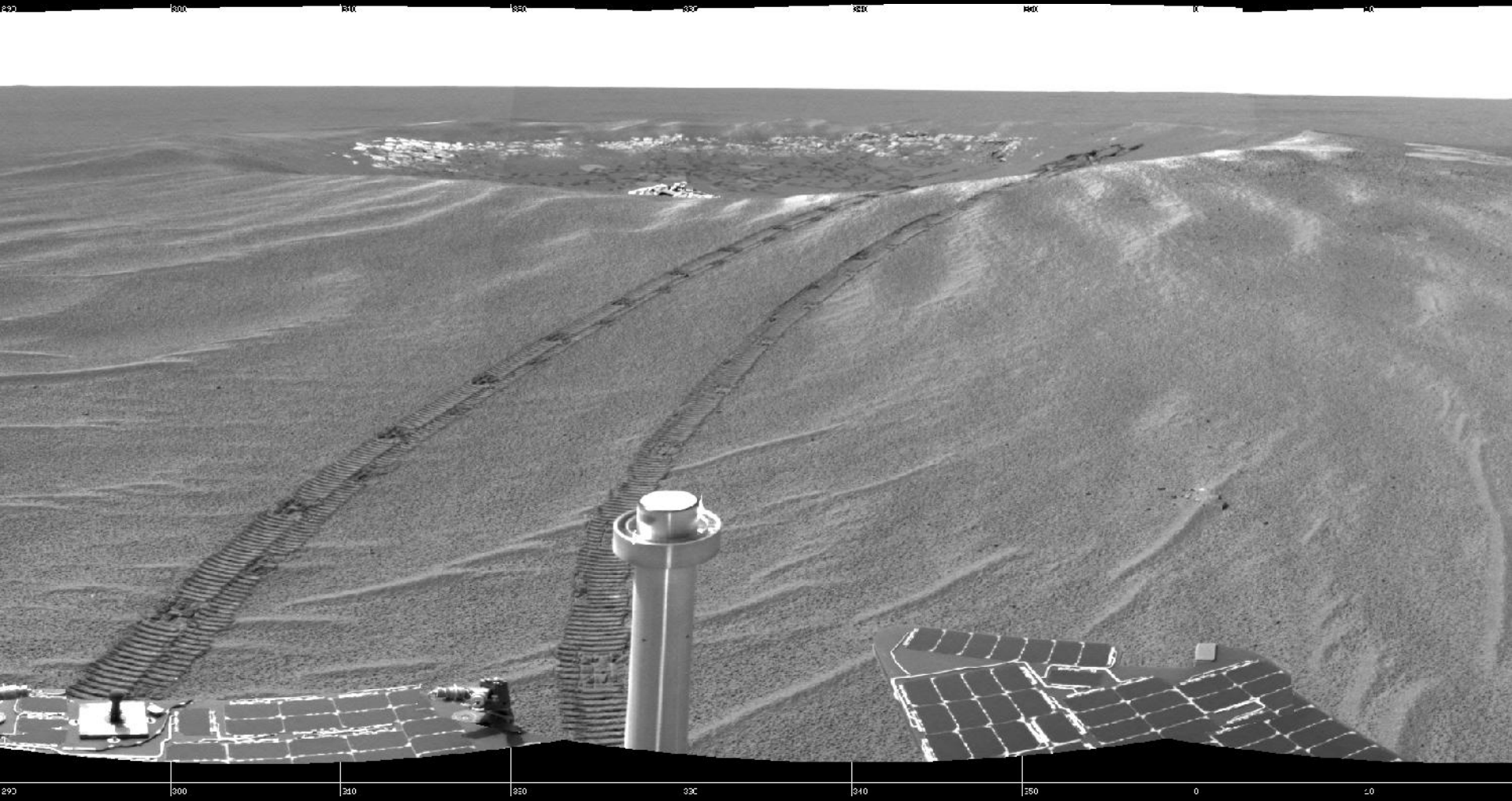

Opportunity, le 2eme robot, s'est posé dans une plaine, Meridiani Planum, que des études orbitales montraient très riche en hématite (Fe_2O_3 = « rouille »), minéral suggérant la présence d'eau liquide passée.

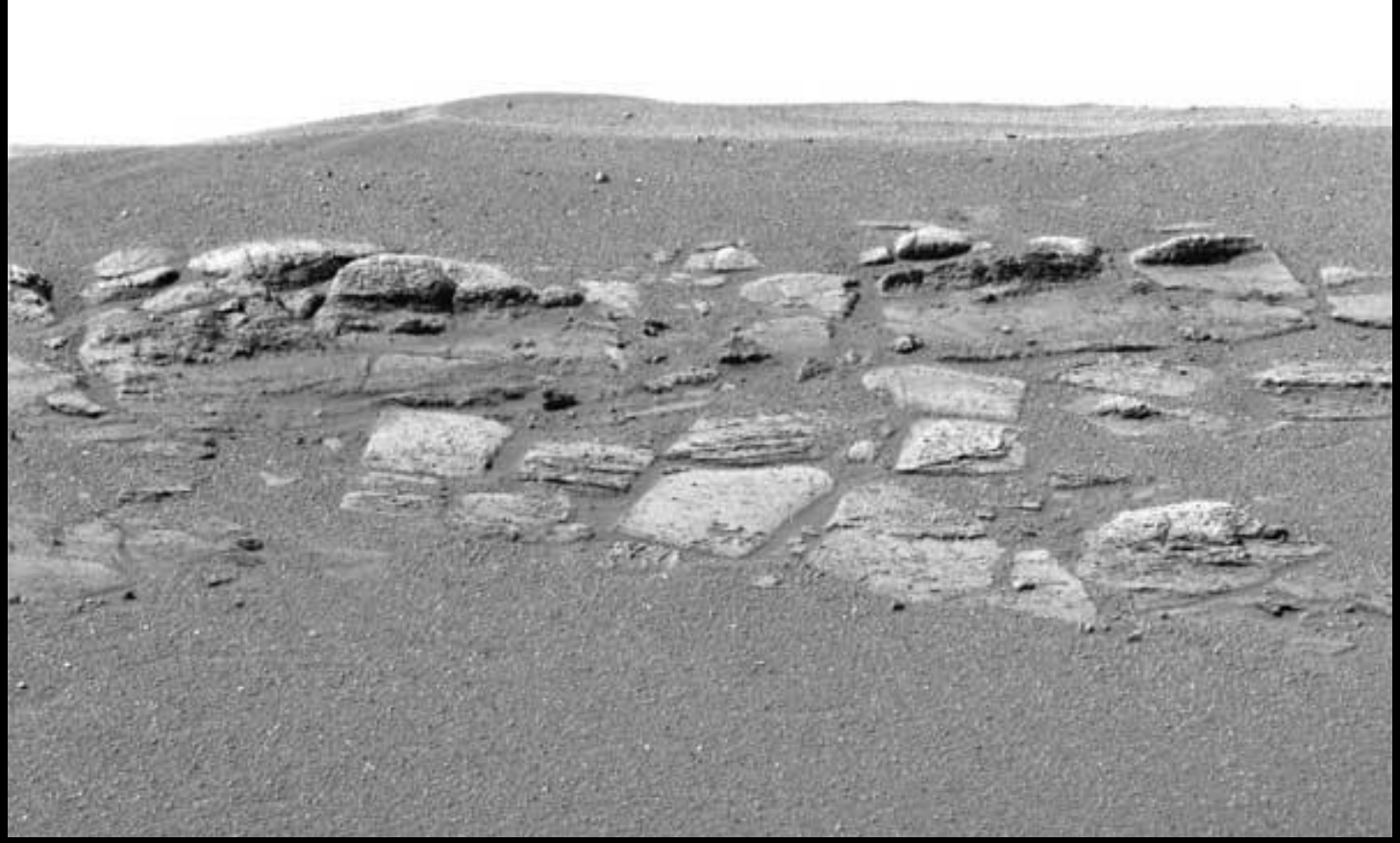

La plaine « Méridiani », le petit cratère Eagle (d = 20m, profondeur de 2 m) dans lequel s’est posé Opportunity, et les traces qu’il a fait pour en sortir au bout de 2 mois.

«Falaise» de 75 cm de haut

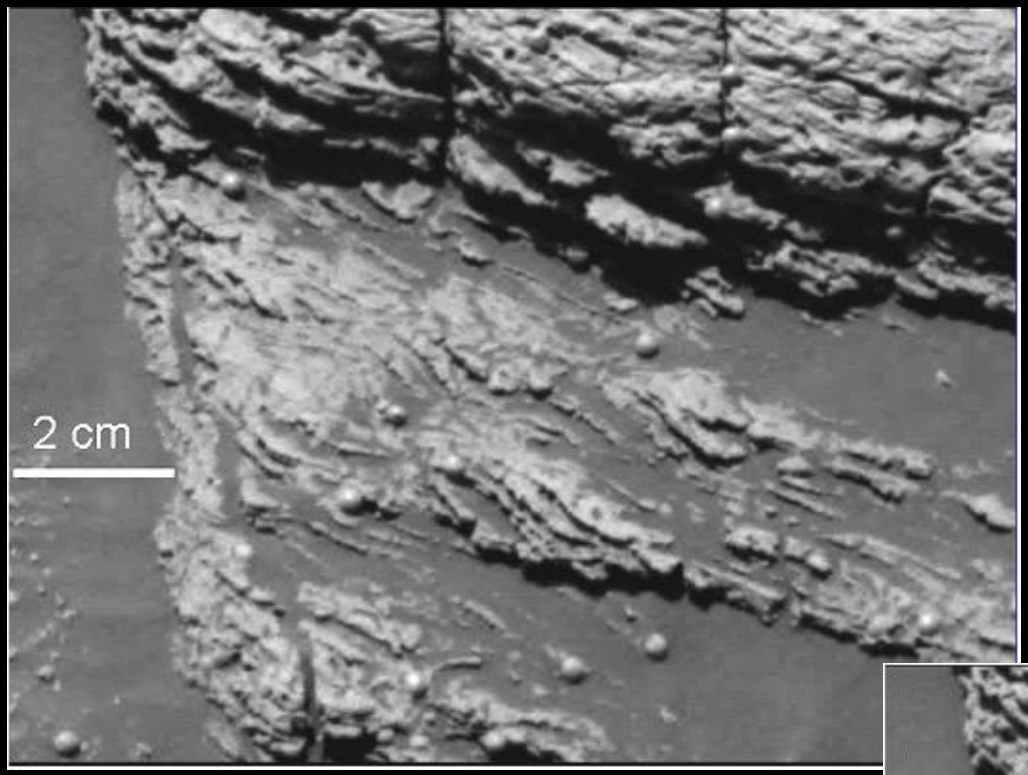

Dans ce cratère Eagle, pour la 1ere fois, on voit des affleurements (on n'avait pas encore trouvé ceux des Columbia Hills). Et pas n'importe quel affleurement : des strates ! Le jackpot !! Mais des strates de quoi ? Des laves, des cendres volcaniques, des sédiments ? Et si ce sont des sédiments, sont-ils éoliens, « aquatiques » … ?

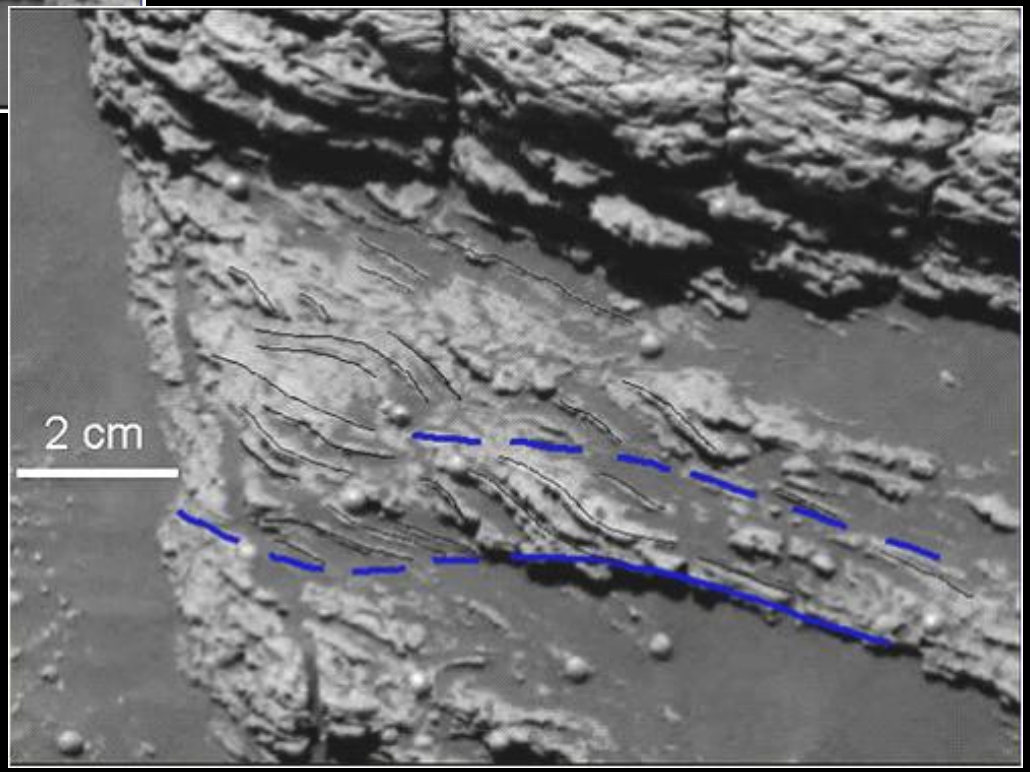

Et en regardant le détail des stratifications, Opportunity découvre des stratifications obliques !

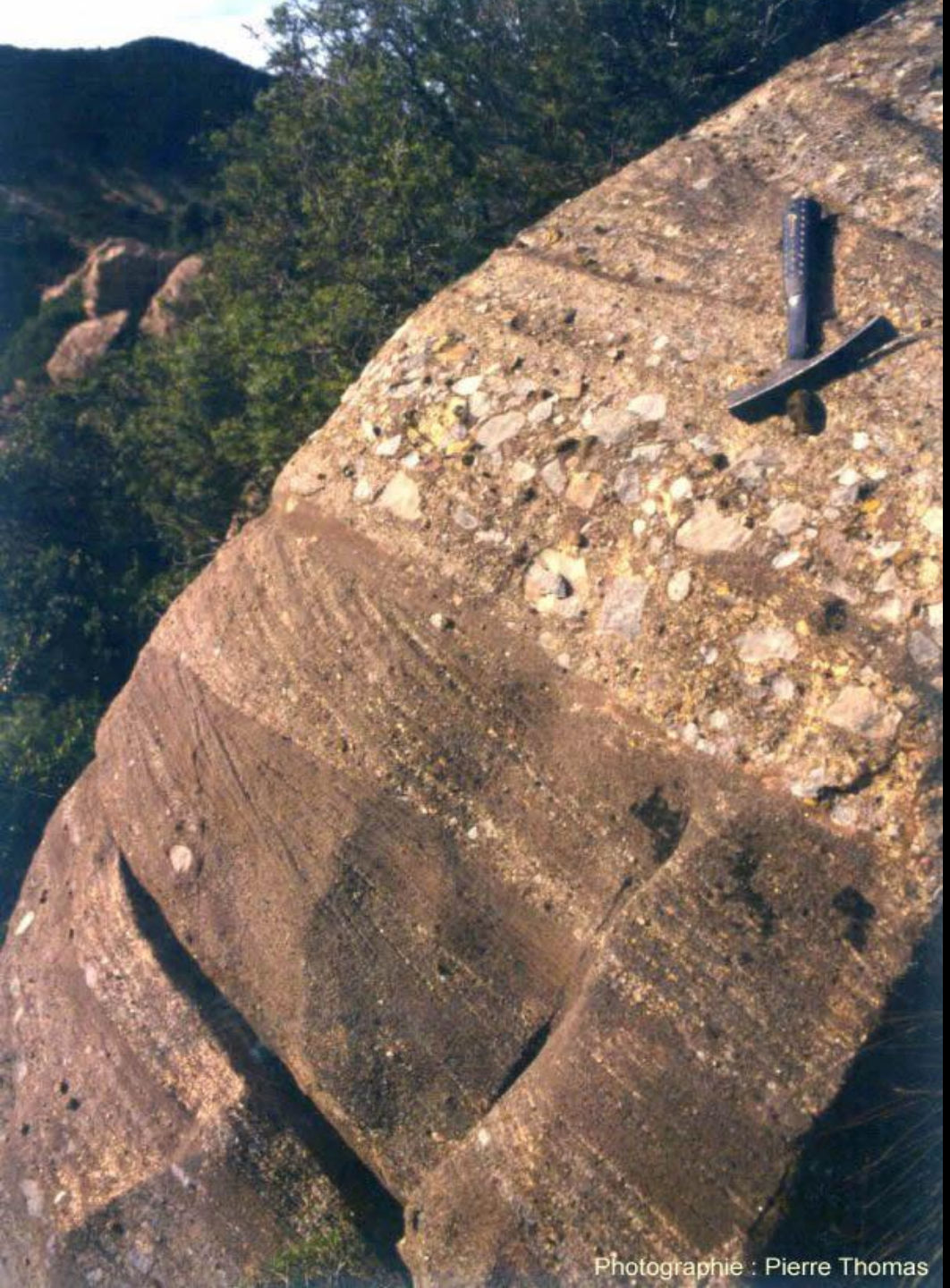

Et des sédimentologues patentés nous affirment que se sont des stratifications faites <u>sous un courant d'eau</u>

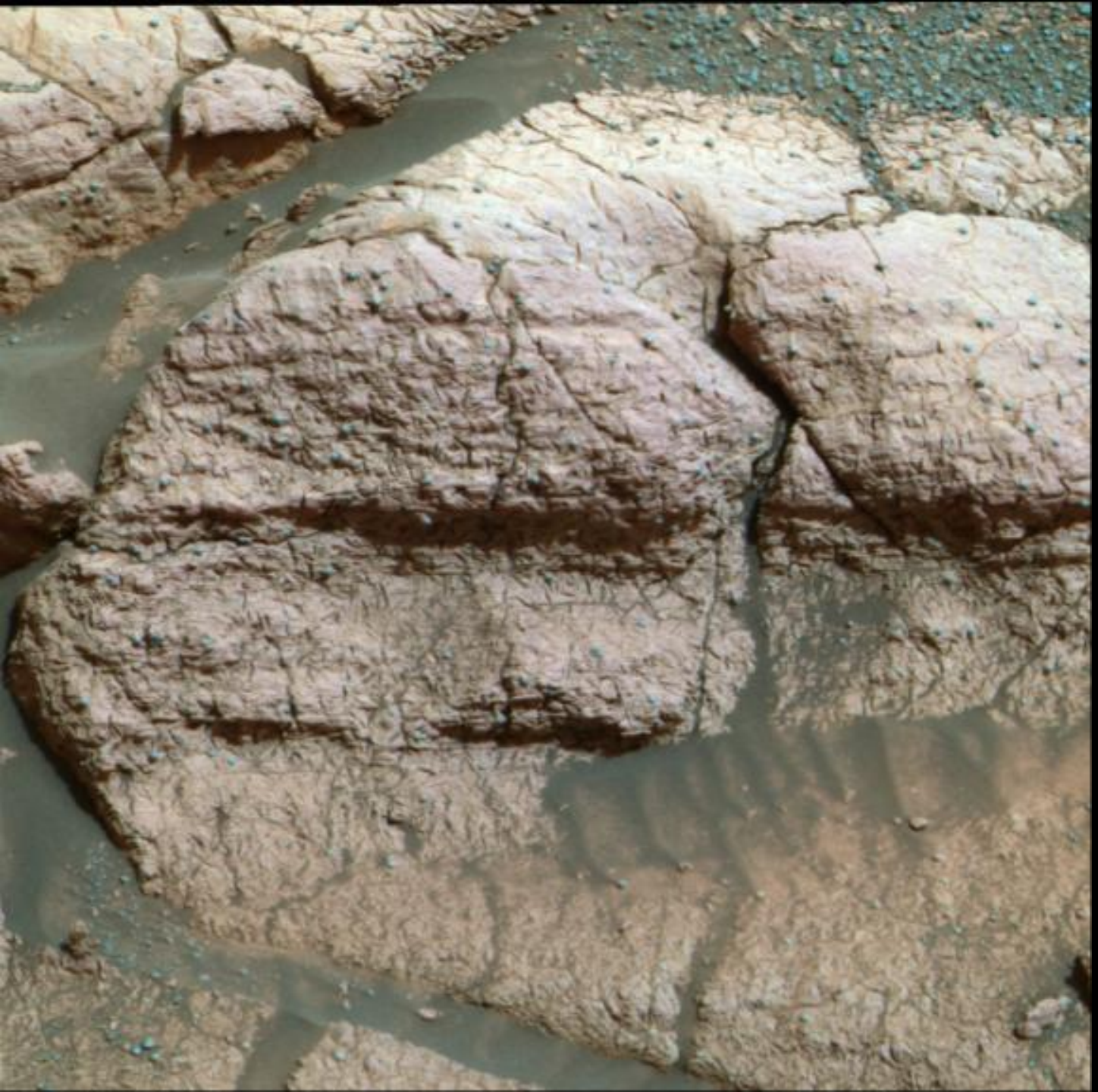

Une analogie terrestre des stratifications obliques du cratère Eagle, ici dans le crétacé supérieur des Corbières

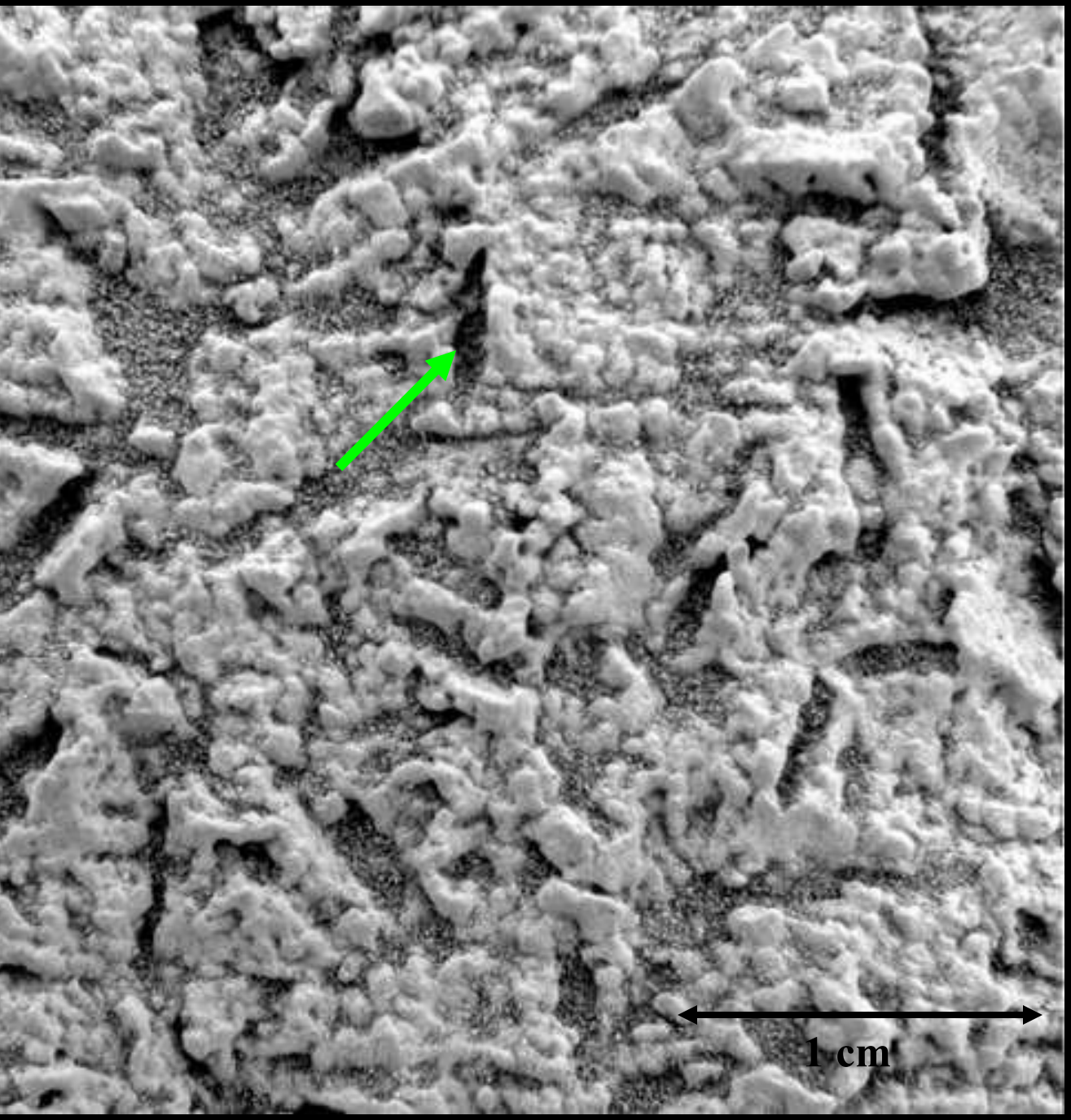

Voici des strates bien régulières, avec dedans des « cavités » (vug en anglais), en forme de coup de couteau

Les « vugs » ?

Parfois ils ont des formes «géométriques» rappelant furieusement la forme des cristaux de gypse (roche se formant par évaporation d'une mer ou d'un lac salé)

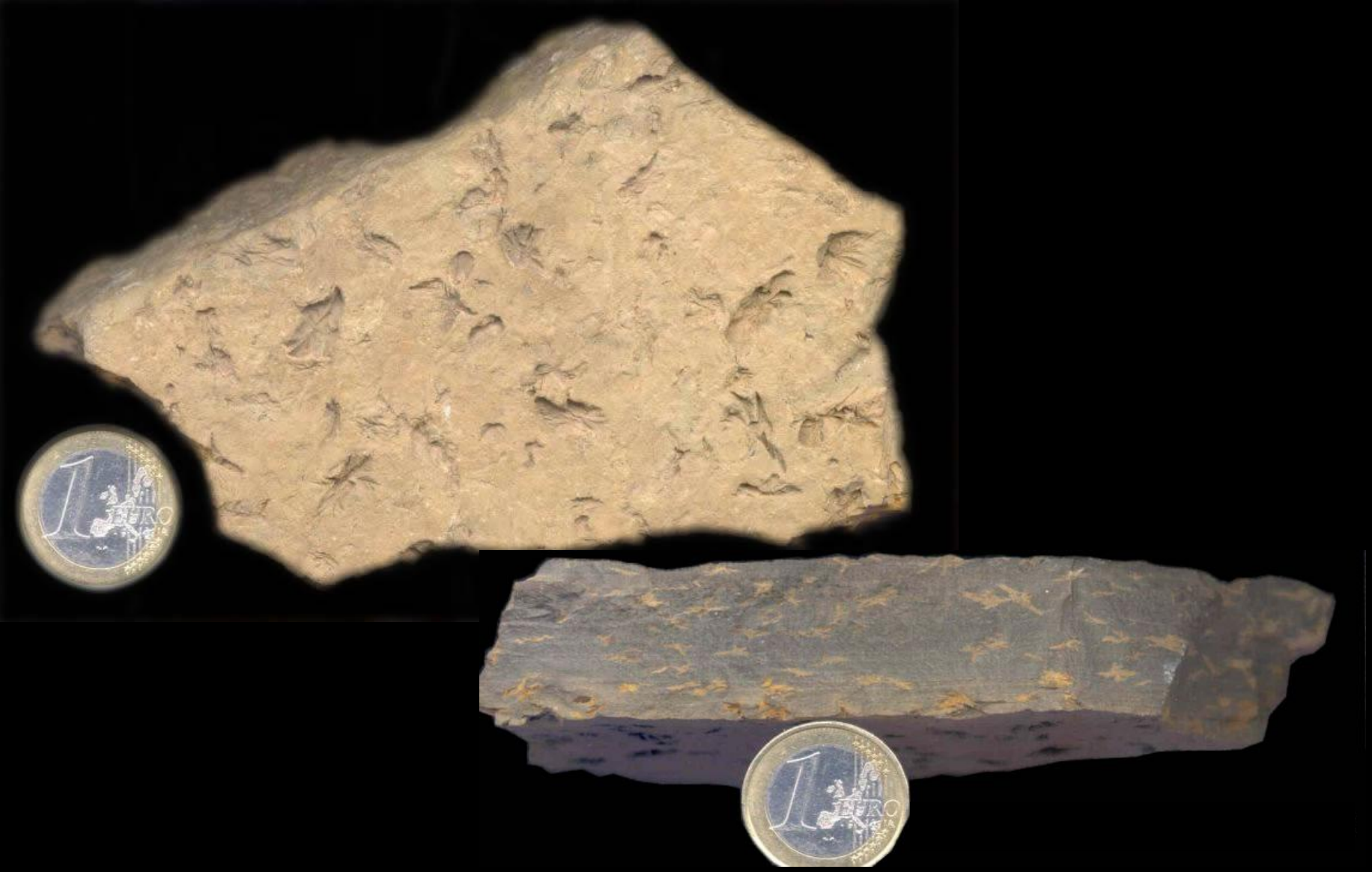

Les « vugs » ressemblent à des pseudomorphoses de gypse et autres sels

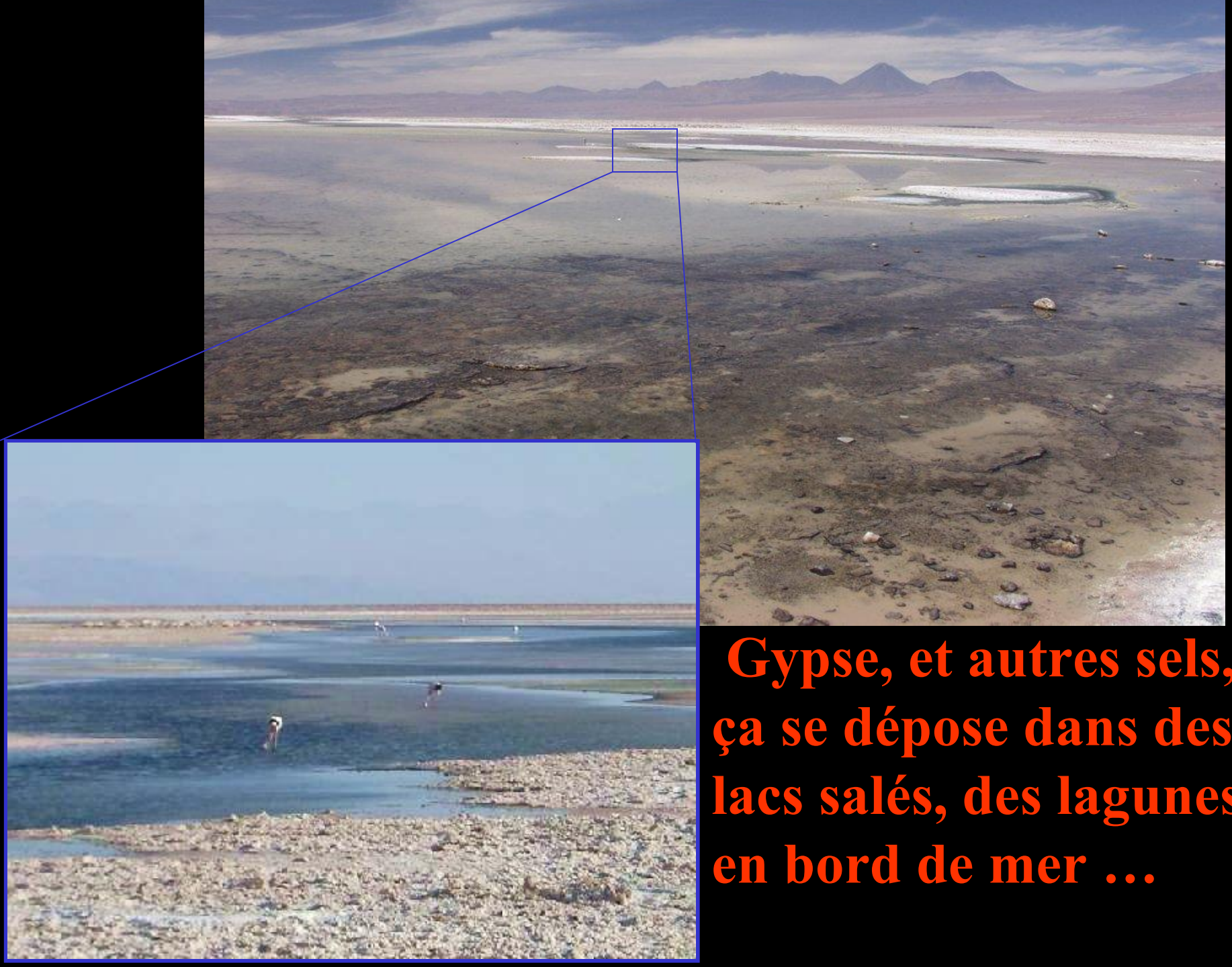

Gypse, et autres sels, ça se dépose dans des lacs salés, des lagunes en bord de mer …

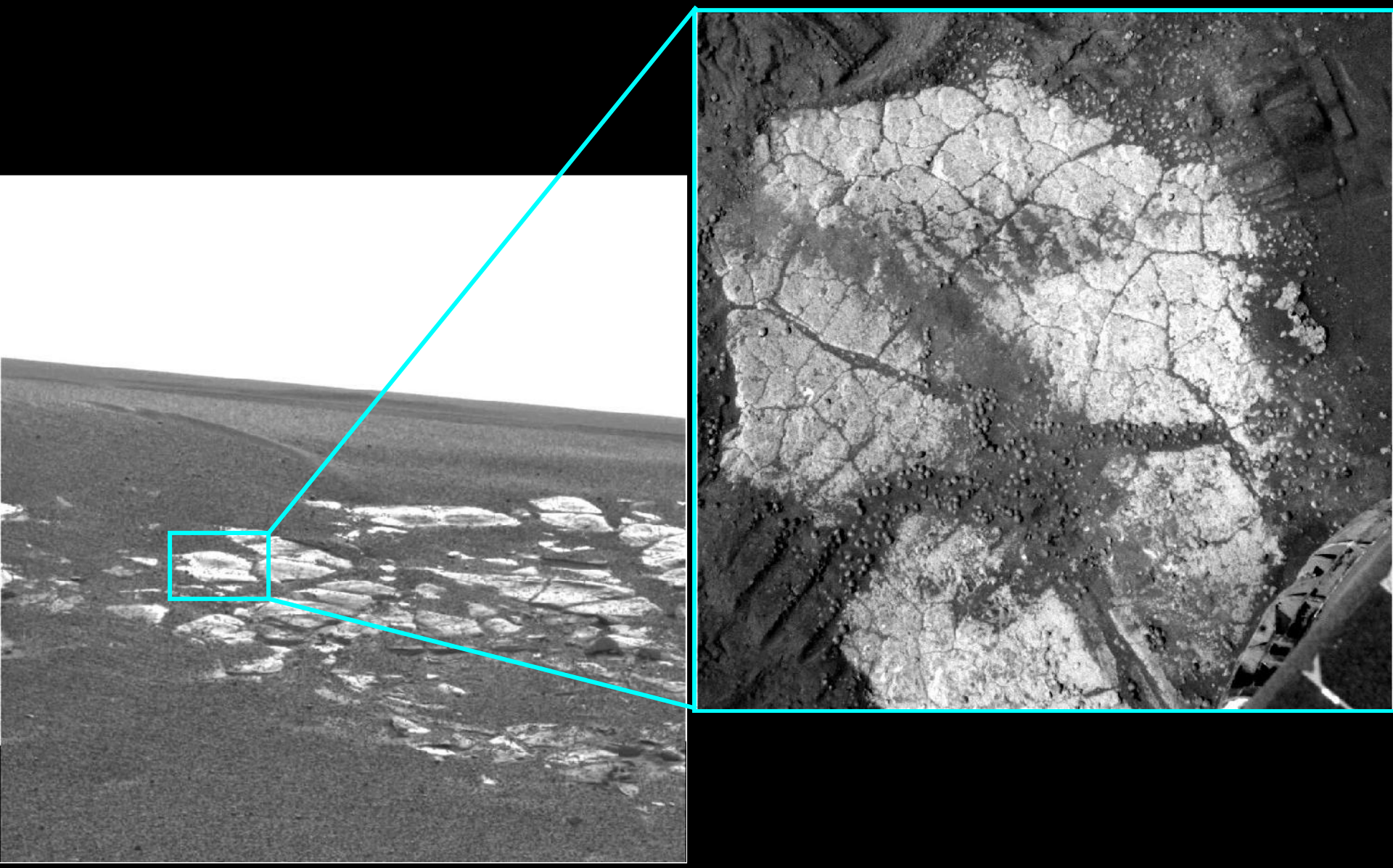

Allons voir maintenant là où l'on voit les couches « par dessus » !

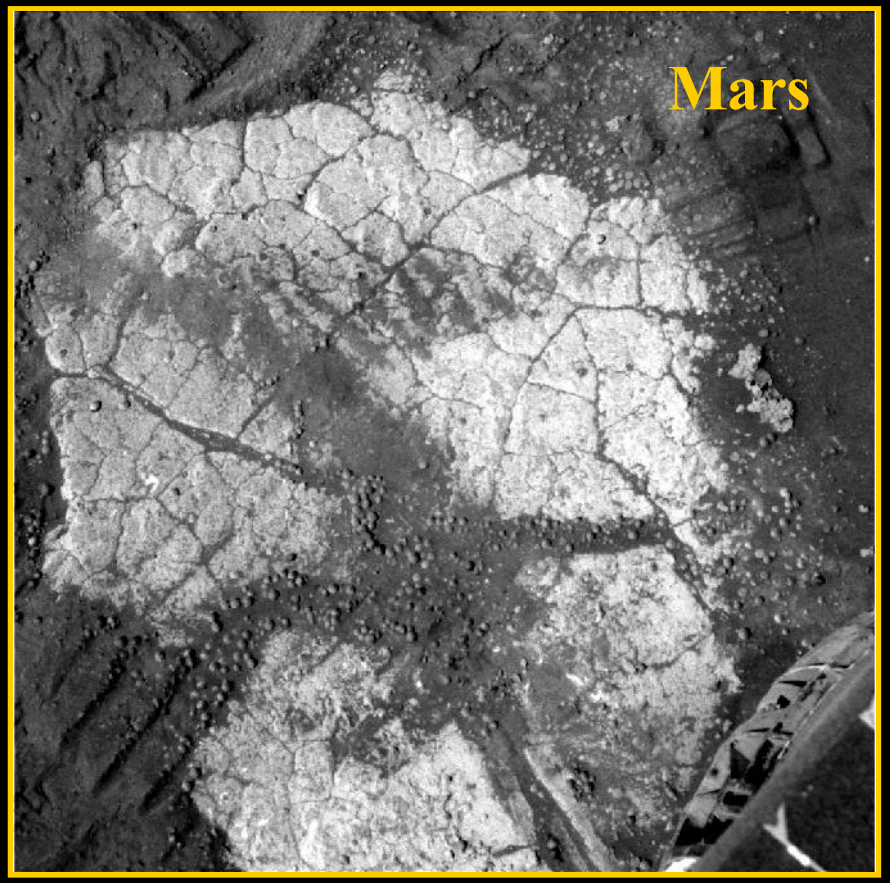

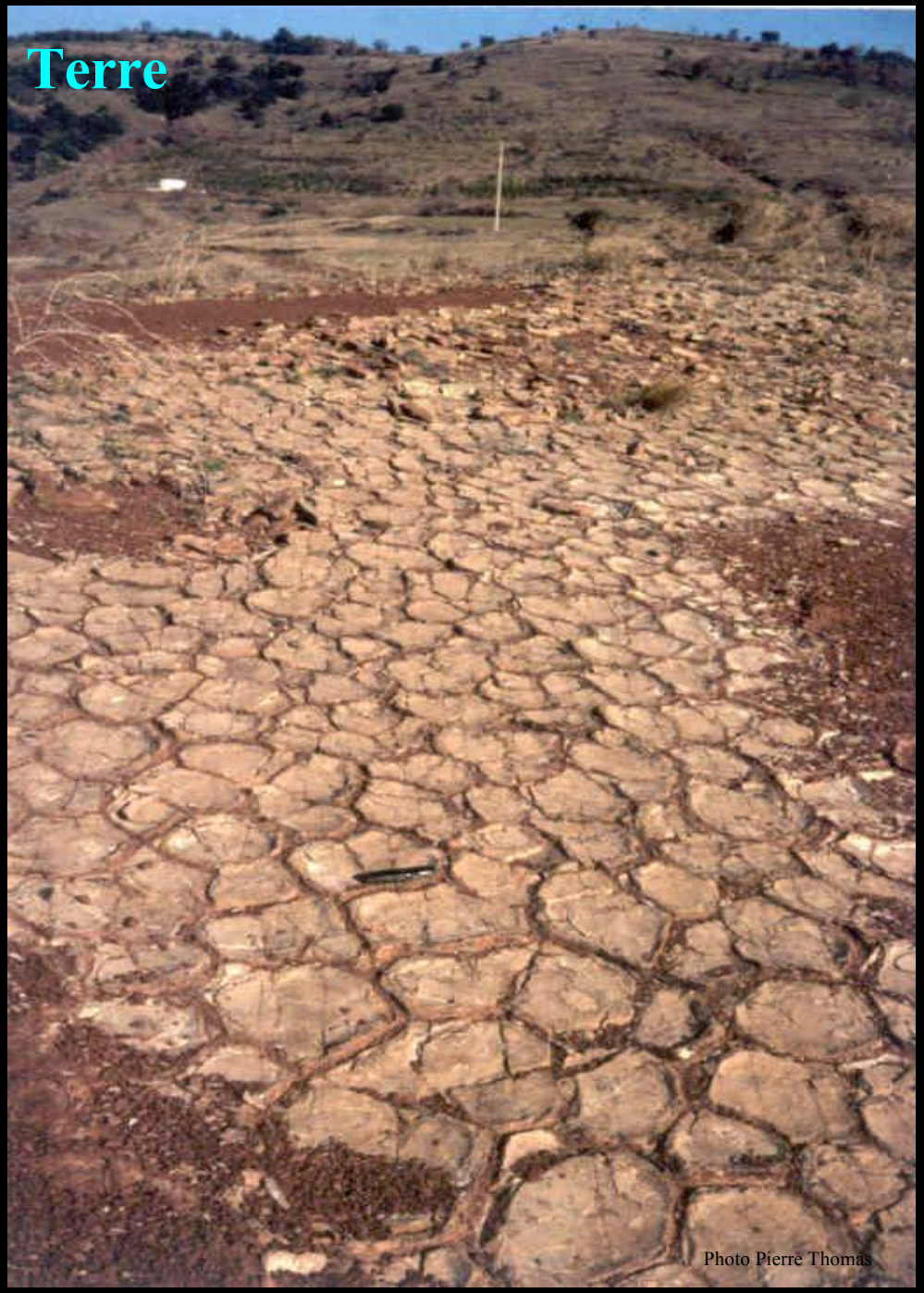

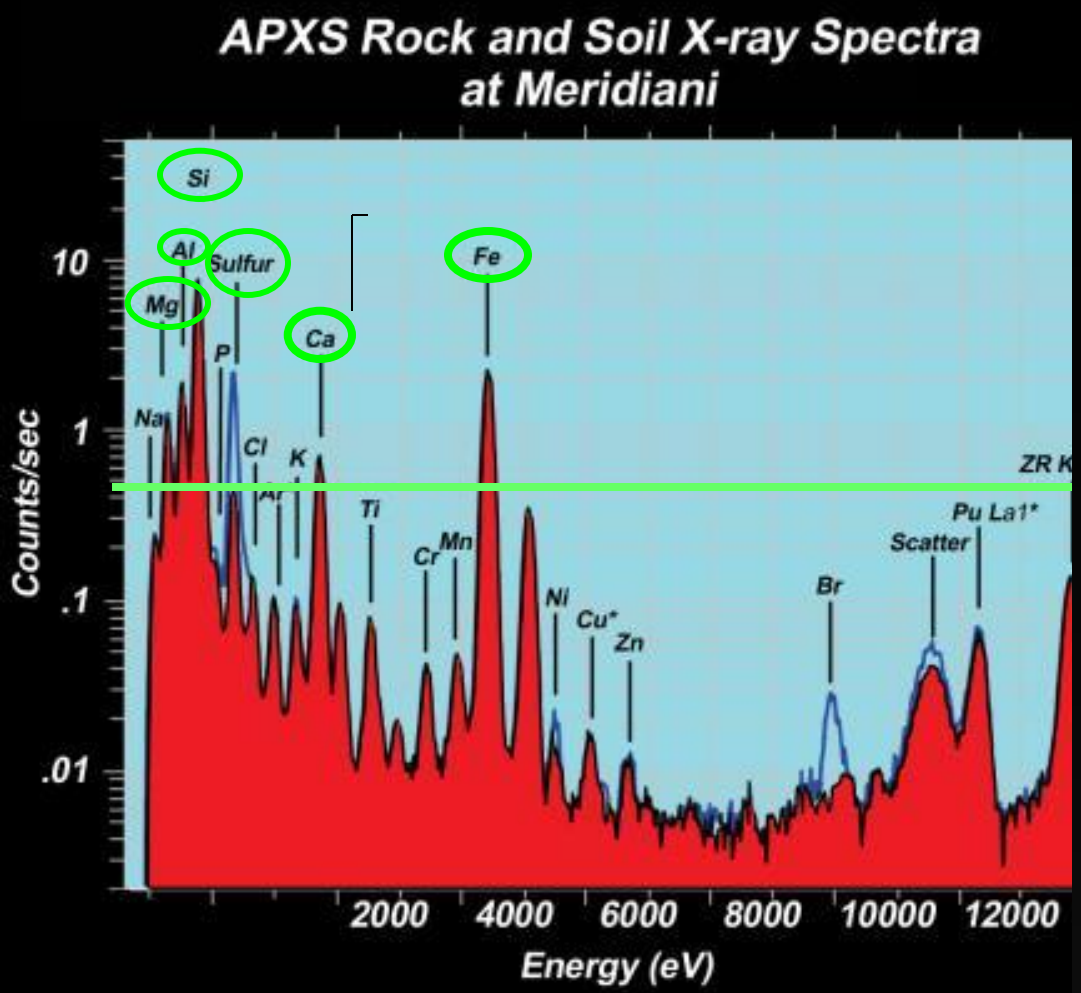

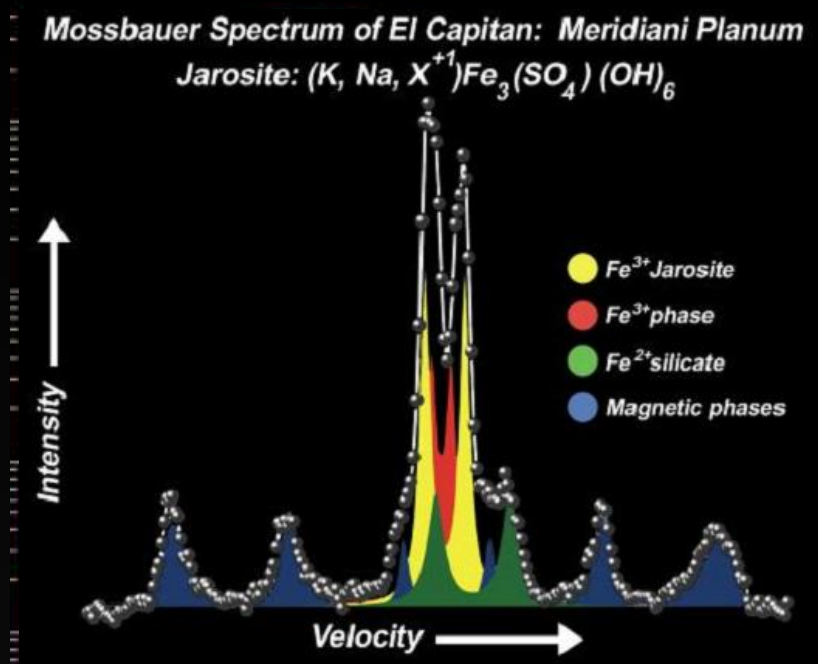

Certaines de couches, vues de dessus, présentent un réseau de fentes polygonales, comme une argile qui se rétracte ! Et sur Terre, ces fentes de rétractions se font en général par dessiccation !

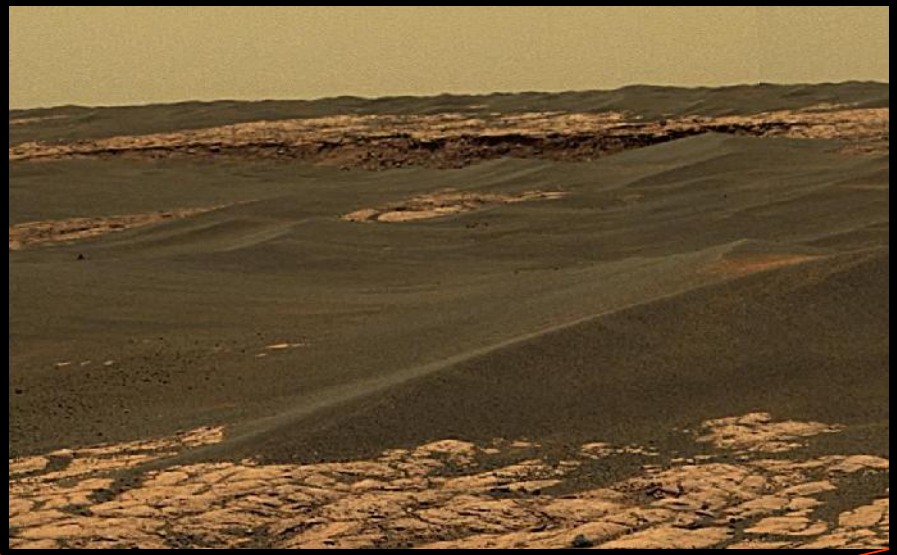

Analyse chimique globale : des alumino-silicates hydratés (argiles probables) riches en Fe, Mg, Ca et S. Analyse minéralogique : la roche « globale » contient de l'hématite (Fe_2O_3 ± hydraté), un sulfate potasso-ferrique hydraté …

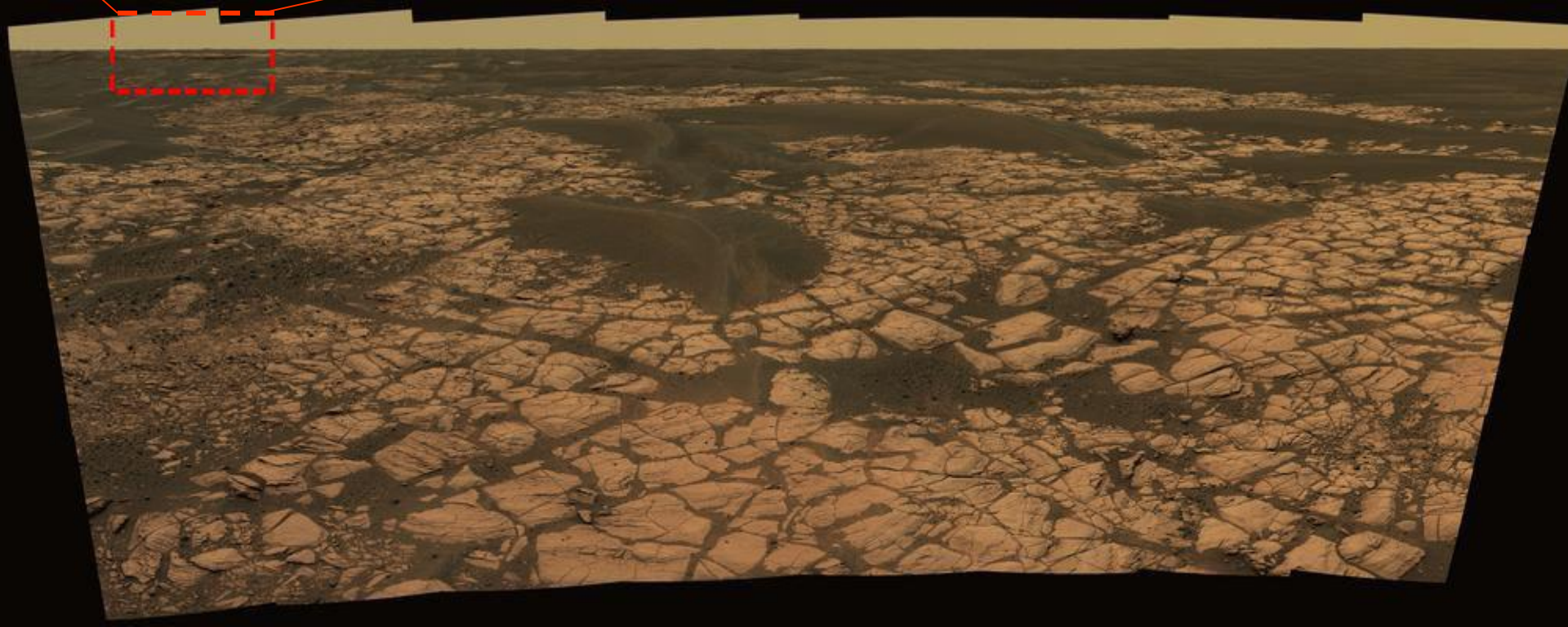

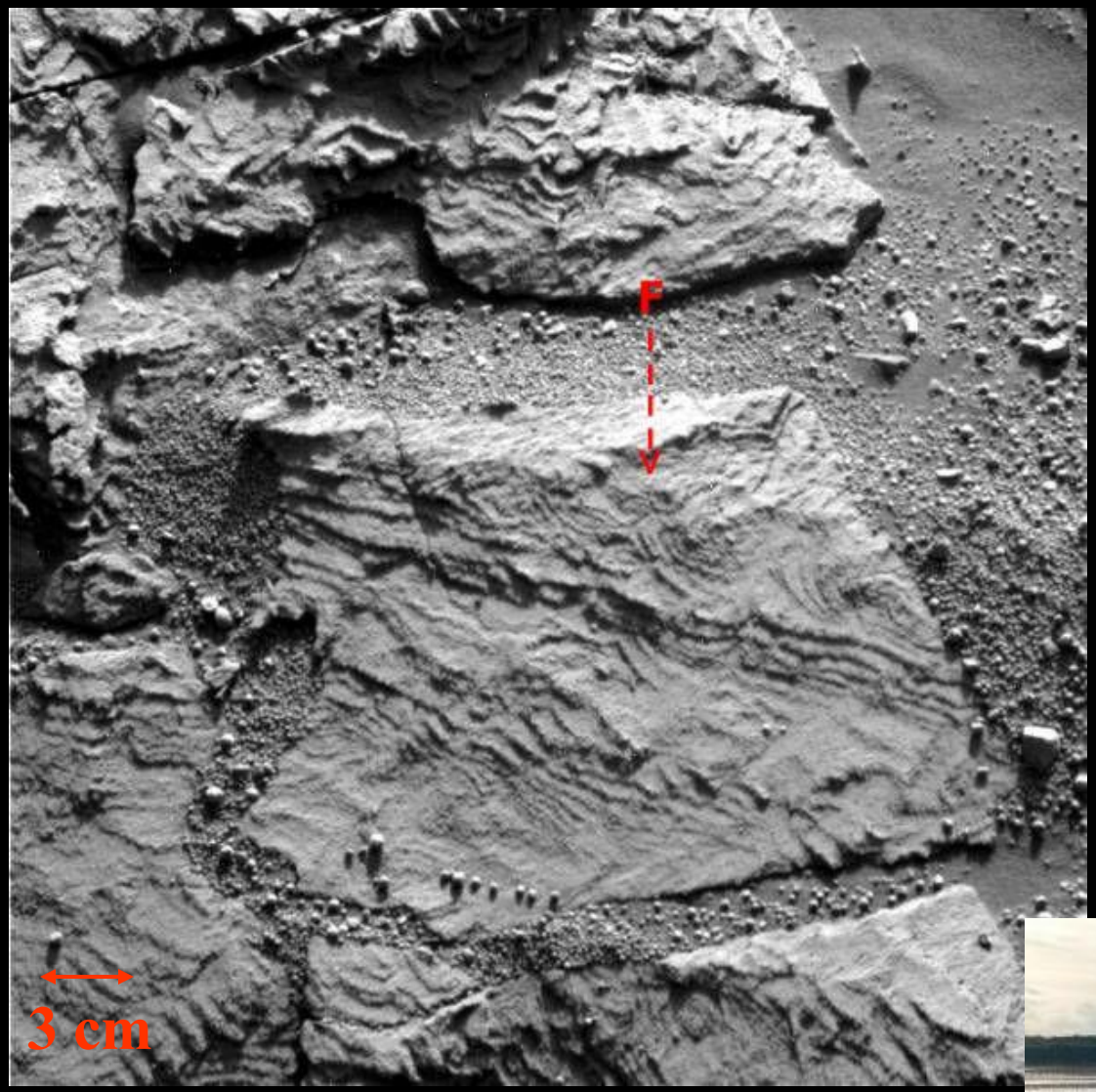

Après avoir quitté le cratère, Opportunity roule dans une plaine où les fentes de retrait (dessiccation ?) semblent être la règle.

Dans ce secteur, vues en section, les strates sont parfois « festonnées ».

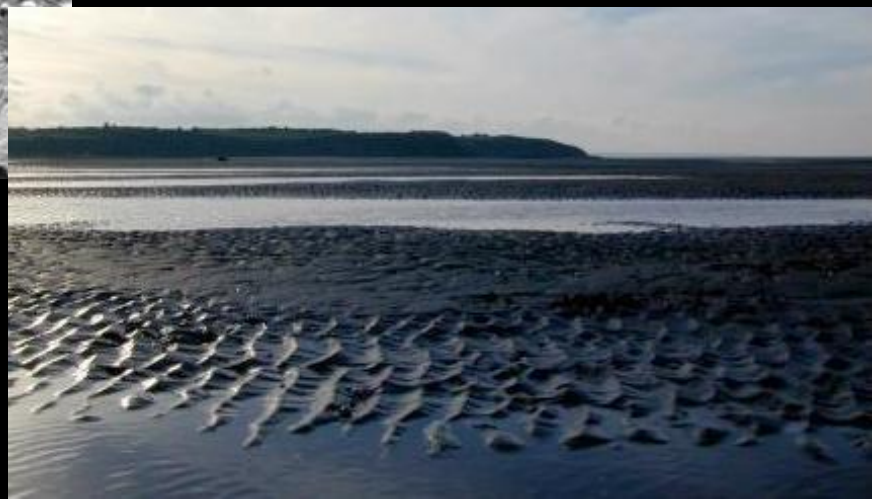

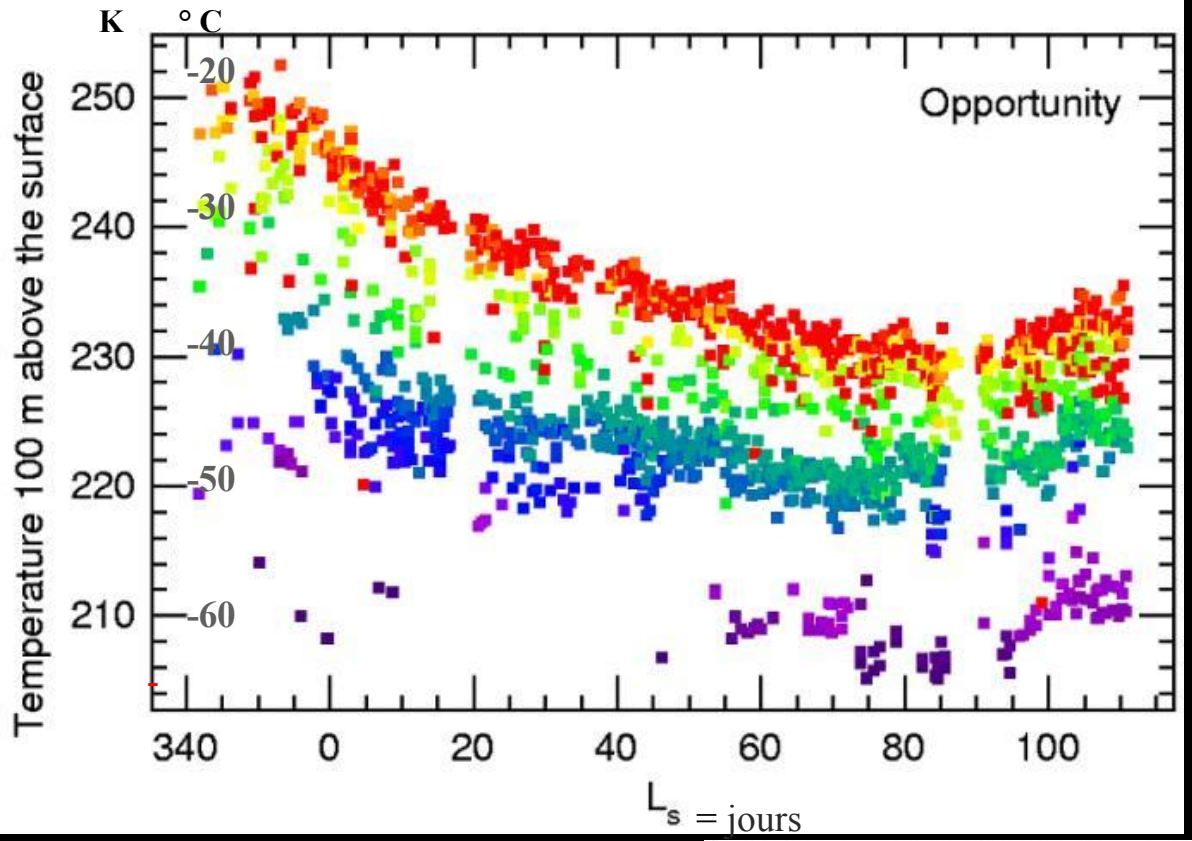

Sur Terre, de tels festons, symétriques, indiquent que la boue s'est déposée dans de l'eau clapottante, sous une profondeur d'eau de quelques cm

Opportunity fait également de la météo.

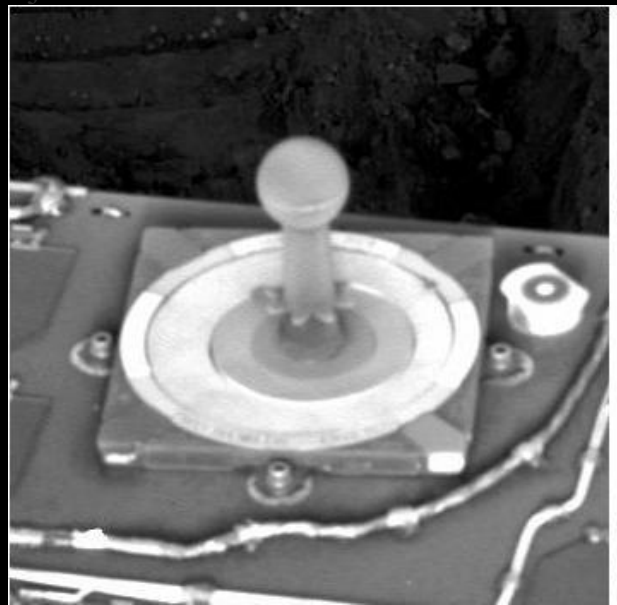

A gauche, les variations de température, sur 6 mois

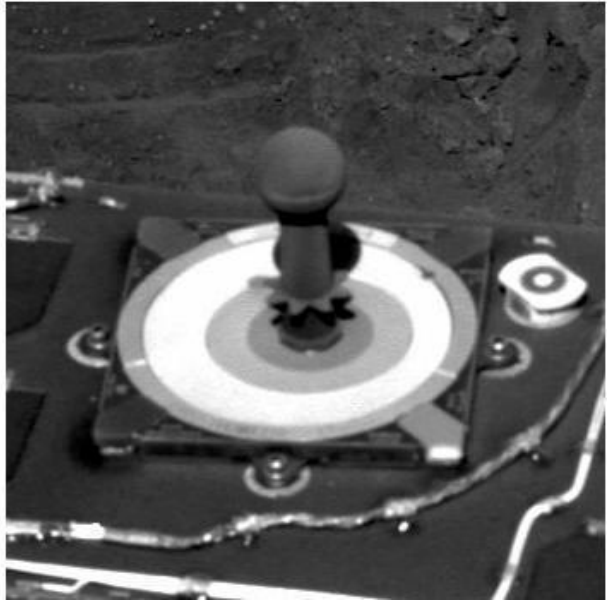

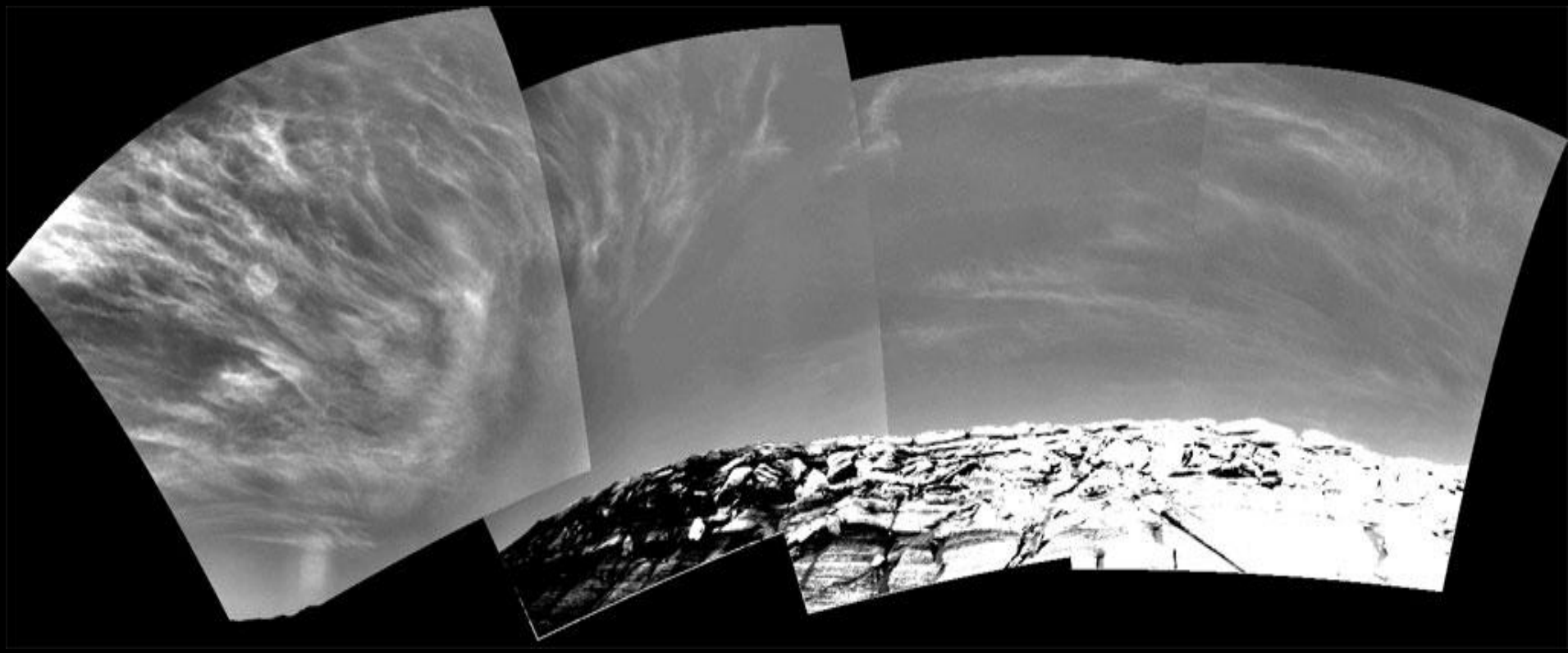

La nuit, le robot se recouvre de givre d'H20 ; le matin, ce givre se sublime

En général, il fait beau ; mais il arrive qu'il y ait des nuages, qui ressemblent à des cirrus (nuages formés de micro-cristaux de glace).

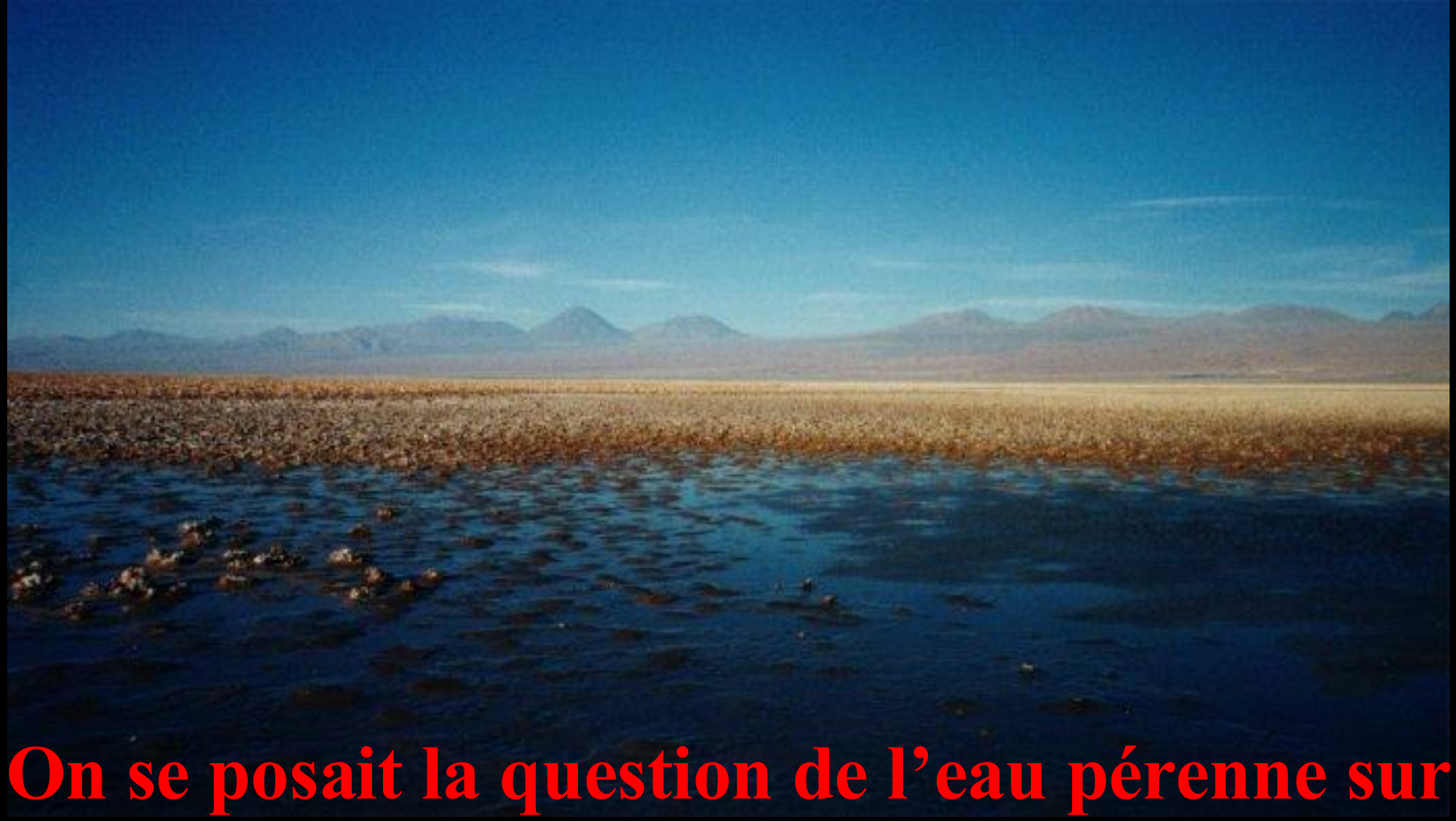

Et maintenant, Opportunity commence à descendre dans un cratère de 80 m de profondeur .

Attendons des nouvelles !

On se posait la question de l’eau pérenne sur Mars. La réponse est : il y en a eu, un certain temps … et peut-être même plus encore ! Suite dans les années qui viennent !

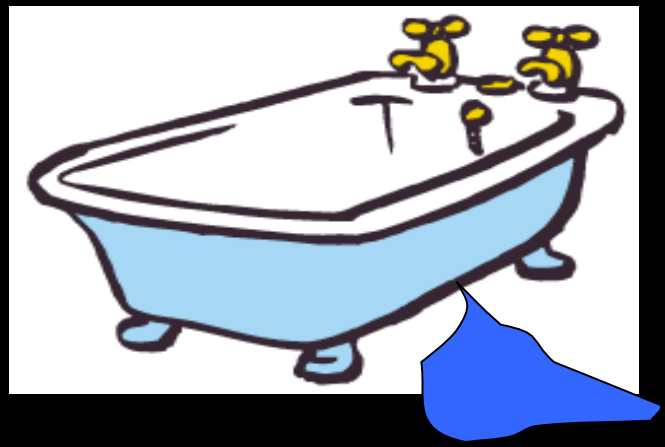

Pourquoi n'y en a t'il plus d'H2O liquide en surface aujourd'hui ? La faible gravité et l'absence de champ magnétique fait que Mars perd lentement son atmosphère. Mars « fuit ». Pression, effet de serre et température baissent.

***De 4,5 à 3,8-3,5 Ga, il y avait de l'eau liquide pérenne à la surface de Mars.**

***Entre 3,5 et 3, période de transition.**
Il y en avait plus ou moins en fonction de l'intensité du volcanisme qui fourni du CO2 et de l'effet de serre.

***Depuis 3 Ga, il n'y en a plus, sauf exceptionnellement quand le soleil tape dure sur les pentes bien exposées.**

***Mais il en reste beaucoup dans le sous-sol, gelée près de**

Après Mars, les astéroïdes, dont les météorites sont des fragments.

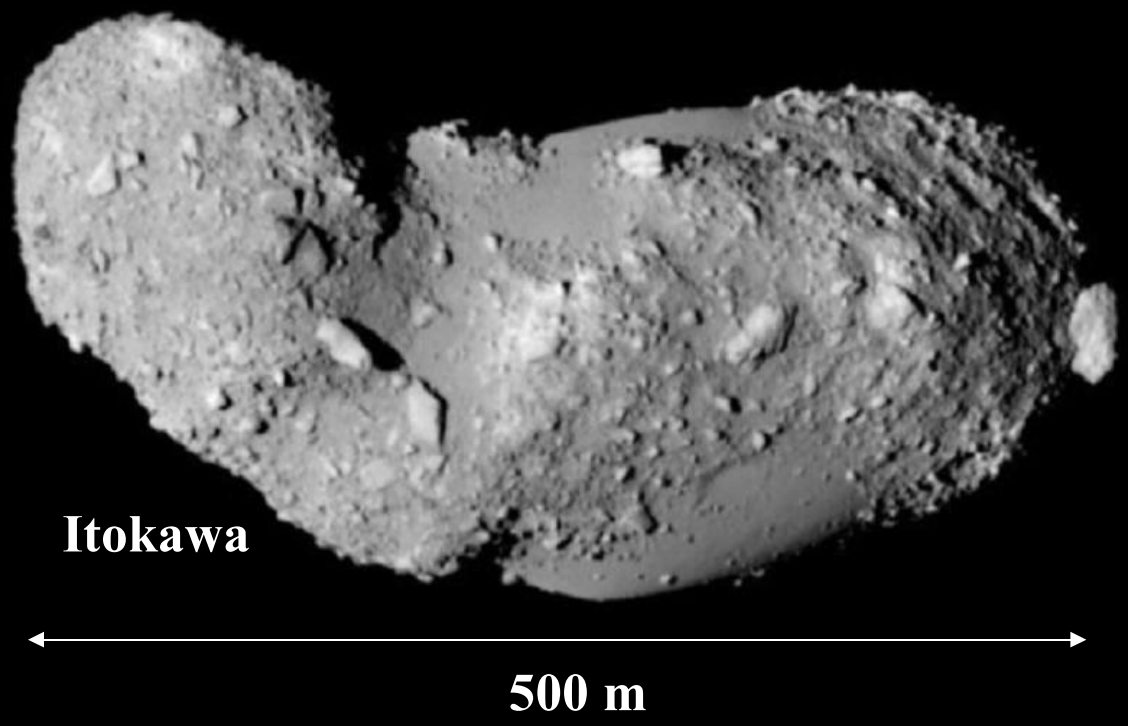

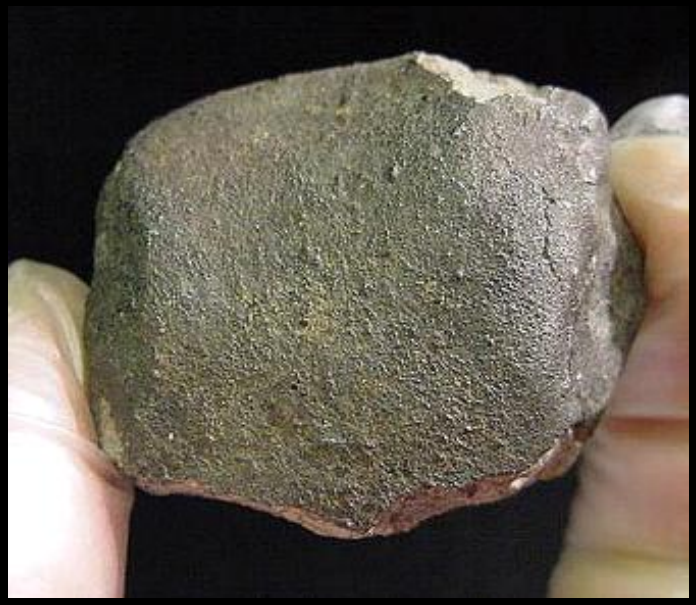

Et les météorites sont des roches contenant un peu d'eau (le maximum, 10% d'H20)

L'eau dans les météorites C. Il y en a jusqu'à 10%, inclus dans des minéraux hydroxylés. Ces météorites se sont formées (ou ont été altérées) en présence d'H2O, à T < 300°C

Image TEM:
Smectite (argile) et serpentine

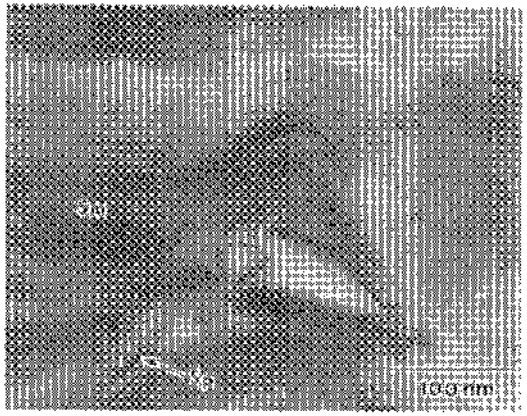

Veines de phosphates dans la chondrite d'Orgueil

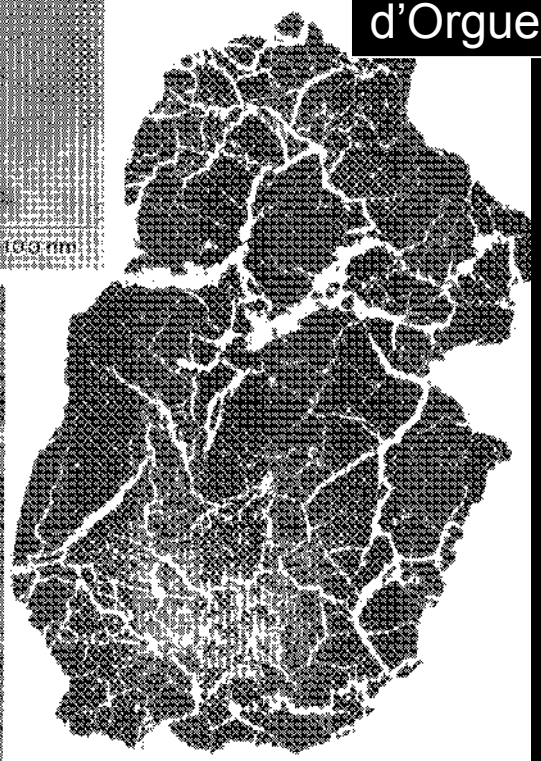

Spherules de magnetite, oxyde de fer

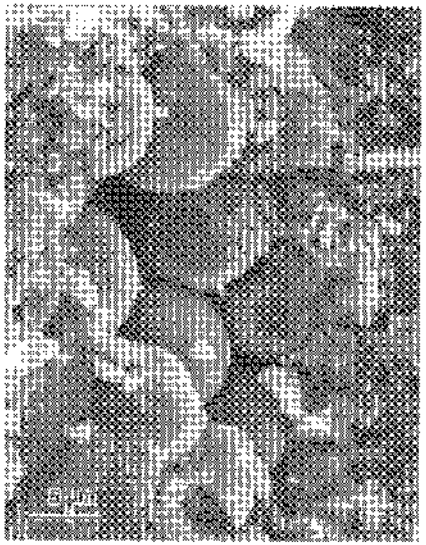

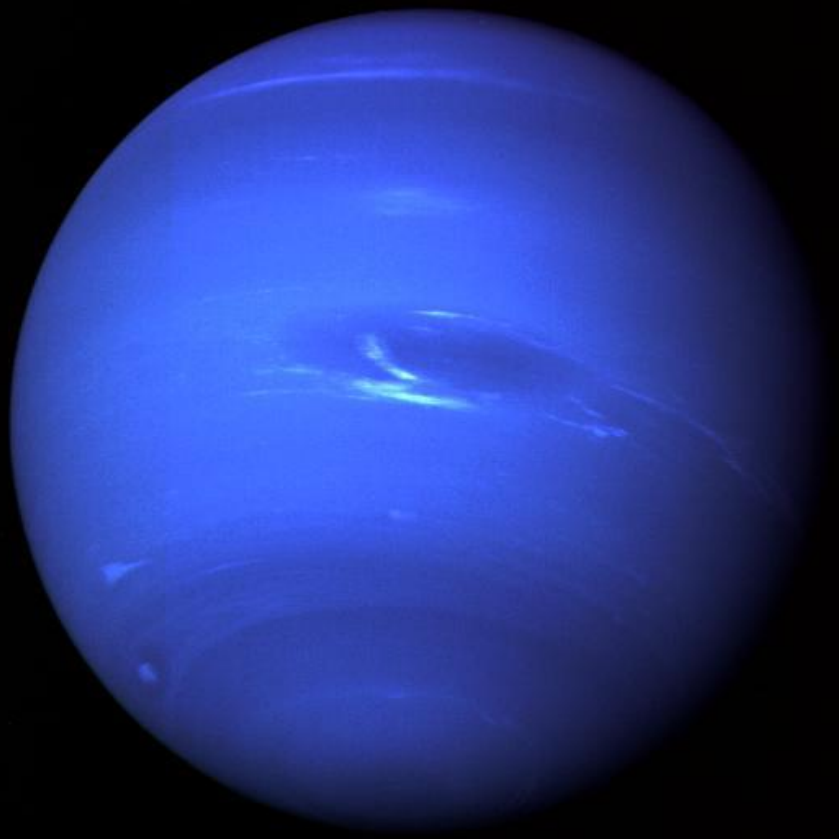

Au delà des astéroïdes, les 4 planètes géantes

Caractéristiques de la surface supérieure des nuages	
Pression atmosphérique	70 kPa
Hydrogène H_2	>81 %
Hélium He	>17 %
Méthane CH_4	0,1 %
Eau H_2O (vapeur)	0,1 %
Ammoniac NH_3	0,02 %
Éthane C_2H_6	0,0002 %
Hydrure de phosphore PH_3	0,0001 %
Sulfure d'hydrogène SH_2	<0,0001 %

Elles sont faites majoritairement d'H et He (99% dans le cas de Jupiter et Saturne). Mais en leur cœur, il y a un noyau gros comme plusieurs Terres, fait de fer + silicates + glaces. Je n'en parlerai pas plus que cela.

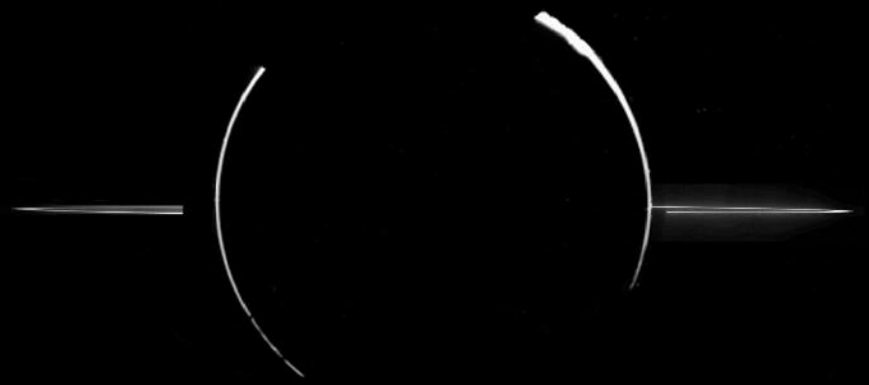

Jupiter

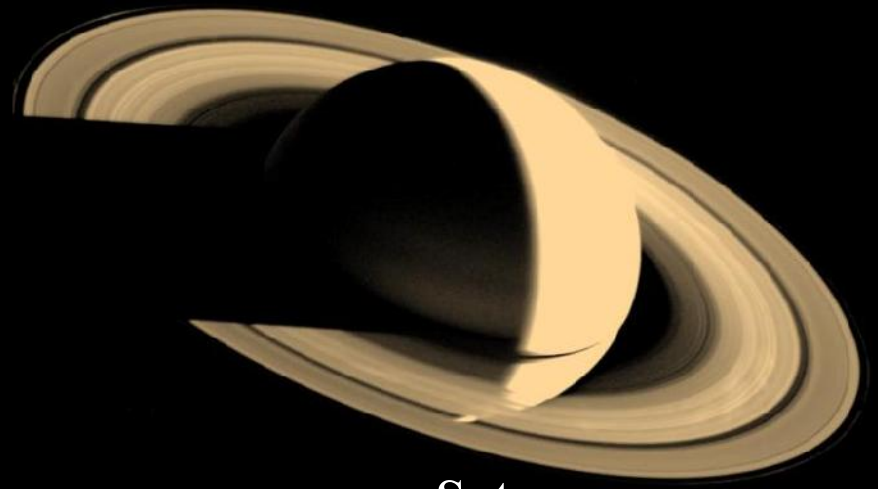

Saturne

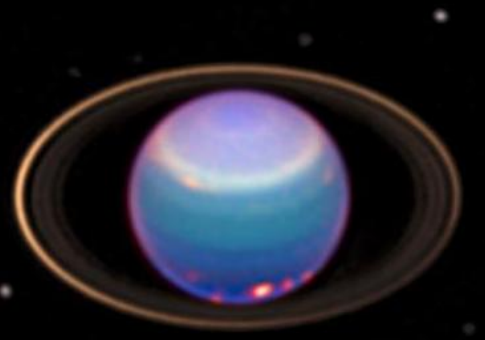

Uranus

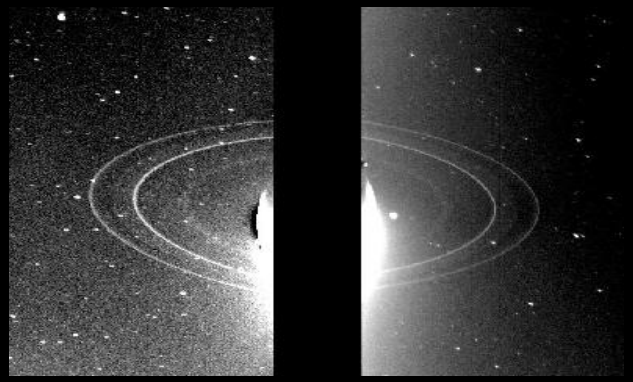

Neptune

Les planètes géantes ont toutes des anneaux.
Regardons rapidement les plus beaux,
ceux de Saturne, découverts en 1669.

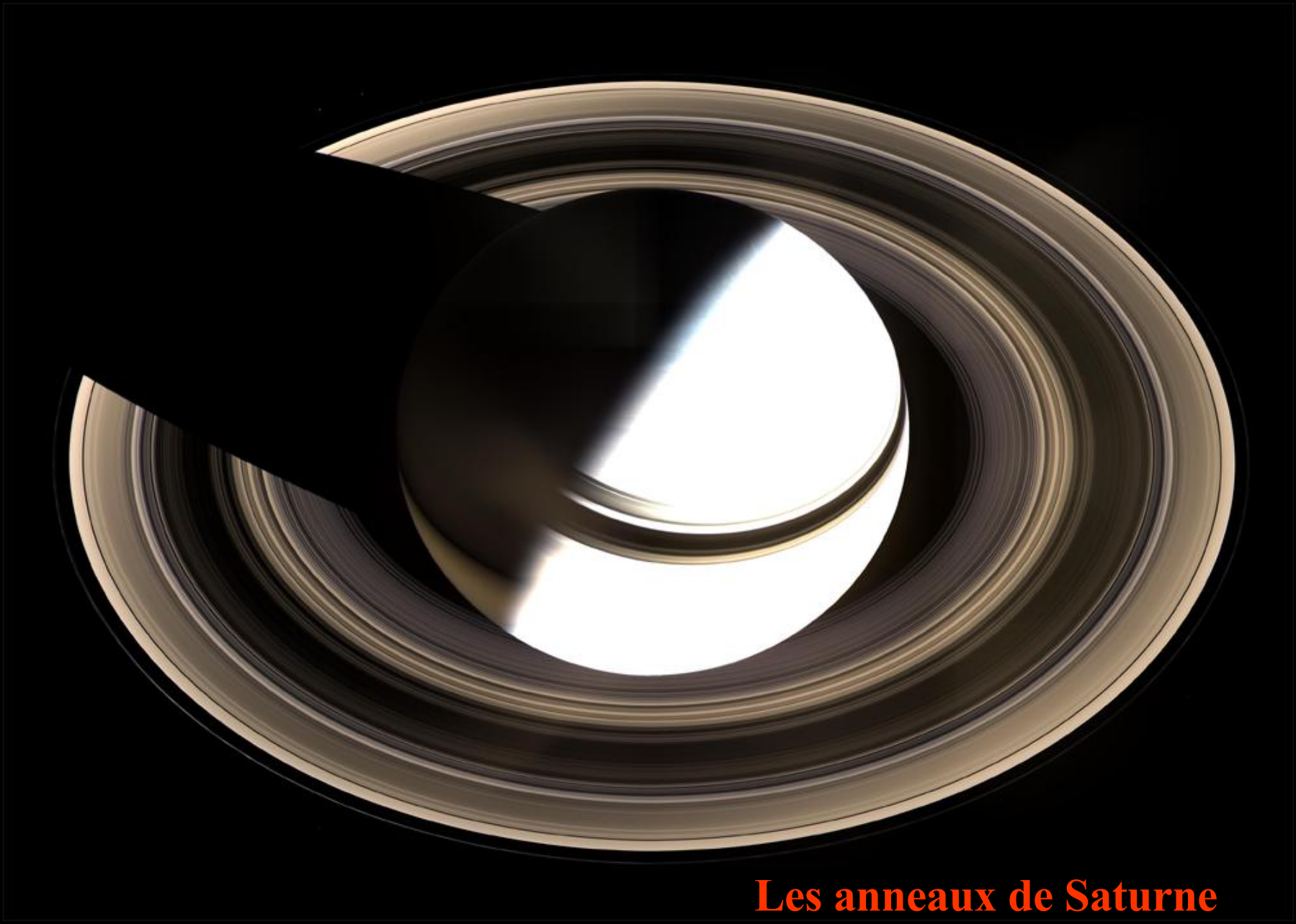

Les anneaux de Saturne dans toute leur majesté

Une proposition originale quand à l'origine des anneaux de Saturne

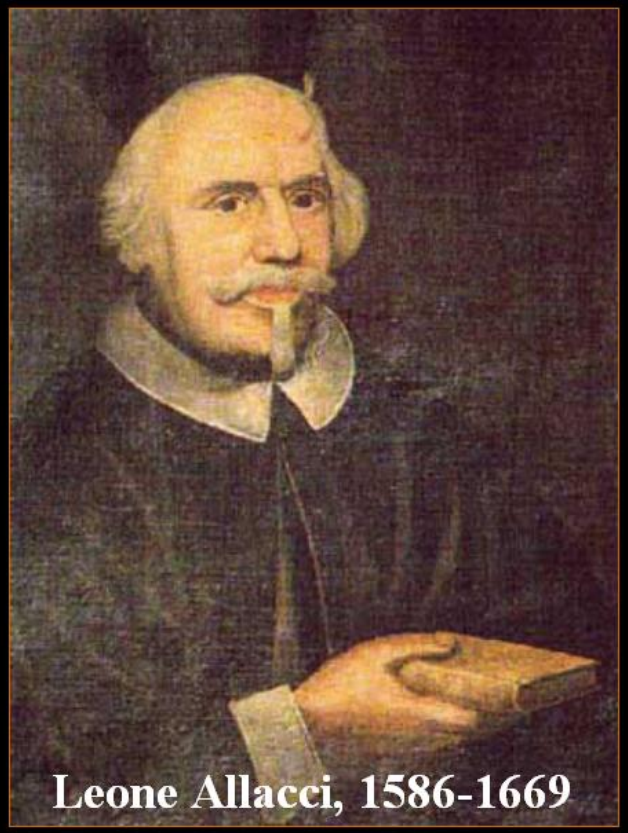

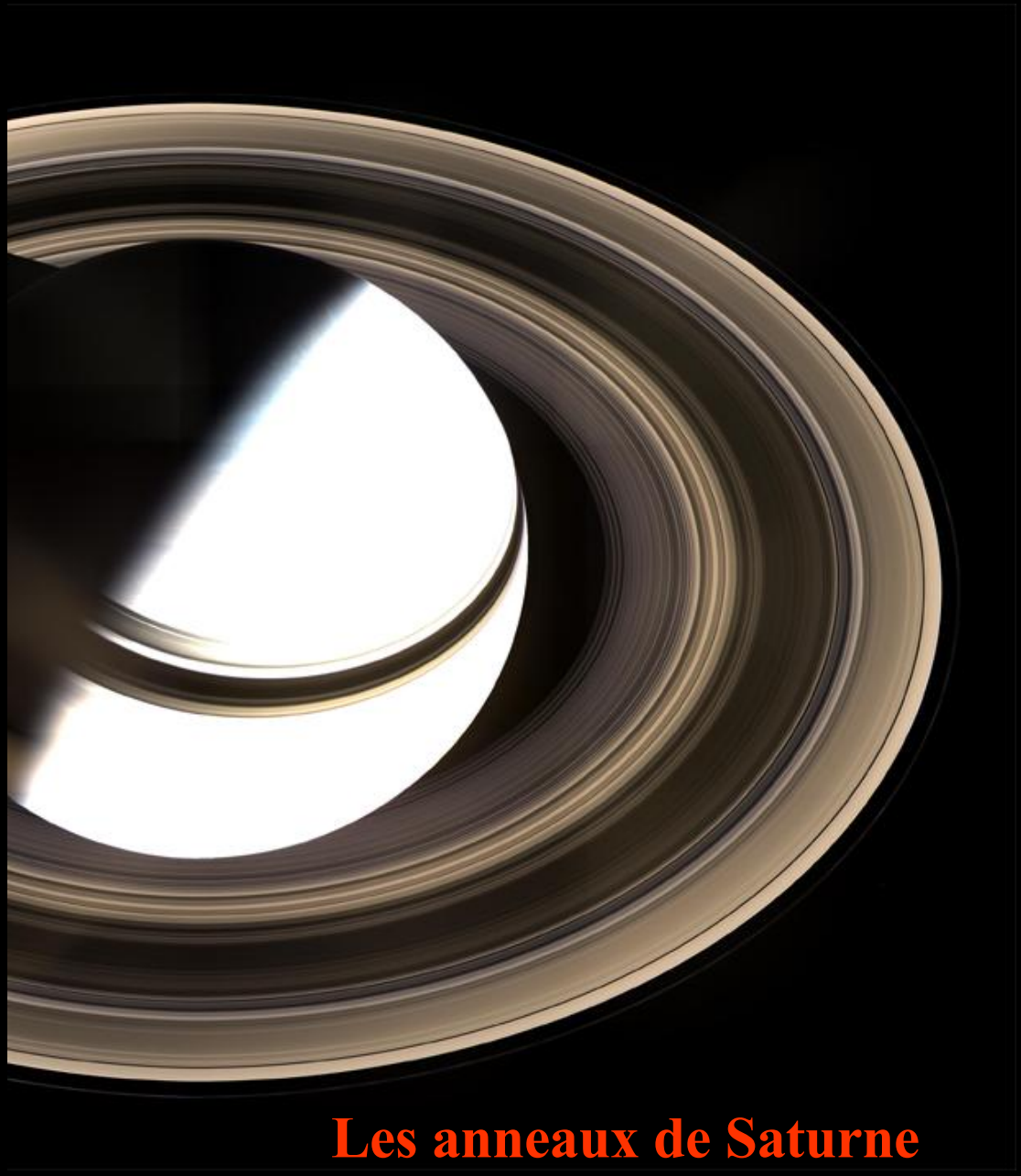

Les anneaux de Saturne dans toute leur majesté

Une proposition originale quand à l'origine des anneaux de Saturne

Of all his works, however, perhaps his most famous today is a minor essay *De Praeputio Domini Nostri Jesu Christi Diatriba* ("Discussion concerning the Prepuce of our Lord Jesus Christ"), which appears humorous to many modern readers. In this essay he speculated that the Holy Prepuce (Foreskin) may have ascended into Heaven at the same time as Jesus himself and might have become the rings of Saturn (then-recently observed).

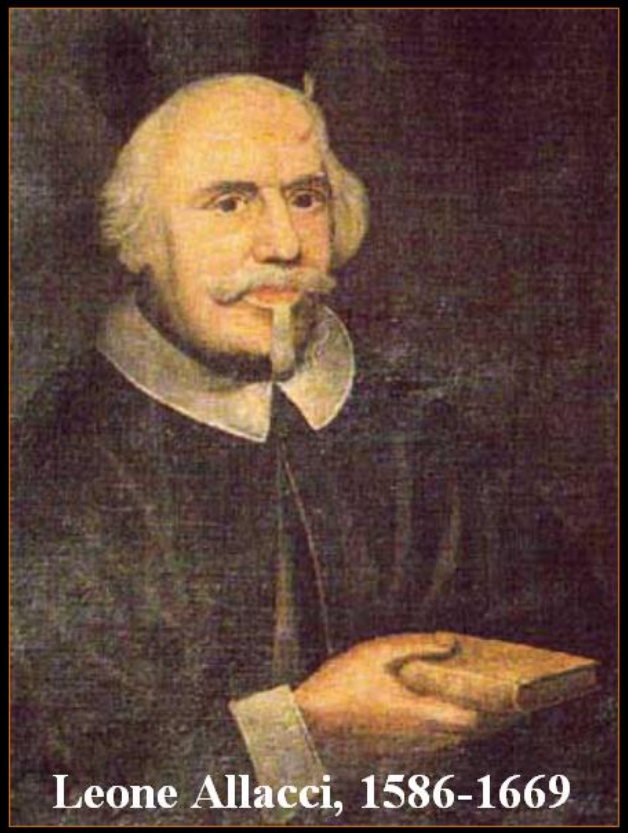

Leone Allacci, 1586-1669

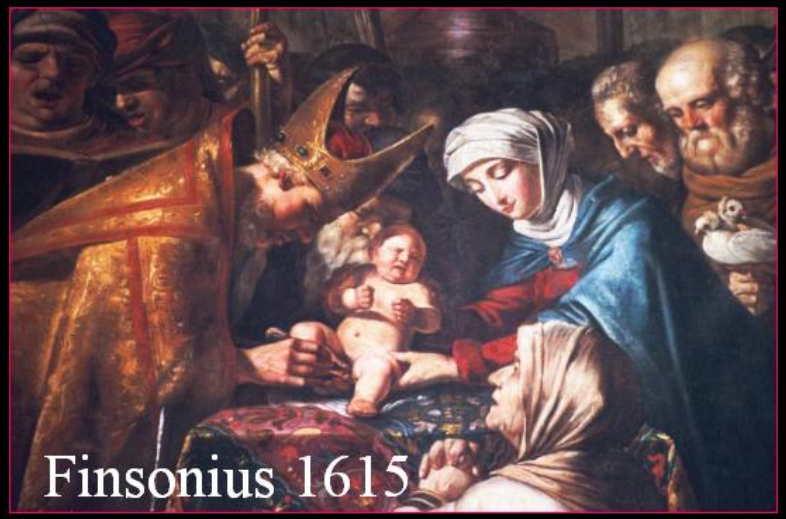

Finsonius 1615

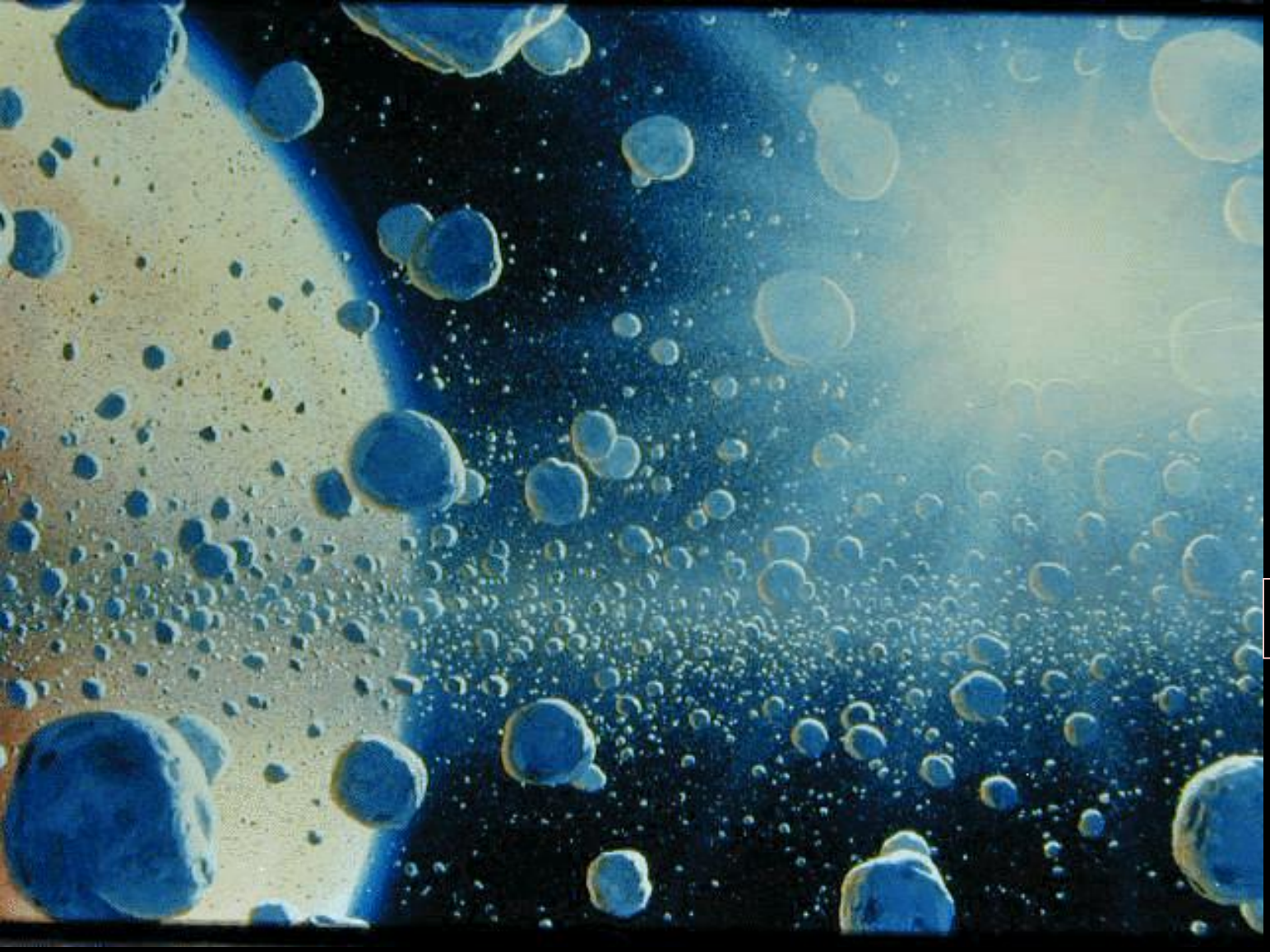

Dessin d'artiste représentant les anneaux vus de l'intérieur

T = -200°C

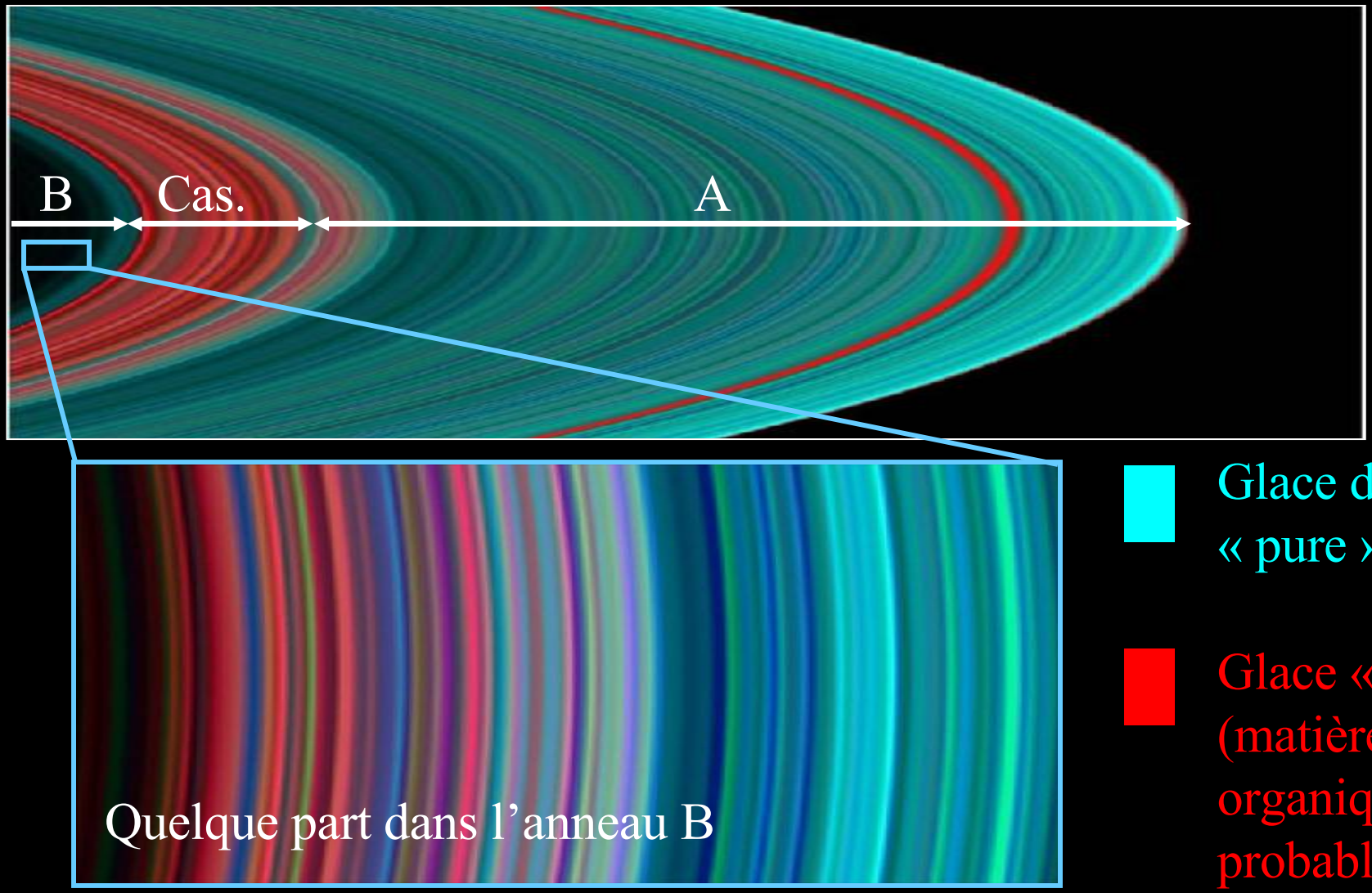

Ce qu'on pense maintenant des anneaux de Saturne : une multitude de blocs et poussières, chaque bloc et chaque poussière se comportant comme un satellite

Glace d'eau « pure »

Glace « sale » (matière organique probable)

Cassini a pu analyser spectralement la composition chimique des anneaux : c'est de la glace d'H2O, sale. Mais quelle est l'origine de ce « non mélange » extraordinaire ??

Jupiter, 11 fois le diamètre de la Terre

T = - 150°C à – 200 °C

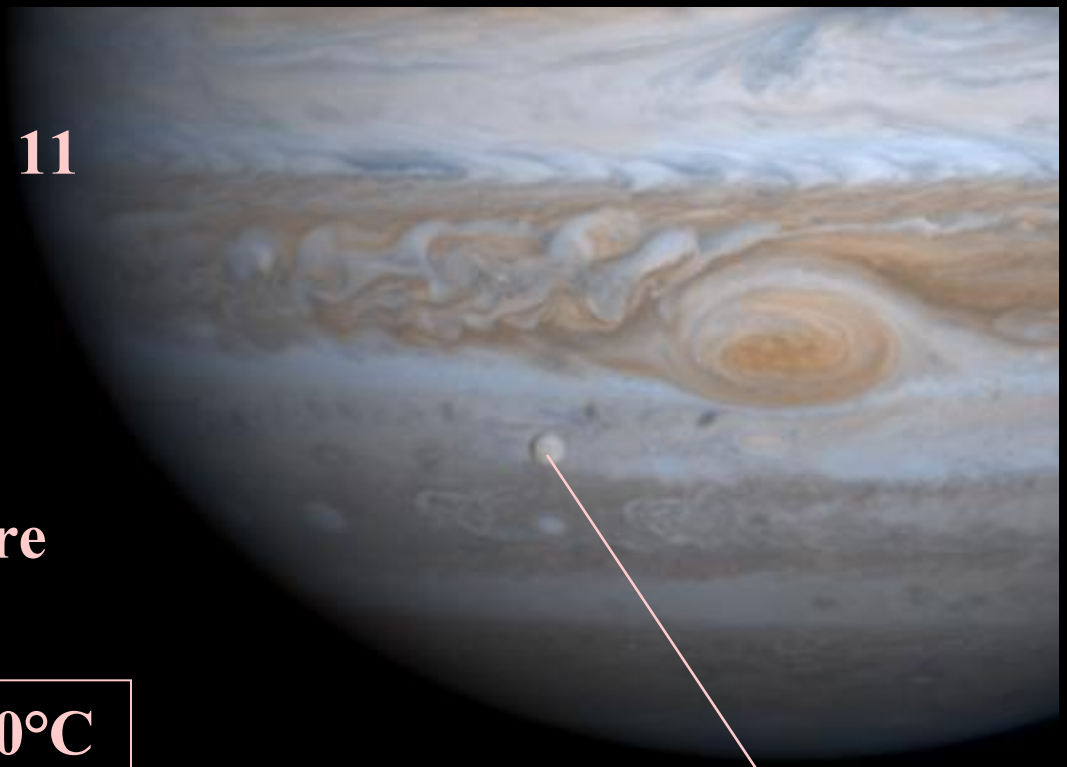

Europe (taille de la Lune)

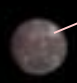

Callisto (1,5 fois la Lune)

Les planètes géantes ont des satellites, 17 « gros » et des dizaines de « petits ». Parmi leurs 17 satellites principaux, un n'est constitué que de roches (Io), un autre est constitué de roches recouvertes de glaces (Europe) et les 15 autres sont constitués majoritairement de glaces

D'abord, Europe, satellite de Jupiter, vu par Galiléo.

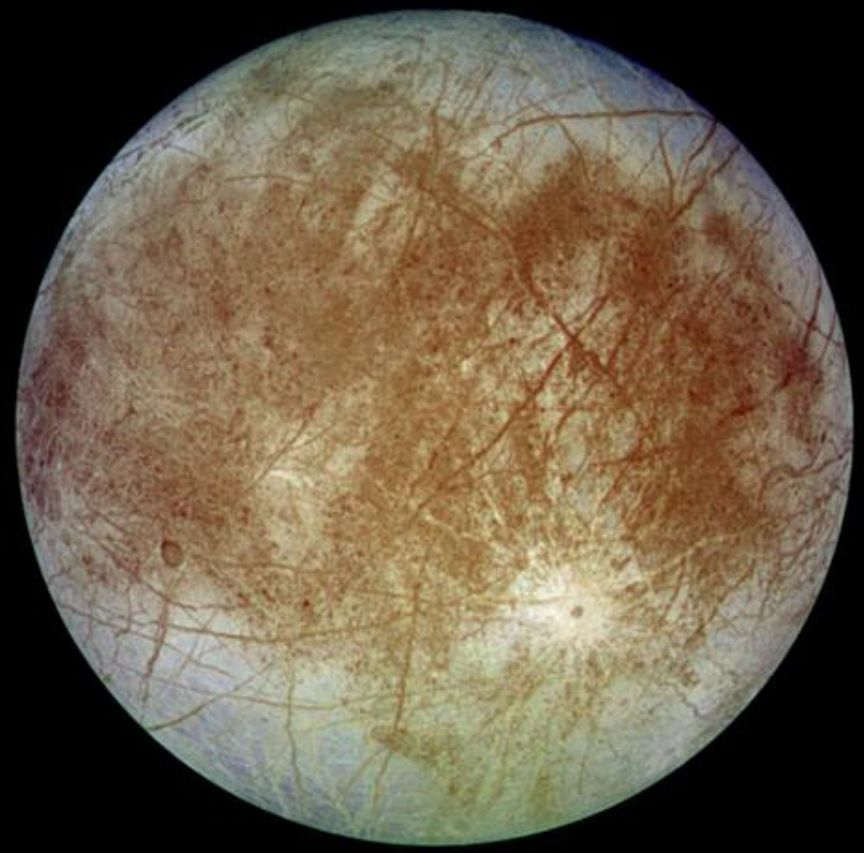

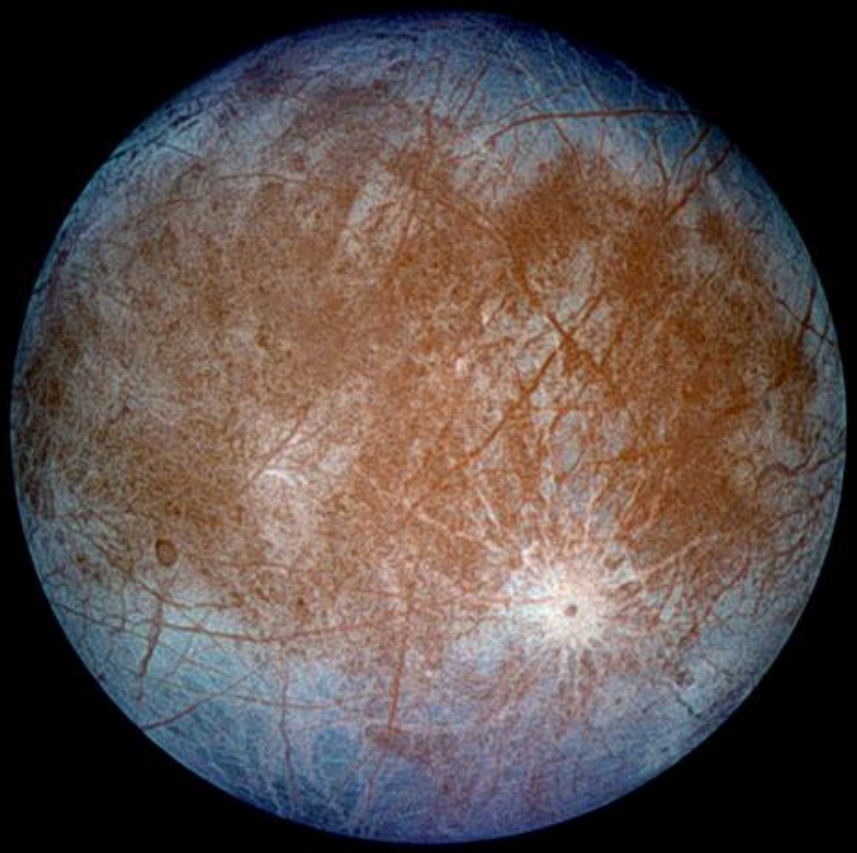

3000 km

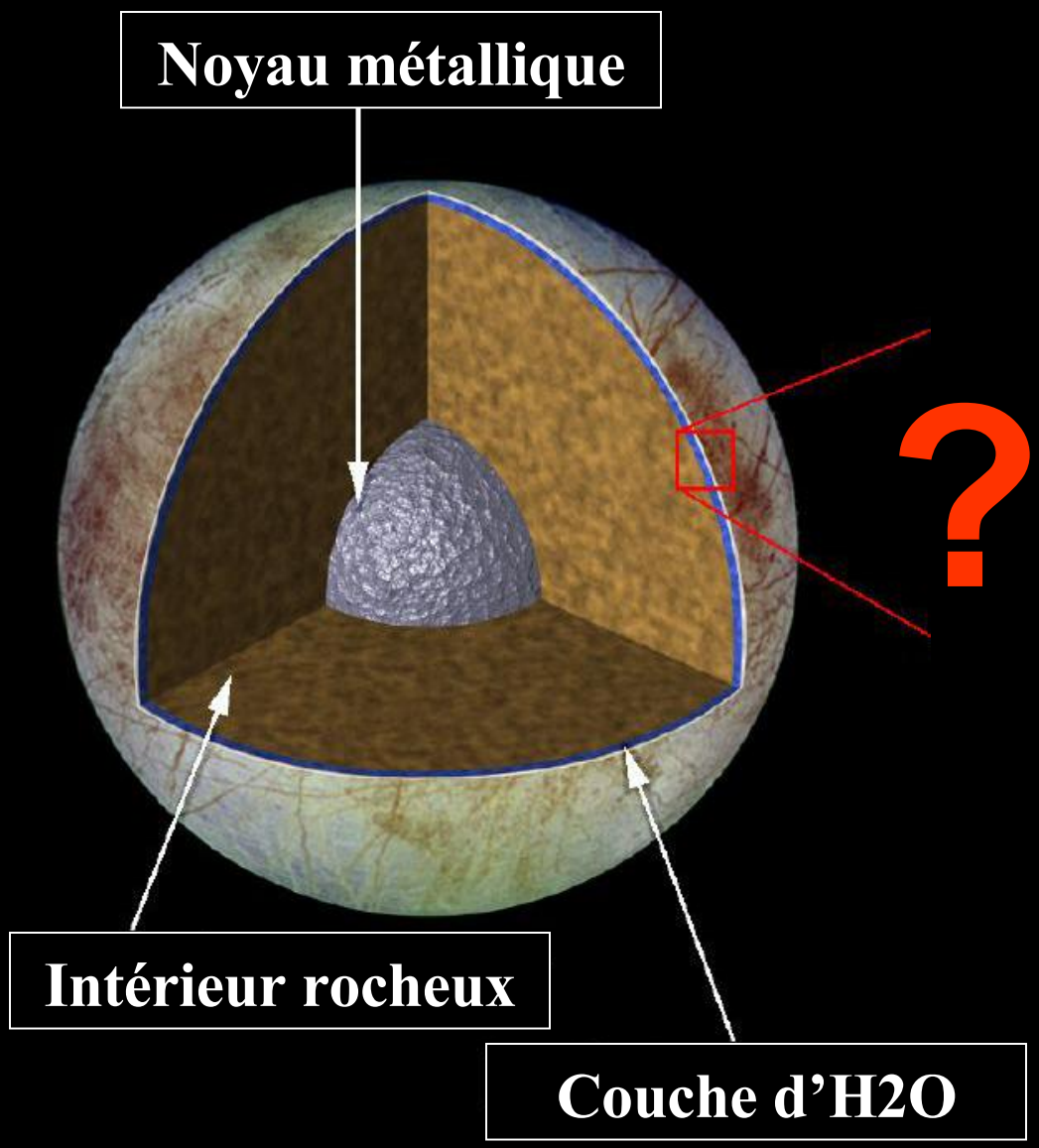

Europe.

La masse volumique (3 g/cm³) indique que c'est un corps identique à la Terre, recouvert d'un océan de 100 km d'épaisseur (Terre 3 km), mais cet océan est gelé, car il fait – 150°C en été au soleil)

Faisons une série de zooms sur Europe

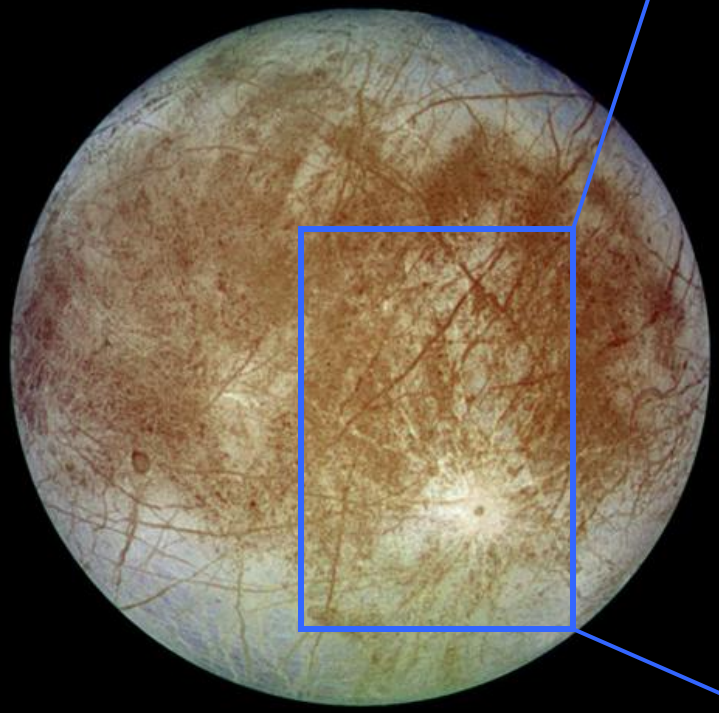

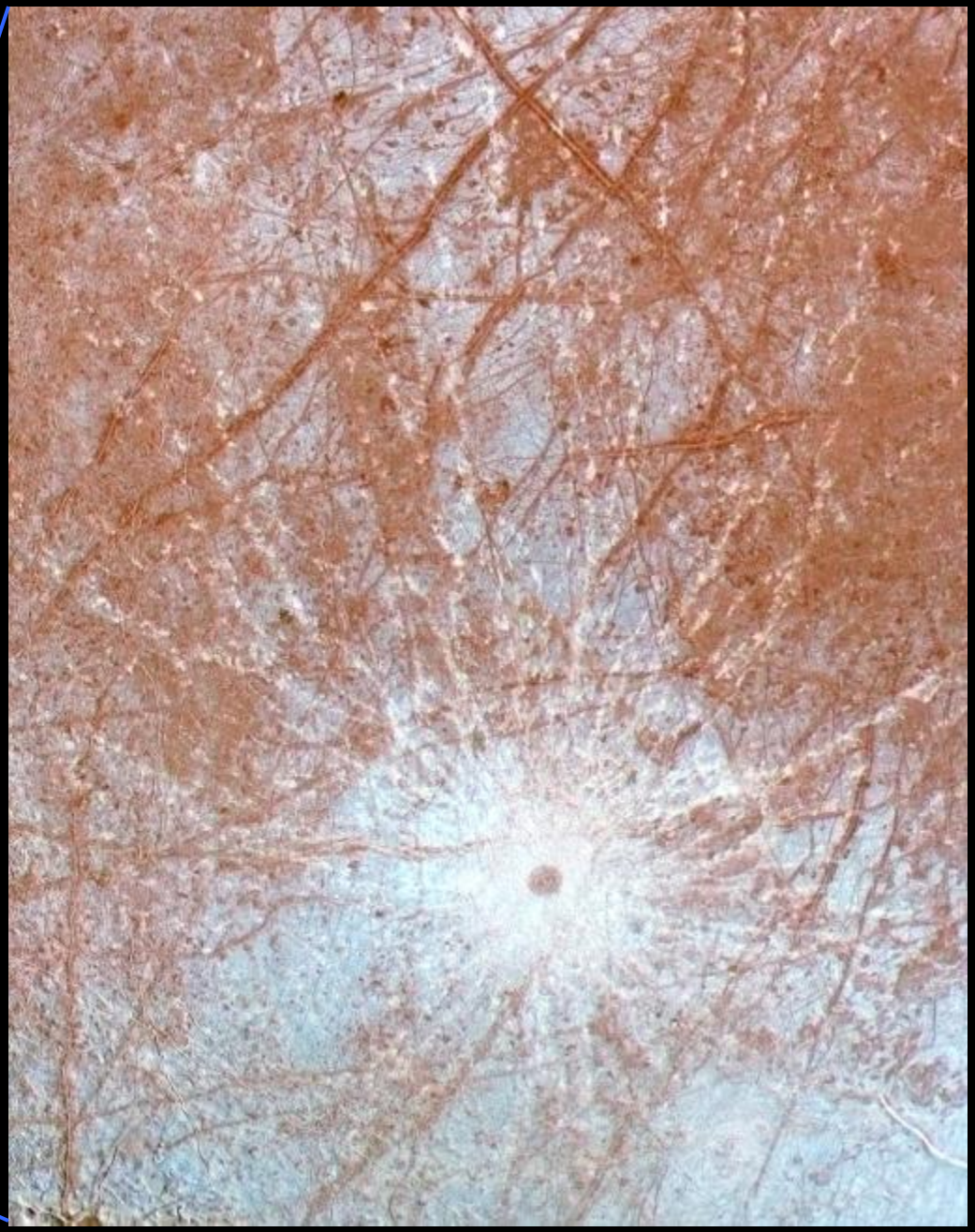

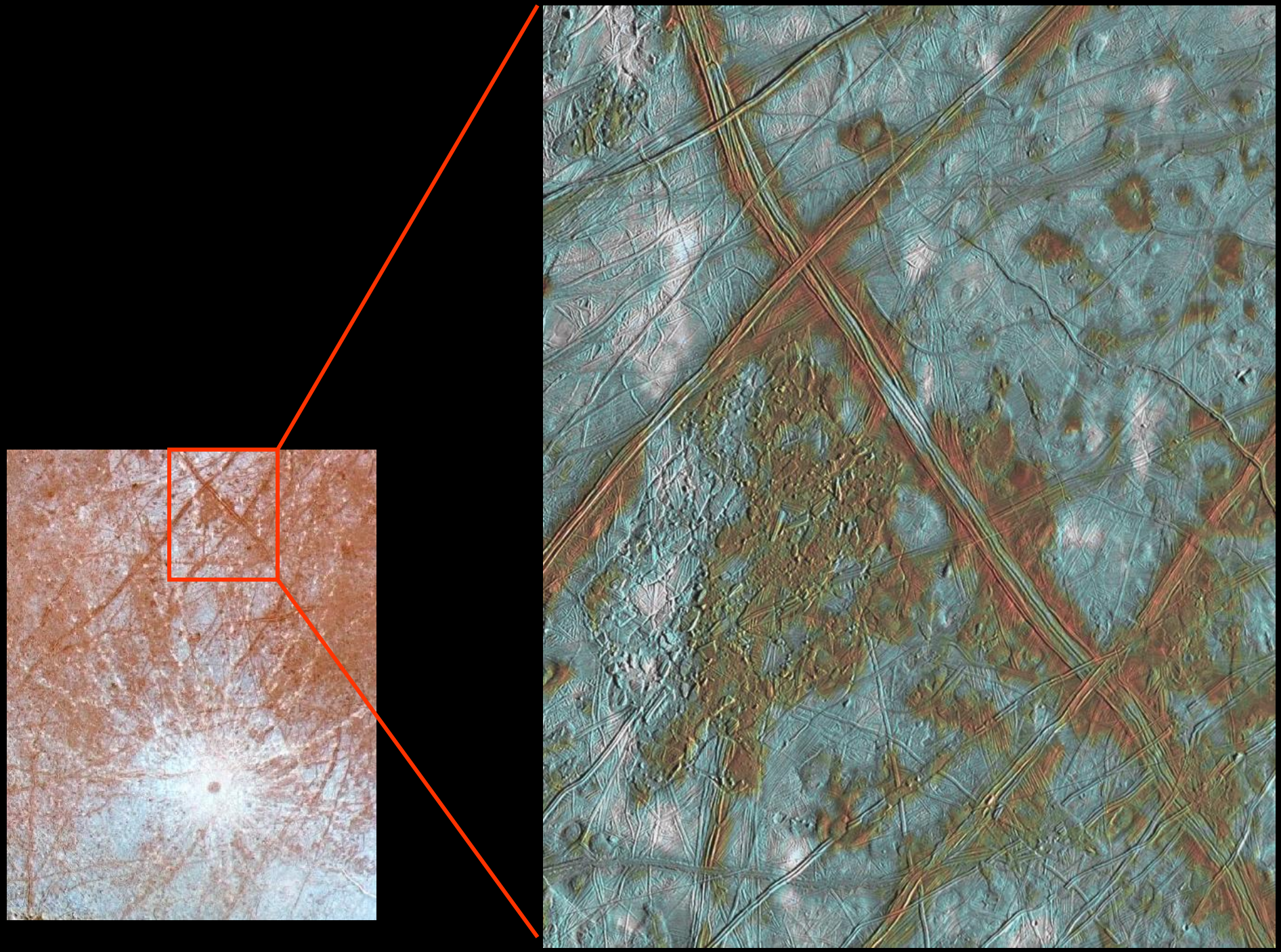

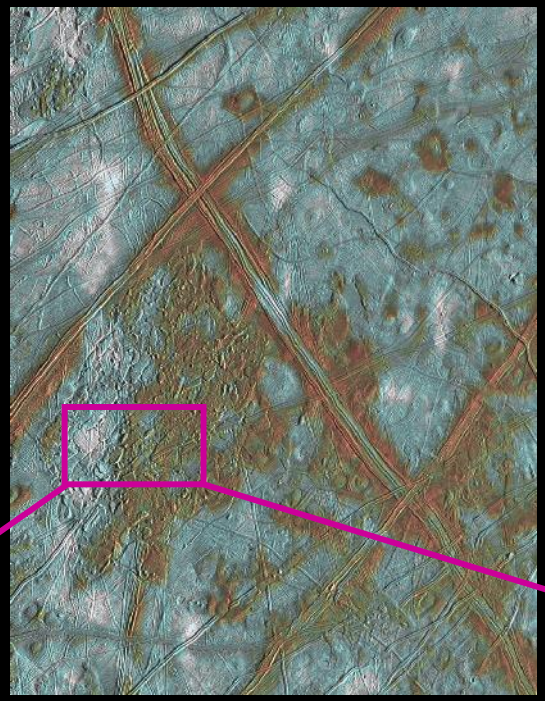

Avouez que ça ressemble !

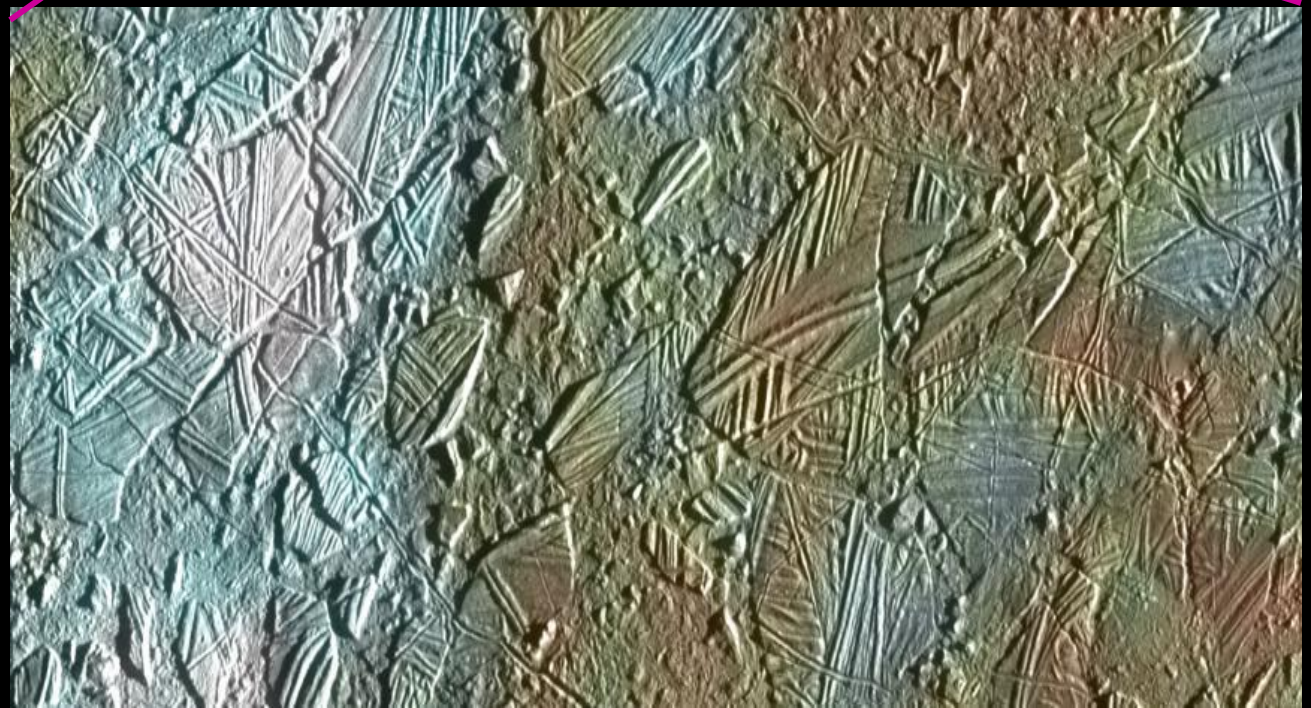

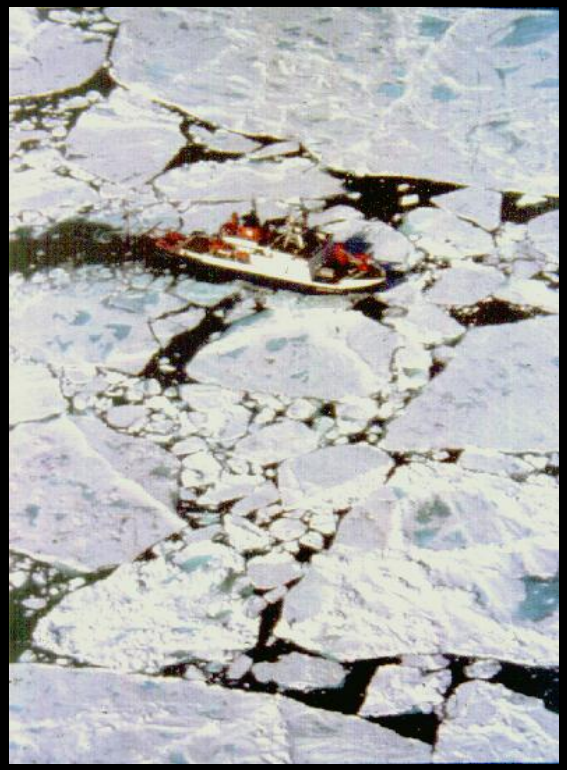

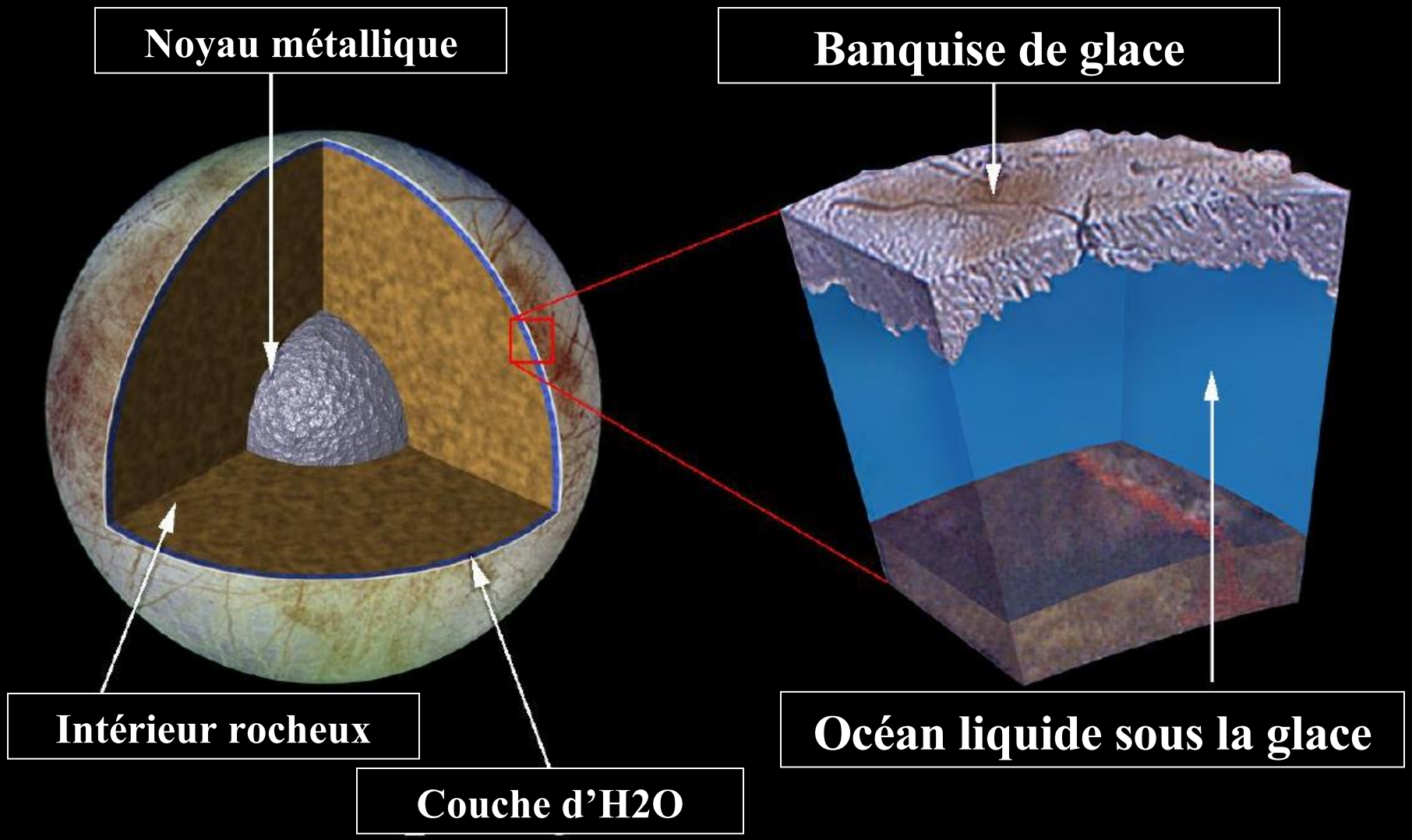

Europe, la « planète » océan. Y a t'il de la vie dans cet océan ? Si oui, nos cousins les plus probables dans le Système Solaire, ce serait des … « Européens »

En simplifiant, il y a trois types de satellites de glaces autour de Jupiter, Saturne, Uranus et Neptune :

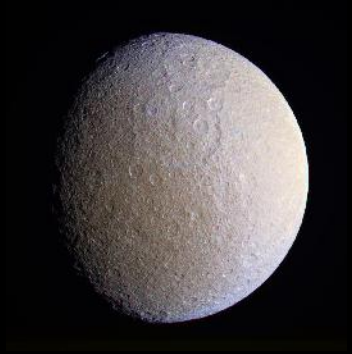

Des boules de glaces sans histoire géologique, ici Rhéa

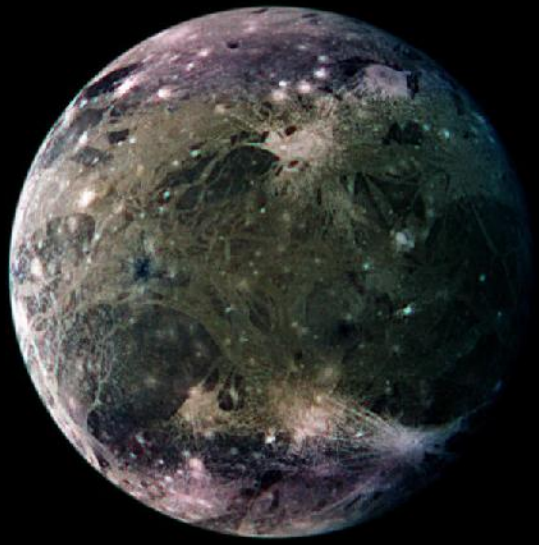

Des boules de glaces avec une histoire géologique complexe, ici Ganymède

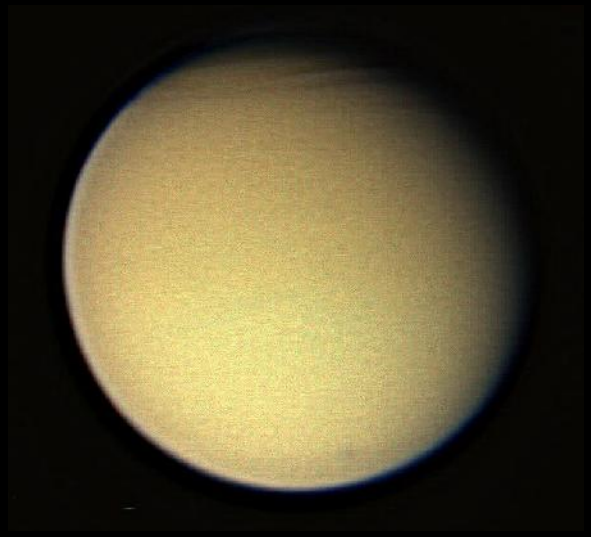

Une boule de glaces avec atmosphère : Titan

On va étudier 1 seul exemple pour chacun de ces 3 types de satellite, choisi parmi les satellites de Saturne

Terre	Satellite de glaces
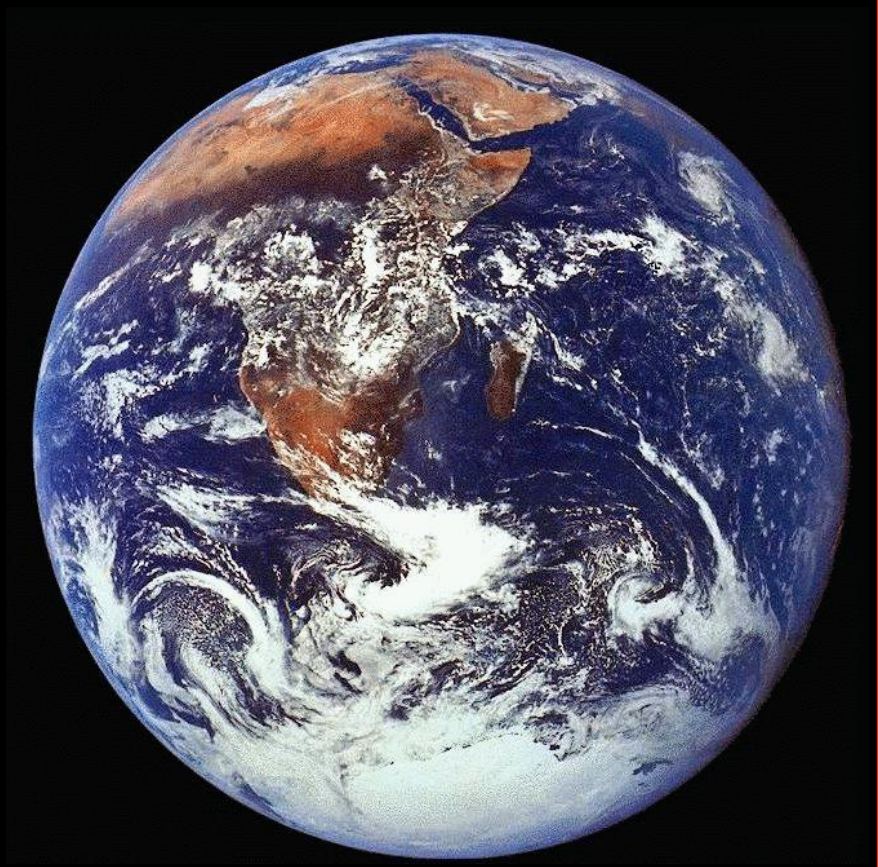	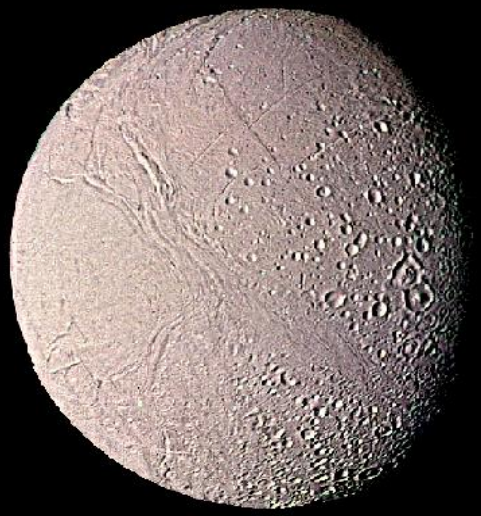

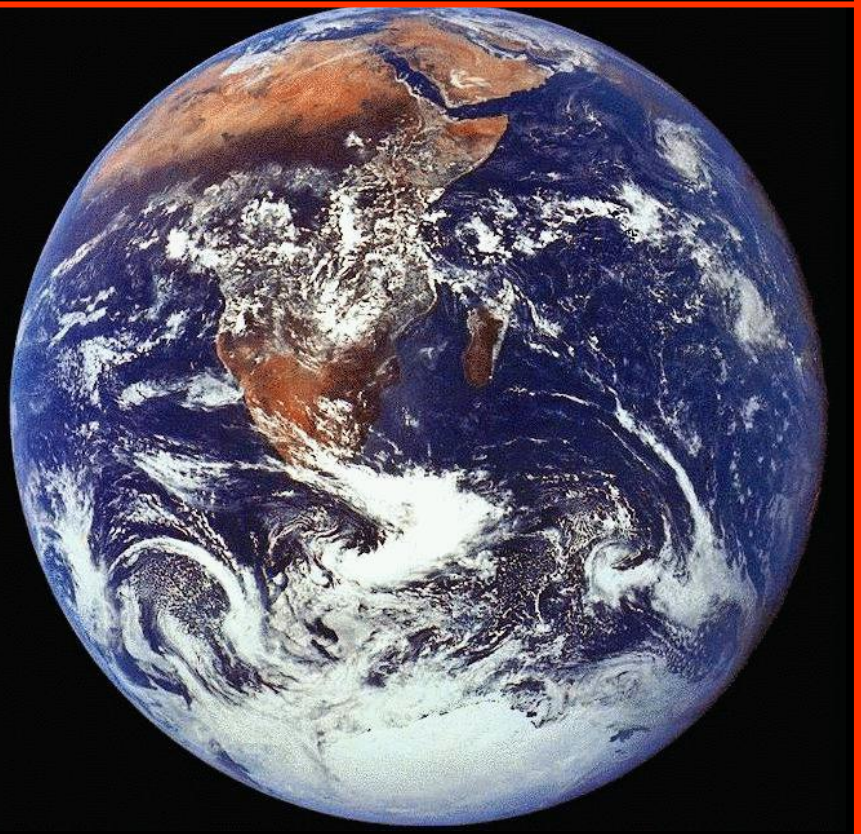

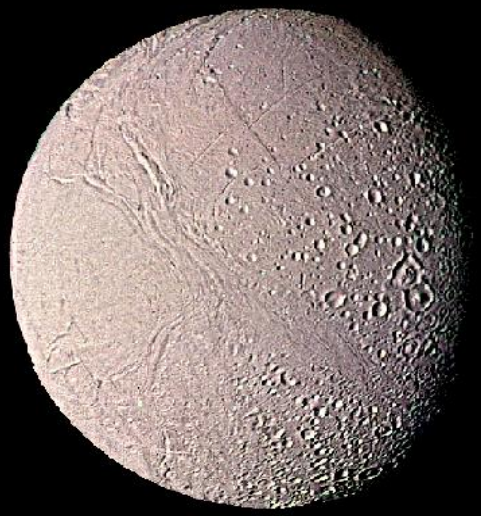

Terre	Satellite de glaces
Température externe : 15°	Température externe : ~ -200°

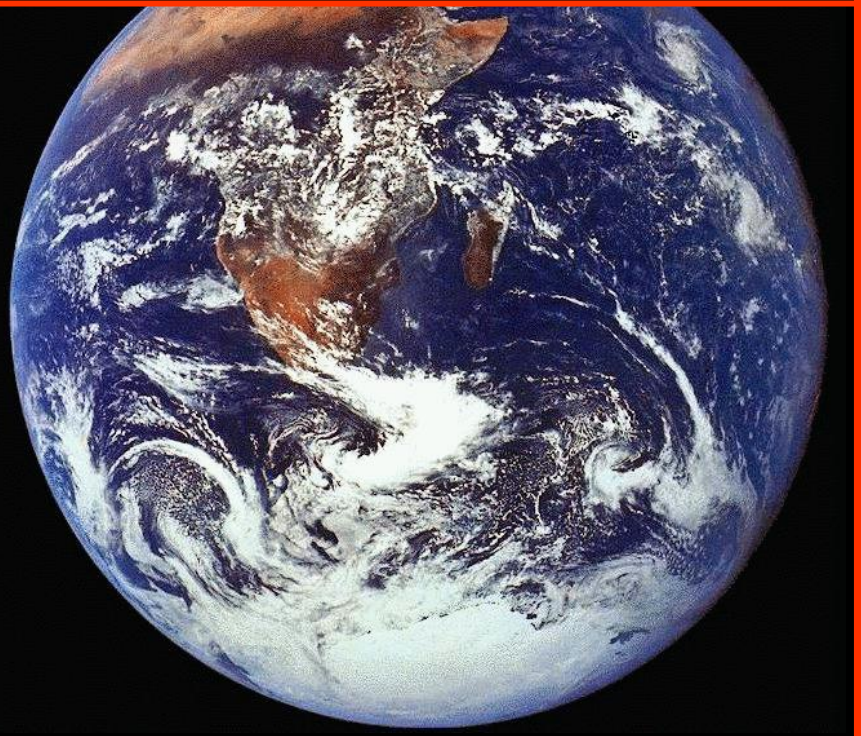

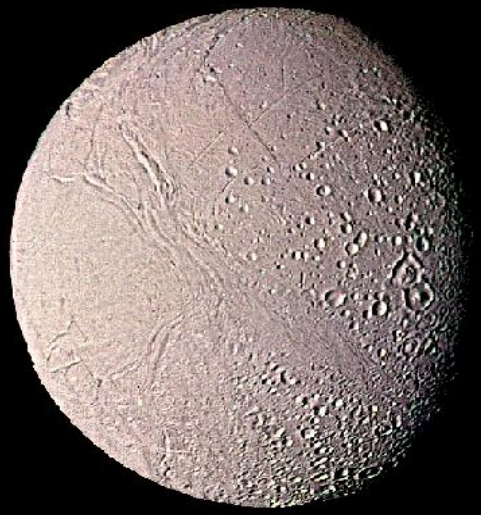

Terre	Satellite de glaces
Température externe : 15°	Température externe : ~ -200°
Température interne : > 1000°	Température interne : < 0°

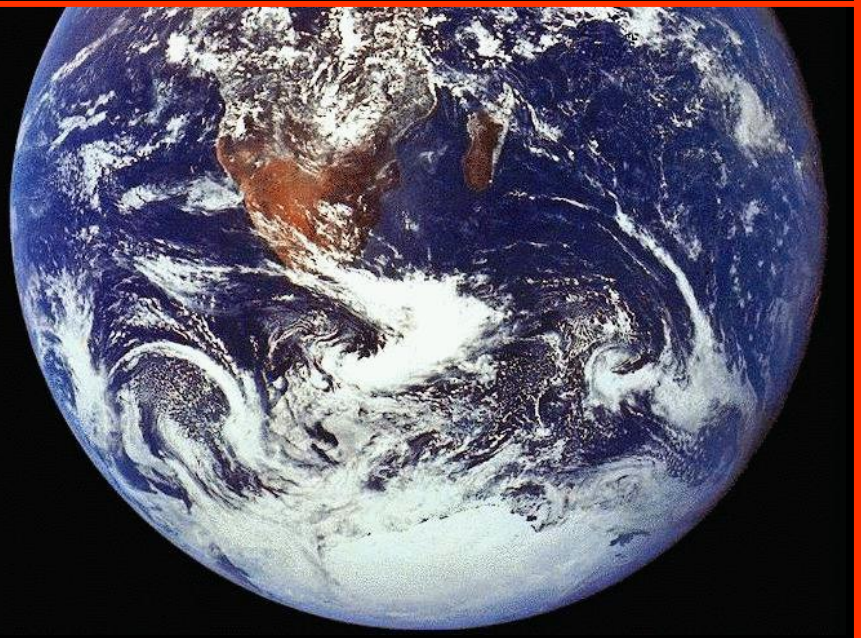

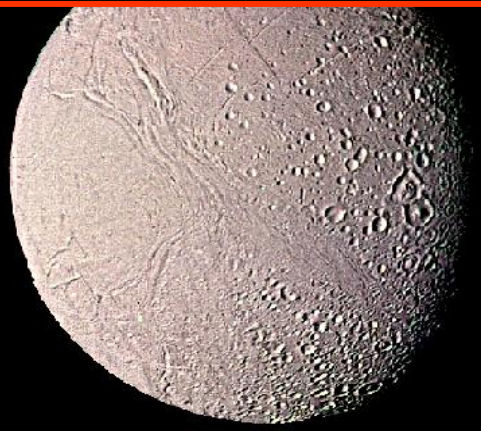

Terre	Satellite de glaces
Température externe : 15°	Température externe : ~ -200°
Température interne : > 1000°	Température interne : < 0°
En surface : cailloux	En surface : glaces

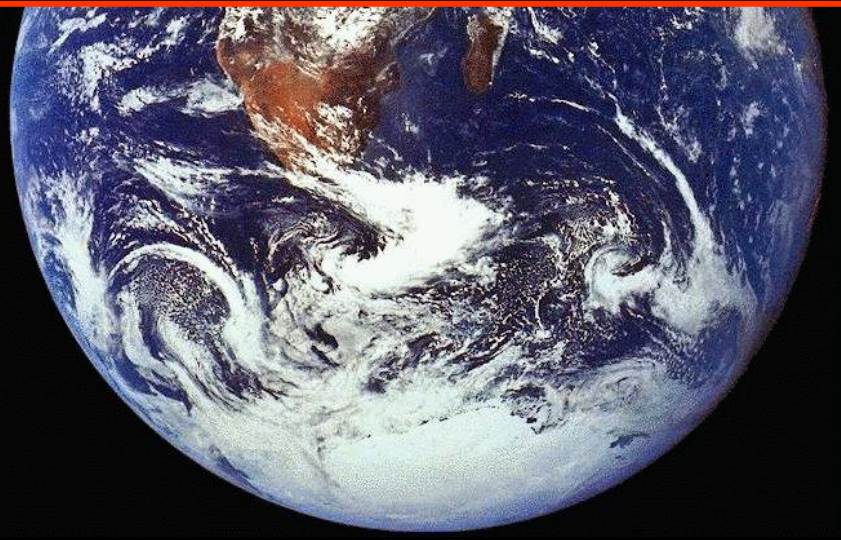

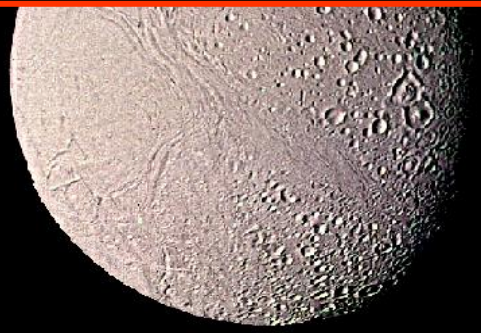

Terre	Satellite de glaces
Température externe : 15°	Température externe : ~ -200°
Température interne : > 1000°	Température interne : < 0°
En surface : cailloux	En surface : glaces
Intérieur = cailloux, roche …	Intérieur = glaces

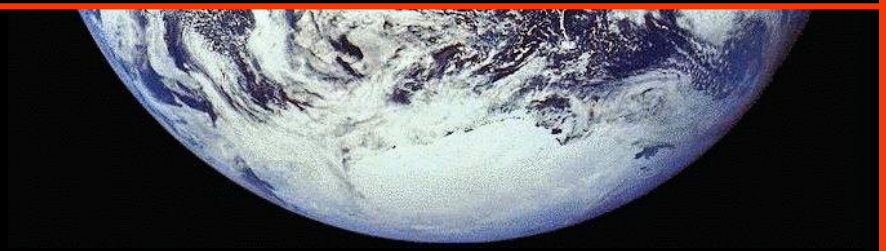

Terre	Satellite de glaces
Température externe : 15°	Température externe : ~ -200°
Température interne : > 1000°	Température interne : < 0°
En surface : cailloux	En surface : glaces
Intérieur = cailloux, roche …	Intérieur = glaces
Volcan → lave = roche fondue	Volcan → lave = glace fondue = eau liquide

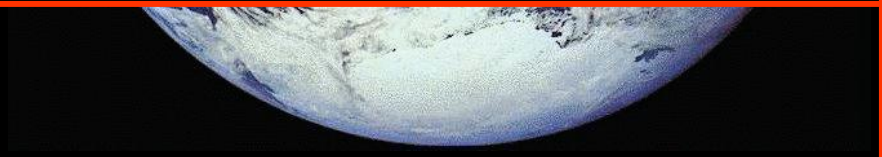

Terre	Satellite de glaces
Température externe : 15°	Température externe : ~ -200°
Température interne : > 1000°	Température interne : < 0°
En surface : cailloux	En surface : glaces
Intérieur = cailloux, roche …	Intérieur = glaces
Volcan → lave = roche fondue	Volcan → lave = glace fondue = eau liquide
Gaz volcaniques : vapeur d'eau, gaz carbonique …	Gaz volcaniques : méthane, hydrocarbures …

Terre	Satellite de glaces
Température externe : 15°	Température externe : ~ -200°
Température interne : > 1000°	Température interne : < 0°
En surface : cailloux	En surface : glaces
Intérieur = cailloux, roche …	Intérieur = glaces
Volcan → lave = roche fondue	Volcan → lave = glace fondue = eau liquide
Gaz volcaniques : vapeur d'eau, gaz carbonique …	Gaz volcaniques : méthane, hydrocarbures …
Liquide de surface (pluie, rivières, lacs, mers) : eau liquide	Liquide de surface (pluie, rivières, lacs, mers) : méthane (et hydrocarbures) liquide

Un exemple de satellite de glaces sans histoire : Mimas, satellite de Saturne, vu par Cassini.

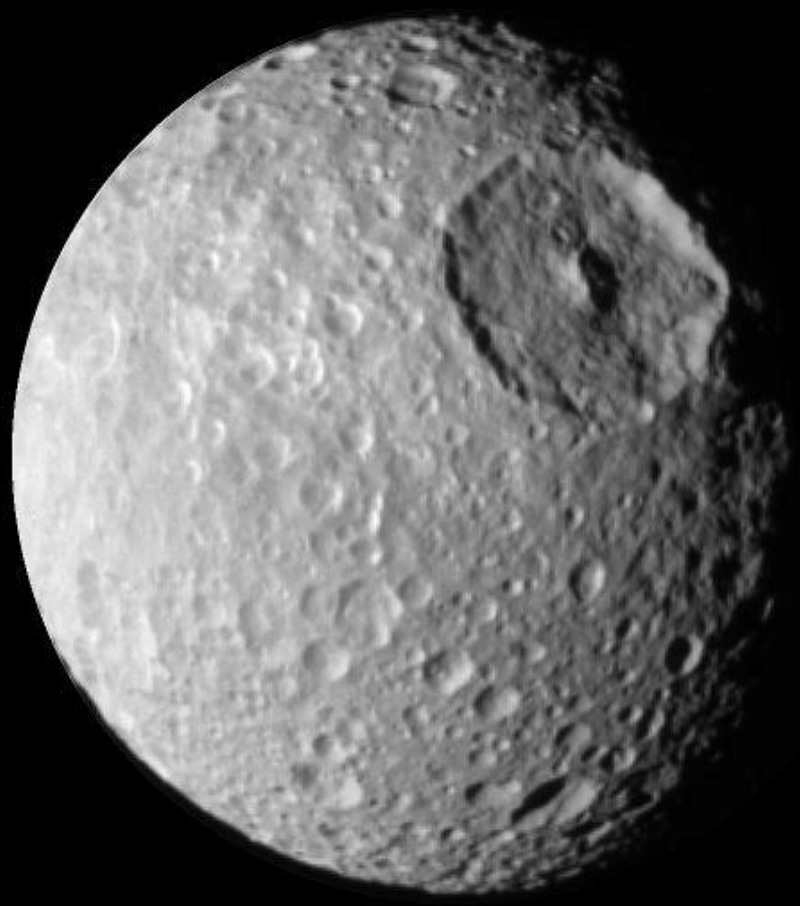

400 km

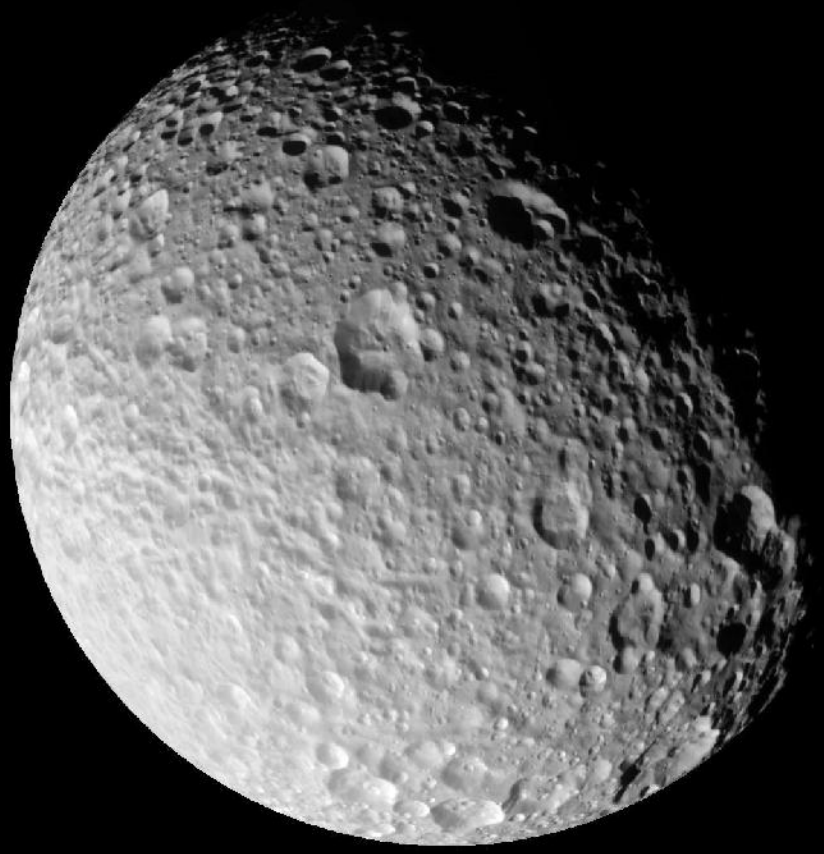

Mimas par devant

Mimas par derrière

Le prototype des satellites de glaces actifs, Encelade, également un satellite de Saturne, quasiment de la même taille que Mimas

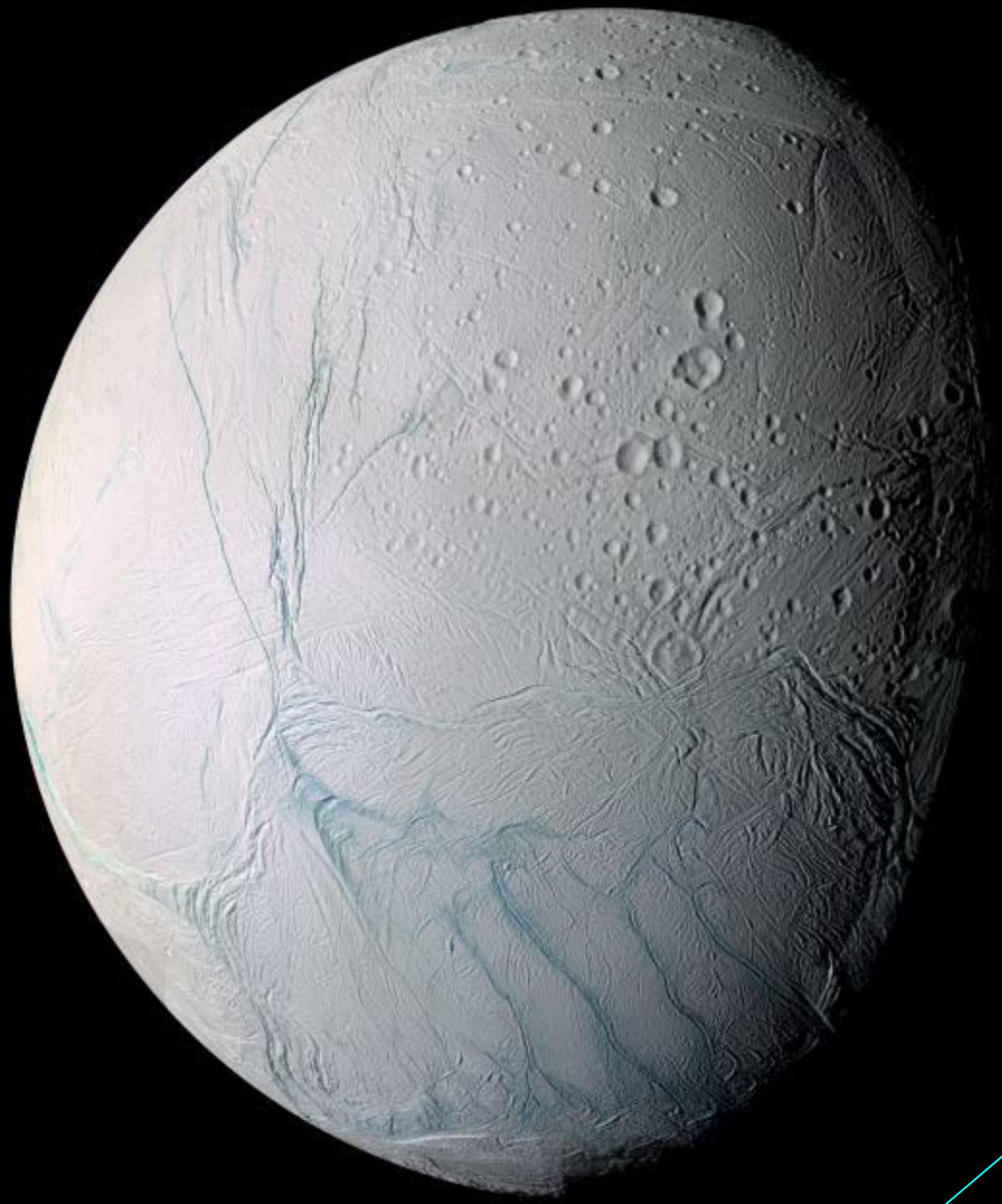

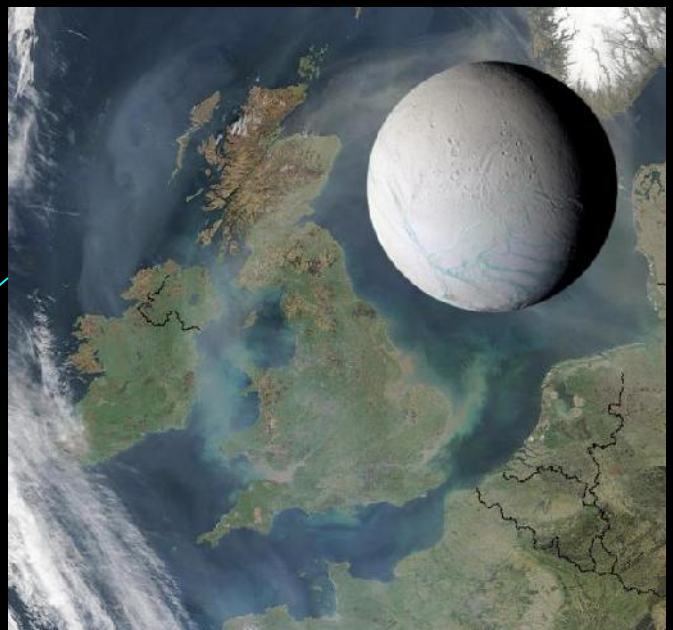

Pour vous rappeler la petite taille d'Encelade

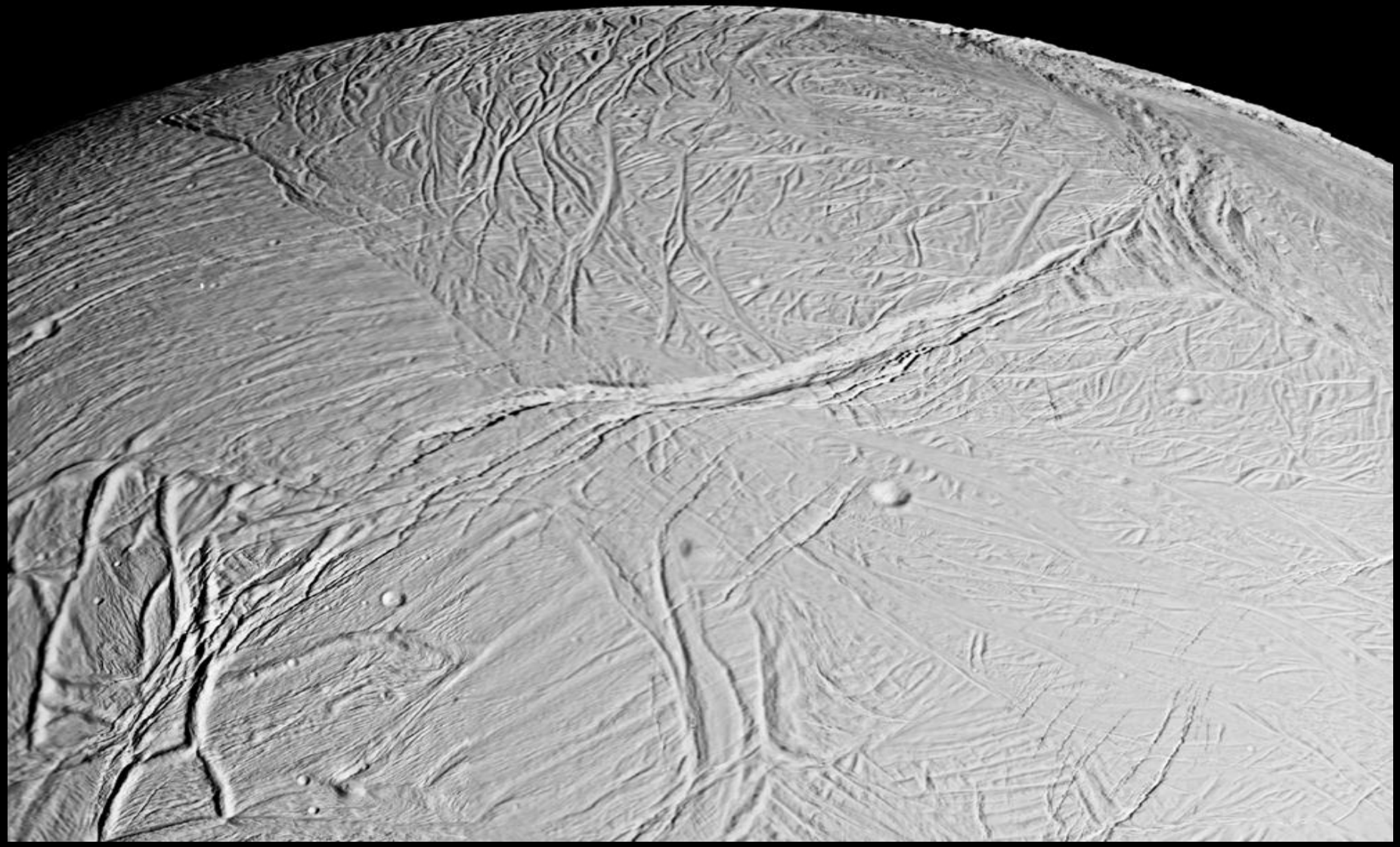

Des images rapprochées du 1er survol (02 / 2005).
Quel satellite, quelle activité !!

Le 14 juillet 2005, Cassini a fait du rase motte au dessus du Pôle Sud

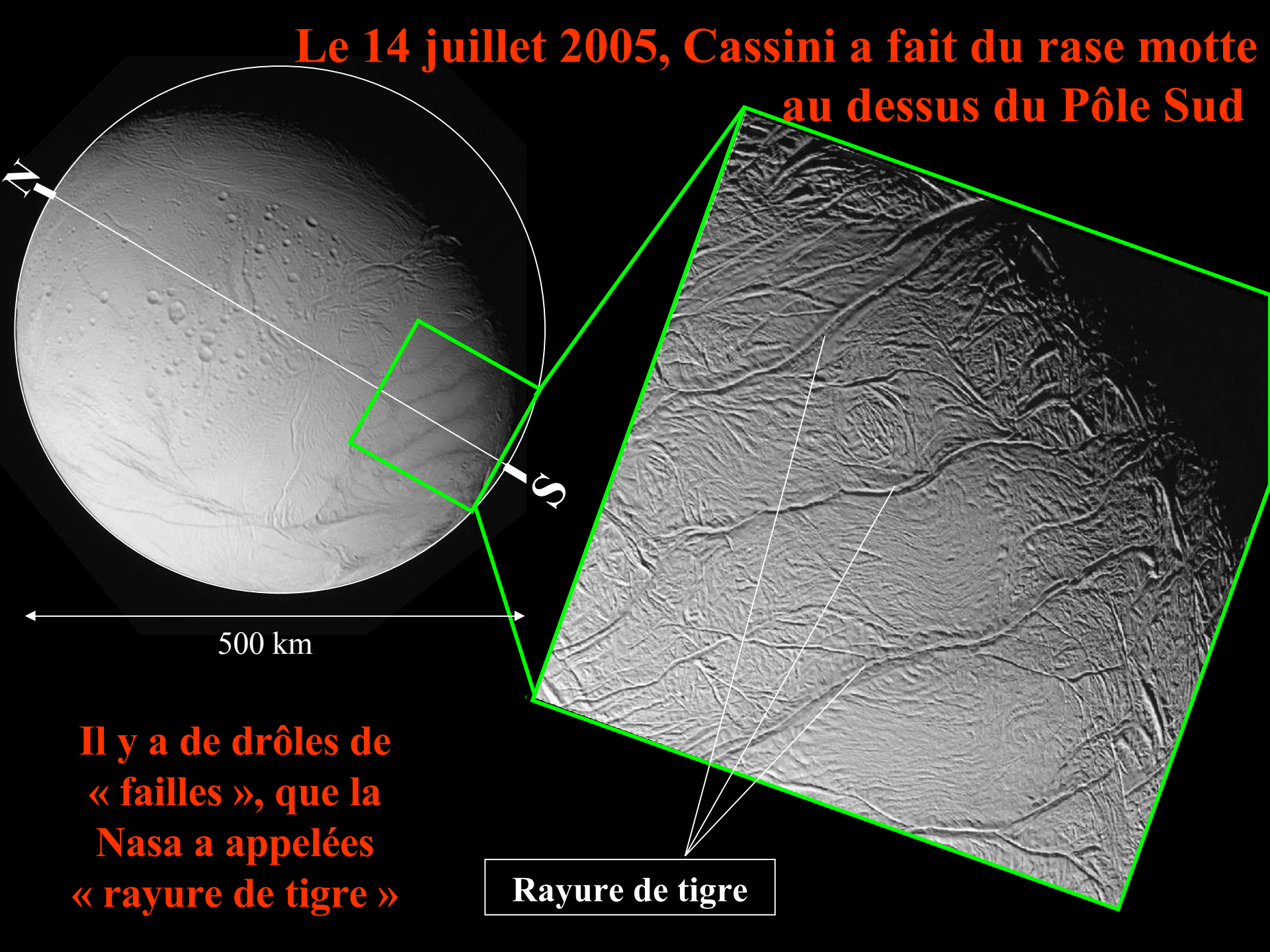

Il y a de drôles de « failles », que la Nasa a appelées « rayure de tigre »

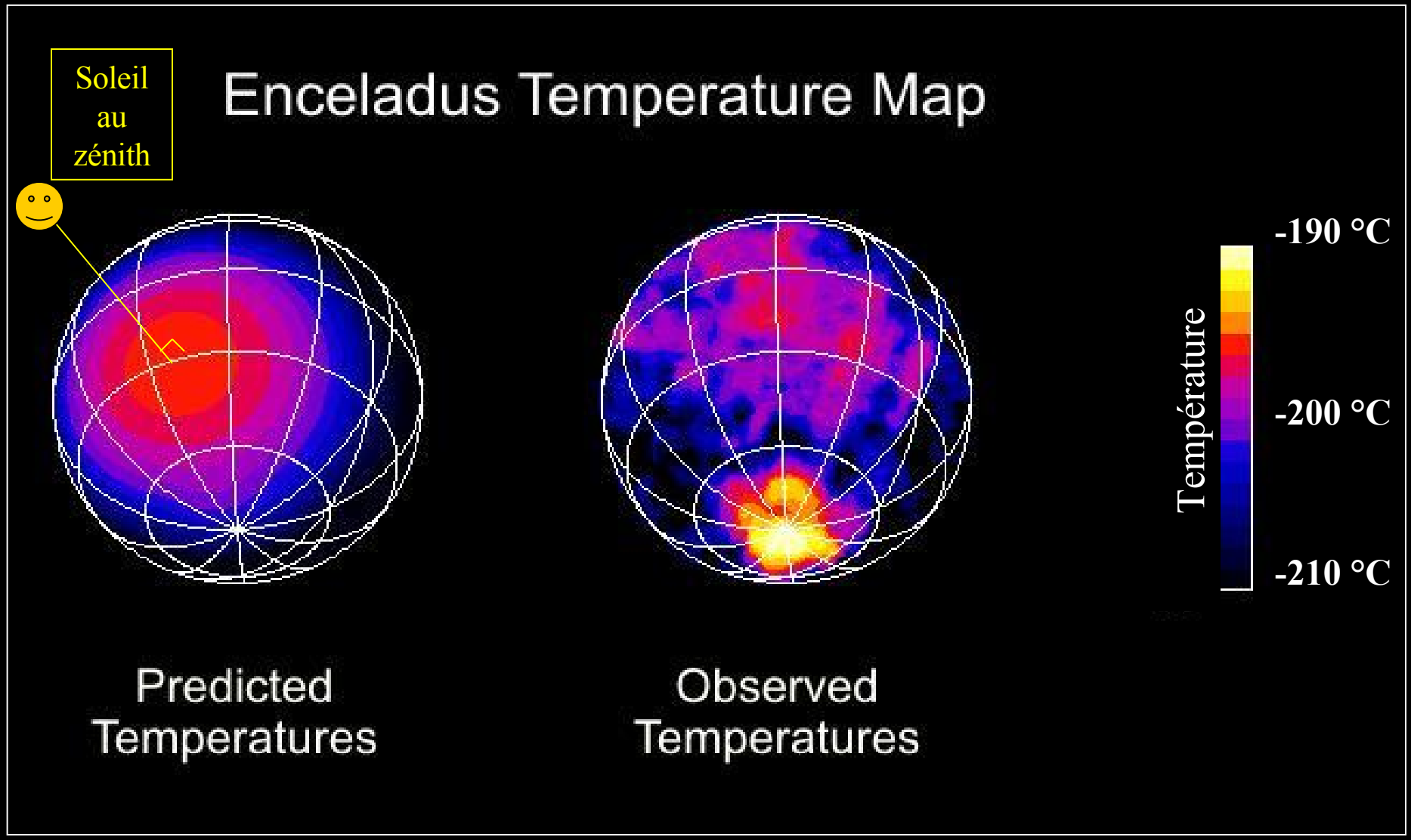

En survolant le Pôle Sud, Cassini découvre qu'il y fait 20° de plus qu'il ne devrait

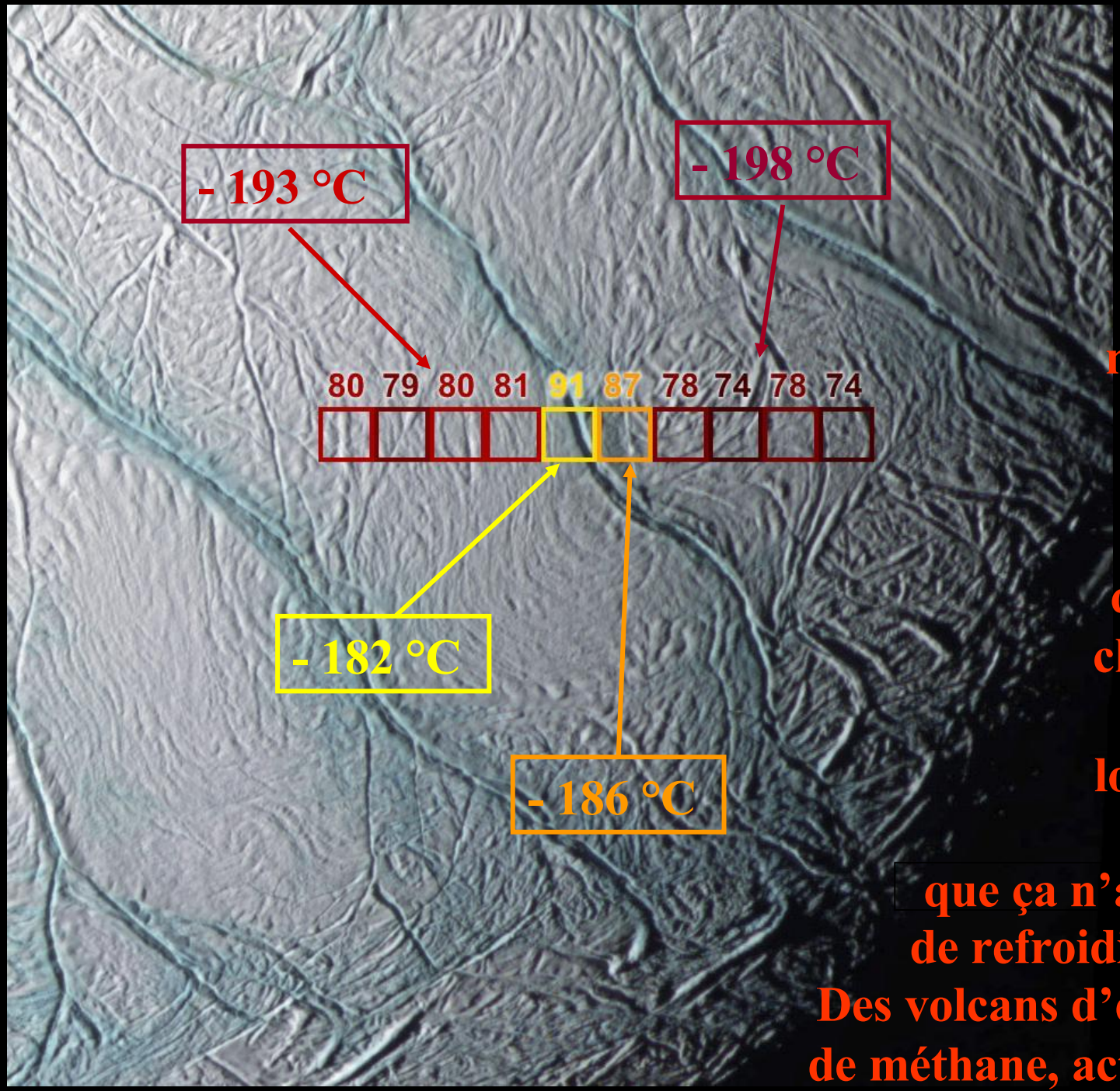

C'est au niveau des rayures de tigre que se situent les zones « chaudes », de 15 ° de plus (en moyenne) que les zones environnantes ... Cela signifie que quelque chose de chaud sort (ou est sorti il n'y a pas longtemps) et que c'est chaud (ou que ça n'a pas eu le temps de refroidir complètement Des volcans d'eau, des geysers de méthane, actifs ou récents ??

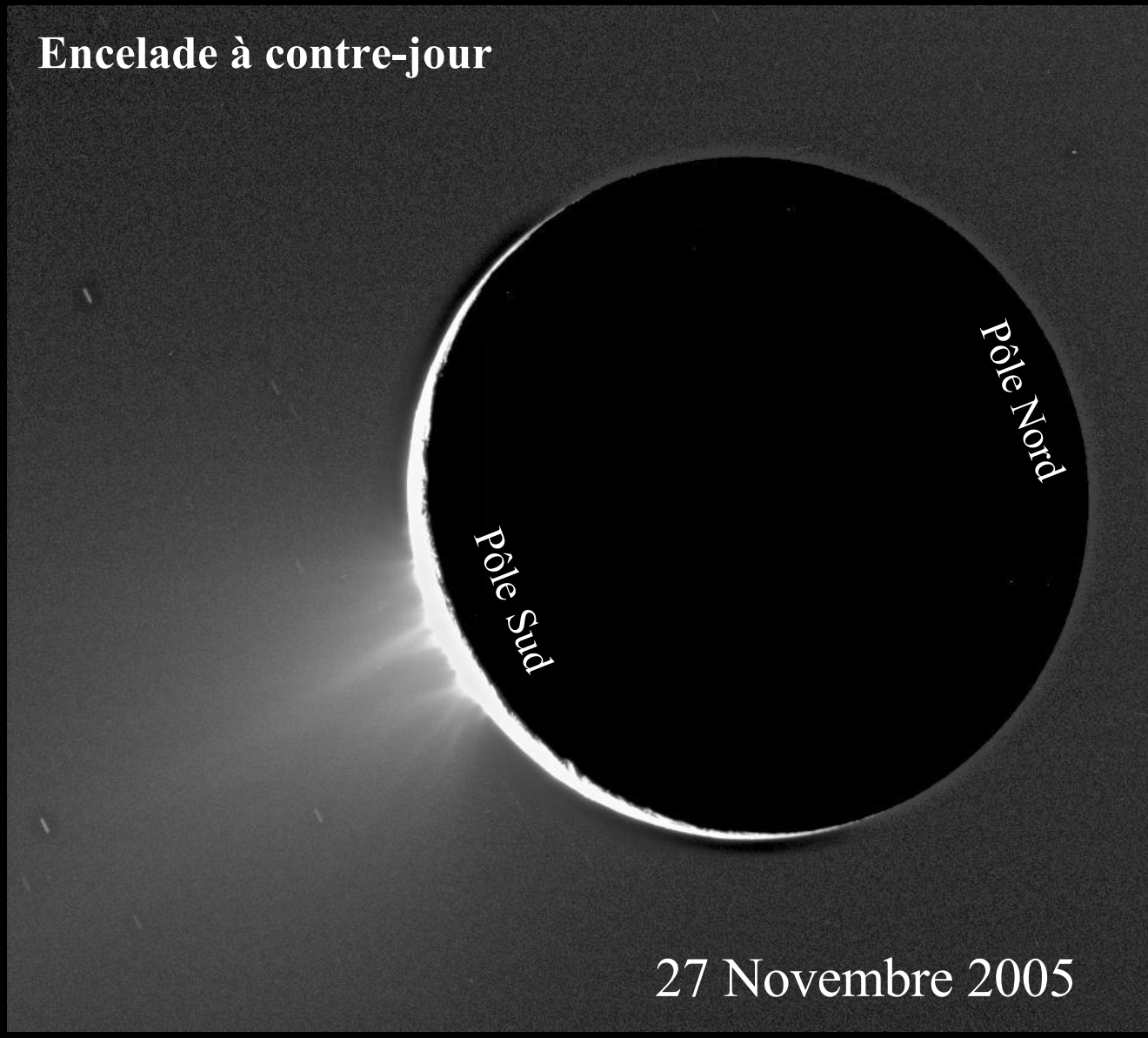

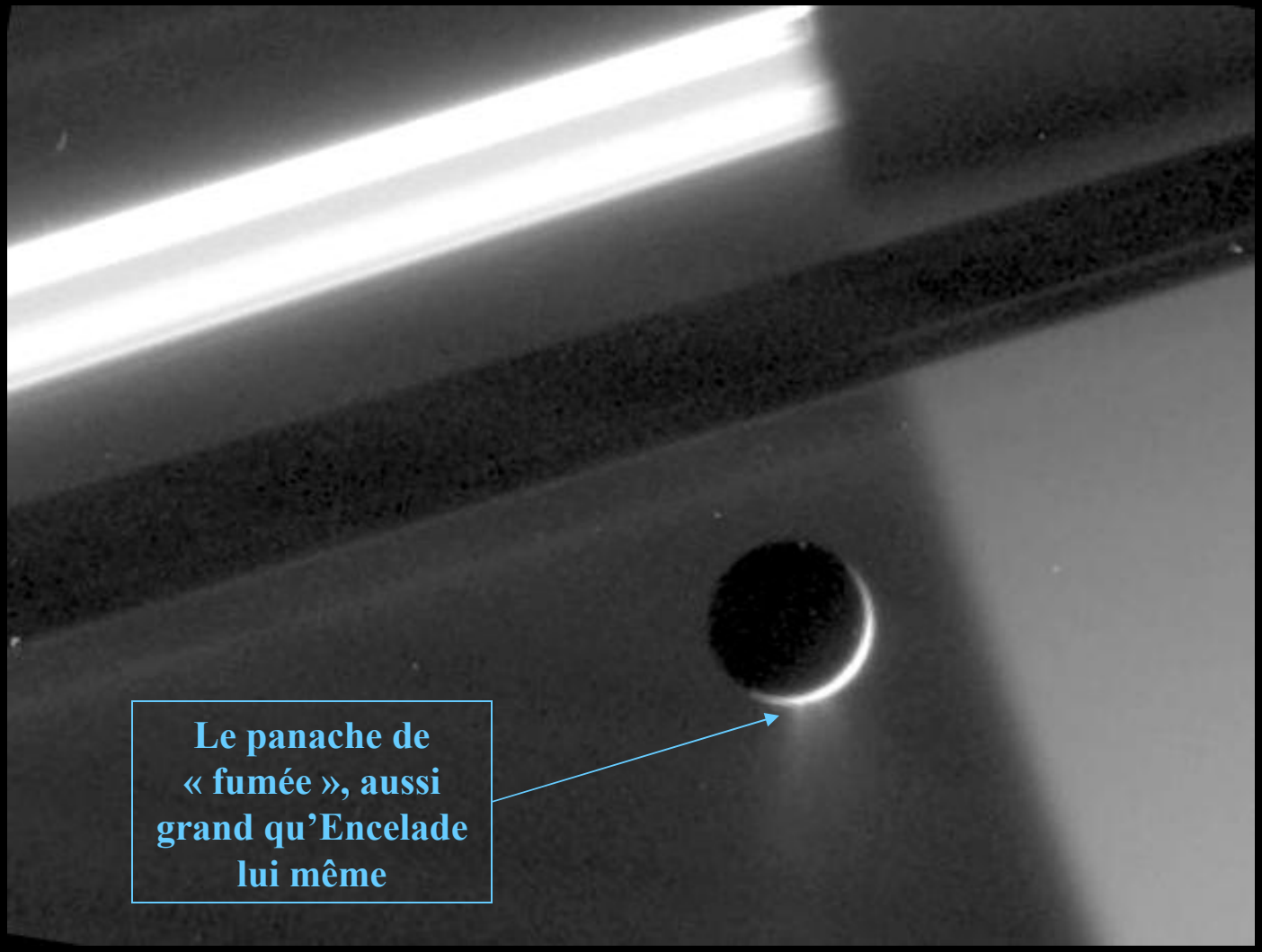

La réponse est arrivée le 27 novembre 2005. Cassini a surpris des dégagements gazeux au-dessus du Pôle Sud. Il y a des jets de micro-particules (de givre d'H2O) qui diffusent la lumière solaire. Il s'agit de volcans actifs, crachant de la vapeur d'eau qui gèle instantanément dans le froid du vide spatial.

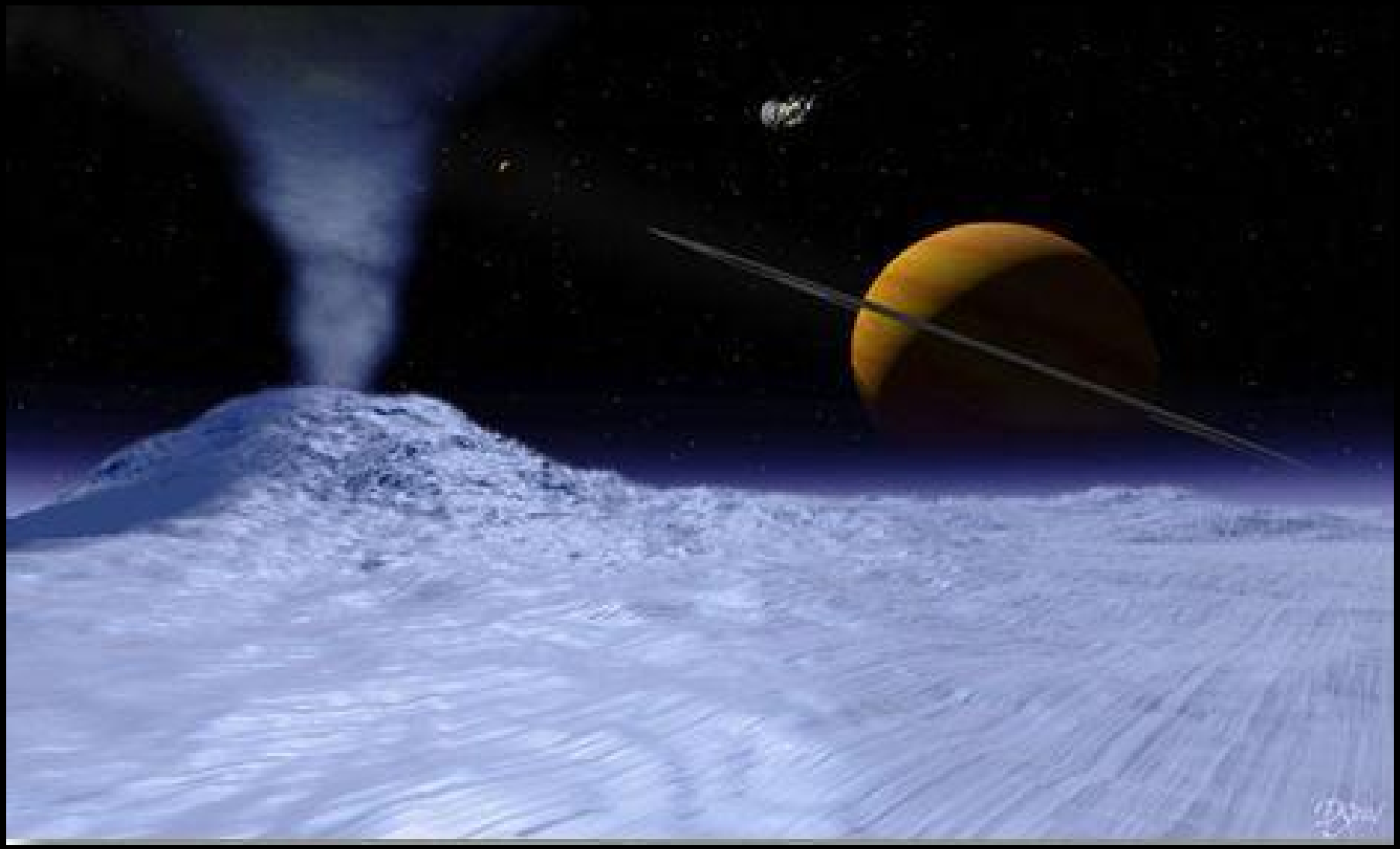

La même « éruption » 6 mois plus tard, le 4 mai 2006. Ce qui sort a été analysé : de la « fumée » de fines particules de glace

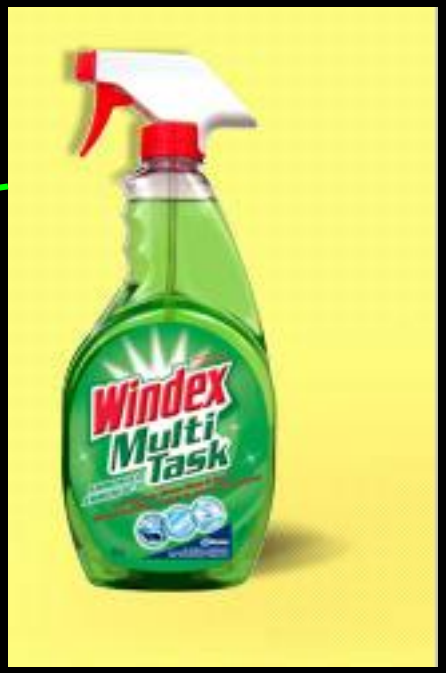

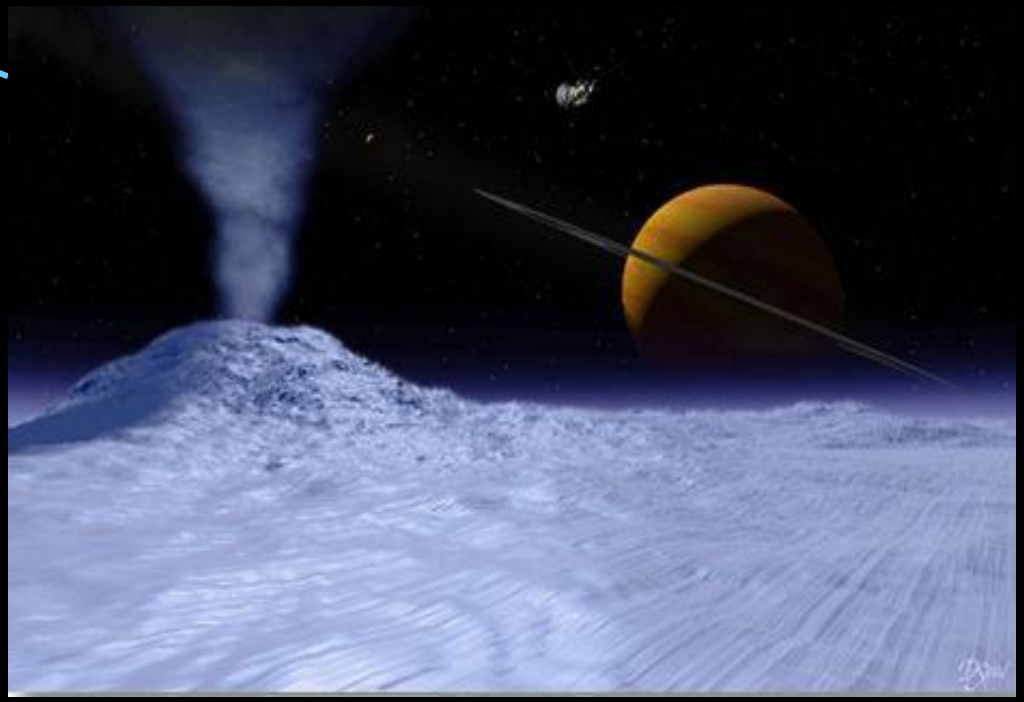

Encelade comme si vous y étiez !

Comment faire un tel volcanisme sur un si petit corps, dans une région si froide ?

Un peu d'ammoniaque dans la glace, ce qui facilite sa fusion,

des marées qui déforment et réchauffent l'intérieur,

et le tour est (presque) joué !

On a maintenant des résultats sur la chimie de ces gaz volcaniques : H_2O, N_2, C_2H_2, C_3H_8 …

Et vivement le prochain survol rapproché, le … 12 mars 2008 !

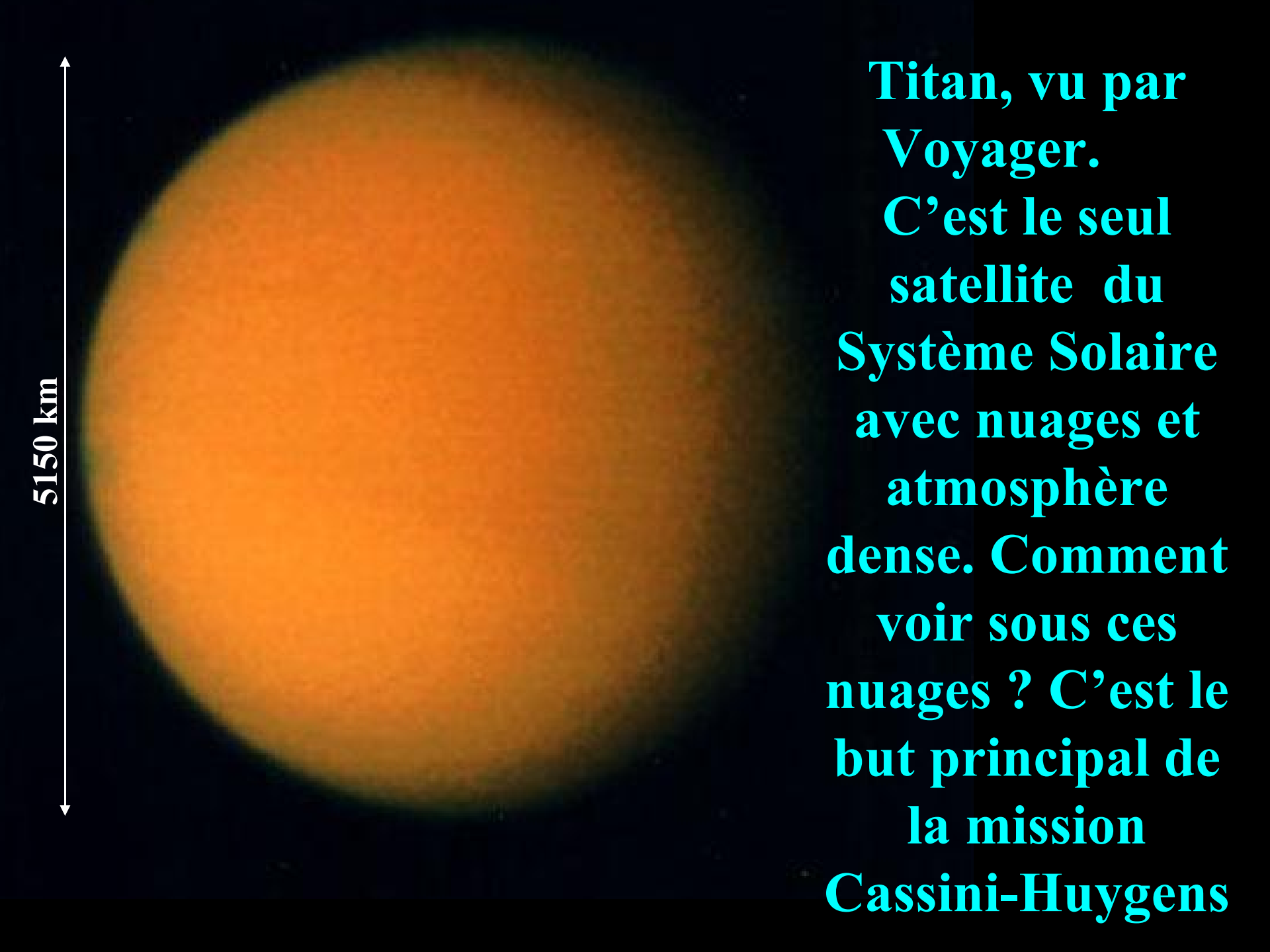

Titan, vu par Voyager. C'est le seul satellite du Système Solaire avec nuages et atmosphère dense. Comment voir sous ces nuages ? C'est le but principal de la mission Cassini-Huygens

Première méthode : les Infra-Rouges, qui « voient » à travers l'atmosphère

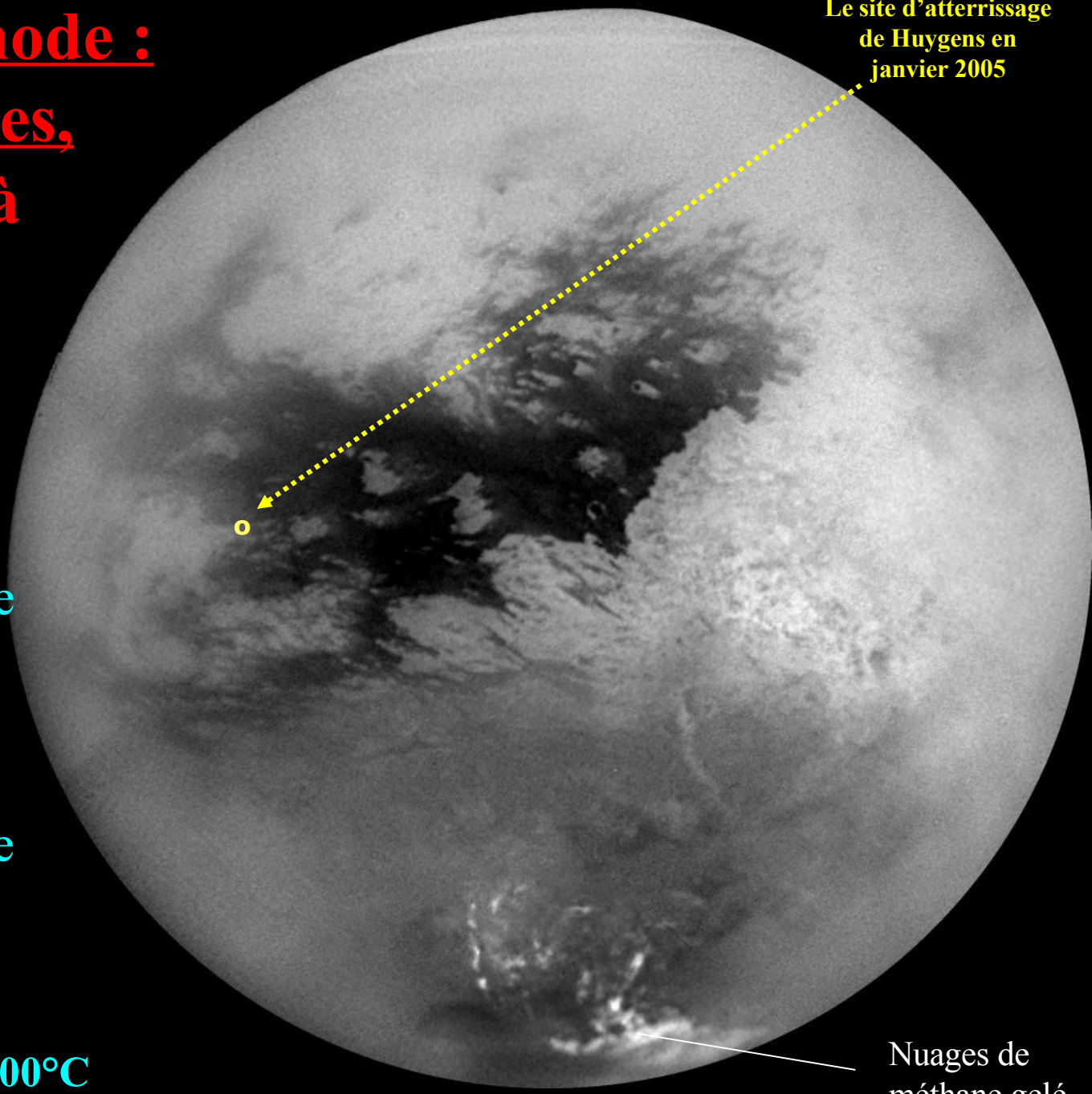

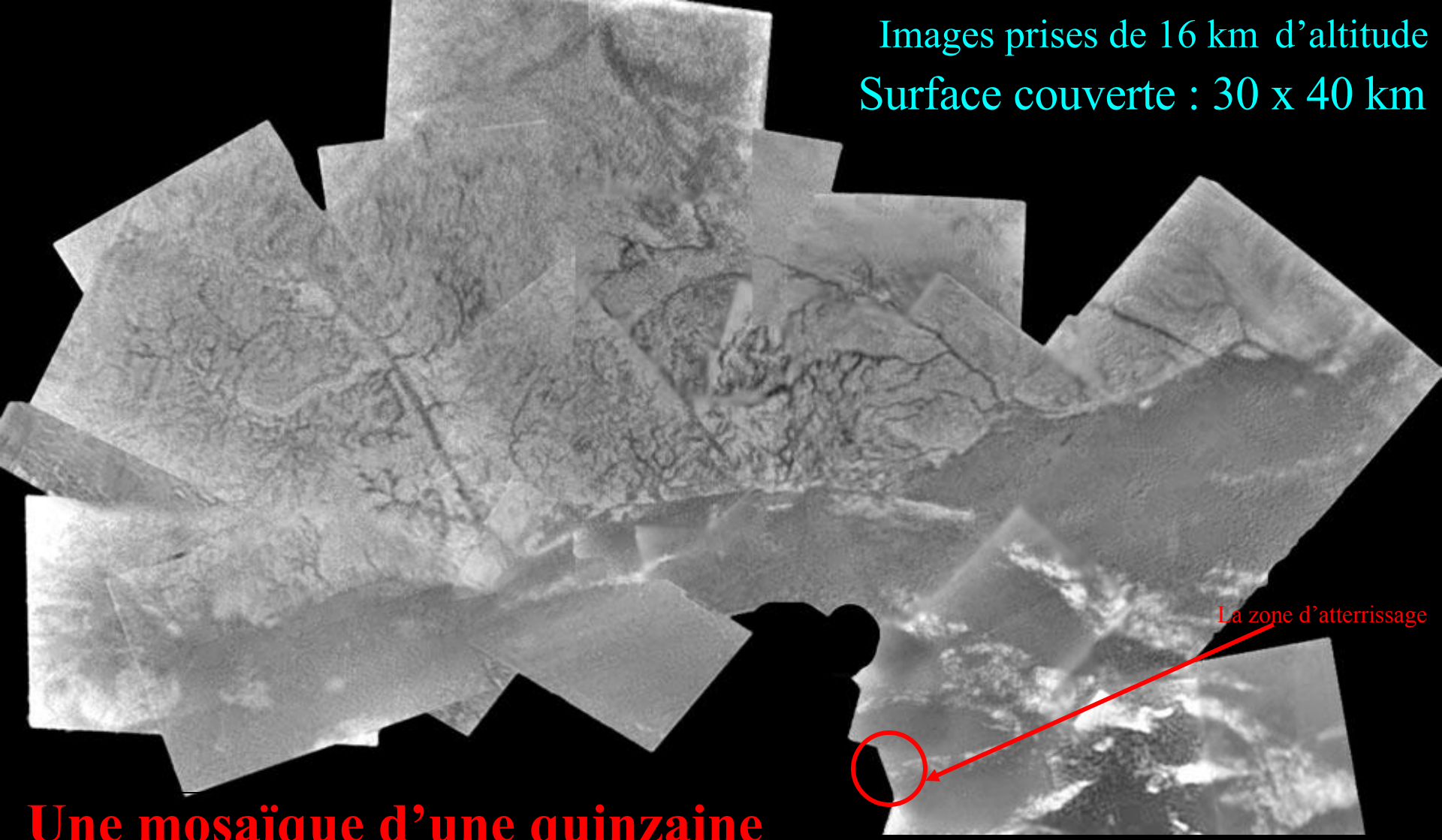

Sombre = riche en hydrocarbures lourds ou en méthane liquide (les IR ne permettent pas de trancher)

Clair = riche en glace d'H2O

A l'équateur, -180°C.
Au pôle, de –190° à –200°C

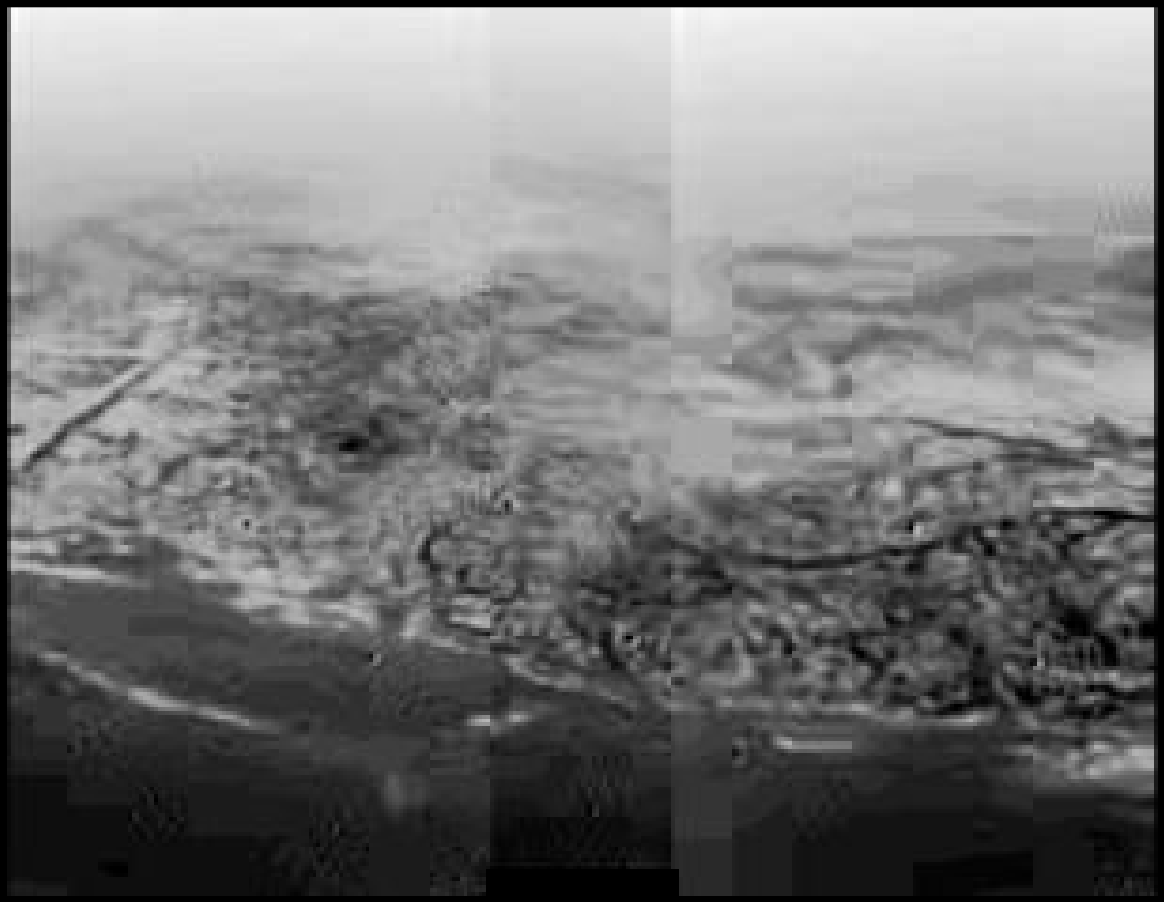

Une mosaïque d'une quinzaine d'images. Ça ressemble à une « terre » et une « mer », avec des « rivières », une « côte », des « estuaires », un « delta », des « îles » avec bancs de brumes…

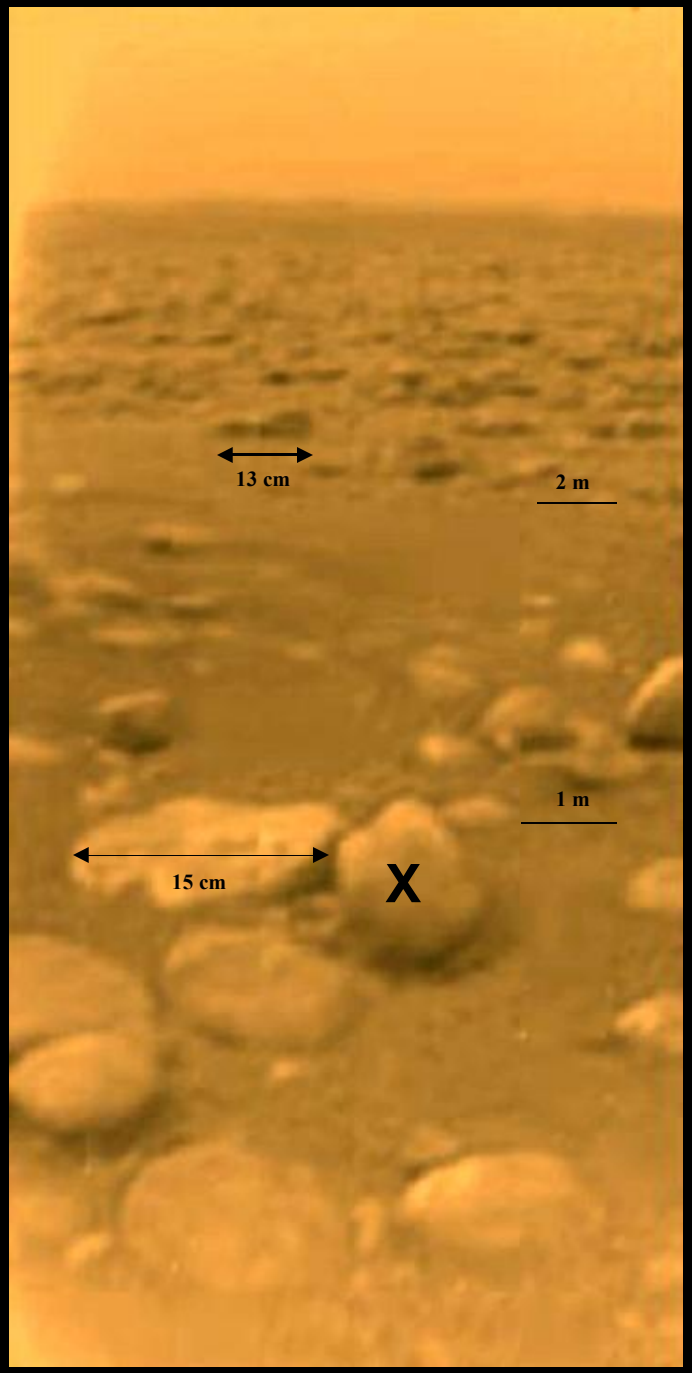

Une vue oblique prise de 8 km d'altitude, avec « terre », « mer », « côtes » …

Longueur de la cote : environ 3 km

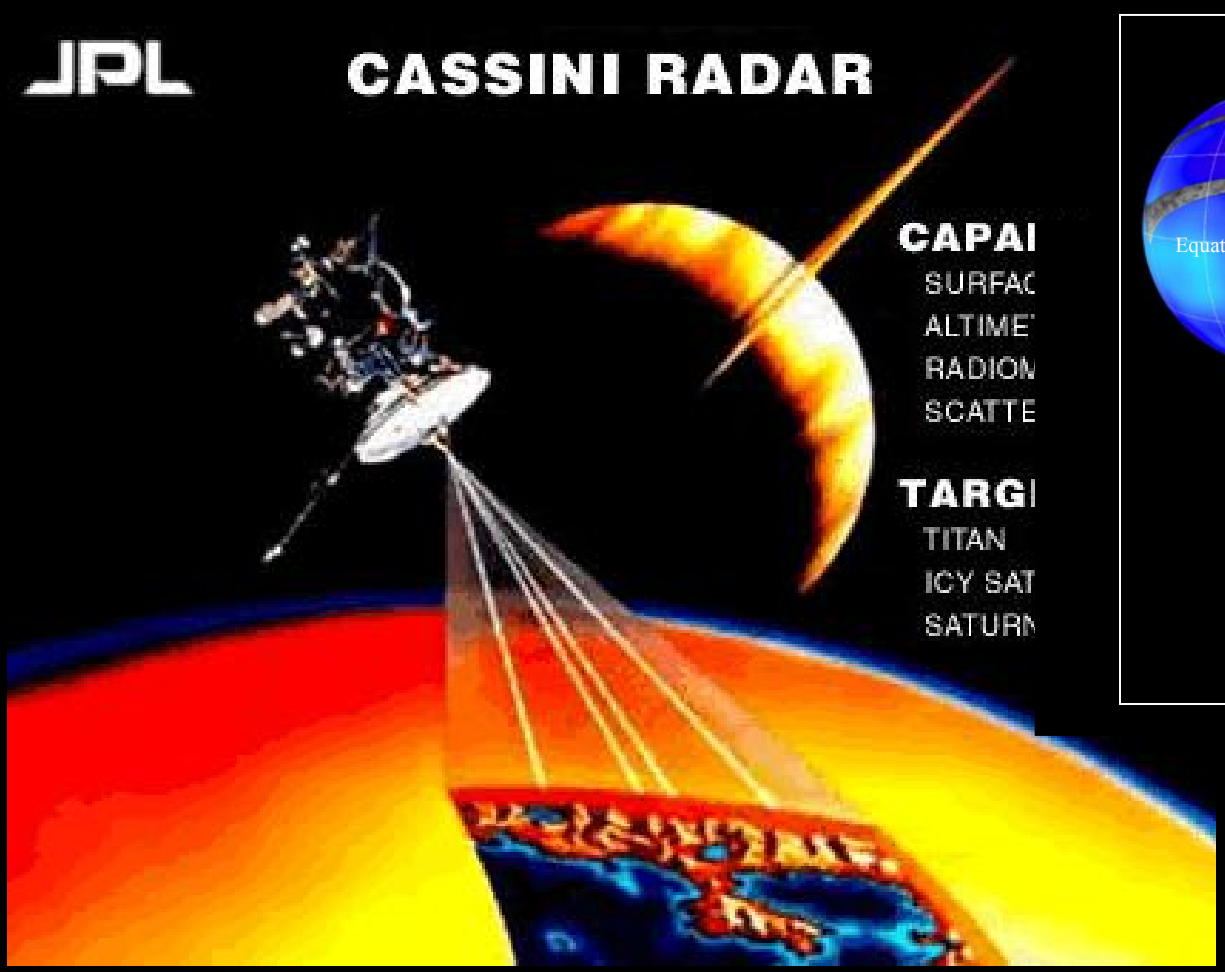

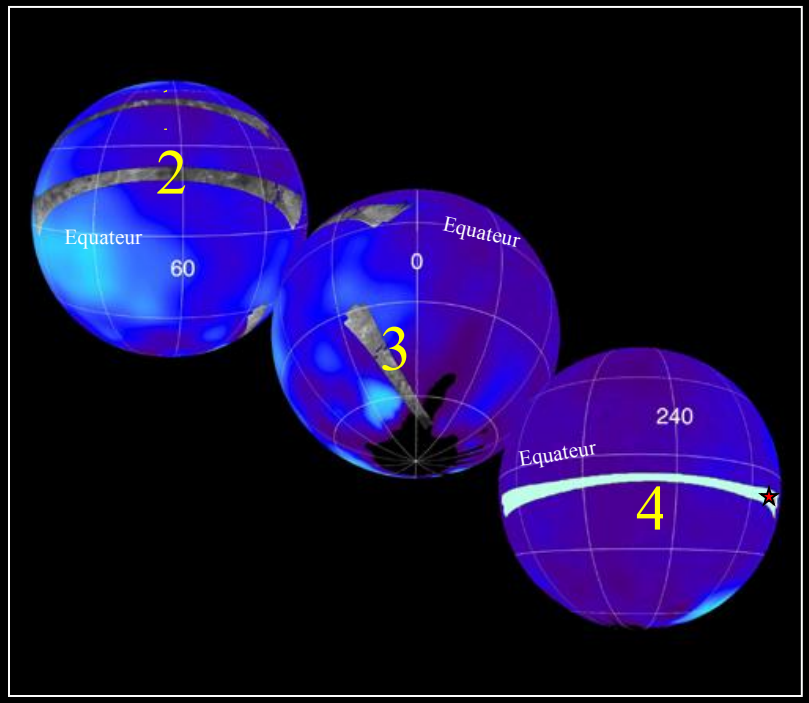

Voici la « vue du sol » : du sable et des « galets » (de glace d'H2O probablement). Le sable était « mouillé » de méthane liquide. Les galets sont arrondis, comme ceux d'une plage ou d'un torrent (de méthane). Autour du galet X, sillon en creux, comme ce qui est dégagé par un courant.

Ce qu'on pense, c'est qu'il pleut parfois du méthane, que le méthane liquide coule en « nettoyant » les continents de glace, et en emmenant avec lui galets de glace et composés organiques sombres (genre goudron).

Les « mers » seraient donc plus des « marécages » peu profonds que de véritables mers, marécages provisoirement asséchés sur le site d'atterrissage lors de cet été équatorial.

Troisième méthode : le radar

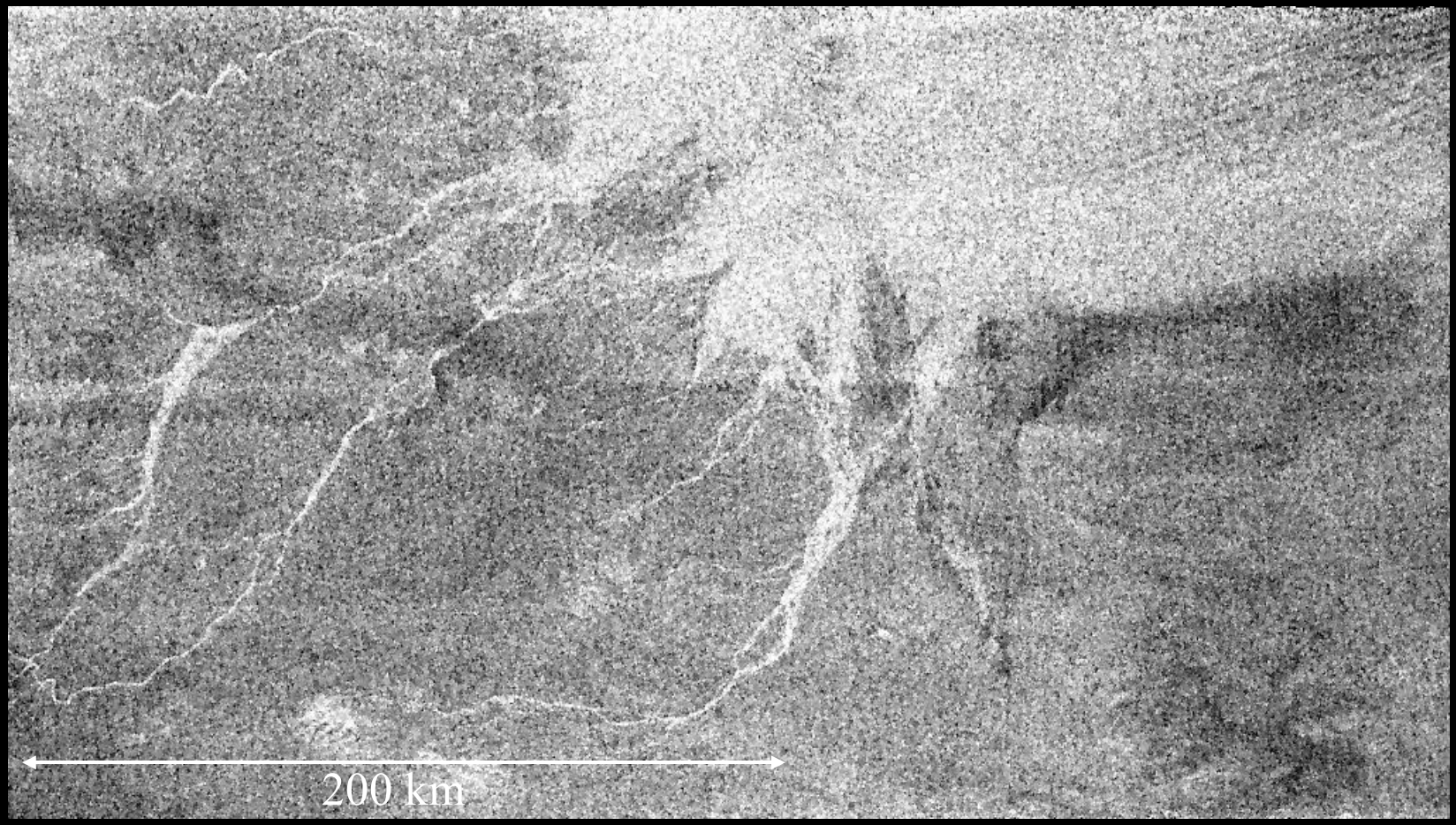

Cinq passages jusqu'à présent, octobre 2004, février, septembre et octobre 2005, et enfin le 22 juillet 2006, il y a 3 semaines. Qu'est-ce qu'on voit ?

Loin du pôle, sur les « terres », un réseau hydrographique ou plutôt « méthanographique », a priori à sec. Le site d'atterrissage d'Huygens n'était pas une exception ! Et les réseaux peuvent faire jusqu'à 200 km de long !

Et dans les plaines sombres qui ressemblent à des « mers », voici ce que la NASA a appelé des « Cat Scratches »

(griffures de chat).

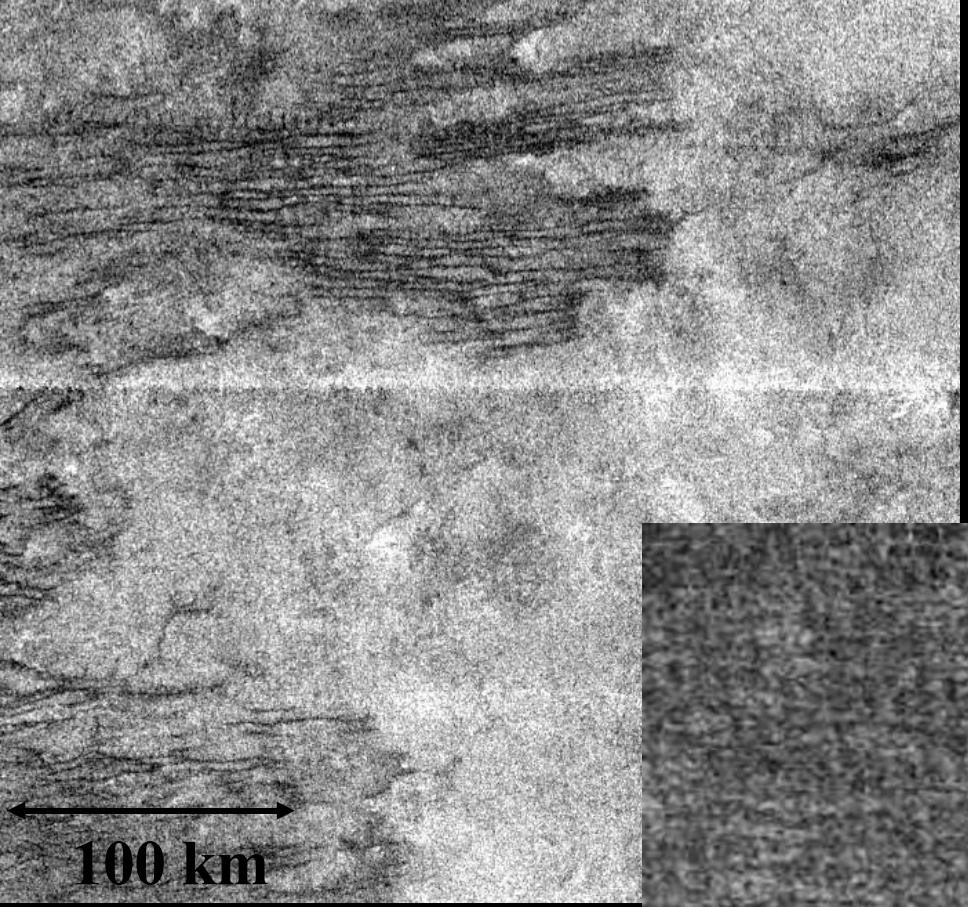

Les griffures de chat semblent bien être des structures éoliennes (dunes).

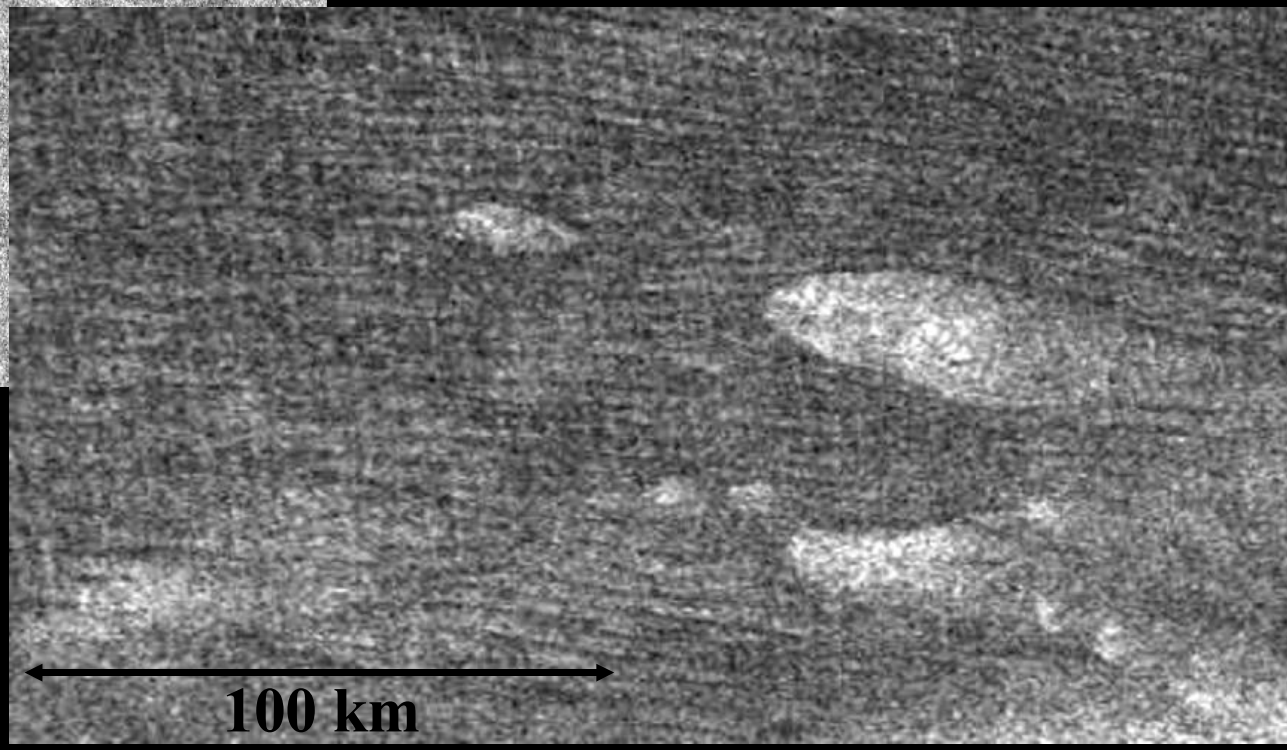

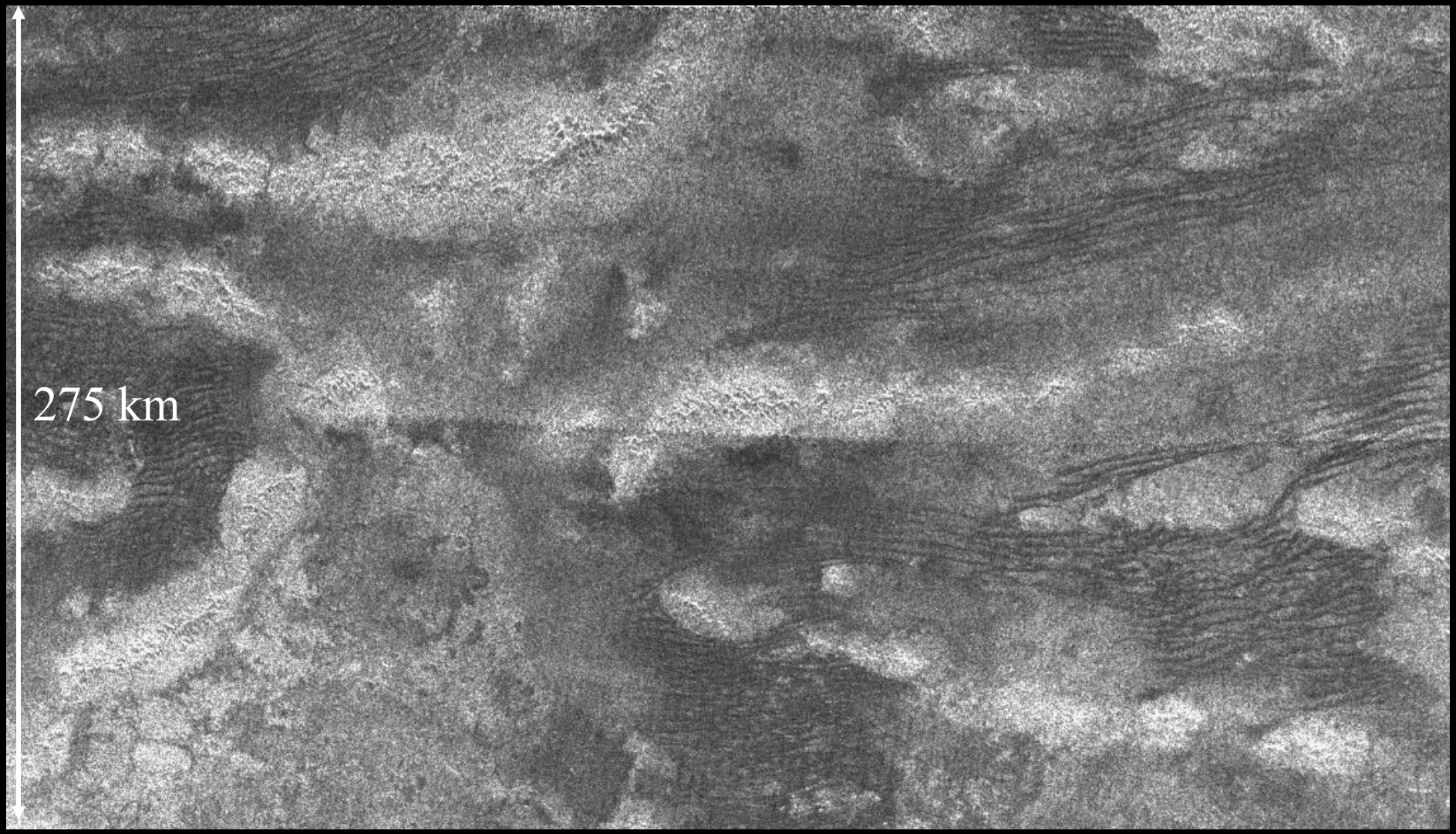

Ce serait des mers de sables.

Mais le sable, ce serait du sable de glace d'H2O

Entre les champs de dunes (de sable de glace), des montagnes (de glace)

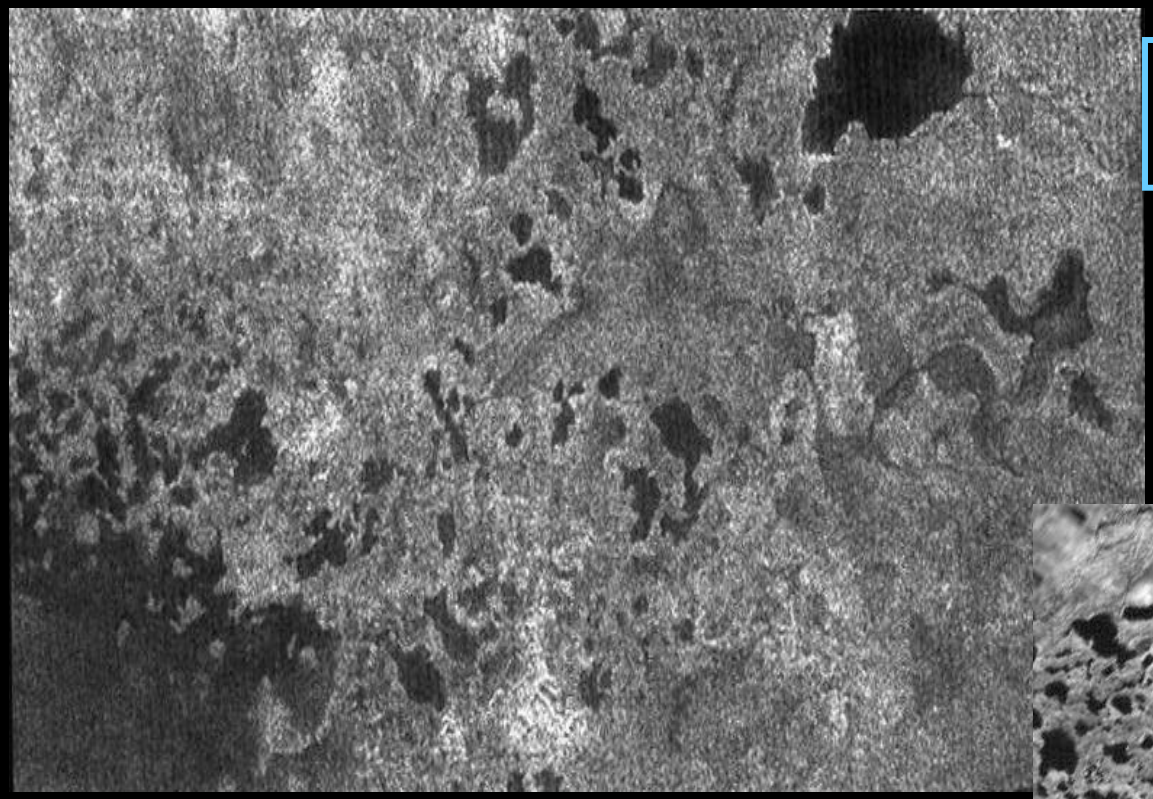

Et le survol radar de juillet 2006, au dessus du Pôle Nord plongé dans la nuit polaire, montre de très probables lacs, lacs de méthane liquide à - 190°C, dont les vagues déferlent sur la côte rocheuse faite de glace d'eau

Des « lacs » près du Pôle Nord de Titan

100 km

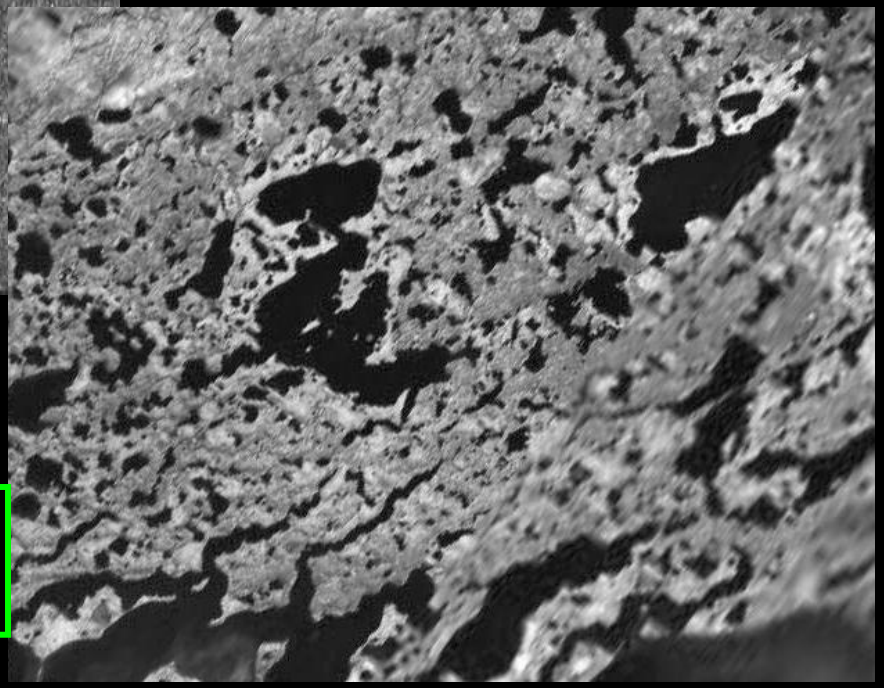

Des lacs au nord de l'Alaska

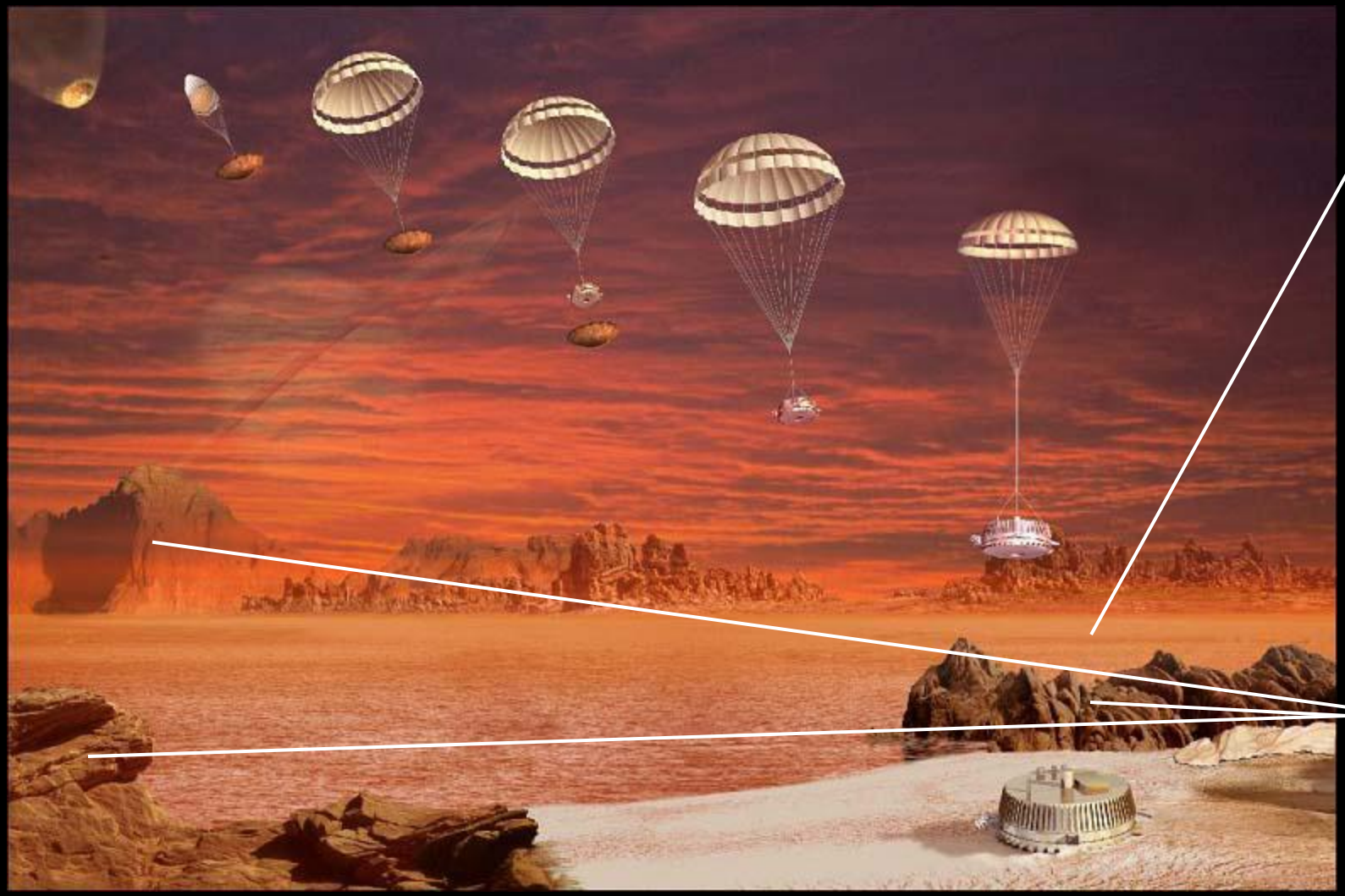

Dessin d'artiste montrant ce que pourrait être un paysage près du pôle nord de Titan

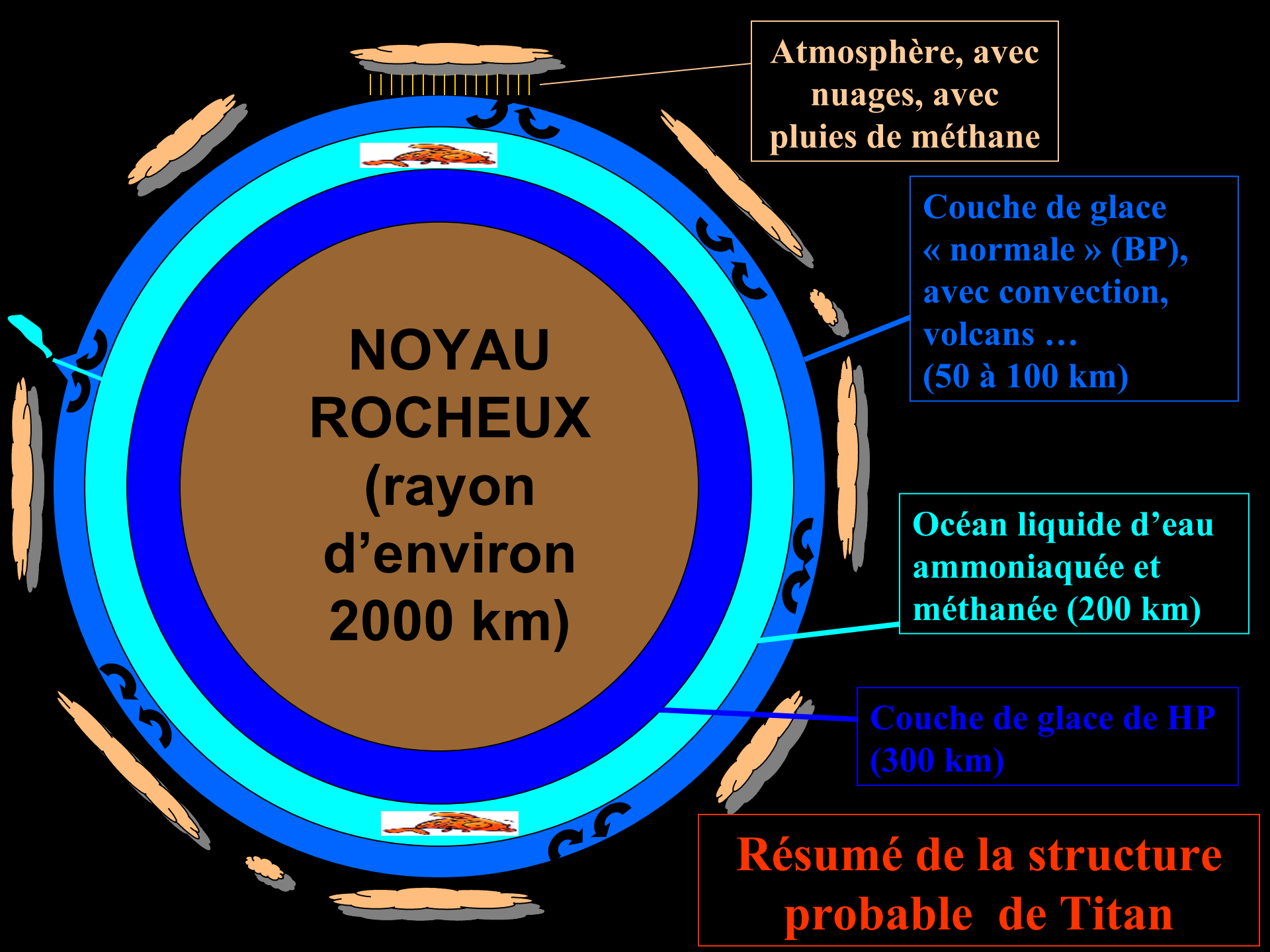
Atmosphère, avec nuages, avec pluies de méthane
Couche de glace « normale » (BP), avec convection, volcans … (50 à 100 km)
NOYAU ROCHEUX (rayon d'environ 2000 km)
Océan liquide d'eau ammoniaquée et méthanée (200 km)
Couche de glace de HP (300 km)

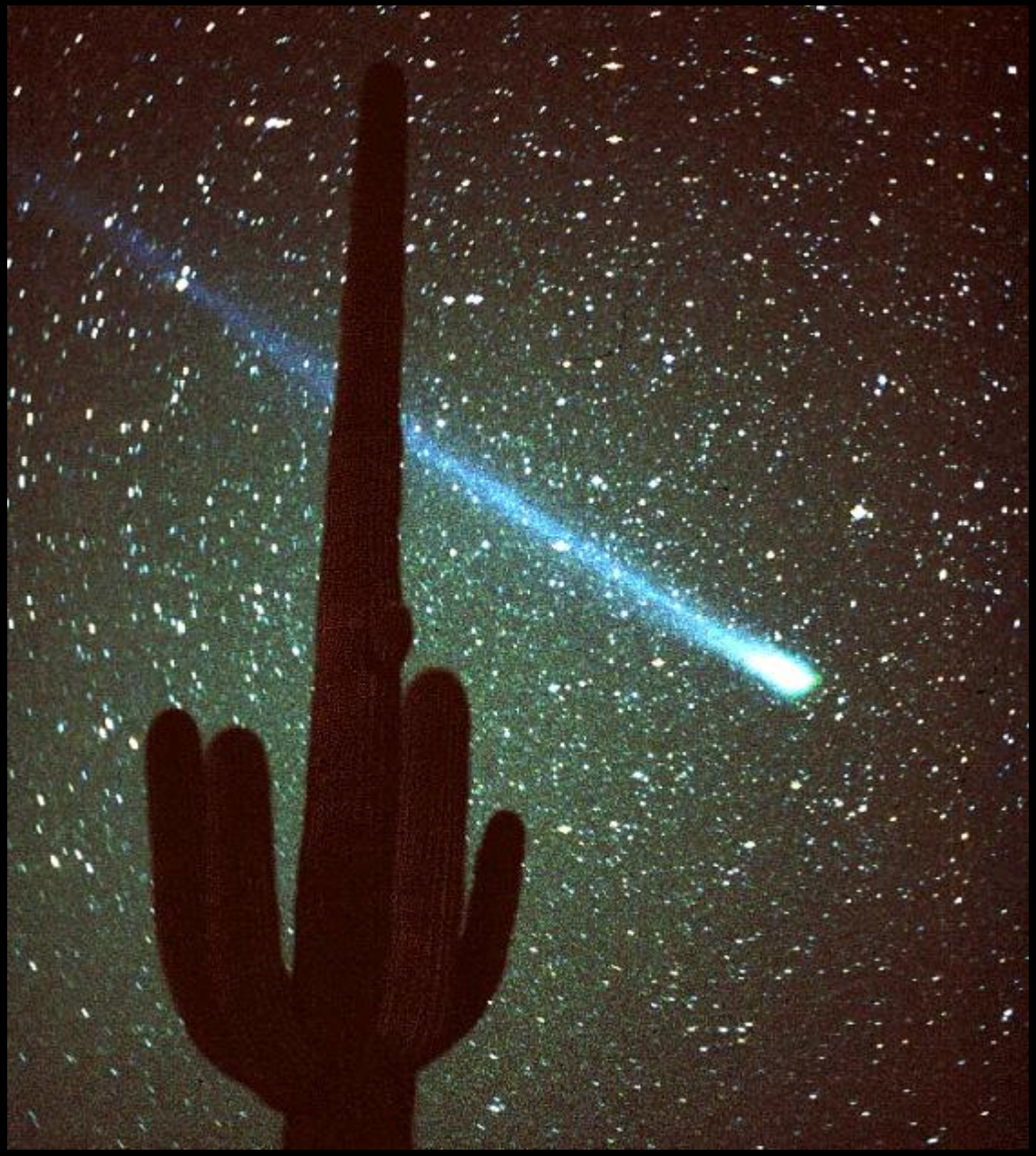

Résumé de la structure probable de Titan

Et au-delà des planètes géantes, la Ceinture de Kuiper et le Nuage de Oort, avec les comètes qui en viennent et qui parfois nous visitent.

Les comètes viennent parfois de la Ceinture de Kuiper, le plus souvent du Nuage de Oort

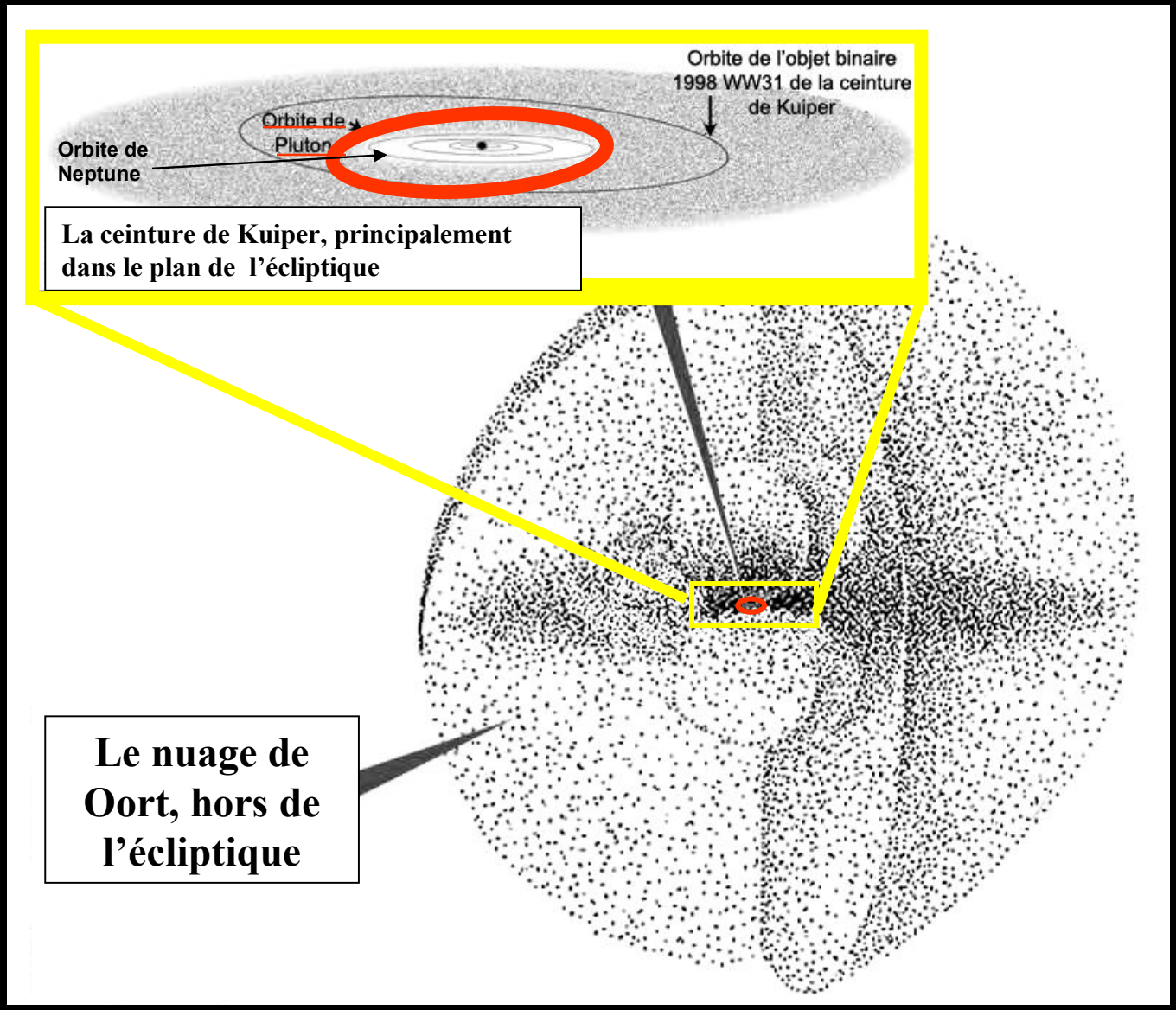

Des perturbations orbitales font que, parfois, certains de ces objets s'approchent du soleil et deviennent des comètes

Une comète, comment ça marche ? Près du soleil, la glace du noyau devient vapeur d'eau, déviée par le vent solaire, ce qui forme la célèbre queue

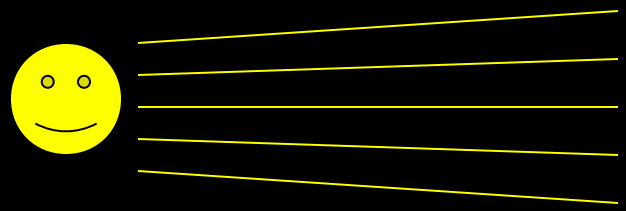

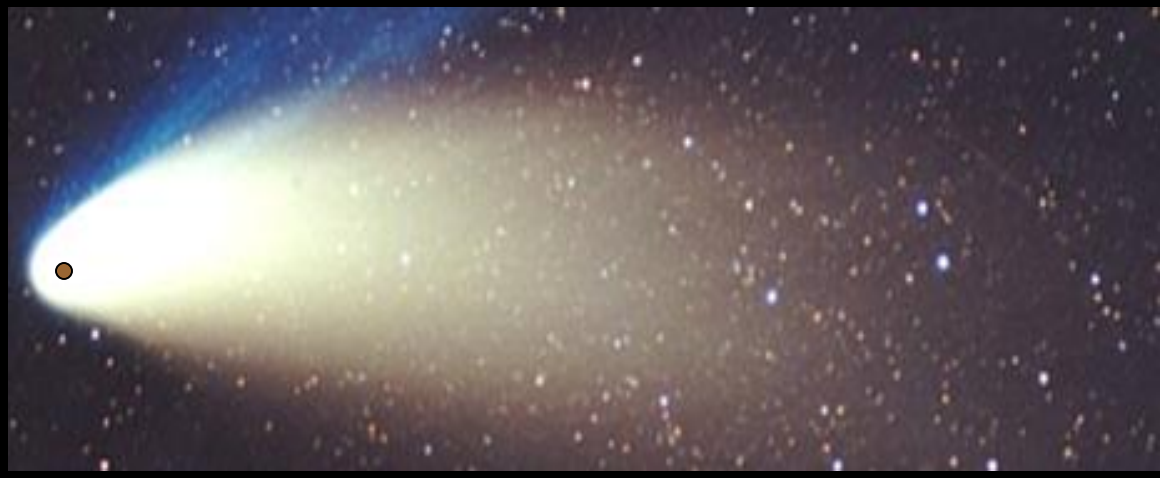

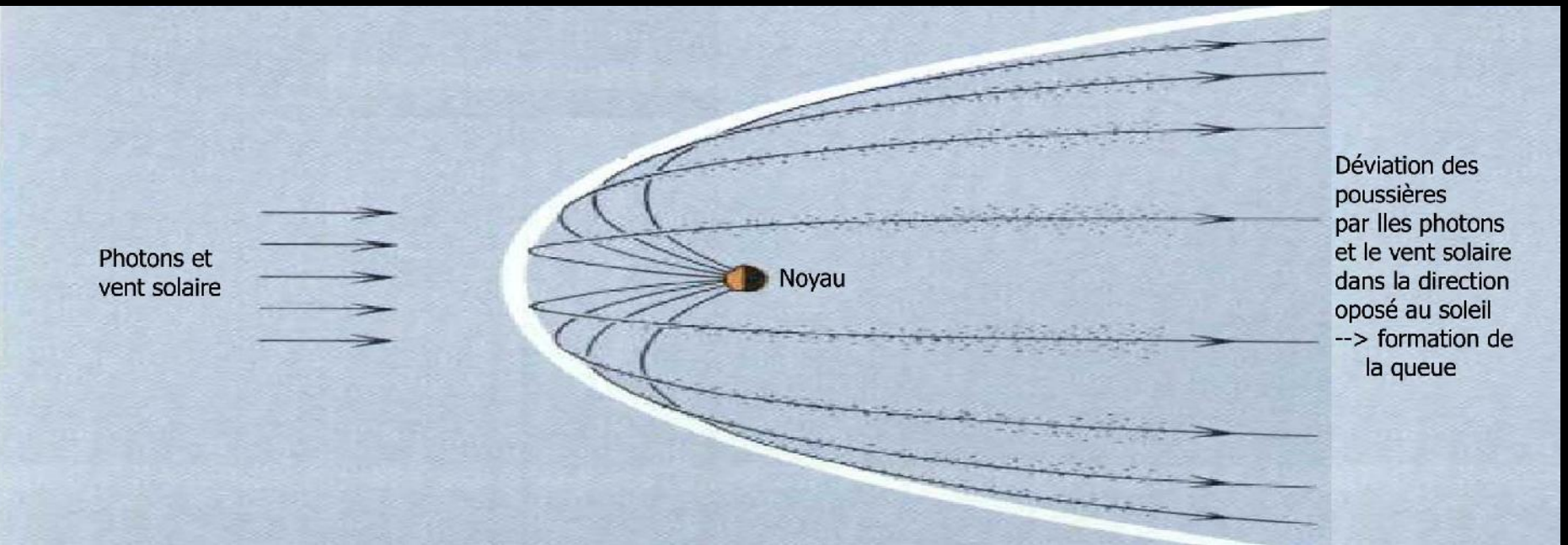

Les molécules et ions (gaz et poussières) identifiées depuis la Terre

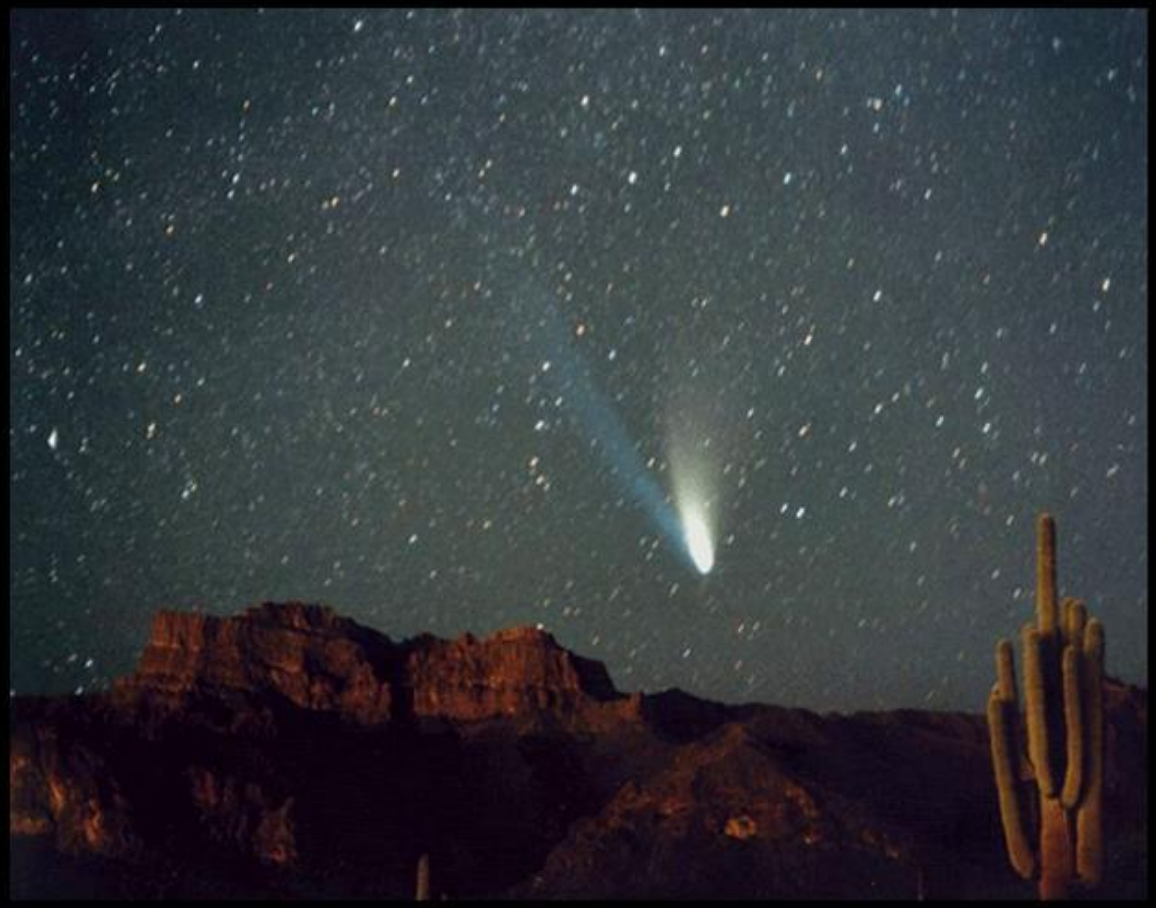

- H_2O, OH, H_2O^+, H_3O^+,
- CO, CO_2, CO^+, HCO^+,
- H_2S, SO, SO_2, H_2CS, OCS, CS,
- CH_3OH, H_2CO, HCOOH, CH_3OCHO,
- HCN, CH_3CN, HNC, HC_3N, HNCO, CN, NH_3, NH_2, NH_2CHO, NH,
- CH_4, C_2H_2, C_2H_6, CH^+, C_3, C_2,
- He, Na, K, O^+,
- Mg_2SiO_4 (olivine magnésienne)
- ainsi que les variétés isotopiques suivantes : HDO, DCN, $H^{13}CN$, $HC^{15}N$, $C^{34}S$

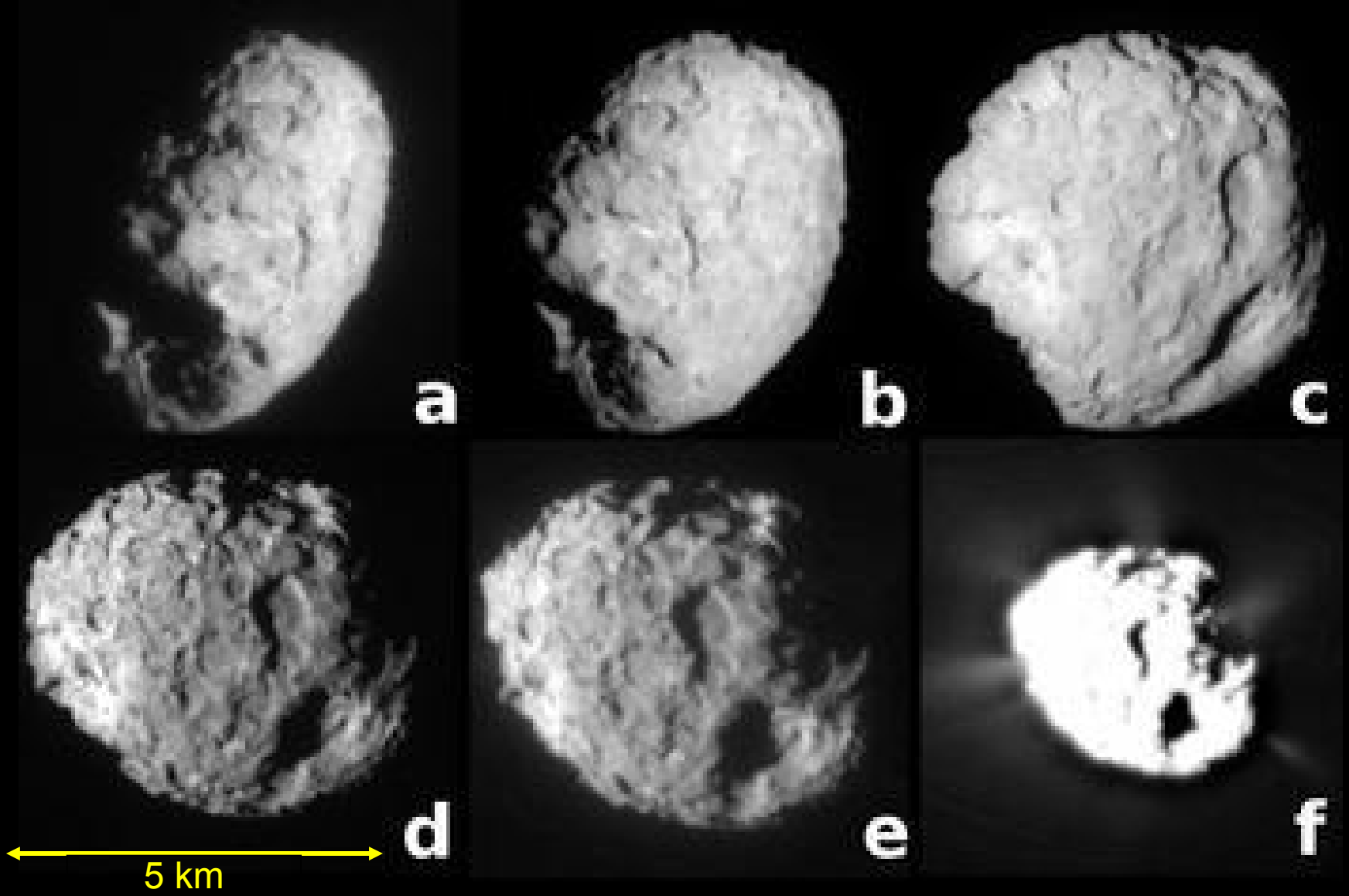

Voici un noyau cométaire, celui de la comète Wild 2 (2004, Nasa) : un bloc de neige sale !

Les bords de Wild 2 sont hérissés de « pinacles » (100 m de haut). Cela fait irrésistiblement penser aux « pénitents »

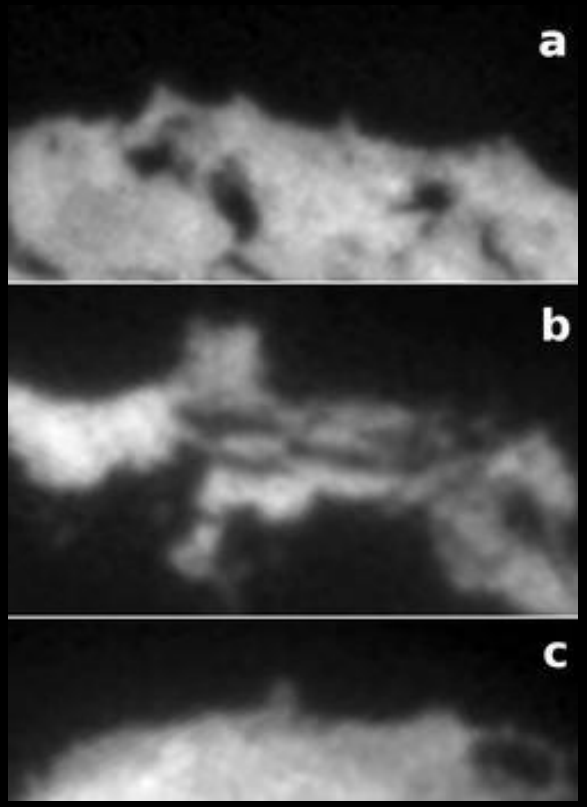

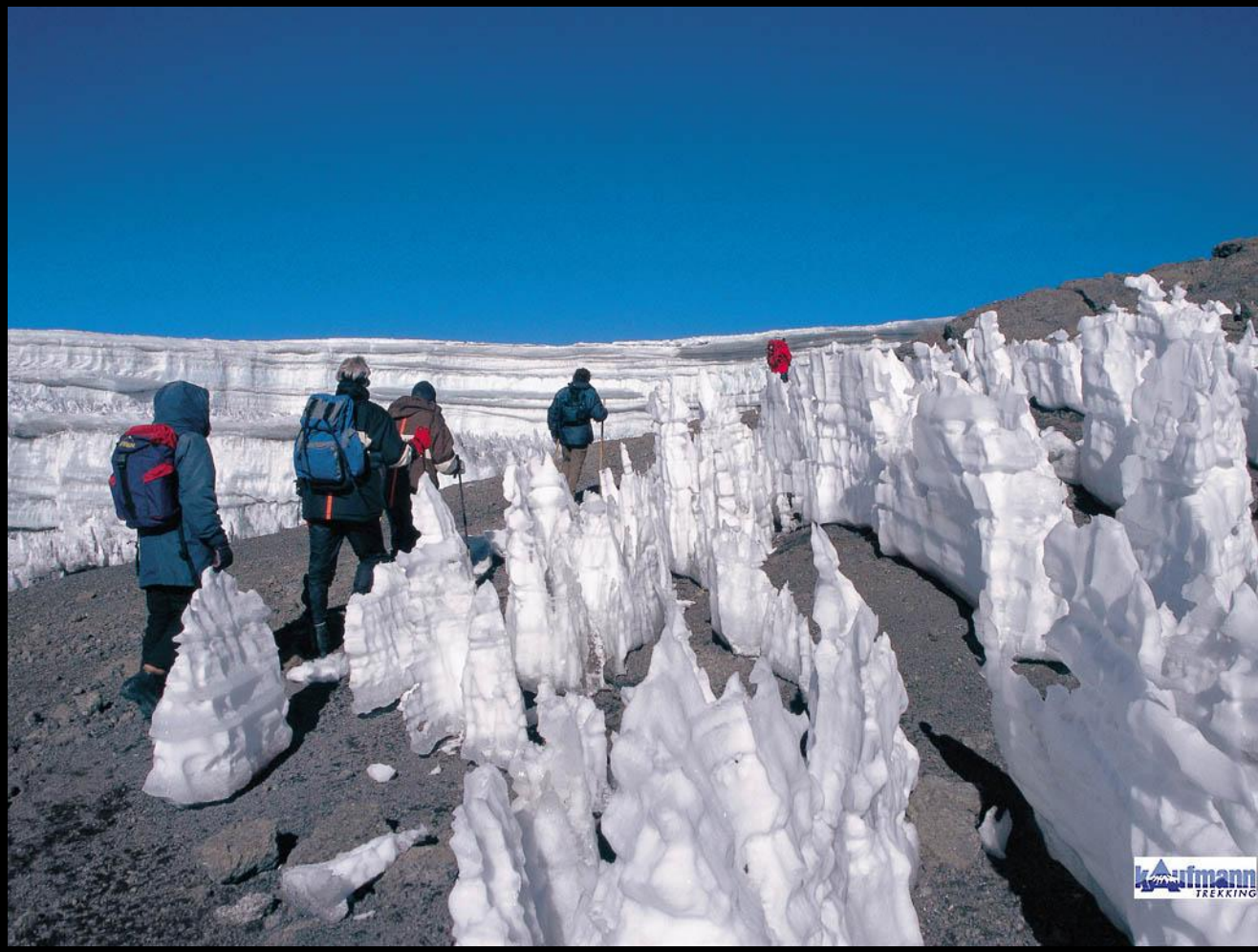

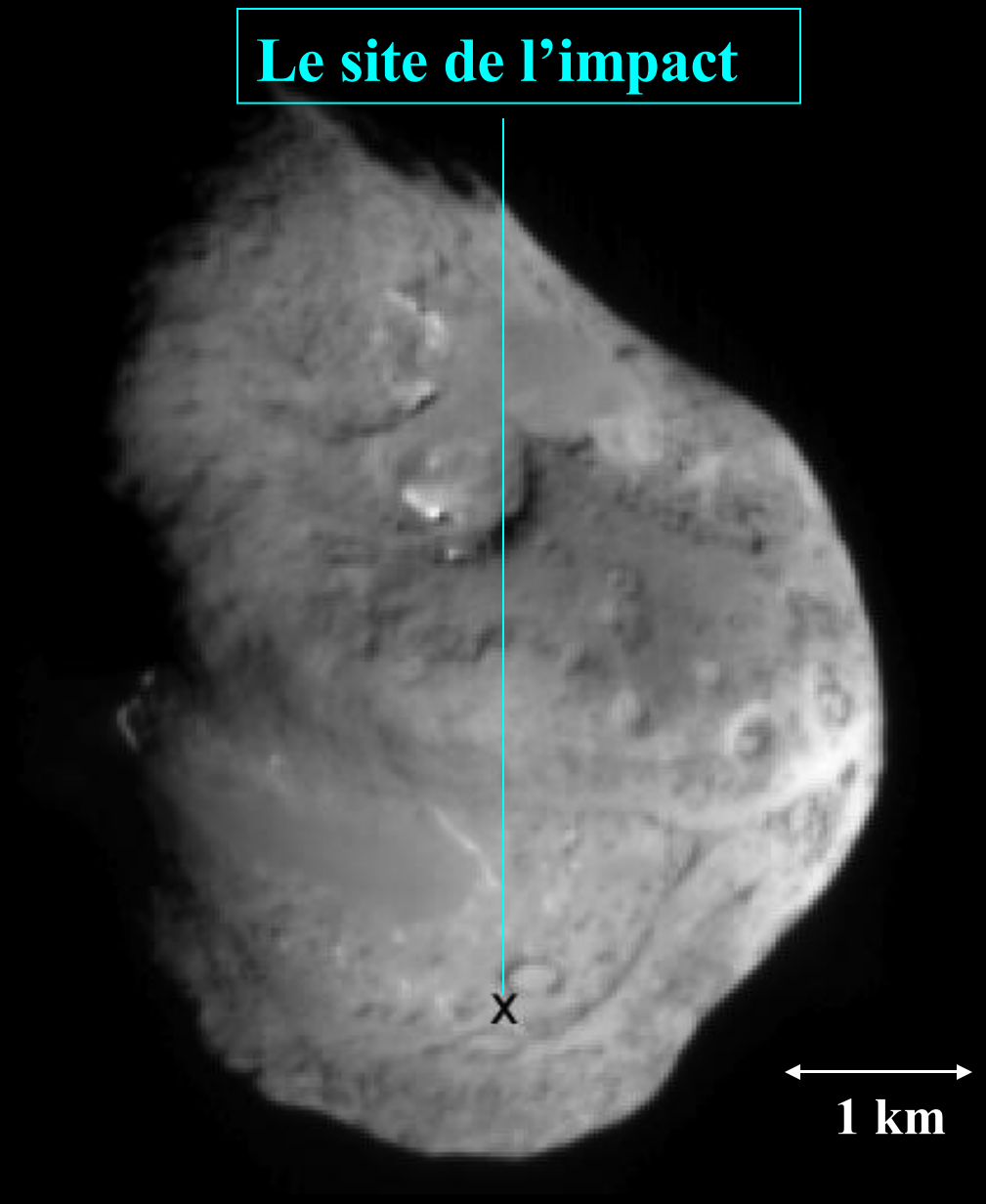

Et voici le noyau de la comète Temple 1 (2005, Nasa), héroïne malgré elle du vrai Deep Impact

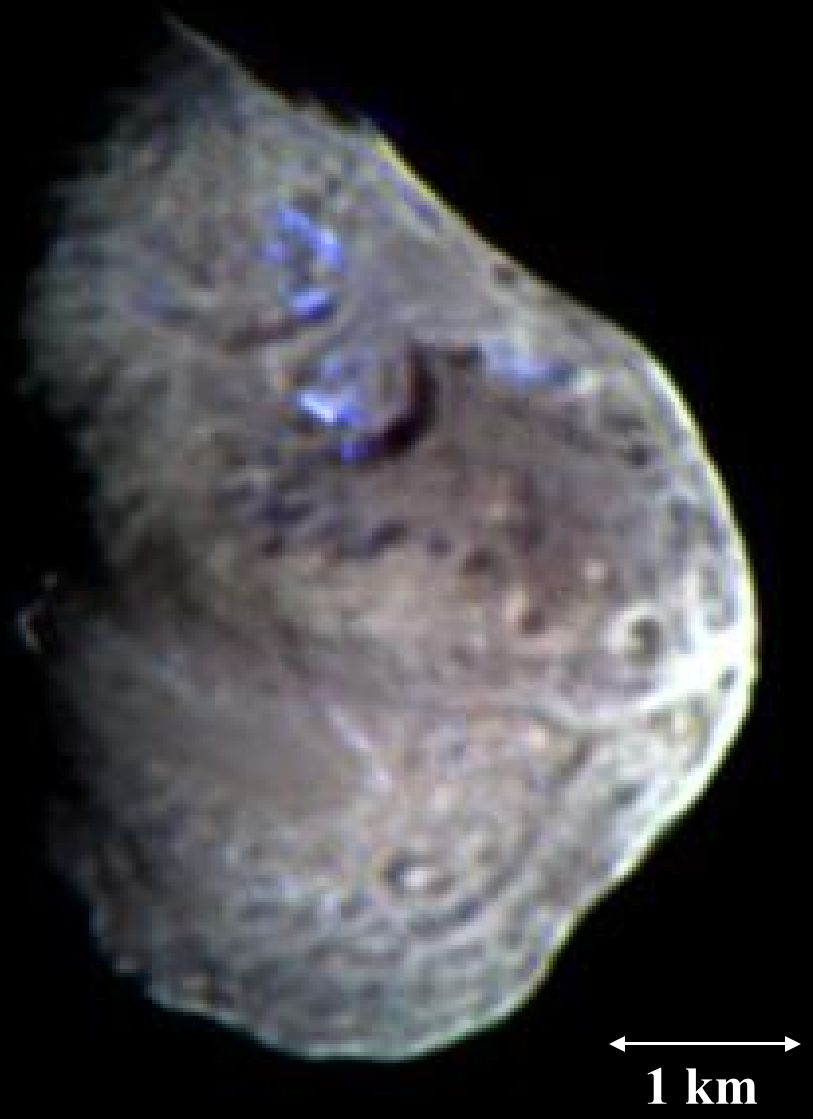

Avant l'impact, de la spectroscopie. En bleu, les surface de « glace vive » d'H2O. Ne recouvre qu'un faible % de la surface. En surface de cette comète là (au moins) la glace est minoritaire.

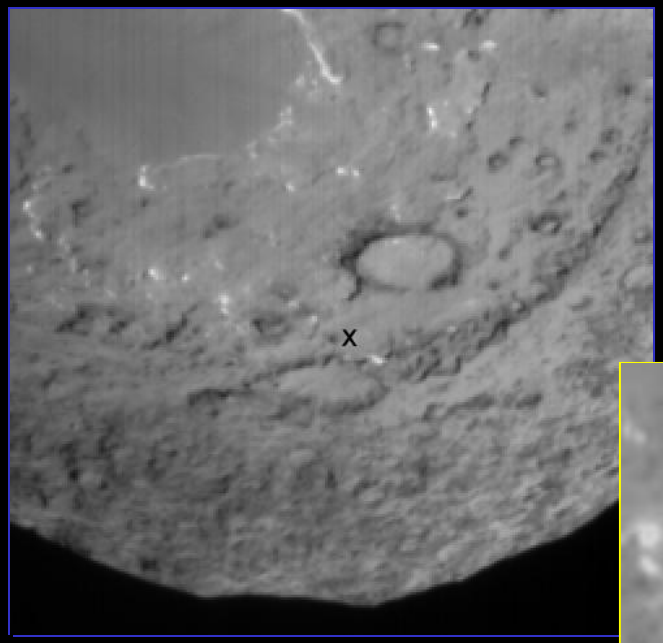

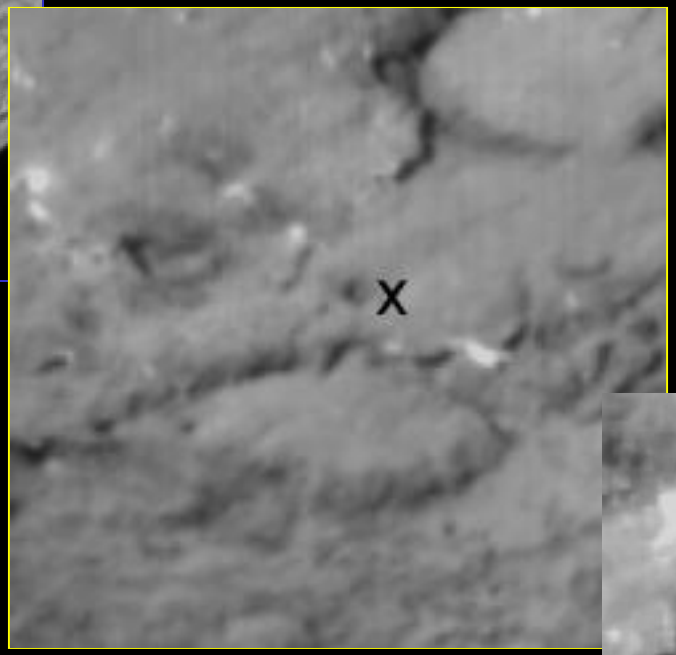

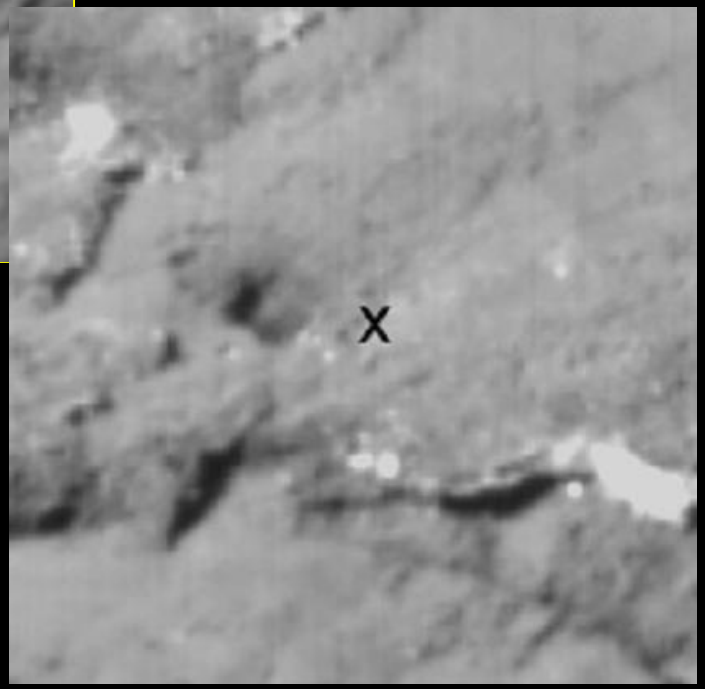

Un « boulet » quitte la sonde principale.

Il s'approche de ce bloc de glaces et autres substances.

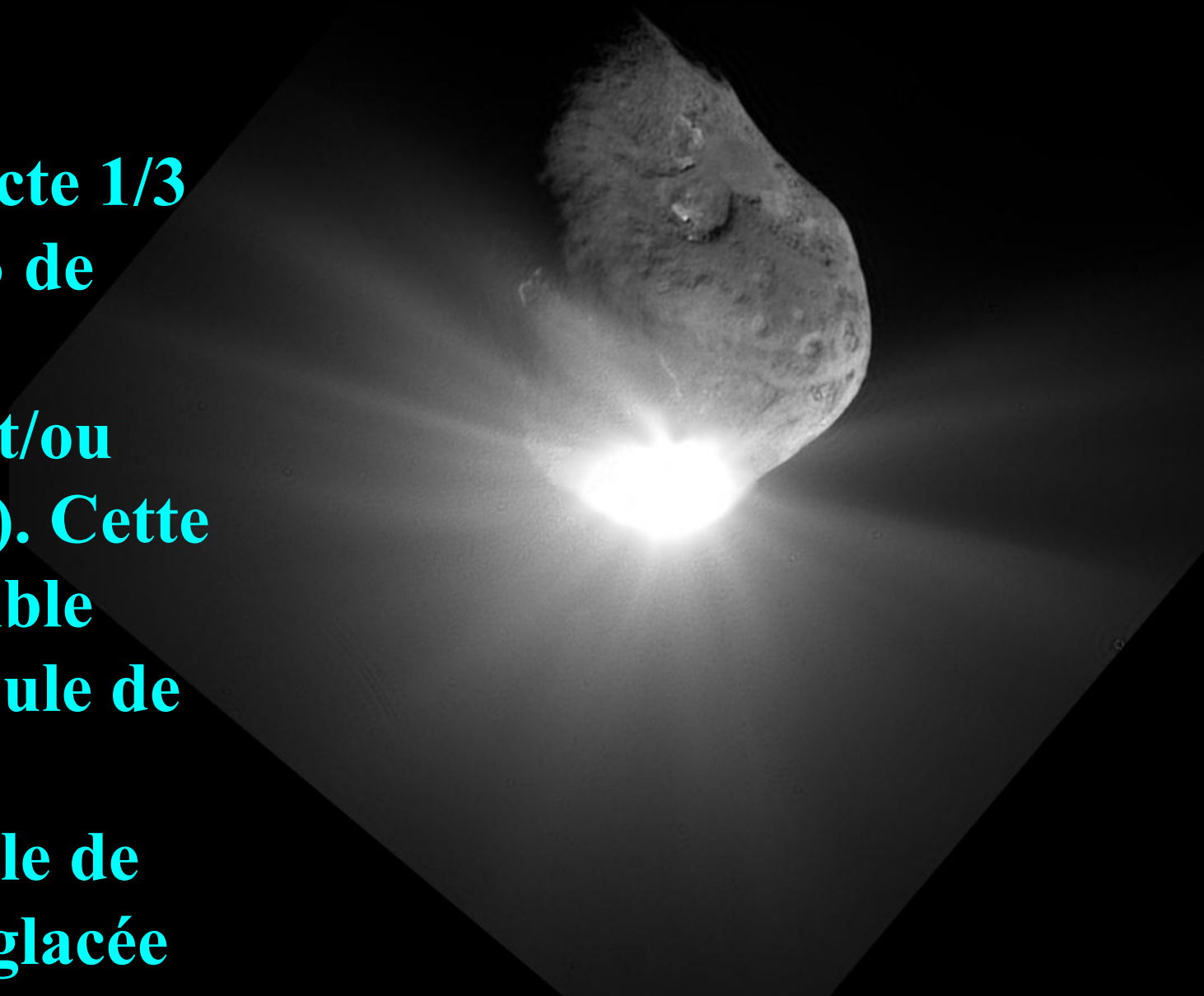

L'impact vu par la sonde principale

Le choc éjecte 1/3 d'eau et 2/3 de poussières (silicatées et/ou organiques). Cette comète semble plus une boule de glaces sales qu'une boule de poussières glacée

Le spectre IR des « gaz d'échappement » : CO2, hydrocarbures, et H2O

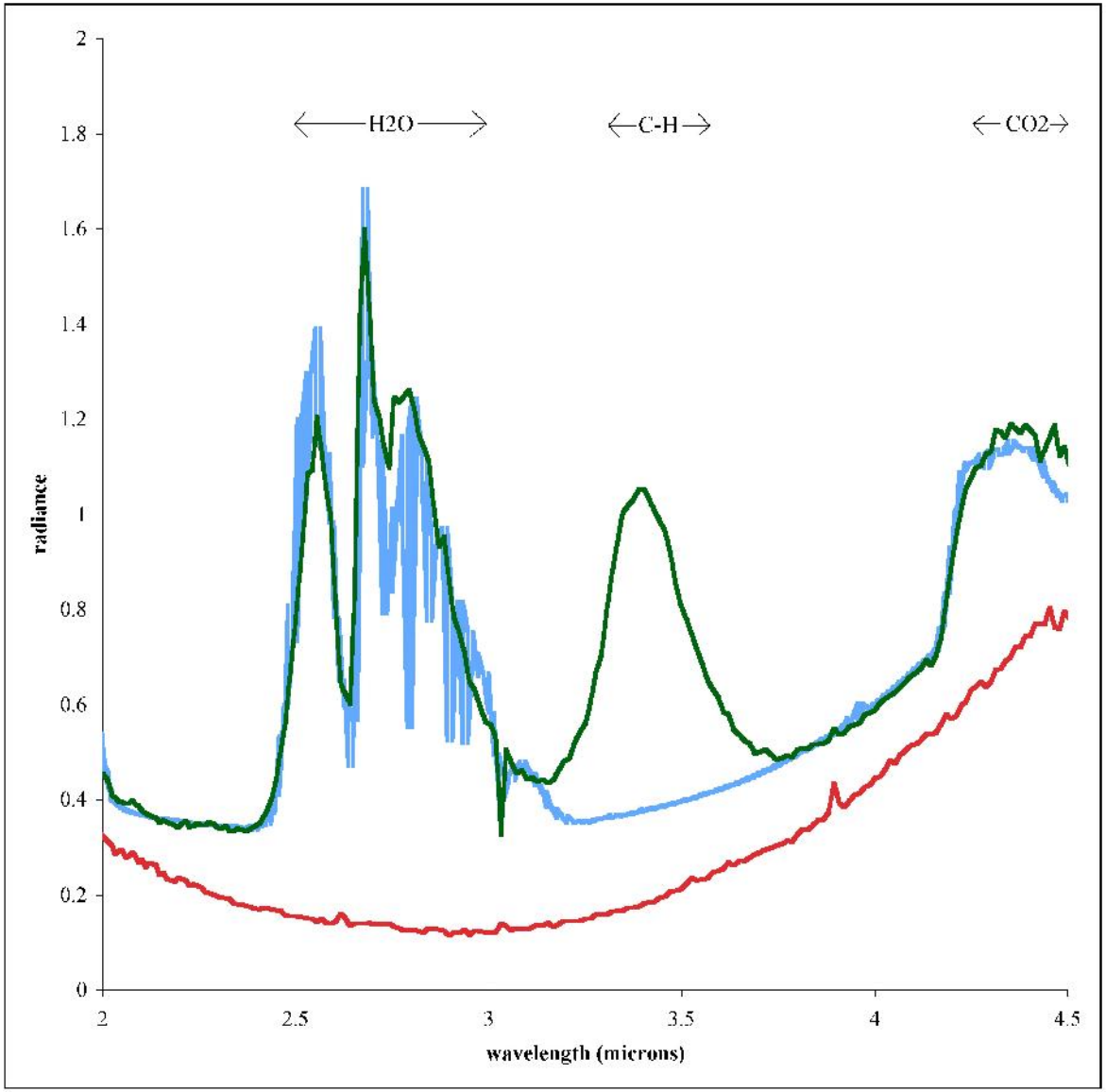

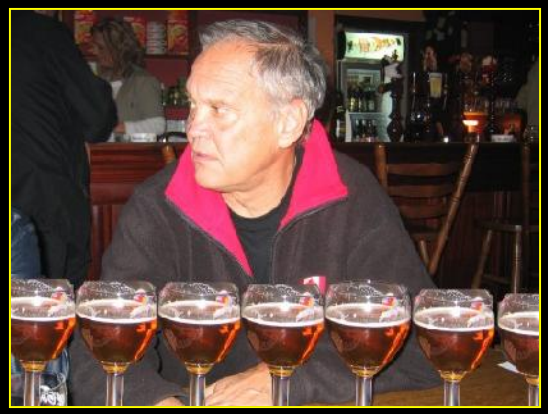

139 diapos ! Il est temps de s'arrêter. Et on pourrait continuer à discuter autour d'un verre, forcément composé de 50 à 100% d'eau, surtout si « on a gagné » !

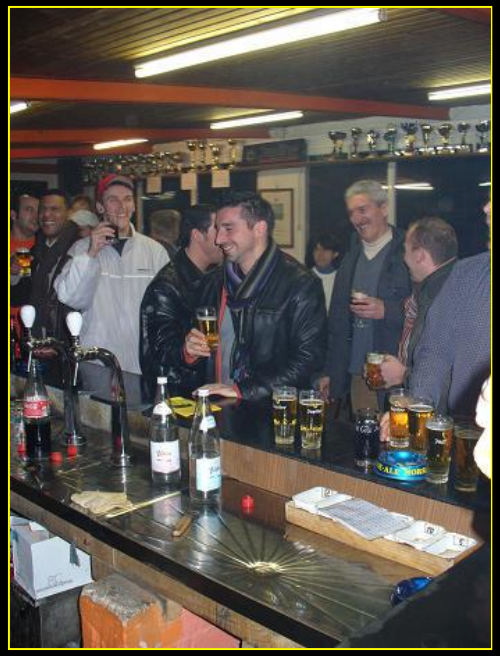

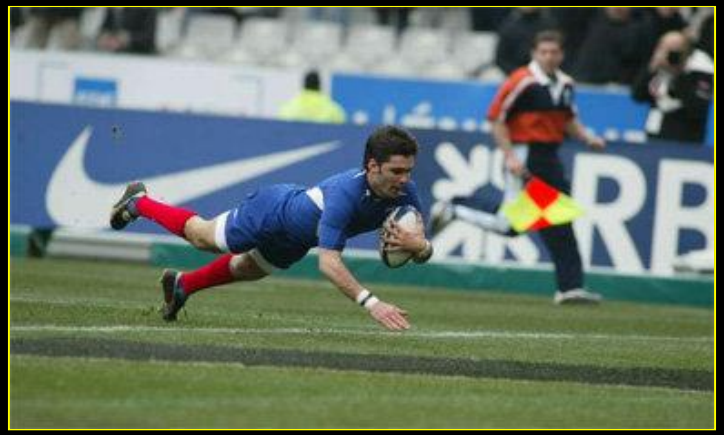

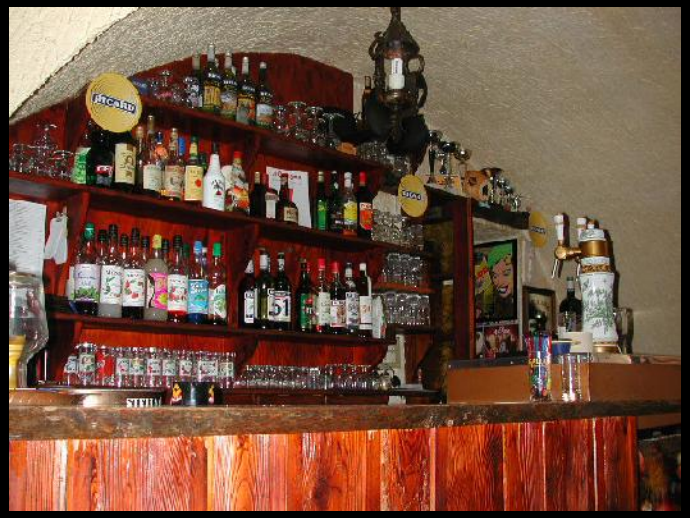

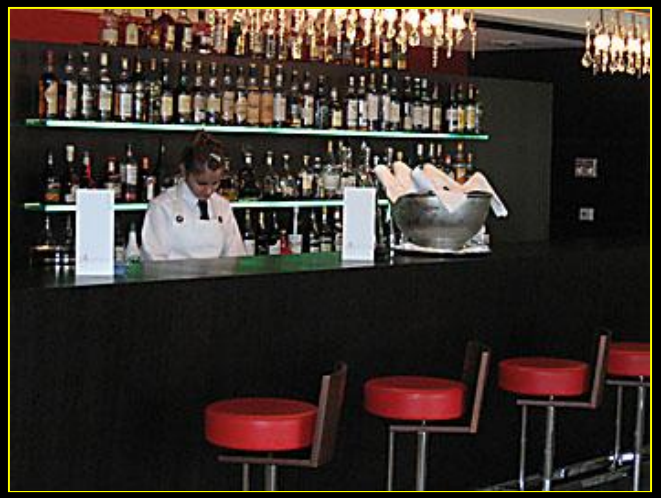